تمارين عطلة الشتاء
في مادّة العربية السنة الأولى

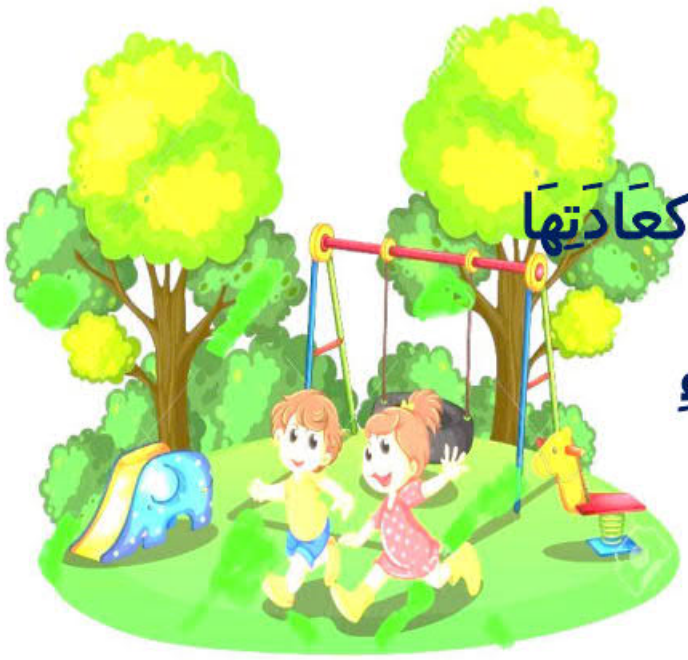

قراءة

النص: يَوْمَ الْأَحَدِ أَفَاقَتْ رحَابُ مِنْ نَوْمِهَا كعَادَتِهَا

نَّاءِ

ْخَوَانِ عَلَى الأ

ـ أكْتُبُ أَسْمَاءَ الشَّخْصِيَّاتِ الْمَوْجُودَةِ فِي ال .

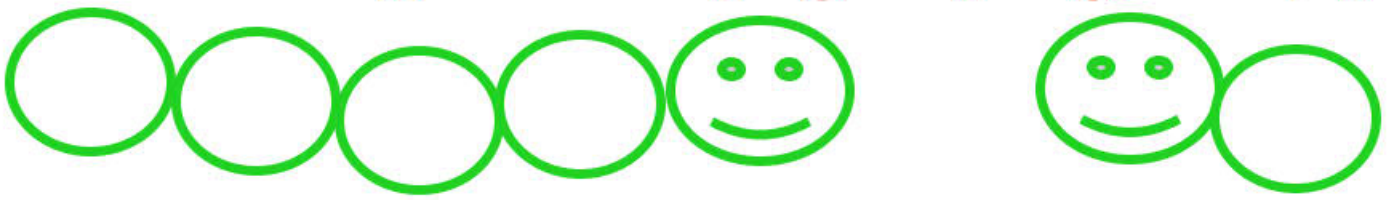

2 ـ أُرَكِّبُ الْمَقَاطِعَ لأَعْرِفَ مَتَى دَارَتْ أَحْدَاثُ النَّصِّ؟

....

3 ـ أُعَلِّلُ إِجَابَتِي بِجُمْلَةٍ مِنَ النَّصِّ.

www.najahni.tn

يَّةَ

ـ أُرَتِّبُ الْمُفْرَدَاتِ التَّالِيَّةَ لأ .

الطِّفْلَةُ | صَغِيرَةٌ | رحَابُ | وَ | • | ذَكِيَّةٌ

إنتاج كتابي

أُثْري الْجُمْلَ بِمُفْرَدَةٍ تُفِيدُ الزَّمَانَ وَأُخْرَى تُفِيدُ الْمَكَانَ.

ـ نَهَضَ أَحْمَدُ نَاشِطًا.

ـ لَعِبَتْ سَمَرُ الْغُمَيْضَى.

ـ رَاجعَ مُرَادٌ دَرْسَهُ.

www.najahni.tn

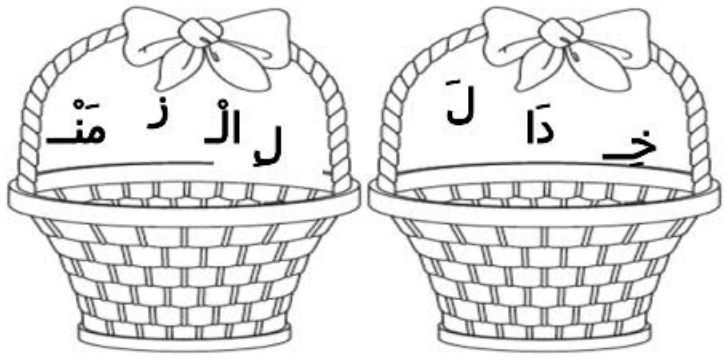

4 ـ أُرَكِّبُ الْمَقَاطِعَ لأَعْرِفَ أَيْنَ دَارَتْ أَحْدَاثُ النَّصِّ.

5 ـ لَعِبَتْ رحَابُ مَعَ رَبِيعٍ فِي الْحَدِيقَةِ.

ـ أَكْتُبُ الْجُمْلَةَ الدَّالَةَ عَلَى ذَلِكَ مِن النَّصِّ.

6ـ لَعِبَ رَبِيعٌ وَرحَابُ عَلَى الْأُرْجُوحَةِ.

ـ أَكْتُبُ الْقَرِينَةَ الدَّالَةَ عَلَى ذَلِكَ مِنَ النَّصِّ.

7 ـ أَفَاقَتْ رحَابُ مِنْ نَوْمِهَا بَاكِرًا.

ـ أَضَعُ الْقَرِينَةَ الدَّالَةَ عَلَى ذَلِكَ فِي النَّصِّ فِي خَطٍّ مُغْلَقٍ.

8 ـ بَعْدَ اللَّعِبِ رَاجَعَ الْأَخَوَانِ دُرُوسِهِمَا.

ـ أُعَلِّلُ إِجَابَتِي بِجُمْلَةٍ مِنَ النَّصِّ.

www.najahni.tn

أُثْري الْجُمَلَ بِمُفْرَدَةٍ تُفِيدُ الْوَصْفَ.

ـ عِنْدَ الْعَصْرِ خَرَجَ أَبِي لِلصَّلاَةِ.

ـ فِي الْمَسَاءِ نَامَتْ فِرْدَوْسُ.

أُثْري الْجُمَلَ بِمَا يُفِيدُ الزَّمَانَ والْمَكَانَ والْوَصْفَ.

ـ نَامَتْ رحَابُ.

ـ دَخَلَ حَاتِمُ.

ـ رَجَعَتْ فَاطِمَةُ.

www.najahni.tn

نجّحني

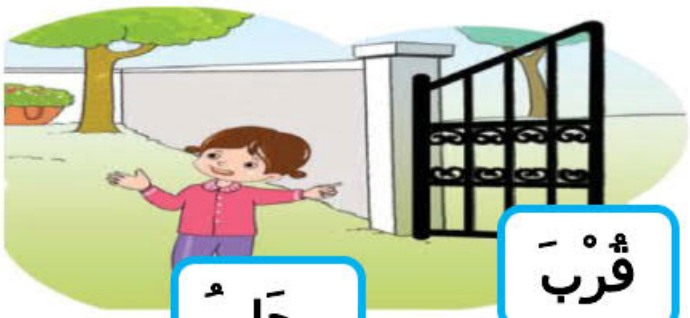

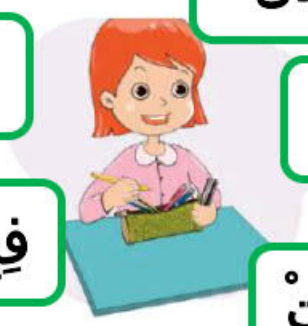

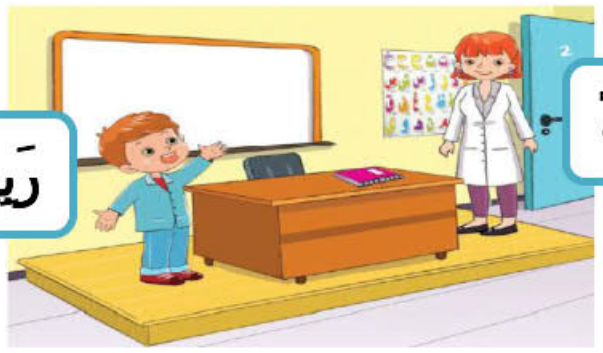

أُرتِّبُ الْمُفْرَدَاتِ التَّالِيَّةَ لِأُعَبِّرَ عَنْ كُلِّ مَشْهَدٍ.

الْبَابِ وَقَفَتْ •

قُرْبَ رحَابُ

السَّاحَةِ يَجْرِي •

فِي رَبِيعٌ

دَلاَلُ مِقْلَمَتَهَا الْأَقْلاَمَ • فِي وَضَعَتْ

أَنْشُودَةً ! أَنْشَدَ

رَائِعَةً رَبِيعٌ

www.najahni.tn

أُثْري الْجُمَلَ بِكَلِمَاتٍ تُفِيدُ الزَّمَانَ والْمَكَانَ والْوَصْفَ.

ـ رَسَمَتْ رحَابُ.

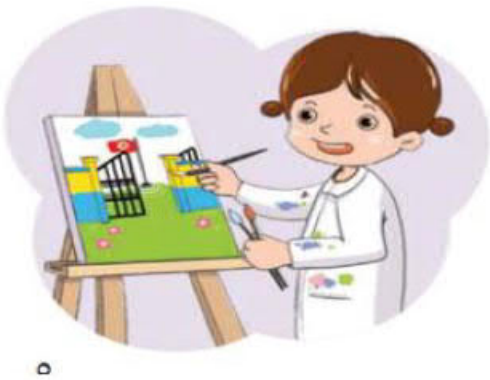

ـ لَعِبَتْ فِرْدَوْسُ الْغُمَيْضَى.

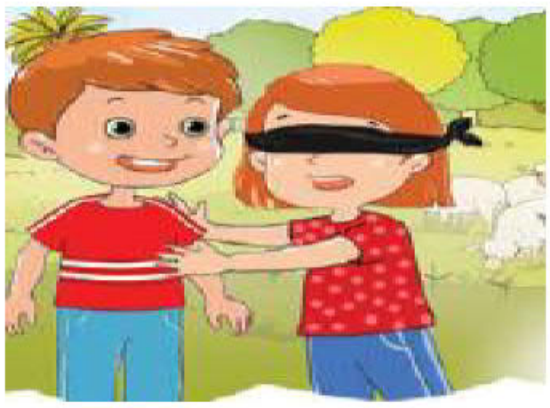

ـ ذَهَبَ رَبِيعٌ إِلَى الْمَدْرَسَةِ.

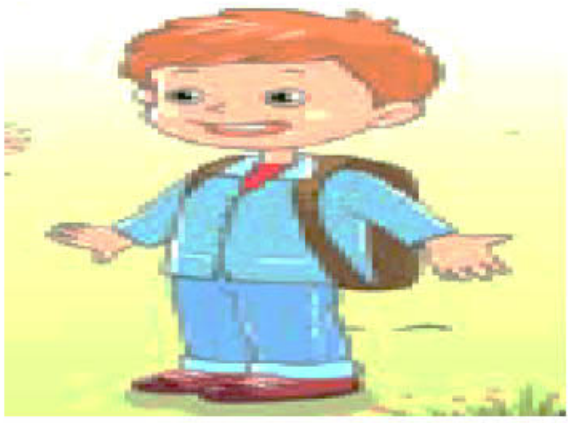

ـ حَيَّى التَّلاَمِيذُ الْعَلَمَ.

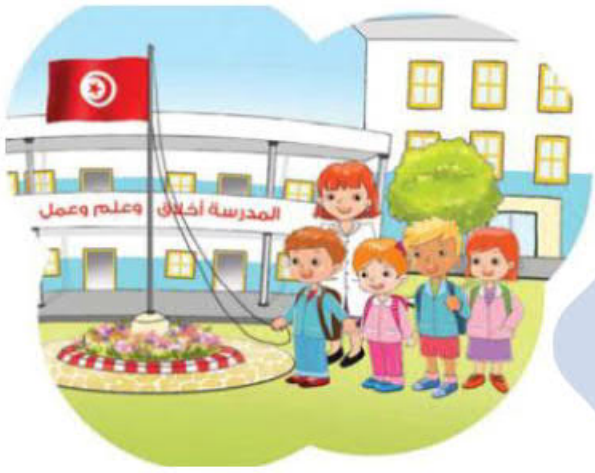

نجّحني
www.najahni.tn

التعليمة 3 : أُعَوِّضُ أَحْمَدَ بِفِرْدَوْسَ.

ـ زَارَ الطِّفْلُ أَحْمَدُ صَدِيقَهُ مُرَادًا.

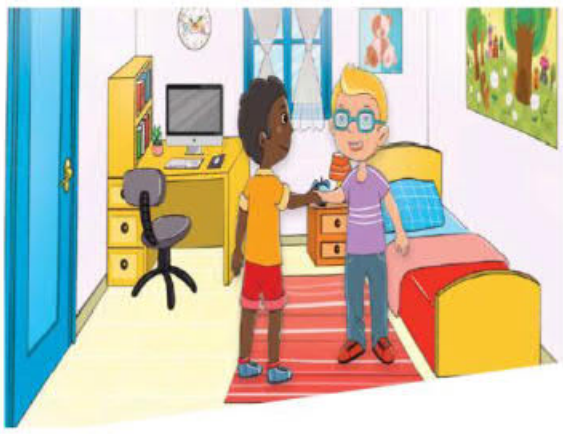

ـ رَسَمَ أَحْمَدُ بُسْتَانًا مُزْهِرًا بِحَاسُوبِهِ.

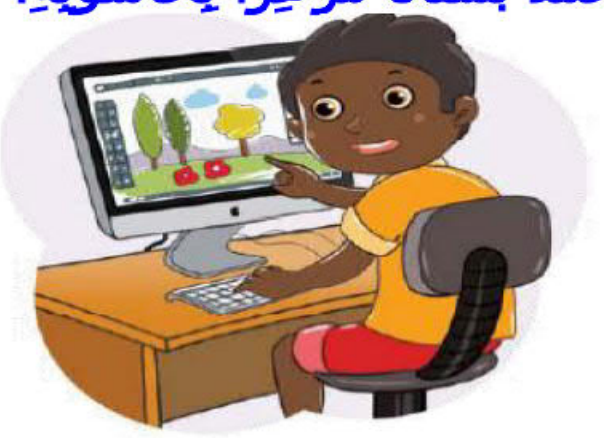

التعليمة 4: أُعَوِّضُ فِرْدَوْسَ بِأَحْمَدَ.

ـ تَنَاوَلَتْ فِرْدَوْسُ فَطُورَهَا الصِحِيَّ.

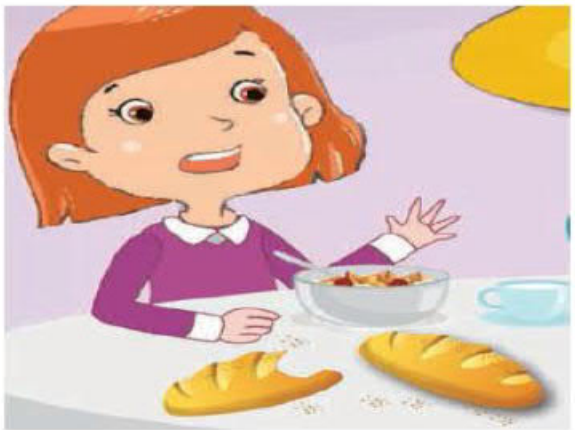

ـ سَقَتْ الطِّفْلَةُ فِرْدَوْسُ قَرَنْفُلَتَهَا.

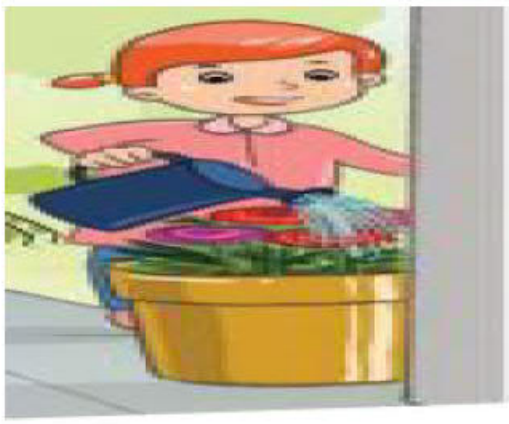

www.najahni.tn

قراءة و نسخ

أَقْرَأُ ثمَّ أَنْسَخُ.

مَـ	مَدْ	مَدْرَسَةٌ
رَ	رَمْـ	رَمْزِي
سَـ	سَأْـ	سَلْمَى
دَ	مَدْ	مَدْرَجٌ
نَـ	كَنْـ	كَنْزٌ
سِـ	سِرْ	سِرْوَالٌ
مِـ	مِنْـ	مِنْدِيلٌ
بُـ	بُسْـ	بُسْتَانٌ
مِـ	مِكْـ	مِكْوَاةٌ
رَ	رَسْـ	رَسْمًا
مِـ	مِبْـ	مِبْرَاةٍ

www.najahni.tn
نجّحني

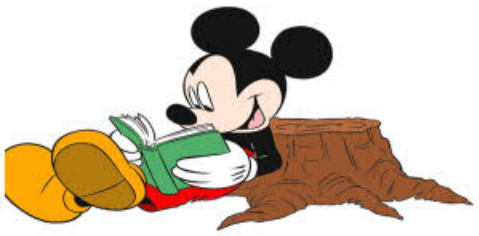

مَـ مَكْـ مَكْتَبُ

لَـيْـ مُـونٌ لَـيْـمُـونٌ

ر سَـا لَـ ـةً رسَـالَـةً

www.najahni.tn

كُــرْ سِــ ـيُّكُــرْسِــيٌّ

نَــحْــ ـلَــ ـةٍ نَــحْــلَــةٍ

ر حَــا بٌ رحَــابٌ

دُمْــ ـيَــ ـةٌ دُمْــيَــةٌ

أَنْسَخُ مَا يَلِي.

مَدْرَسَةٌ رَبِيعٍ

فِنَاءُ الْمَنْزِلِ

دَارُ مُرَادٍ

بُسْتَانُ الْجَدَّةِ

الدِّيكُ الرُّومِيُّ

سَاحَةُ الْعَلَمِ

www.najahni.tn

الرَّسْمُ بِالْحَاسُوبِ

الصَّدِيقَانِ الْحَمِيمَانِ

رَفْرَفَ الْعَلَمُ عَالِيًّا

أَصِيصُ قَرَنْفُلٍ

أَقْرَأُ وَأَنْسَخُ الْجُمَلَ التَّالِيَّةَ.

ـ لَعِبَ التَّلاَميذُ فِي السَّاحَةِ.

ـ سَقَتْ رحَابُ شُجَيْرَاتِهَا.

ـ فِنَاءُ الْمَنْزِلِ فَسِيحٌ.

ـ غُرْفَةُ مُرَادٍ جَمِيلَةٌ.

ـ نَافُورَةُ الْمَاءِ كَبِيرَةٌ.

ـ مَدْرَسَةُ رَبِيعٍ جَمِيلَةٌ وَ نَظِيفَةٌ.

www.najahni.tn

ـ مِيدَعَتِي زَرْقَاءُ جَدِيدَةٌ.

ـ فِي الْمَدْرَسَةِ أَقْرَأُ وَأَلْعَبُ.

ـ الْأَطْفَالُ غَسَلُوا وُجُوهَهُمْ.

ـ حَيَّى التَّلاَمِيذُ عَلَمَ بِلاَدِهِمْ.

ـ مَدْخَلُ الْمَنْزِلِ كَبِيرٌ وَ رَائِعٌ.

نجّحني
www.najahni.tn

الأولى ابتدائي

كراس العطلة
للفصل الأول

الموقع التربوي نجحني

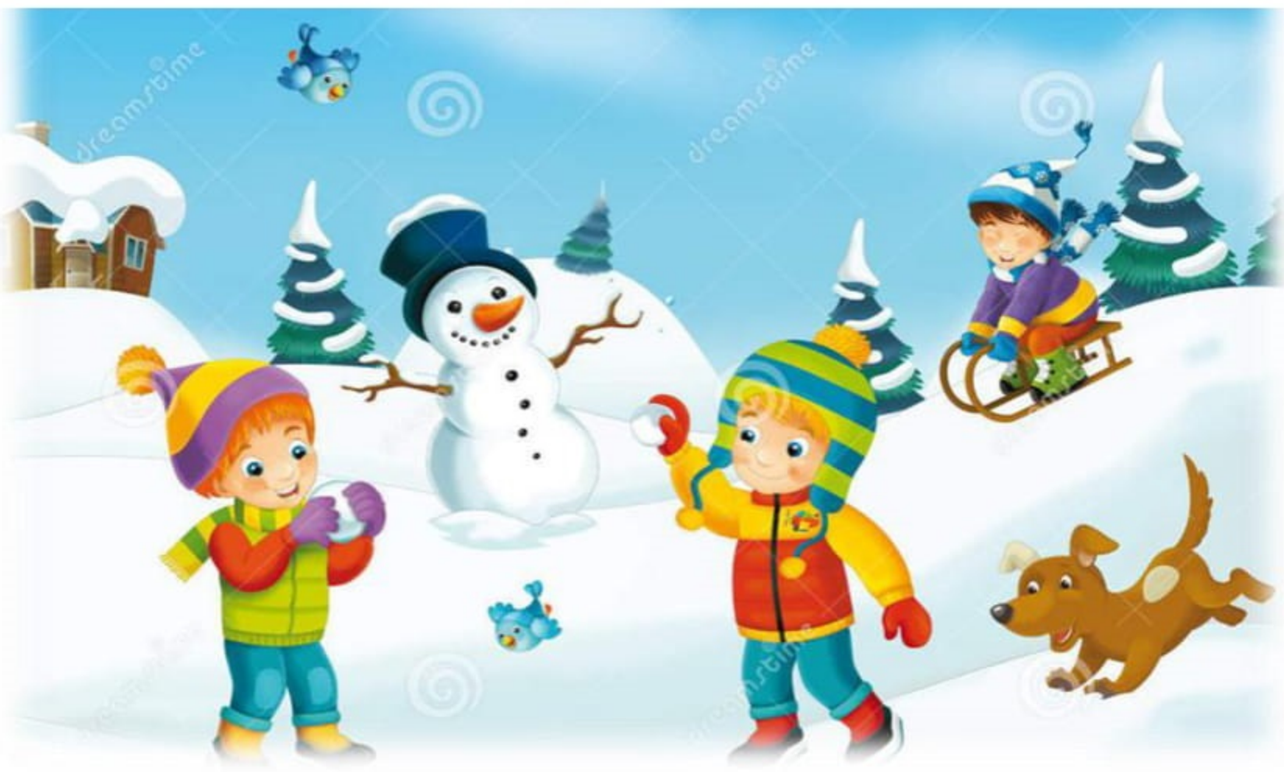

العام الدراسي : 2020-2021

الموقع التربوي نجحني

الموقع التربوي نجحني

الرياضيات

التمرين 1:

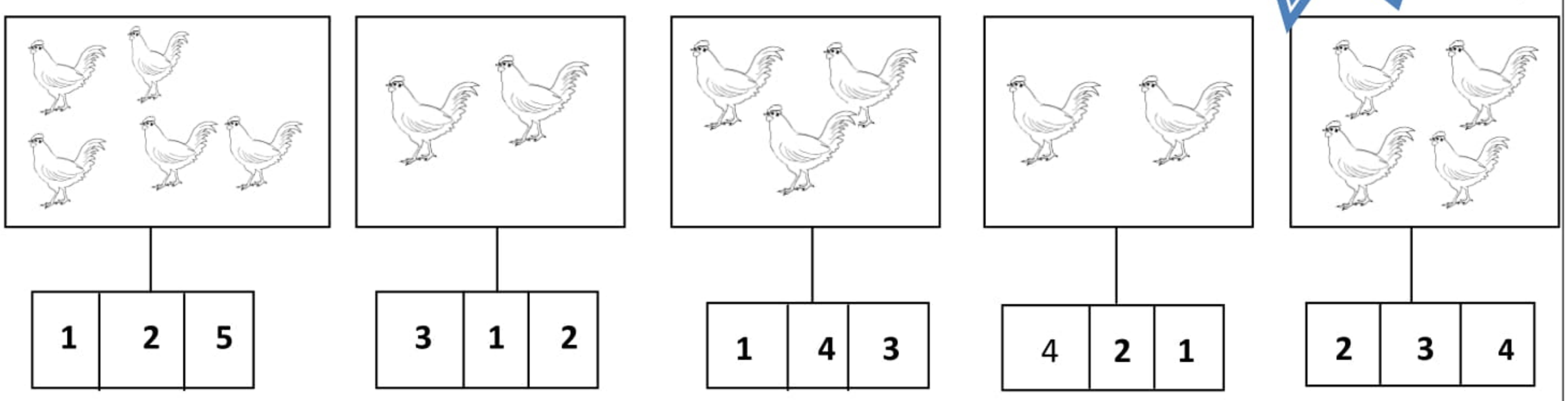

ألاحظ العدد وأكمل الرسم :

التمرين 2:

أعد الدجاج و ألون العدد المناسب :

التمرين 3:

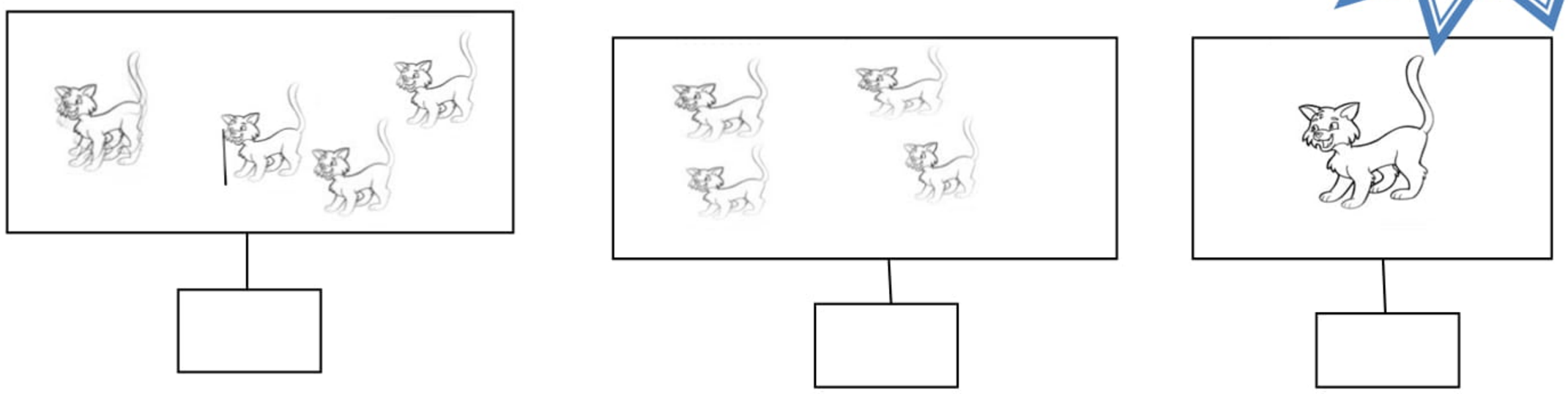

أكتب في كل بطاقة عدد القطط:

الموقع التربوي نجحني
الموقع التربوي نجحني

التمرين 4: أكمل كتابة الأعداد مرتبة في الشريط .

			4				1

التمرين 5:

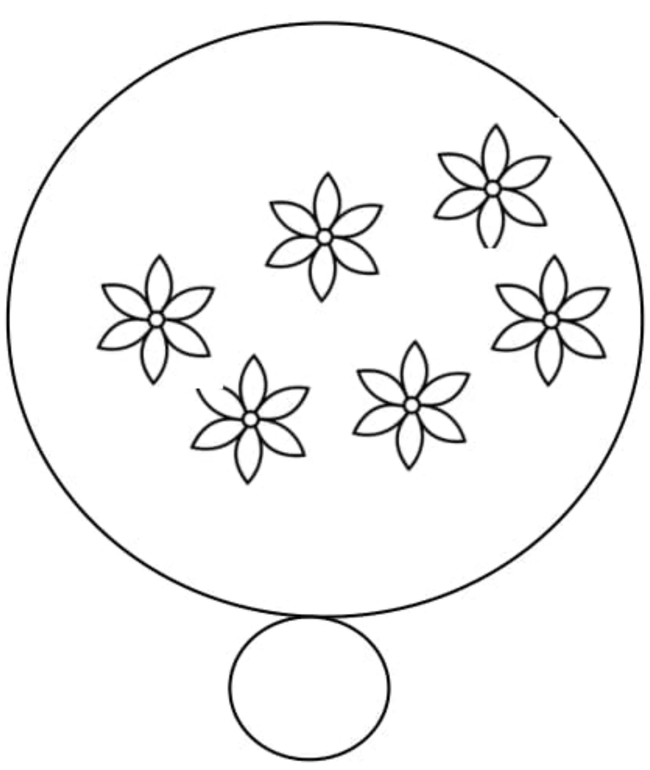

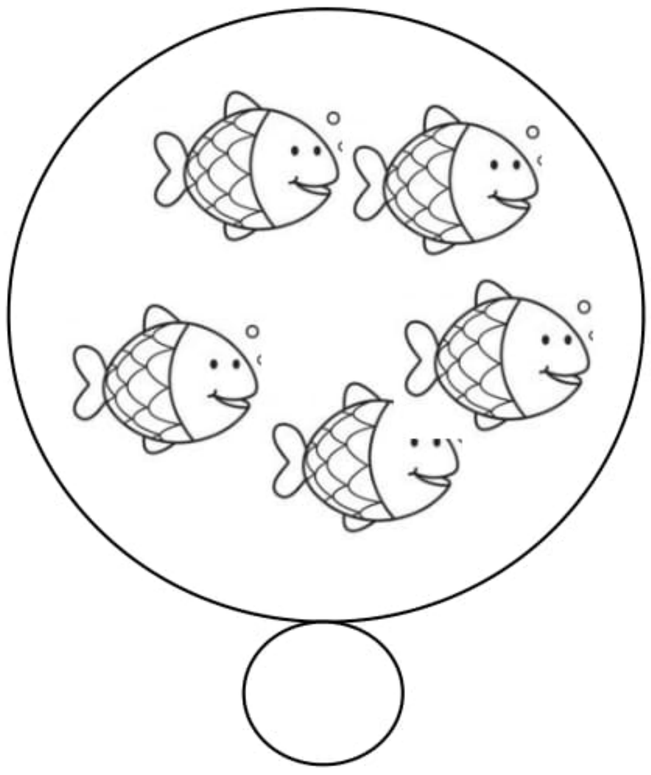

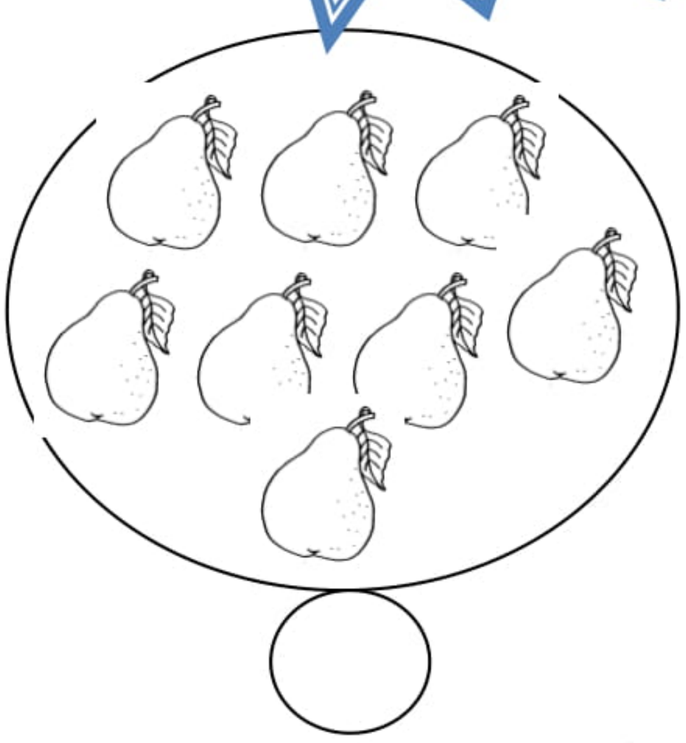

احسب و اكتب العدد المناسب :

التمرين 6 ارسم قريصات بقدر العدد المكتوب :

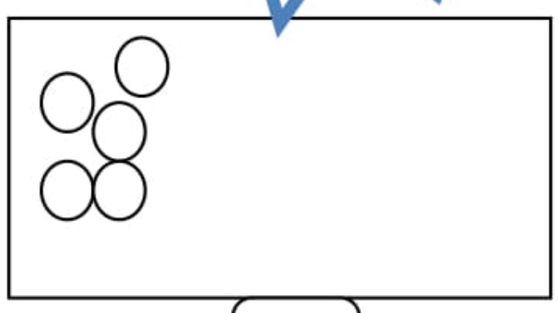

11

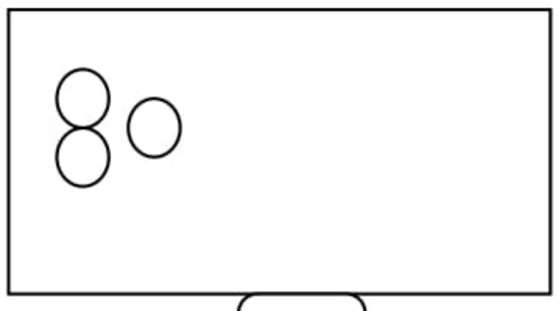

15

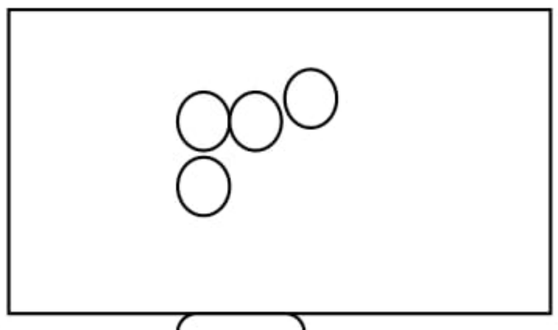

13

التمرين 7 أكمل ما يلي :

7+2=.... 6+1=.... 5+4=.... 4+3= ...

8-5=... 7-4=.... 6-3=... 5-2=...

3+...=9 5+...=7 4+...=8 3+...=6

الموقع التربوي نجحني

الموقع التربوي نجحني

التمرين 8

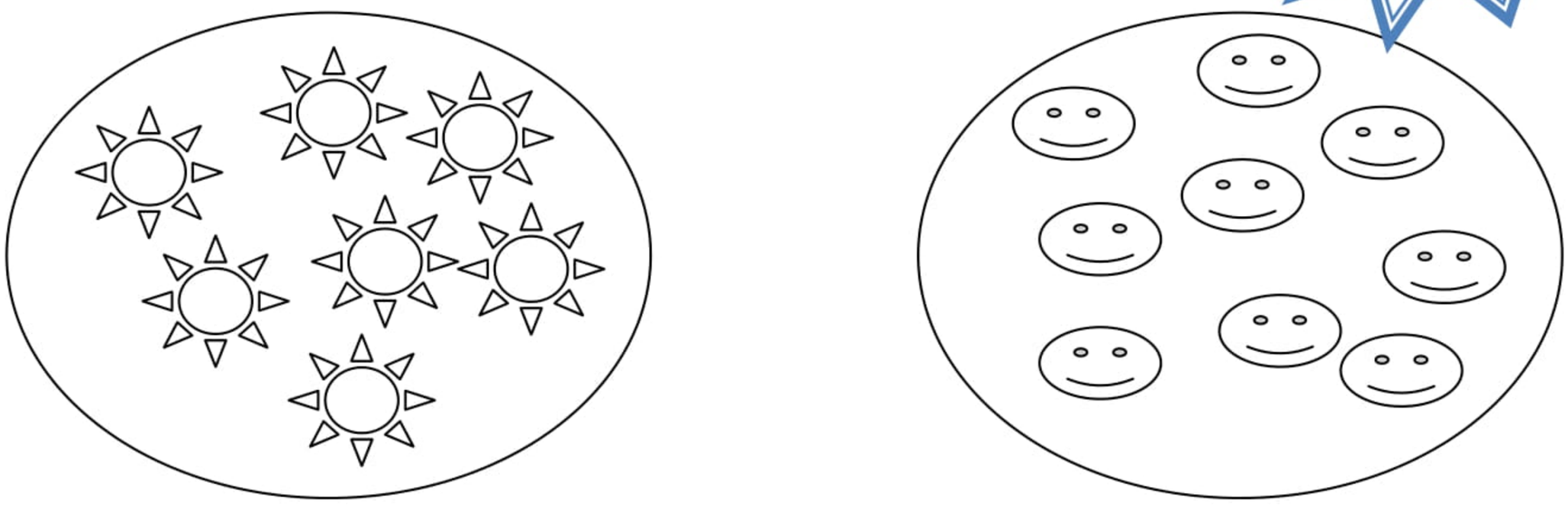

لون المجموعة التي فيها أكثر

التمرين 9

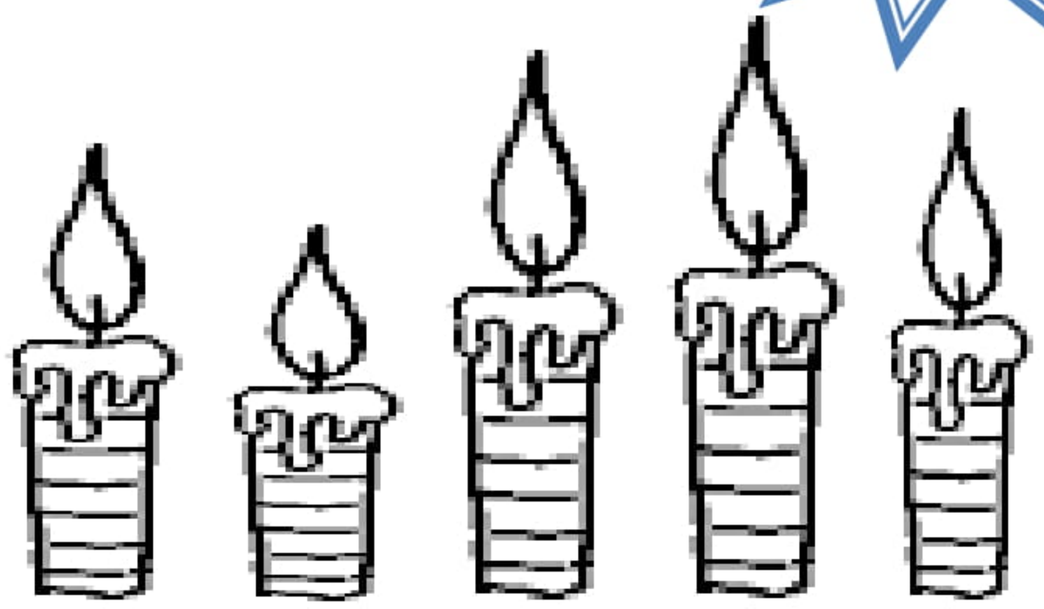

رتب الشموع من الأطول الى الأقصر

التمرين 10 ألون الإجابة الصحيحة :

السهم متجه إلى **اليمين** **اليسار** →

السهم متجه إلى **اليمين** **اليسار** ←

الموقع التربوي نجحني
الموقع التربوي نجحني

التمرين 11

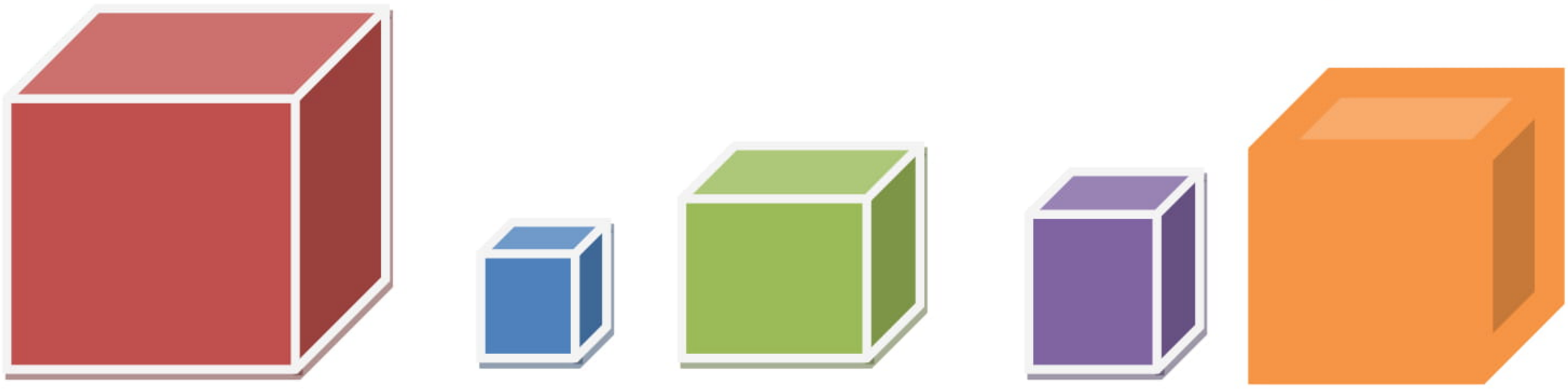

رتب المكعبات من الصغرى الى الكبرى

التمرين 12

رتب الأعداد التالية من الأكبر إلى الأصغر .

9-5-3-0-1-10-7

التمرين 13

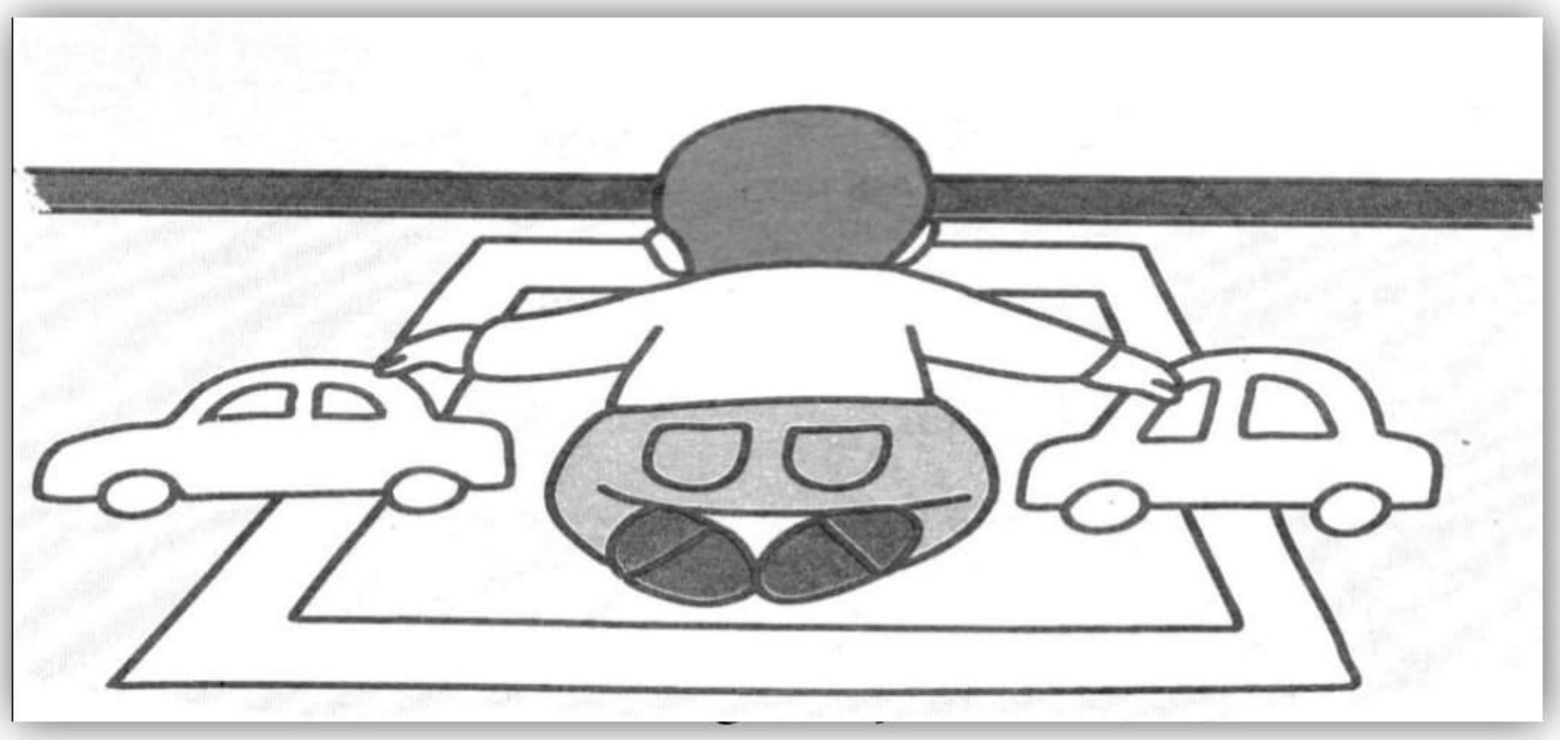

لون السيارة الموجودة باليد اليمنى باللون الأصفر و الموجودة باليد اليسرى باللون الأحمر .

الموقع التربوي نجحني

الموقع التربوي نجحني

مشكلة رقم 1:

غرس أبي في حديقتنا 4أشجار ليمون و 5أشجار برتقال .

كم شجرة غرس أبي ؟

غرس أبي ....أشجار.

العملية:

مشكلة رقم 2:

عند بائع السيارات 9سيارات ,باع منها 4 سيارات.

كم سيارة بقيت عنده ؟

بقي عند البائع ....سيارات.

العملية:

الموقع التربوي نجحني
الموقع التربوي نجحني

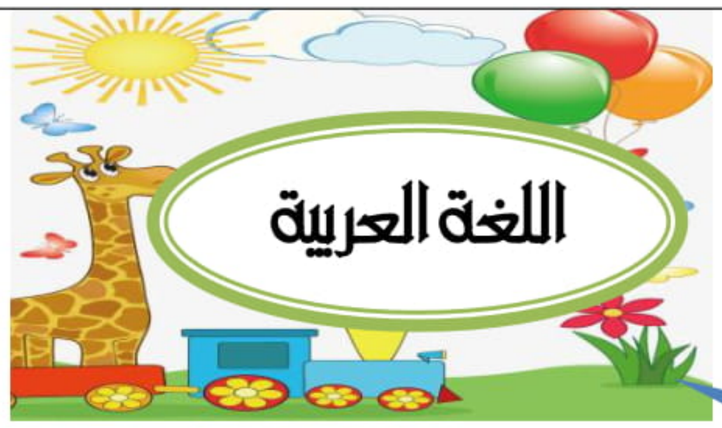

النشاط الأول:

أكتب كلمات تتضمن الحروف:

م .....

ت .....

ل .....

ع .....

ش .....

النشاط الثاني:

أكتب الحرف الناقص مكان النقط .

دو...ة - كتا... – جر.. - مقلم... - ...وحة - مد..سة

.....جرة - م....فظة - دجا....ة -هد...د - هلا.. - مزر

الموقع التربوي نجحني
الموقع التربوي نجحني

النشاط الثالث:

* أضع الصيغ في مكانها المناسب (أنتَ- أنتِ- صباحاً – مساءً)

- .....ترسمين زهرةً جميلةً.
-.....تلعب بالكرة.
- يذهب أبي إلى العمل .....
- أراجع دروسي.....

النشاط الرابع :

- ألون الكلمات التي تمثل الأدوات المدرسية:

ممحاة | صوص | قلم | محفظة | مسبح

النشاط الخامس :

- أرتب الكلمات لأحصل على جمل مفيدة.

واسعة | المدينة | في | شوارع

.....

الأكل | أغسل | قبل | يدي

.....

الموقع التربوي نجحني
الموقع التربوي نجحني

النشاط السادس

أضع كلّ كلمة في مكانها المناسب

جبن - تفّاح – سهم - ربيع – مطرقة - أسد - عجل - توت

ت	ر	س	ج
.....	.....	.....	.....
.....	.....	.....	.....

النشاط السابع :

- أربط بين الحرف و الكلمة الّتي تحتويه

د . فأر

ع . دبّ

ر . علم

النشاط الثامن :

- أضع الحرف النّاقص في كلّ كلمة .(د . ب . ر . س)

سكـ . – خالـ . - ـمية – ط . ـيبة - شمـ . - ـهرة – دفتـ .

النشاط التاسع :

- أضع حرف اللّام المناسب لكلّ كلمة ممّا يلي.(ل . ـلـ . لـ . ـل)

برتقا . – طبـ . – عـ . ـبة – سـ . م - . ـيمون

الموقع التربوي نجحني
الموقع التربوي نجحني

النشاط العاشر

* أضع الضمير المناسب مكان النقط.(أنا . أنتَ . نحن .أنتِ)

-..... نكتب الدّرس.

-.....ترسمين زهرة.

-.....أنظّف القسم.

-..... تشاهد التلفاز.

النشاط الحادي عشر :

* أضع (أمس. اليوم . غدا) أمام الجملة المناسبة.

-..... سأزور جدّتي.

-.....نمت باكرا.

-..... أرتّب غرفتي.

النشاط الثاني عشر

- أرتّب الحروف لأحصل على كلمات.

م . د . س . ج - ل . ح . ي . ب - ه . ر . ة . ز

....

الموقع التربوي نجحني
الموقع التربوي نجحني

النشاط الثالث عشر

- أكمل كتابة الحرف النّاقص

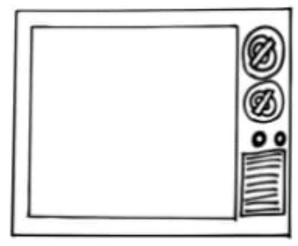

تلفـــا .

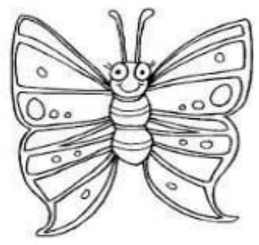

فرا .ـــة

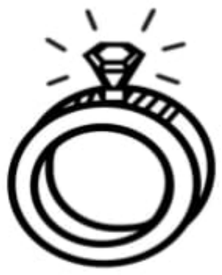

خـــا . ـــم

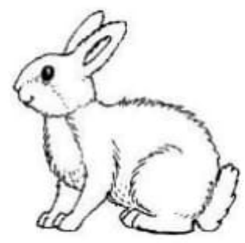

أ . نب

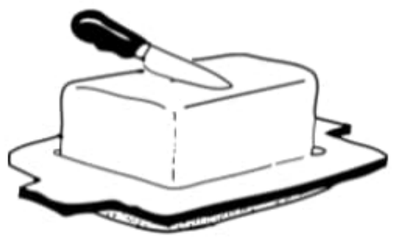

زبـــ . ة

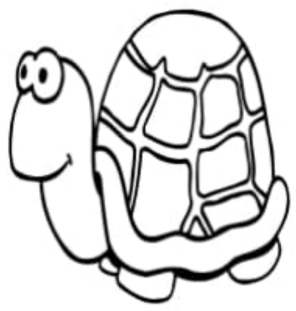

سلحفا .

ألون :

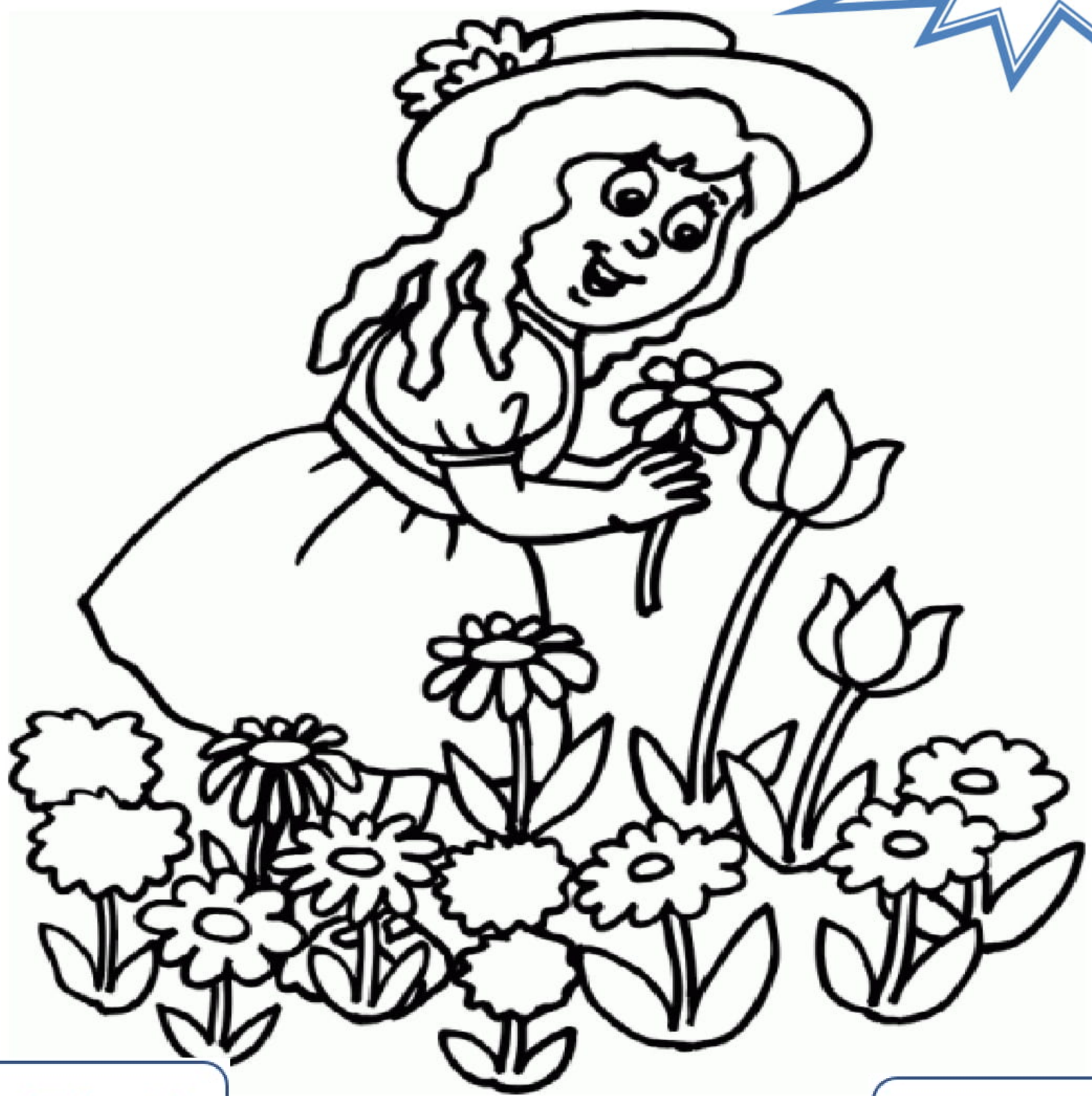

الموقع التربوي نجحني

الموقع التربوي نجحني

التربية الإسلامية

التمرين الأول :

* أضع (ص) أمام العبارة الصّحيحة و (خ) أمام العبارة الخاطئة

-أقول الحمد للّه عند بداية الأكل. (.....)

-الإستئذان أمرنا به المعلّم. (.....)

- طاعة الوالدين واجبة على كلّ مسلم و مسلمة. (.....)

- التّعاون سلوك سيّء. (.....)

التمرين الثاني :

* اربط كلّ أية بالسّورة المناسبة.

-الرّحمن الرّحيم .

-إله النّاس . . سورة الفاتحة

- لم يلد و لم يولد .

- ملك النّاس . . سورة النّاس

- و لا الضّالين .

- قل هو اللّه أحد . . سورة الإخلاص

التمرين الثالث :

- رتّب الكلمات لتحصل على حديث شريف.

إنّ الصّدق – إلى البرّ – يهدي إلى – و – يهدي – الجنّة – إنّ البرَّ

قال رسول اللّه (ص) :

.....

الموقع التربوي نجحني

الموقع التربوي نجحني

التمرين الرابع :

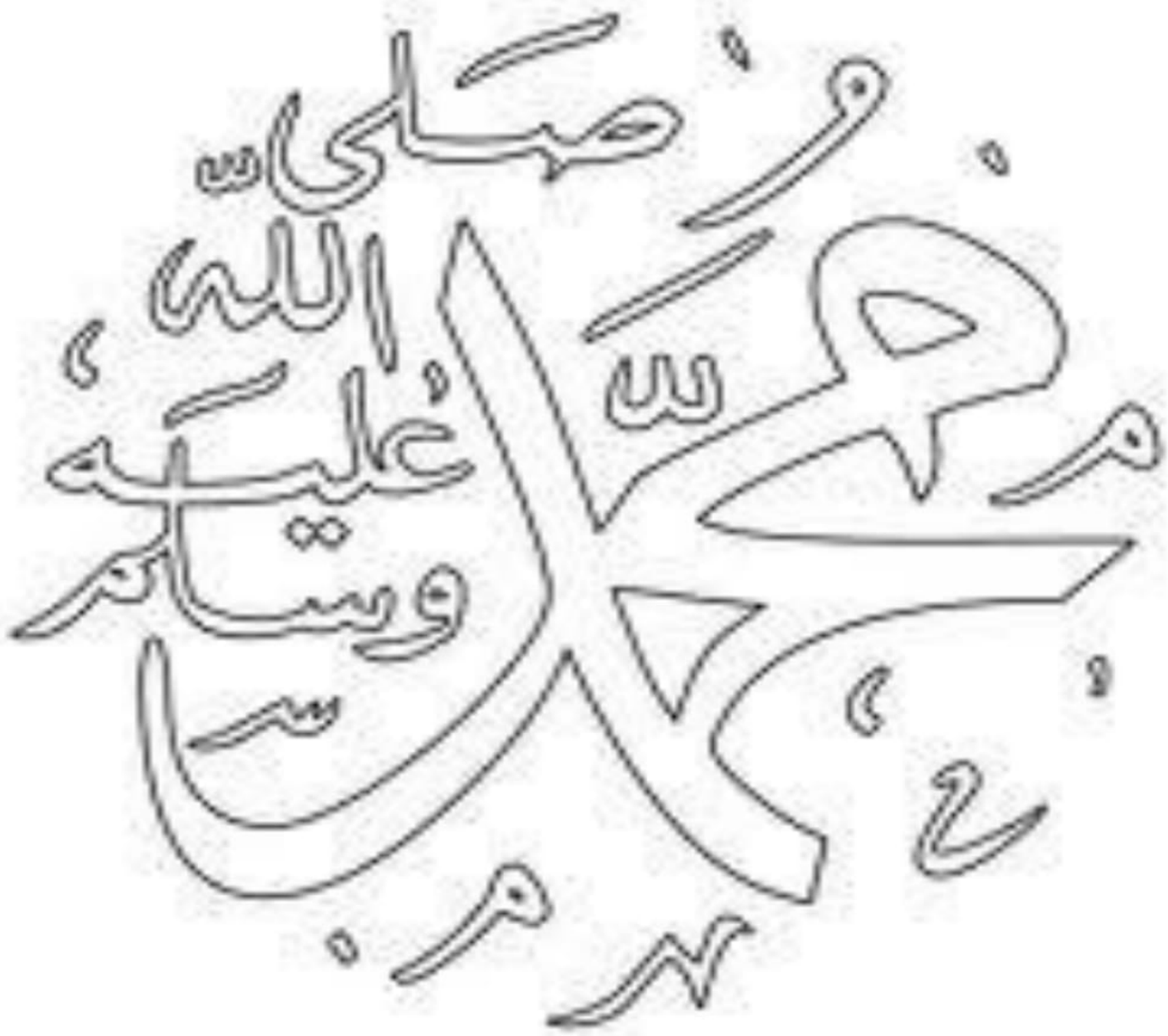

قال الله تعالى :" وقل ربّ.....كما....."

ألوّن :

الموقع التربوي نجحني
الموقع التربوي نجحني

دراس العطلة للسنة الاولى

اسم التلميذ و لقبة

.....

من انجاز المربية

مروى المديمغ

انتاج كتابي سنة اولى *ج*

1 / أتـأمل المشهد و أرتب الجمل ثم أنتج نصا على كراسي

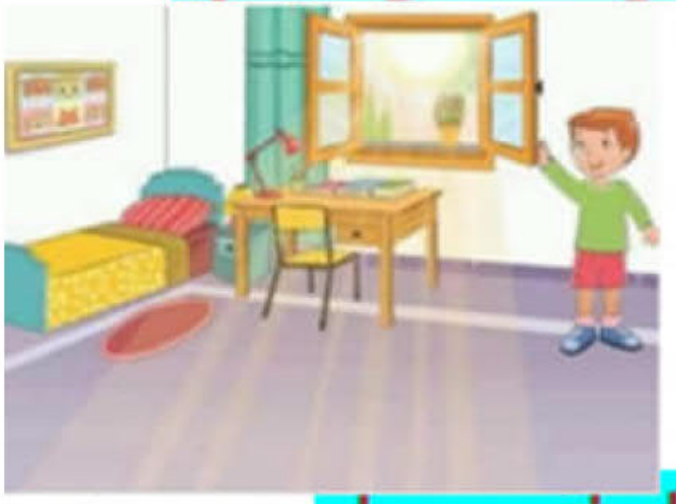

	رتب مكتبه و نظف غرفته
	فتح النافذة
	أفاق حاتم من نومه

2 / أعيد كتابة النص على كراسي معوضا حاتم ب مرام

مروى المديمغ

***

3 / أرتب الكلمات للحصول على جمل

ضيعة | زار | الجدة | الاصدقاء

أثري الجملة و أعيد كتابتها

التلاميذ | نظف | ساحة | المدرسة

أثري الجملة و أعيد كتابتها

أتسلى

أحسب و ألون

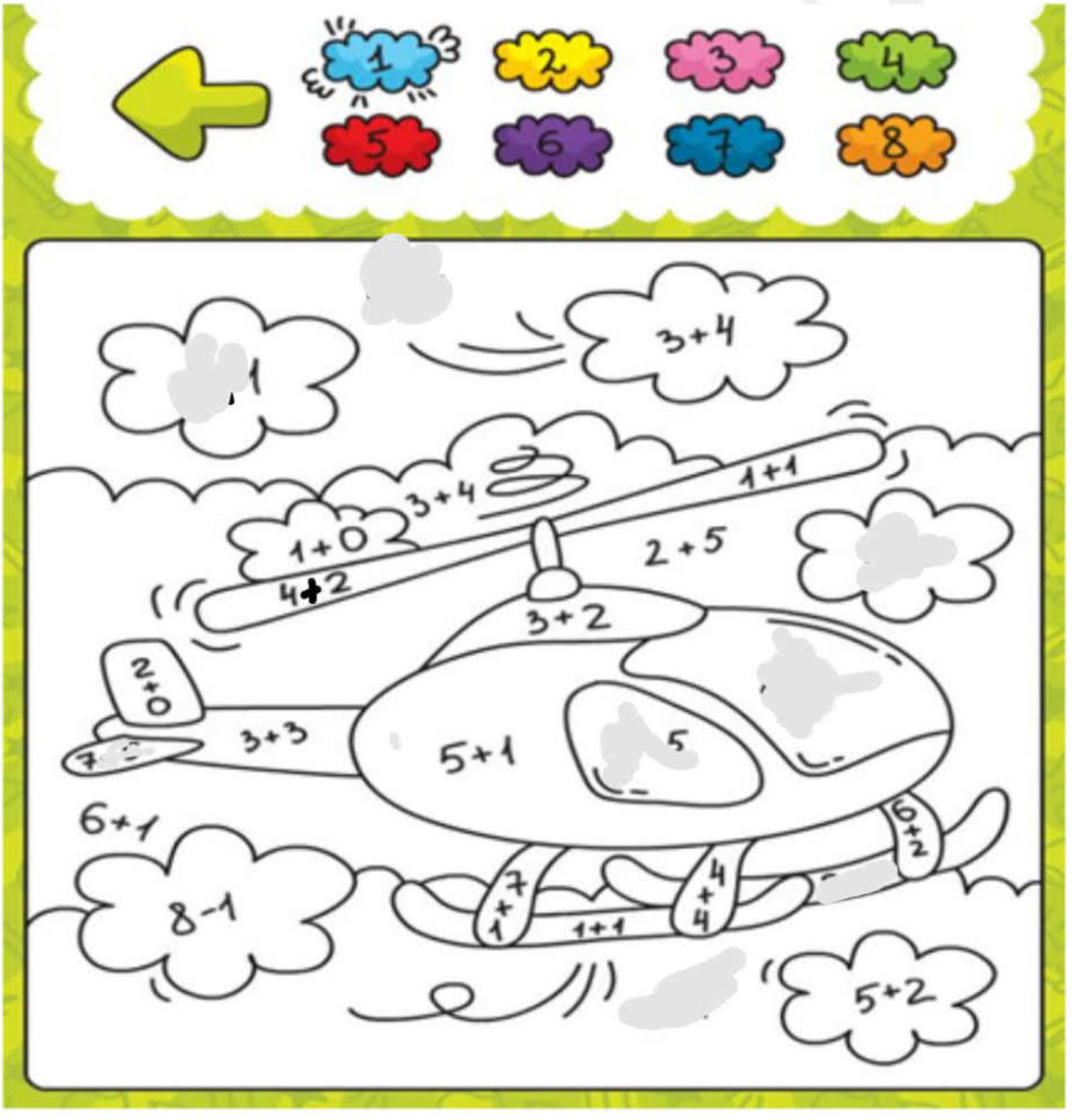

مروى المديمغ

4 أخضر - 3 وردي - 2 أصفر - 1 أزرق فاتح

8 برتقالي - 7 أزرق داكن - 6 بنفسجي - 5 أحمر

* جلست العائلة لمشاهدة التلفاز..... .

* خرجت سلمى..... لتقطف أزهارا تعبق بالعطر .

* جلس سامي يطالع قصة شيقة..... .

* ..... سمير يلاحق الفراشات المزركشة .

* ..... يتناول فطور الصباح الصحي .

أعيد كتابة الجملة و أعوض رحاب ب منير مغيرا ما يجب تغييره

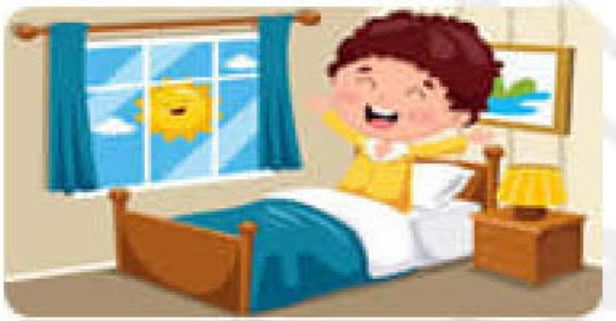

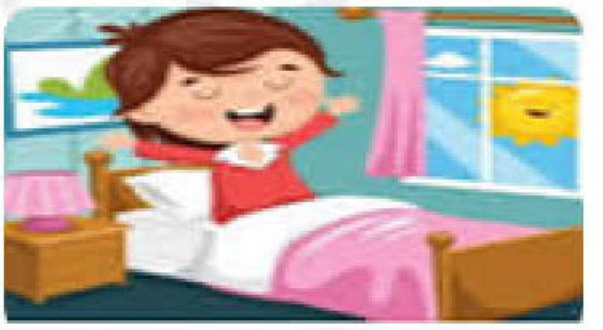

أشرقت شمس الصباح معلنة عن بداية يوم جديد و داعبت أشعتها جفني رحاب فأفاقت من نومها في نشاط و حيوية. تنظفت رحاب و تعطرت ثم أفطرت و رتبت غرفتها.

قراءة سنة اولى *ج*

النص

أشرقت غزالة الكون معلنة عن بداية يوم جديد فأفاقت سمية النشيطة من نومها العميق.

غسلت سمية وجهها و أطرافها بالماء و الصابون و نظفت أسنانها بالفرشاة و المعجون و سرحت شعرها الجميل و تناولت فطورها الصحي ثم ارتدت ثيابها الجديدة و قصدت مدرستها و البسمة تعلو ثغرها

في الطريق التقت سمية بصديقتها كريمة فقالت لها:

" اليوم ستزورنا الممرضة أنا لست خائفة فالتلقيح يحمينا."

أجابت كريمة مبتسمة :" أنا أيضا لست خائفة فالممرضة لطيفة."

مروى المديمغ

1 / ألون شخصيات النص

كريم	كريمة	سامي	سمية	الممر

2 / أكتب صواب أو خطأ و أبحث عن القرينة

سمية بنت كسولة	.....

القرينة

الممرضة تعامل الاطفال بلطف	.....

القرينة

3 / أشطب الخطأ

- تدور أحداث النص في المساء
- سمية بنت حريصة على صحتها
- كريمة بنت شجاعة

مروى المديمغ

4 / متى دارت أحداث النص؟

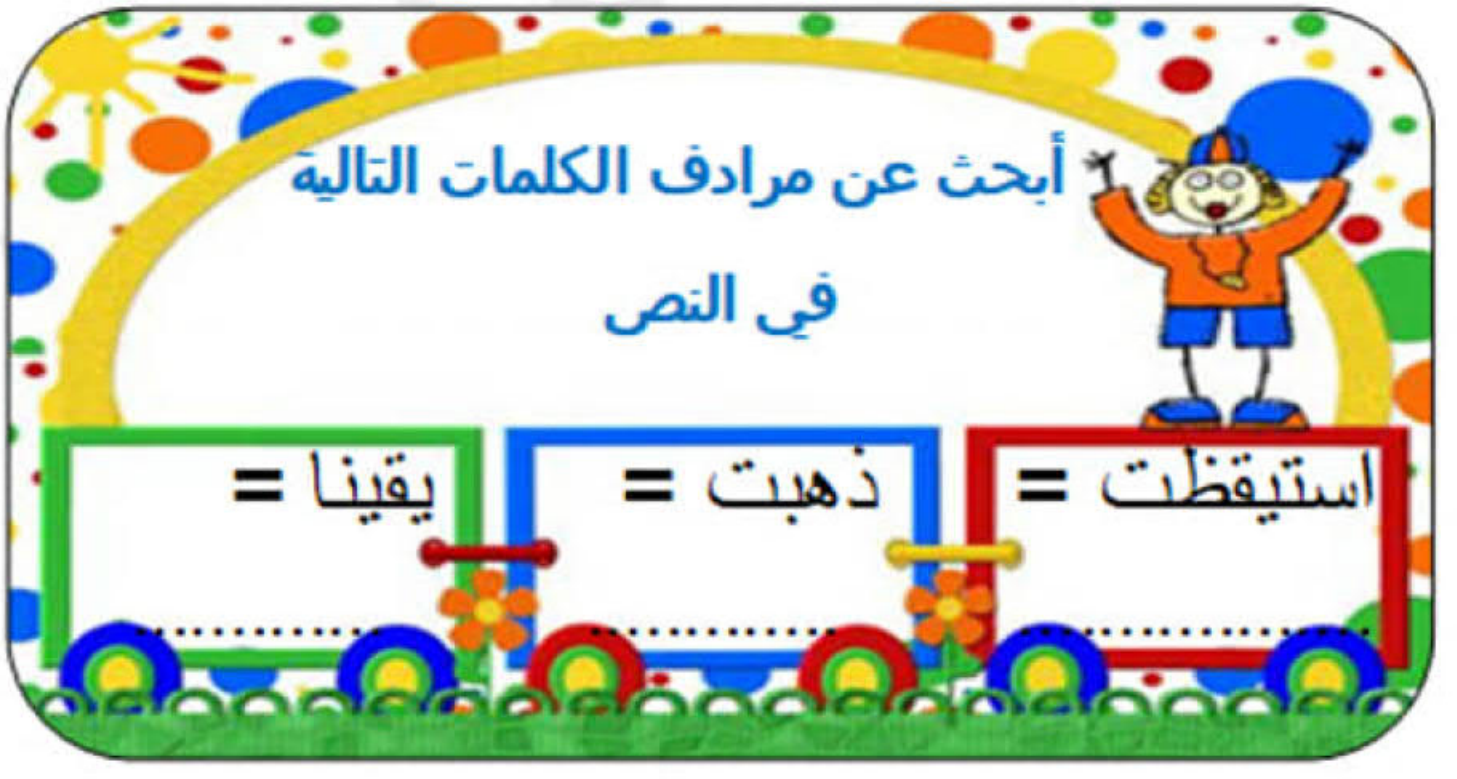

5 / أبدي رأيي بكتابة "أستحسن" " لا أستحسن"

..... سلوك سمية و صديقتها

لأن.....

5 / أعمر الجدول بكلمات من النص

ف	ك	ت	ق
.....	.....	.....	.....
.....	.....	.....	.....

6 / أقسم الكلمات الى مقاطع

مبتسمة	لطيفة	تناولت	أفاقت

7 / أكون كلمات ثم أكون بها جملة

.....			
ق	الا	غ	رذ	ل

ر	ها	ؤ

ب	ة	سا	م

ط	ف	ق	ت

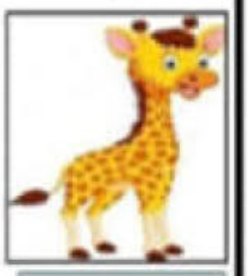

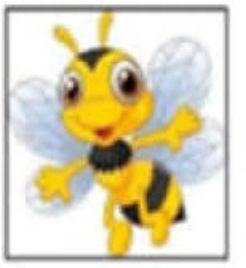

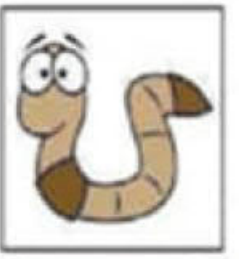

اكتب اسم الصورة من خلال الحروف و المقاطع المبعثرة

را - ة - ز - ف | لـ - ة - نَحْ | ذَ - ةُ - دو

....

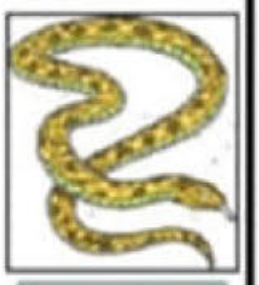
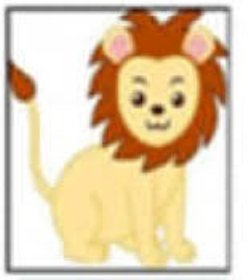
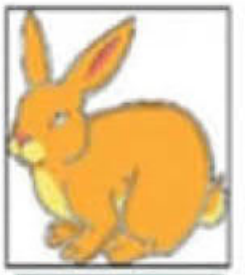

نَ - ثُعْ - با | ذَ - سَ - أ | ذَ - بْ - أَرْ

....

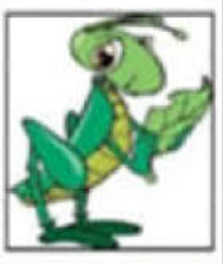

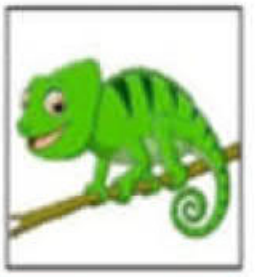

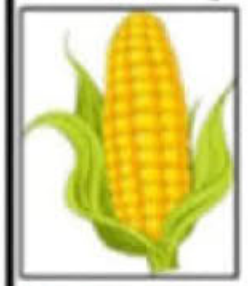

اكتب اسم الصورة من خلال الحروف و المقاطع المبعثرة

د - جـ - ة - را | با - ء - جِرْ | زَ - ةُ - ذُ

....

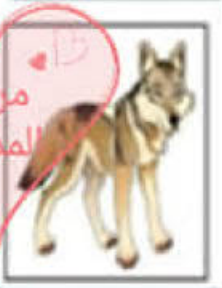
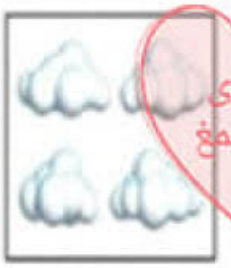
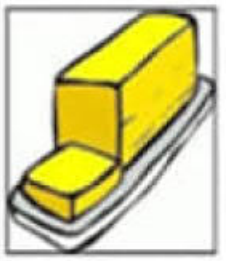

مروى المديمغ

بِ - ذِئْ | حُـ - سَـ - بِ | زُبْـ - ةُ - دَ

....

اكتب اسم الصورة من خلال الحروف المبعثرة ...

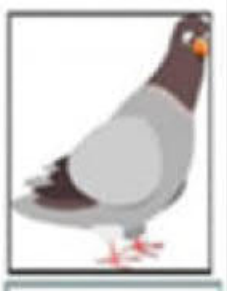
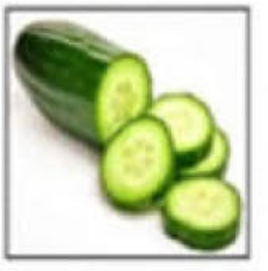
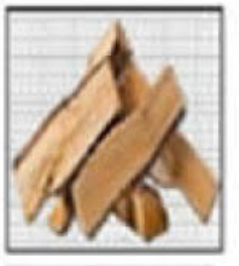

ما - ة - حـ - مـ | يا - ر - خَ | بـ - خـ - شَ

....

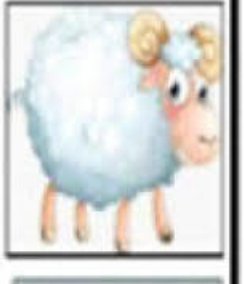
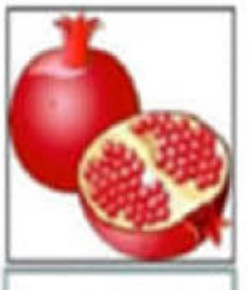
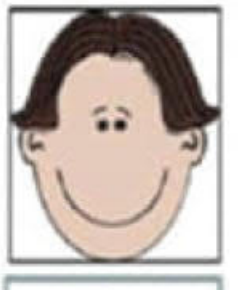

رو - خـ - ف | ما - ر - ن | س - أ - ر

....

اكتب اسم الصورة من خلال الحروف و المقاطع المبعثرة ...

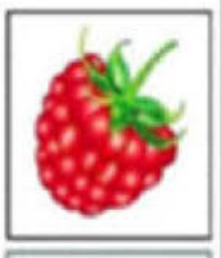
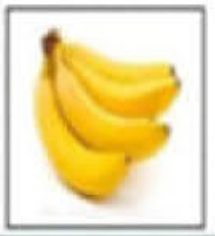
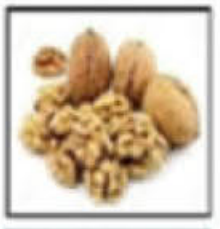

ثَ - تو | زُ - مَوْ | زُ - جَوْ

....

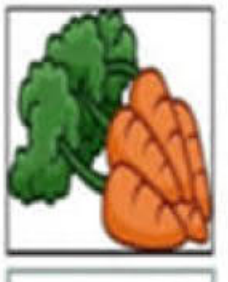
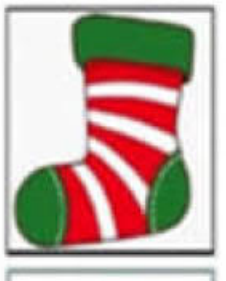
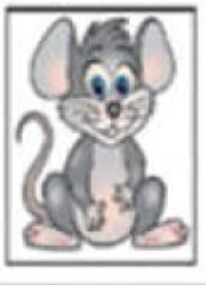

زَ - رُ - جَ | بُ - رَ - جَوْ | رَ - ةُ - فَأْ

....

رياضيات سنة اولى *ج*

حساب ذهني

أنا العدد السابق ل 6 من أكون ؟ ....

أنا العدد اللاحق ل 8 من أكون ؟ ....

أنا العدد المحصور بين 6 و 8 من أكون ؟ .....

نحن الاعداد المحصورة بين 3 و 7 من نكون؟

.....

أرتب الاعداد التالية تصاعديا 5 - 2 - 8 6 - 3

.....

أترب الاعداد التالية تنازليا 9 - 3 - 8 - 6 - 7

.....

أواصل العد بزيادة 2

13	11	..	..	..	..	1

أكتب العدد المناسب مكان النقطة

3	..	5	..	..	..	9	..

مروى المديمغ

الوضعية 1

السند : تملك مريم 6 مي و يملك حسان أكثر منها ب 2 مي

أحسب مبلغ حسان

.. + .. = ..

أمثل مبلغ مريم و مبلغ حسان بأقل عدد من القطع النقدية

حسان	مريم

اشترت مريم قطعة حلوى بـ 2 مي و علكة بـ 3 مي

أحسب ثمن مشتريات مريم ثم أمثله

.. + .. = ..

أراد حسان شراء مرطبة بـ 8 مي

هل يمكنه ذلك ؟ .....

لماذا؟ .....

مروى المديمغ

الوضعية 2

السند : خرجت مرام و منى و سمية الى الحديقة

قطفت سمية 4 زهرات و قطفت منى عددا محصورا بين 5 و 7

و قطفت مرام عددا اقل من سمية ب 1

أرسم مجموعة أزهار كل بنت و أكتب كمها

مروى المديمغ

سمية	منى	مرام ....

أرتب عدد أزهار الصديقات الثلاثة من الاكبر الى الاصغر

.. > .. > ..

أحسب عدد أزهار سمية و منى .. + .. = ..

أحسب عدد أزهار مرام و منى .. + .. = ..

أحسب عدد أزهار مرا و سمية .. + .. = ..

مروى المديمغ

أربط كل لافتة بالغيمة المناسبة لها

1 2 3

0 4 5

واحد	صفر	ثلاثة	خمسة	اثنان	أربعة	3+2	3+1	1+1	1+2

1+5	2+6	4+5	3+7	3+4	عشرة	سبعة	تسعة	ثمانية	ستة

7 6 8 9 10

أتسلى

أحسب و ألون

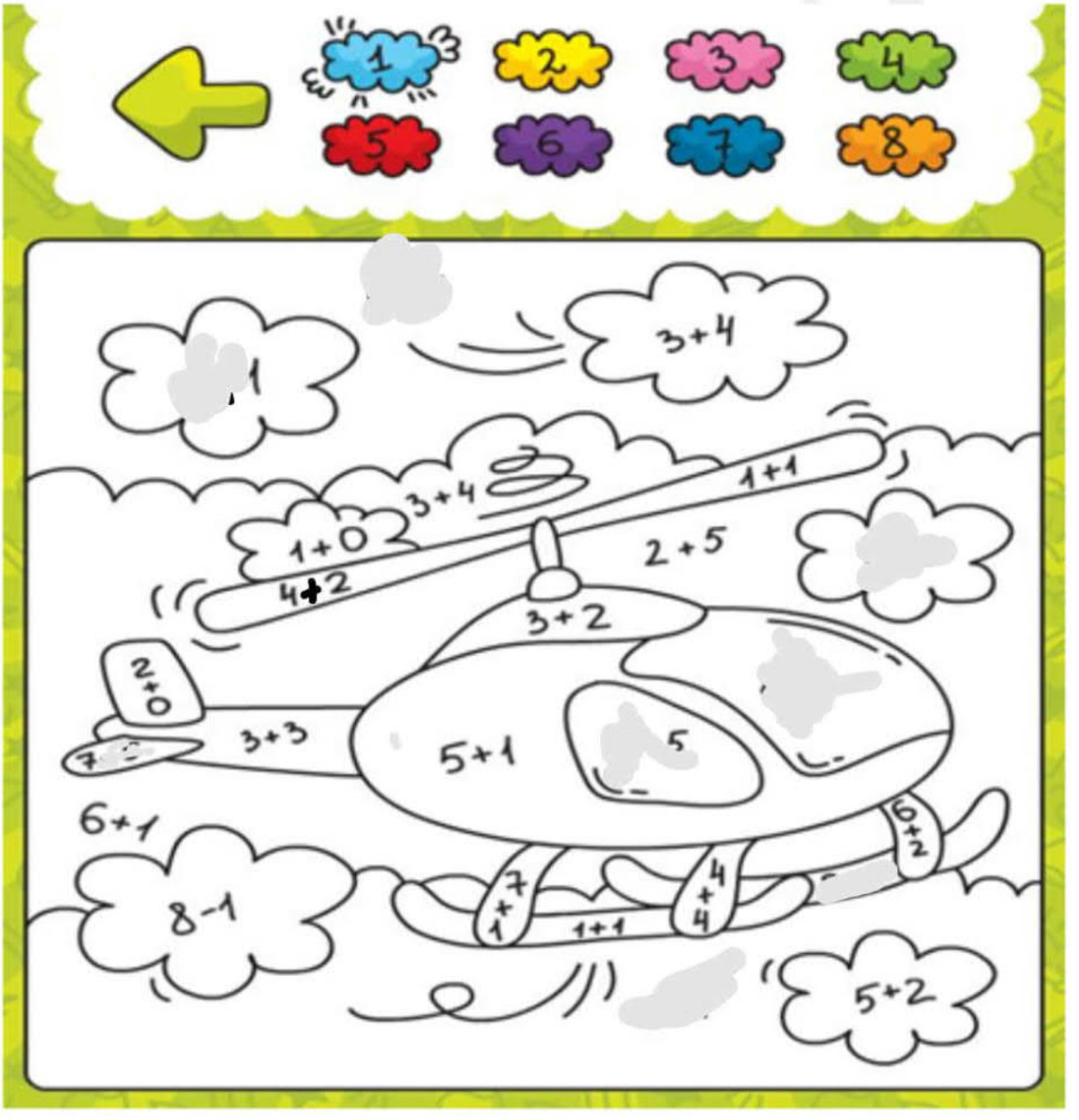

مروى المديمغ

4 أخضر - 3 وردي - 2 أصفر - 1 أزرق فاتح

8 برتقالي - 7 أزرق داكن - 6 بنفسجي - 5 أحمر