جِسْر النّجاح

السّداسي الثاني

6 أساسي

الامتحانات

+ مرفق بإصلاح دقيق

المختار العميري
متفقّد عام للمدارس الابتدائية

فوزي بن الشيخ
متفقّد أوّل للمدارس الابتدائية

سليم ريدان
مساعد بيداغوجي

عادل الأنصاري
أستاذ مدارس ابتدائية

خالد الشريف
أستاذ مدارس ابتدائية

غالب خرباش
متفقد مدارس إعدادية ومعاهد

لغة + قراءة

إنتاج كتابي

رياضيات + حساب ذهني

إيقاظ علمي

تاريخ وجغرافيا

تربية إسلامية + تربية مدنية

Français + Anglais

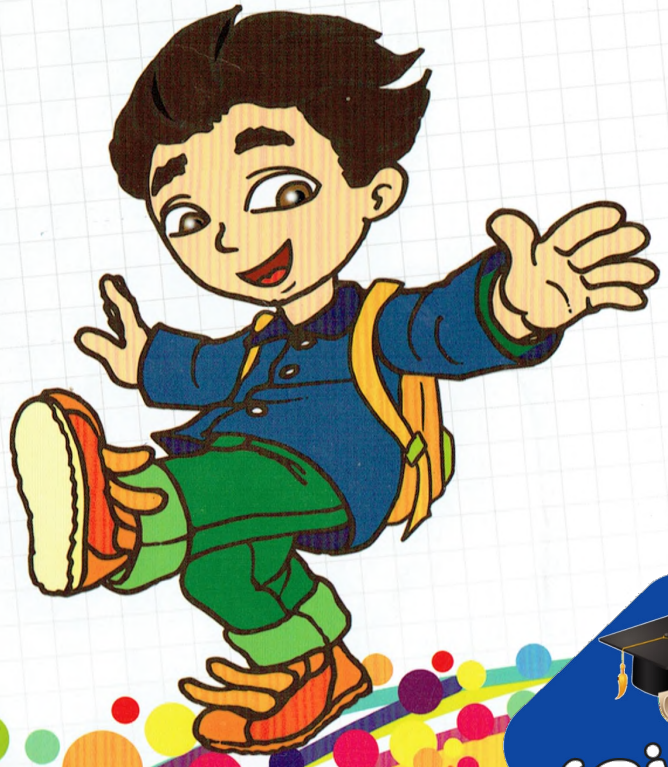

دار اليمامة
ضمان الجودة

نجّحني

www.bajabook.com

امْتِحَانَات جِسْر النَّجَاح

الْـمَادَّة : قِرَاءَةٌ الْـمُسْتَوَى : السَّنَة السَّادِسَة	اِخْتِبَار نِهَايَة السُّدَاسِي الثَّانِي عَدَد : 1	الْاسْم : ..... اللَّقَب : ..... الْقِسْم : ....

النَّصُّ :

- بِـمُنَاسَبَةِ عِيدِ مِيلَادِي، قَدَّمَ لِي أَفْرَادُ عَائِلَتِي هَدَايَا مُتَنَوِّعَةً. أَمَّا جَدَّتِي الَّتِي أُحِبُّهَا كَثِيرًا فَقَدْ اقْتَرَبَتْ مِنِّي وَفِي يَدِهَا شَيْءٌ كُرَوِيٌّ، وَقَالَتْ لِي :

- جِئْتُكَ بِهَدِيَّةٍ لَيْسَ بَعْدَهَا هَدِيَّةٌ.

ثُمَّ كَشَفَتْ عَنِ اللَّفِيفَةِ، فَإِذَا هِيَ حَصَّالَةٌ مِنْ فَخَّارٍ. وَبَادَرَتْنِي بِقَوْلِهَا

- إِنَّهَا تُعَلِّمُكَ الْاِدِّخَارَ... وَهْوَ يَا بُنَيَّ أَسَاسُ الْحَيَاةِ النَّاجِحَةِ...

فَقُلْتُ :

- وَمَا نَفْعُهَا لِي يَا جَدَّتِي ؟

- عَلَيْكَ أَنْ تَضَعَ فِيهَا قَلِيلًا مِنْ مَصْرُوفِكَ فَإِذَا امْتَلَأَتْ أَصْبَحْتَ تَـمْلِكُ مَالًا كَثِيرًا وَتَسْتَطِيعُ شِرَاءَ مَا تَصْبُو إِلَيْهِ.

مَضَتْ الْأُمُورُ عَلَى خَيْرِ وَجْهٍ، أَضَعُ كُلَّ يَوْمٍ نَصِيبًا مِنَ الْمَالِ أَقْتَطِعُهُ مِنْ مَصْرُوفِي، وَجَدَّتِي تُرَاقِبُنِي، وَتَحُثُّنِي، وَتُشَجِّعُنِي حَتَّى امْتَلَأَتْ الْحَصَّالَةُ قِطَعًا نَقْدِيَّةً، وَحَانَ مَوْعِدُ تَحْطِيمِهَا، فَأَمْسَكَتْ بِهَا، وَهَزَّتْهَا هَزَّاتٍ مُتَتَالِيَةً فِي عِنَايَةٍ بَالِغَةٍ فَانْبَعَثَ مِنْهَا صَوْتٌ أَجَشُّ كَتِيمٌ، وَغَمْغَمَتْ جَدَّتِي : « مَا شَاءَ اللَّهُ... مِقْدَارٌ لَا بَأْسَ بِهِ.» وَأَتَتْ بِفُوطَةٍ نَظِيفَةٍ بَسَطَتْهَا ثُمَّ دَقَّتْ الْحَصَّالَةَ بِخَشَبَةٍ غَلِيظَةٍ دَقًّا خَفِيفًا فَتَصَدَّعَتْ جَوَانِبُهَا وَسُرْعَانَ مَا انْهَارَتْ، وَاسْتَحَالَتْ أَنْقَاضًا مُتَنَاثِرَةً، فَصَاحَتْ بِي جَدَّتِي :

- لَا تَمُدَّ يَدَكَ يَا وَلَدِي سَتَجْرَحُ أَصَابِعَكَ .

اِسْتَخْلَصَتْ جَدَّتِي كُلَّ الْقِطَعِ النَّقْدِيَّةِ مِنَ الْأَنْقَاضِ، وَقَالَتْ مَزْهُوَّةً :

- اِشْتَرِ قَمِيصًا جَدِيدًا لَكَ.

فَسَارَعْتُ مُهْتَاجَ النَّفْسِ، وَضَرَبْتُ الْأَرْضَ بِرِجْلِي وَأَنَا أَقُولُ :

- لَا أُرِيدُ مَنْ يَتَدَخَّلُ فِي شُؤُونِي... هَذَا مَصْرُوفِي الْيَوْمِيُّ، إِنِّي أُرِيدُ أَنْ أَشْتَرِيَ بِهِ لُعَبًا وَحَلْوَى وَكُلَّ مَا أَشْتَهِي.

صَرَّتْ جَدَّتِي كَوْمَةَ النُّقُودِ فِي مِنْدِيلِهَا، وَرَبَطَتْهَا رَبْطًا مُحْكَمًا، وَدَخَلَتْ غُرْفَتَهَا وَهِيَ تَقُولُ :

- أُرِيدُ أَنْ أَجْعَلَ مِنْكَ رَجُلًا يَتَحَمَّلُ الْمَسْؤُولِيَّةَ وَأَنْتَ تُصِرُّ عَلَى أَنْ تَظَلَّ طِفْلًا.

محمود تيمور - بتصرّف -

www.najahni.tn

الْمَعَايِيرُ	الْأَنْشِطَةُ	النِّقَاطُ الْمُسْنَدَةُ
معـ2ج	1 -أَسْتَخْرِجُ مِنَ النَّصِّ ثَلَاثَةَ مَقَاطِعَ تَوْجِيهِيَّةٍ :	
	- الْمَقْطَعُ الْأَوَّلُ :	1
	- الْمَقْطَعُ الثَّانِي :	1
	- الْمَقْطَعُ الثَّالِثُ :	1
معـ2أ	2 - مَا هِيَ غَايَةُ الْجَدَّةِ الْحَقِيقِيَّةُ مِنْ تَشْجِيعِ حَفِيدِهَا عَلَى جَمْعِ الْمَالِ ؟ أَذْكُرُ غَايَتَيْنِ.	
	- الْغَايَةُ الْأُولَى :	0,5
	- الْغَايَةُ الثَّانِيَةُ :	0,5
معـ2ب	3 - تُرِيدُ الْجَدَّةُ تَدْرِيبَ حَفِيدِهَا عَلَى ادِّخَارِ الْمَالِ وَتَحَمُّلِ الْمَسْؤُولِيَّةِ. أَسْتَخْرِجُ ثَلَاثَةَ قَرَائِنَ.	
	الْقَرِينَةُ الْأُولَى :	1,5
	الْقَرِينَةُ الثَّانِيَةُ :	1,5
	الْقَرِينَةُ الثَّالِثَةُ :	1,5
معـ2د	4 - أَشْرَحُ الْعِبَارَاتِ التَّالِيَةَ حَسَبَ سِيَاقِ وُرُودِهَا فِي النَّصِّ.	
	- يُعِينُكَ عَلَى شِرَاءِ مَا تَصْبُو إِلَيْهِ : ←	0,5
	- دَقَّتْ الْحَصَّالَةَ بِخَشَبَةٍ غَلِيظَةٍ فَتَصَدَّعَتْ جَوَانِبُهَا : ←	0,5
	- فَسَارَعْتُ مُهْتَاجَ النَّفْسِ : ←	0,5
معـ2أ	5 - كَيْفَ رَغَّبَتْ الْجَدَّةُ حَفِيدَهَا عَلَى الْادِّخَارِ ؟ أَذْكُرُ سَبَبَيْنِ.	
	.....	0,5
	.....	0,5
معـ2أ	6 - مَاذَا يُرِيدُ أَنْ يَفْعَلَ الطِّفْلُ بِالْمَالِ ؟ أَذْكُرُ غَايَتَيْنِ.	
	-	0,5
		0,5
معـ4	7 - ضَعْ الْعَلَامَةَ (X) أَمَامَ مَا تَرَاهُ مُنَاسِبًا مِنَ الْقَضَايَا الَّتِي يُعَالِجُهَا النَّصُّ :	
	- حُسْنُ التَّصَرُّفِ - الْادِّخَارُ - أَعْيَادُ الْمِيلَادِ	1

www.najahni.tn

8 - لَمْ تُعْطِ الْجَدَّةُ الْمَالَ لِحَفِيدِهَا. مَا رَأْيُكَ فِي ذَلِكَ ؟ عَلِّلْ إِجَابَتَكَ. - الرَّأْيُ : ..... - التَّعْلِيلُ :	1 1	

جَـدْوَلُ إِسْنَـادِ الْأَعْـدَادِ

الْمَعَايِيرُ / مُسْتَوَيَاتُ التَّمَلُّكِ	مَعَايِيرُ الْحَدِّ الْأَدْنَى				مِعْيَارُ التَّمَيُّزِ
	معـ2أ	معـ2ب	معـ2ج	معـ2د	معـ4
اِنْعِدَامُ التَّمَلُّكِ	0	0	0	0	0
التَّمَلُّكُ دُونَ الْأَدْنَى	0,5 ⋮ 1 ⋮ 1,5	1,5	1	0,5	1
التَّمَلُّكُ الْأَدْنَى	2	3	2	1	2
التَّمَلُّكُ الْأَقْصَى	2,5 ⋮ 3	4,5	3	1,5	3

معـ1 : الْقِرَاءَةُ الْجَهْرِيَّةُ

الْقِرَاءَةُ السَّلِيمَةُ مِنَ الْأَخْطَاءِ: مِنْ 0 إِلَى 2 .....

الْقِرَاءَةُ الْمُسْتَرْسَلَةُ : مِنْ 0 إِلَى 1,5 .....

الْقِرَاءَةُ الْمُنَغَّمَةُ : مِنْ 0 إِلَى 1,5 .....

$\frac{\quad}{20} = \frac{\quad}{5} + \frac{\quad}{15}$

www.najahni.tn

امْتِحَانَات جِسْر النَّجَاح

الْـمَادَّة : قَوَاعِدُ اللُّغَةِ الْـمُسْتَوَى : السَّنَة السَّادِسَة	اِخْتِبَار نِهَايَة السُّدَاسِي الثَّانِي عَدَد : 1	الْاسْم : ..... اللَّقَب : ..... الْقِسْم : .....

الْمَعَايِيرُ	الْأَنْشِطَةُ	النِّقَاطُ الْمُسْنَدَةُ
	1 -أَسْتَخْرِجُ مِنَ النَّصِّ ثَلَاثَ جُمَلٍ حَسَبَ الْمَطْلُوبِ وَأُسَطِّرُهُ.	
معـ1أ	- جُمْلَةٌ تَتَضَمَّنُ مُرَكَّبًا مَوْصُولِيًّا :	1
	- جُمْلَةٌ تَتَضَمَّنُ مَفْعُولًا مُطْلَقًا :	1
	- جُمْلَةٌ تَتَضَمَّنُ مُرَكَّبًا تَـمْيِيزِيًّا :	1
	2 - أُبَيِّنُ نَوْعَ الْمُرَكَّبِ الْمُسَطَّرِ وَوَظِيفَتَهُ فِي كُلِّ جُمْلَةٍ.	
معـ1ب	- لَا أُرِيدُ مَنْ يَتَدَخَّلُ فِي شُؤُونِي. ← النَّوْعُ . الْوَظِيفَةُ .	0,5 0,5
	- عَلَيْكَ أَنْ تَضَعَ فِيهَا قَلِيلًا مِنْ مَصْرُوفِكَ ← النَّوْعُ . الْوَظِيفَةُ .	0,5 0,5
	- فَسَارَعْتُ مُهْتَاجَ النَّفْسِ. ← النَّوْعُ . الْوَظِيفَةُ .	0,5 0,5
	3 - أُكَوِّنُ ثَلَاثَ جُمَلٍ تَتَضَمَّنُ :	
معـ2أ	- مُرَكَّبًا مَوْصُولِيًّا وَظِيفَتُهُ فَاعِلٌ :	1
	- مُرَكَّبًا مَوْصُولِيًّا وَظِيفَتُهُ مَفْعُولٌ بِهِ :	1
	- مُرَكَّبًا مَوْصُولِيًّا وَظِيفَتُهُ مُبْتَدَأٌ :	1
	4 - أُكَمِّلُ تَصْرِيفَ الْفِعْلَيْنِ حَسَبَ السِّيَاقِ مَعَ الشَّكْلِ.	
	- إِنِّي أُرِيدُ أَنْ أَشْتَرِيَ بِهِ لُعَبًا وَحَلْوَى وَكُلَّ مَا أَشْتَهِي.	
معـ2ب	- إِنَّهَا تُرِيدُ أَنْ ..... بِهِ لُعَبًا وَحَلْوَى وَكُلَّ مَا	0,75 0,75
	- إِنَّكِ تُرِيدِينَ أَنْ ..... بِهِ لُعَبًا وَحَلْوَى وَكُلَّ مَا	0,75 0,75
	- إِنَّكُنَّ تُرِدْنَ أَنْ ... . بِهِ لُعَبًا وَحَلْوَى وَكُلَّ مَا	0,75 0,75

www.najahni.tn

معـ2ج

5 - أُكَمِّلُ تَعْمِيرَ الْجَدْوَلِ بِـمَا يُنَاسِبُ.

اِسْمُ الْمَفْعُولِ نَكِرَةٌ مَرْفُوعٌ	الْمَصْدَرُ نَكِرَةٌ مَرْفُوعٌ	
مُتَنَوِّعٌ	....	0,5
.....	تَحْطِيمٌ	0,5
مُتَنَاثِرٌ	....	0,5

إملاء

- دَخَـلَ التَّلَامِيـذُ الْوَرْشَـةَ فَـإِذَا أَدَوَاتٌ وَ..... تَعْلِيمِيَّةٌ..... عَـلَى..... فَرَتَّبُوهَـا، ثُـمَّ فَتَـحَ الْمُعَلِّـمُ الْخِزَانَـةَ فَـإِذَا هِـيَ ..... بِأَطْبَـاقٍ ..... مُتَحَجِّـرَةٍ، أَخَذَهَـا وَأَعْطَـى كُلَّ تِلْمِيـذٍ طَبَقًـا. تَسَـلَّمْنَاهَا وَاتَّجَـهَ كُلُّ وَاحِـدٍ نَحْـوَ طَاوِلَـةٍ، وَتَنَـاوَلَ وَمِطْرَقَـةً، فَتَوَجَّـهَ الْمُعَلِّـمُ إِلَيْنَـا بِالْـكَلَامِ. ... : « يَجِـبُ عَـلَى كُلِّ مِنْكُـمْ أَنْ يَشُـدَّ الْمِنْقَـاشَ ..... عَـلَى سَـطْحِ الطَّبَـقِ لَا عَمُودِيًّـا، وَأَنْ لَا يَـضْرِبَ بِشِـدَّةٍ فَـإِنَّ الْجِبْـسَ لَا يَتَحَمَّـلُ ذَلِـكَ».

الْخَـطُّ
• الْوُضُوحُ مِنْ 0 إِلَى 0,5
• الْجَمَالِيَّةُ مِنْ 0 إِلَى 0,5
• سَـلَامَةُ الْكِتَـابَةِ نِصْفُ نُقْطَةٍ لِكُلِّ كَلِمَةٍ

جَـدْوَلُ إِسْنَـادِ الْأَعْـدَادِ

الْمَعَايِيرُ / مُسْتَوَيَاتُ التَّمَلُّكِ	مَعَايِيرُ الْحَدِّ الْأَدْنَى											
	معـ1أ	معـ1ب			معـ2أ	معـ2ب			معـ2ج
اِنْعِدَامُ التَّمَلُّكِ	0	0			0	0			0
التَّمَلُّكُ دُونَ الْأَدْنَى	1	0,5	1	1,5	1	0,75	1,5	2,25	0,5
التَّمَلُّكُ الْأَدْنَى	2	2			2	3			1
التَّمَلُّكُ الْأَقْصَى	3	2,5	3		3	3,75	4,5		1,5

قَوَاعِدُ اللُّغَةِ	الْإِمْـلَاءُ
15	5
— 20	

www.palabni.tn

امْتِحَانَات جِسْر النَّجَاح

الْـمَادَّة : إِنْتَاجٌ كِتَابِيٌّ الْـمُسْتَوَى : السَّنَة السَّادِسَة	اِخْتِبَار نِهَايَة السُّدَاسِي الثَّانِي عَدَد : 1	الْاسْم : ..... اللَّقَب : ..... الْقِسْم : .....

الْمَوْضُوعُ :

سَاعَدَتْكَ أُمُّكَ عَلَى ادِّخَارِ مَبْلَغٍ مِنَ الْمَالِ، وَلَمَّا أَرَدْتَ اسْتِغْلَالَهُ فِي شِرَاءِ أَشْيَاءَ تُعْجِبُكَ عَارَضَتْكَ وَحَاوَلَتْ إِسْدَاءَكَ بَعْضَ النَّصَائِحِ.

أَنْتِجْ نَصًّا تَسْرُدُ فِيهِ مَا حَصَلَ مُبَيِّنًا مَا قُمْتَ بِهِ ذَاكِرًا الْحِوَارَ الَّذِي دَارَ بَيْنَكُمَا وَمَا آلَ إِلَيْهِ الْأَمْرُ.

الْمَعَايِيرُ	الْإِنْتَاجُ	النِّقَاطُ الْمُسْنَدَةُ
معـ1	.....	توافق المنتوج مع السّند والتّعليمة
☐	.....	0,75
☐	.....	0,75
☐	.....	0,75
☐	.....	0,75
☐	.....	0,75
☐	.....	0,75
معـ2	.....	اكتمال البنية السّرديّة
☐	.....	1
☐	.....	ترتيب الأحداث 1
☐	.....	استعمال الأبنية اللّغويّة/احترام قواعد الرّسم 1
معـ3	.....	الإغناء بالوصف أو الحوار من 0 إلى 4,5
☐	.....	

www.najahni.tn

وضوح الكتابة 1 سلامة التّنقيط 1 تـمايز الفقرات 1		معـ5
استعمال معجم فصيح 1,5 استعمال تراكيب متنوّعة 1,5 ظهور فكرة مميّزة أو تصرّف طريف 2		معـ4

جَـدْوَلُ إِسْنَـادِ الْأَعْـدَادِ

الْمَعَايِيرُ / مُسْتَوَيَاتُ التَّمَلُّكِ	مَعَايِيرُ الْحَدِّ الْأَدْنَى				مِعْيَارُ التَّمَيُّزِ
	معـ 1	معـ 2	معـ3	معـ4	معـ5
اِنْعِدَامُ التَّمَلُّكِ	0	0	من 0 إلى 0,75	0	من 0 إلى 5
التَّمَلُّكُ دُونَ الْأَدْنَى	0,75 ⋮ 2,25	1		1	
التَّمَلُّكُ الْأَدْنَى	3	2		2	
التَّمَلُّكُ الْأَقْصَى	3,75 ⋮ 4,5	3	4,5	3	

www.najahni.tn

امْتِحَانَات جِسْر النَّجَاح

الْـمَادَّة : قِرَاءَةٌ الْـمُسْتَوَى : السَّنَة السَّادِسَة	اِخْتِبَار نِهَايَة السُّدَاسِي الثَّانِي عَدَد : 2	الاسْم : ..... اللَّقَب : ..... الْقِسْم : .....

النَّصُّ : عُبُورُ الْمَضِيقِ.

قَضَى أَحْمَدُ طُفُولَتَهُ وَشَبَابَهُ فِي قَرْيَةٍ مِنَ الْقُرَى الْمُطِلَّةِ عَلَى الضِّفَّةِ الْجَنُوبِيَّةِ لِلْبَحْرِ الْمُتَوَسِّطِ، وَعَمِلَ مَعَ وَالِدِهِ فِي فَلْحِ الْأَرْضِ بِعِنَايَةٍ، وَكَانَتْ تُدِرُّ عَلَى الْأُسْرَةِ خَيْرًا عَمِيمًا وَيَزِيدُ عَنْ حَاجَتِهِمْ... وَبَعْدَ سَنَوَاتٍ تَغَيَّرَ حَالُ الْقَرْيَةِ، فَتَغَيَّرَ حَالُ شَبَابِهَا، أُصِيبَتْ الْأَرْضُ بِالْجَفَافِ فَأَصَابَتْهُمْ الْبِطَالَةُ، فَهَجَرَهَا مُعْظَمُهُمْ... وَفَكَّرَ أَحْمَدُ فِي عُبُورِ الْمَضِيقِ الْفَاصِلِ بَيْنَ الْقَارَّتَيْنِ.

وَبَنَى فِي مُخَيِّلَتِهِ مُسْتَقْبَلاً يَلِيقُ بِـمَقَامِهِ آمِلاً أَنْ يَعِيشَ حَيَاةً كَرِيـمَةً.

سَافَرَ أَحْمَدُ إِلَى مَدِينَةِ «طَنْجَةَ» وَهُنَاكَ الْتَقَى بِصَدِيقِهِ أَكْرَمُ، فَأَقَامَ عِنْدَهُ، وَأَعْلَمَهُ بِـمَا فِي خَاطِرِهِ. وَفِي الْأَثْنَاءِ تَعَرَّفَ أَحْمَدُ عَلَى عَامِلٍ بِإِحْدَى السُّفُنِ يُدْعَى أَبُو الطَّيِّبِ، وَبَاحَ لَهُ بِرَغْبَتِهِ فِي الْهِجْرَةِ السِّرِّيَّةِ... اِنْدَفَعَ أَبُو الطَّيِّبِ يَشْرَحُ لَهُ مَصَاعِبَ الْهِجْرَةِ، وَمُعَانَاةَ الْمُهَاجِرِينَ مِنَ الْمَخَاطِرِ. شَرَعَ يَقُصُّ لَهُ قِصَصًا وَيَرْسُمُ بِكَلِمَاتٍ بَلِيغَةٍ صُوَرًا بَشِعَةً لِحَوَادِثَ عَاشَهَا كَأَنَّهُ يُرِيدُ أَنْ يُثْنِيَهُ عَنْ فِكْرَةِ عُبُورِ الْبَحْرِ.

تَشَبَّثَ أَحْمَدُ بِحِلْمِهِ، فَسَهَّلَ لَهُ أَبُو الطَّيِّبِ عَمَلِيَّةَ الْهِجْرَةِ عَلَى مَتْنِ الْبَاخِرَةِ الَّتِي يَعْمَلُ بِهَا مُتَنَكِّرًا فِي زِيِّ بَحَّارٍ مِنْ بَحَّارَتِهَا... هَا هُوَ أَحْمَدُ يَنْتَظِرُ بِفَارِغِ صَبْرٍ وُصُولَهُ إِلَى مِينَاءِ أَحْلَامِهِ... وَحِينَ رَسَتْ الْبَاخِرَةُ بِـمِينَاءِ أَسْبَانِيَا، صَعَدَ رِجَالُ شُرْطَةِ الْحُدُودِ يَتَفَقَّدُونَهَا فَتَفَطَّنَ أَحَدُهُمْ لِوُجُودِ أَحْمَدَ، وَأُلْقِيَ عَلَيْهِ الْقَبْضُ... وَرَأَى الْمَشْهَدَ الْمُؤْلِمَ كُلُّ نَاظِرٍ إِلَى الشُّرْطِيِّ وَهُوَ يَقْتَادُ الْمُهَاجِرَ بِقَيْدٍ فِي يَدَيْهِ.

عَن مُحَمَّد أَمِين الْبَقَاشي - بِتَصرُّف -

الْمَعَايِيرُ	الْأَنْشِـــــطَةُ	النِّقَاطُ الْمُسْنَدَةُ
معـ2ج	1 -أَخْتَارُ الْعُنْوَانَ مِمَّا يَلِي وَأَكْتُبُهُ فِي الْمَكَانِ الْمُنَاسِبِ. تَبَخُّرُ الْحُلْمُ - الْإِصْرَارُ عَلَى الْهِجْرَةِ - وَجَدَ نَفْسَهُ عَاطِلًا - عُنْوَانُ الْفِقْرَةِ الْأُولَى : ..... - عُنْوَانُ الْفِقْرَةِ الثَّانِيَةِ : ..... - عُنْوَانُ الْفِقْرَةِ الثَّالِثَةِ :	 0,5 0,5 0,5

www.najahni.tn

معـ2أ

2 - مَتَى فَكَّرَ أَحْمَدُ فِي الْهِجْرَةِ السِّرِّيَّةِ ؟ وَلِمَاذَا ؟ وَأَسْتَدِلُّ بِقَرِينَةٍ مِنَ النَّصِّ.

معـ2ب

الْإِجَابَةُ : 1

الْقَرِينَةُ : 1

3 - أَشْرَحُ الْكَلِمَاتِ الْمُسَطَّرَةَ حَسَبَ الْمَعْنَى الَّذِي أَفَادَتْهُ فِي النَّصِّ.

معـ2د

• بَاحَ لَهُ بِرَغْبَتِهِ، : ← 1

• يُرِيدُ أَنْ يُثْنِيَهُ عَنْ فِكْرَتِهِ، : ← 1

• يَرْسُمُ بِكَلِمَاتٍ صُوَرًا بَشِعَةً، : ← 1

معـ2أ

4 - فِي النَّصِّ مَوْقِفَانِ مُخْتَلِفَانِ لِأَبِي الطَّيِّبِ أَذْكُرُهُمَا، وَأَسْتَدِلُّ بِقَرِينَةٍ عَنْ كُلِّ مَوْقِفٍ.

معـ2ب

- الْمَوْقِفُ الْأَوَّلُ : 1

الْقَرِينَةُ : 1

معـ2أ

الْمَوْقِفُ الثَّانِي : 1

الْقَرِينَةُ : 1

معـ2ب

5 - أَقْتَرِحُ حَلَّيْنِ مُنَاسِبَيْنِ يَجْعَلَانِ أَحْمَدَ يُوَاصِلُ فِي الْعَمَلِ الْفِلَاحِيِّ وَلَا يُفَكِّرُ فِي الْهِجْرَةِ.

معـ4

1 .....

1 .....

1 .....

6 - أَكْتُبُ فِقْرَةً قَصِيرَةً مُسْتَعِينًا بِالْأَفْكَارِ التَّالِيَةِ :

الْحَيَاةُ الْبَسِيطَةُ فِي الْقَرْيَةِ - الْبَطَالَةُ تَضْرِبُ الشَّبَابَ - التَّفْكِيرُ فِي الْهِجْرَةِ

معـ3

0,5 .....

0,5 .....

0,5 .....

جَـدْوَلُ إِسْنَـادِ الْأَعْـدَادِ

الْمَعَايِيرُ / مُسْتَوَيَاتُ التَّمَلُّكِ	مَعَايِيرُ الْحَدِّ الْأَدْنَى					مِعْيَارُ التَّمَيُّزِ
	معـ2أ	معـ2ب	معـ2ج	معـ2د	معـ3	معـ4
اِنْعِدَامُ التَّمَلُّكِ	0	0	0	0	0	0
التَّمَلُّكُ دُونَ الْأَدْنَى	1	1	0,5	1	0,5	1
التَّمَلُّكُ الْأَدْنَى	2	2	1	2	1	2
التَّمَلُّكُ الْأَقْصَى	3	3	1,5	3	1,5	3

الْقِرَاءَةُ الْجَهْرِيَّةُ

- الْقِرَاءَةُ السَّلِيمَةُ مِنَ الْأَخْطَاءِ : مِنْ 0 إِلَى 2
- الْقِرَاءَةُ الْمُسْتَرْسِلَةُ : مِنْ 0 إِلَى 1,5
- الْقِرَاءَةُ الْمُنَغَّمَةُ : مِنْ 0 إِلَى 1,5

$\frac{.}{20}$

www.najahni.tn

الْـمَادَّة : قَوَاعِدُ اللُّغَةِ الْـمُسْتَوَى : السَّنَة السَّادِسَة	اِخْتِبَار نِهَايَة السُّدَاسِي الثَّانِي عَدَد : 2	الاسْم : ..... اللَّقَب : ..... الْقِسْم : .....

الْمَعَايِيرُ	الْأَنْشِـــــطَةُ	النِّقَاطُ الْمُسْنَدَةُ
	1 -أُعَيِّنُ وَظِيفَةَ الْكَلِمَاتِ الْمُسَطَّرَةِ فِي الْجُمَلِ التَّالِيَةِ :	
	- عَمِلَ أَحْمَدُ مَعَ وَالِدِهِ فِي فَلْحِ الْأَرْضِ. ⟵	1
معـ1	- بَنَى فِي مُخَيَّلَتِهِ مَشْهَدًا يَلِيقُ بِـمَقَامِهِ. ⟵	1
	- رَأَى الْمَشْهَدَ الْمُؤْلِمَ كُلُّ نَاظِرٍ إِلَى الشُّرْطِيِّ. ⟵	1
	2 - أ/ مَا هِيَ عَلَامَةُ إِعْرَابِ الْكَلِمَةِ الْمُسَطَّرَةِ فِي الْجُمْلَةِ؟ أُعَلِّلُ.	1
	أَبُو الطَّيِّبِ يَعْمَلُ فِي الْبَاخِرَةِ : .....لِأَنَّ	1
	ب/ أُضِيفُ النَّاسِخَ «إِنَّ» وَأُغَيِّرُ مَا يَجِبُ تَغْيِيرُهُ فِي الْجُمْلَةِ.	
	إِنَّ	1
	3 -أُصَرِّفُ الْفِعْلَ الْمُسَطَّرَ فِي الْجُمْلَةِ حَسَبَ الْمَطْلُوبِ مَعَ الشَّكْلِ التَّامِّ.	
	• أَلْقَى الشُّرْطِيُّ الْقَبْضَ عَلَى الْمُهَاجِرِ.	

الضَّمَائِرُ	الْمُضَارِعُ الْمَجْزُومُ بِـ«لَمْ»	الْأَمْرُ	
أَنْتَ	.....	.....	1 1
أَنْتُمَا	.....	.....	1 1
أَنْتُنَّ	.....	.....	1 1

معـ2أ

4 - أُكَمِّلُ تَعْمِيرَ الْجَدْوَلِ حَسَبَ الْمَطْلُوبِ مَعَ الشَّكْلِ التَّامِّ.

الْفِعْلُ	اِسْمُ الْمَفْعُولِ	الْمَصْدَرُ (نَكِرَةٌ-مَنْصُوبٌ)	اِسْمُ الْفَاعِلِ فِي الْجَمْعِ الْمُذَكَّرِ	
أَقَامَ	.....	.....	.....	1 1 1

معـ2ب

www.najahni.tn

املاء

التَّعْلِيمَةُ : أَكْتُبُ الْكَلِمَاتِ الْمُمْلَاةِ فِي مَكَانِهَا بِخَطٍّ وَاضِحٍ جَمِيلٍ.

النَّصُّ : حَدِيقَةُ قَرْيَتِي.

معـ2ج

فِي الْقَرْيَـةِ الَّتِـي أَسْـكُنُهَا حَدِيقَـةٌ جَمِيلَـةٌ زَيَّنَهَـا صَاحِبُهَـا بِجَمِيـعِ أَنْـوَاعِ الْفَاكِهَـةِ وَالْخُـضْرَةِ وَالْأَزْهَـارِ فَفِـي كُلِّ الْفُصُـولِ تَبْـدُو ..... الَّـذِي يَرَاهَـا لِأَوَّلِ مَـرَّةٍ كَأَنَّهَـا رَوْضَـةٌ مِـنْ رِيَـاضِ الْجَنَّـةِ، وَالرَّوْنَـقُ وَالْبَهَـاءُ اللَّـذَانِ ..... بِهِـمَا هَـذِهِ الْحَدِيقَـةِ نَـادِرًا لِلْوُجُـودِ : فَالْمِيَـاهُ ..... الْمُتَدَفِّقَـةُ تَـدُورُ حَـوْلَ الْأَشْـجَارِ أَشْـبَهُ ..... ثُـمَّ ..... فِي سَـيْرِهَا ..... تَارِكَـةً ..... بِـرَكًا صَغِـيرَةً تَبْـدُو إِذَا مَـا انْعَكَسَـتْ عَلَيْهَـا أَشِـعَّةُ الشَّـمْسِ كَالْمَرَايَـا ..... .

الْخَـطُّ . الْوُضُوحُ مِنْ 0 إِلَى 0,5 . الْجَمَالِيَّةُ مِنْ 0 إِلَى 0,5 . سَـلَامَةُ الْكِتَـابَةِ نِصْفُ نُقْطَةٍ لِكُلِّ كَلِمَةٍ

$\frac{.}{5}$

جَـدْوَلُ إِسْنَـادِ الْأَعْـدَادِ

الْمَعَايِيرُ / مُسْتَوَيَاتُ التَّمَلُّكِ	مَعَايِيرُ الْحَدِّ الْأَدْنَى				مِعْيَارُ التَّمَيُّزِ
	معـ1		معـ2أ		معـ2ب
اِنْعِدَامُ التَّمَلُّكِ	0		0		0
التَّمَلُّكُ دُونَ الْأَدْنَى	1	2	1	2	1
التَّمَلُّكُ الْأَدْنَى	3	4	3	4	2
التَّمَلُّكُ الْأَقْصَى	5	6	5	6	3

الْإِمْلَاءُ	معـ2ج		الرَّسْمُ السَّلِيمُ لِلْعَنَاصِرِ اللُّغَوِيَّةِ
	الْخَطُّ		0,5 x 8 = 4 ن
	الْوُضُوحُ	الْجَمَالِيَّةُ	
	مِنْ 0 إِلَى 0,5	مِنْ 0 إِلَى 0,5	$\frac{.}{5}$
	الْعَدَدُ: $\frac{.}{20}$		

www.najahni.tn

امْتِحَانَات جِسْر النَّجَاح

الْـمَادَّة : إِنْتَاجٌ كِتَابِيٌّ الْـمُسْتَوَى : السَّنَة السَّادِسَة	اِخْتِبَار نِهَايَة السُّدَاسِي الثَّانِي عَدَد : 2	الاسْم : ..... اللَّقَب : ..... الْقِسْم : .....

الْمَوْضُوعُ :

قَـرَّرَ أَحَـدُ أَفْـرَادِ أُسْرَتِكَـ الْهِجْـرَةَ إِلَى خَـارِجِ أَرْضِ الْوَطَـنِ... وَكُنْـتَ مِـنْ بَـيْنِ الْمُوَدِّعِـينَ فِي الْمَطَـارِ أَوْ الْمِينَـاءِ... وَأَحْسَسْـتَ بِأَلَـمِ الْفِـرَاقِ...

أَكْتُبُ نَصًّا سَرْدِيًّا يَتَخَلَّلُهُ مَقَاطِعُ وَصْفِيَّةٌ.

الْمَعَايِيرُ	الإِنْتَـــاجُ	النِّقَاطُ الْمُسْنَدَةُ
الْمُلاَءَمَةُ معـ1	.....	1
	.....	1
	.....	1
	.....	
سلامة بناء النّصّ معـ2	.....	
	.....	1
	.....	1
	.....	1
	.....	1
	.....	1
التّصَرُّف فِي نَـمط الكتابة معـ3	.....	1
	.....	
	.....	1
	.....	1
	.....	1
	.....	

www.najahni.tn

1	.....	حسن العرض
1	.....	معـ5
1	.....	
	.....	
	.....	
	.....	
	.....	
1	.....	ثراء اللّغة
1	.....	والطّرافة
1	.....	معـ4
1	.....	
1	.....	
	.....	
	.....	
	.....	
	.....	

جَـدْوَلُ إِسْنَـادِ الْأَعْـدَادِ

الْمَعَايِيرُ / مُسْتَوَيَاتُ التَّمَلُّكِ	مَعَايِيرُ الْحَدِّ الْأَدْنَى				مِعْيَارُ التَّمَيُّزِ	
	معـ 1	معـ 2		معـ3	معـ5	معـ4	
اِنْعِدَامُ التَّمَلُّكِ	0	0		0	0	0	
التَّمَلُّكُ دُونَ الْأَدْنَى	1	1	2	1	1	1	2
التَّمَلُّكُ الْأَدْنَى	2	3	4	2	2	3	4
التَّمَلُّكُ الْأَقْصَى	3	5	6	3	3	5	

www.najahni.tn

الْـمَادَّة : قِرَاءَةٌ الْـمُسْتَوَى : السَّنَة السَّادِسَة	اِخْتِبَار نِهَايَة السُّدَاسِي الثَّانِي عَدَد : 3	الاسْم : ..... اللَّقَب : ..... الْقِسْم : .....

النَّصُّ :

بَلَغَتْ مَطَارَ تُونِسَ قَرْطَاجَ، فَإِذَا الْحَرَكَةُ فِي أَرْجَائِهِ قَائِمَةٌ عَلَى قَدَمٍ وَسَاقٍ، يَسْتَقْبِلُ وُفُودَ الزَّائِرِينَ وَيُوَدِّعُ جُمُوعَ الْمُسَافِرِينَ.

أَتْمَمْتُ إِجْرَاءَاتِ السَّفَرِ، وَحِينَ أَزِفَتْ سَاعَةُ الرَّحِيلِ تَوَجَّهْتُ نَحْوَ الْمَدْرَجِ فَارْتَقَيْتُ سُلَّمَ الطَّائِرَةِ وَجَلَسْتُ فِي مَقْعَدِي مُنْتَظِرًا لَحْظَةَ الْإِقْلَاعِ. كَانَتْ تَجْلِسُ قِبَالَتِي امْرَأَةٌ شَابَّةٌ ذَاتُ مَلَامِحَ قَاسِيَةٍ وَوَجْهٍ نَحِيلٍ، تُغَطِّي جُزْءًا مِنْهُ خَصَائِلُ مِنْ شَعْرٍ فَاحِمٍ مُنْسَدِلٍ وَتَرْتَدِي مِعْطَفًا فَاخِرًا.

كَانَتْ بِرِفْقَتِهَا طِفْلَةٌ تُلِحُّ فِي طَلَبِ شَيْءٍ غَامِضٍ، فَهِمْتُ مِنْ خِلَالِ إِشَارَاتِهَا أَنَّهُ مَحْفُوظٌ فِي الْحَقِيبَةِ الْيَدَوِيَّةِ الْمُغْلَقَةِ، وَكَانَتْ الْأُمُّ تَصُدُّهَا غَيْرَ مُبَالِيَةٍ، وَبَصَرُهَا مَشْدُودٌ إِلَى هَاتِفِهَا الْجَوَّالِ تُدَاعِبُ شَاشَتَهُ بِأَنَامِلِهَا.

وَاشْتَدَّتْ حَاجَةُ الْبِنْتِ، فَرَفَعَتْ عَقِيرَتَهَا بِصُرَاخٍ حَادٍّ مُتَّصِلٍ، وَلَمْ يُزْعِجْنِي الصُّرَاخُ بِقَدْرِ مَا أَزْعَجَنِي بُرُودُ الْأُمِّ وَلَا مُبَالَاتُهَا.

وَفِي لَمْحِ الْبَصَرِ قَفَزَتْ الْأُمُّ مِنْ مَكَانِهَا وَقَدْ فَاضَ كَأْسُ صَبْرِهَا، فَأَمْسَكَتْ الطِّفْلَةَ مِنْ يَدِهَا وَمَشَتْ بِهَا خُطُوَاتٍ عَصَبِيَّةً سَرِيعَةً وَهِيَ شِبْهُ مُعَلَّقَةٍ فِي الْهَوَاءِ، وَعِنْدَمَا بَلَغَتْ طَرَفَ الْمَمَرِّ رَمَتْ بِهَا فِي رُكْنٍ قَصِيٍّ مُنْزَوٍ وَسَطَ ذُهُولِ الْمُسَافِرِينَ ثُمَّ عَادَتْ أَدْرَاجَهَا وَوَاصَلَتْ التَّحْدِيقَ فِي شَاشَتِهَا الصَّغِيرَةِ، وَيَبْدُو أَنَّ الطِّفْلَةَ قَدْ تَعَوَّدَتْ عَلَى هَذَا النَّوْعِ مِنَ الْعُقُوبَاتِ، فَقَدْ قَضَتْ مُدَّةً فِي سِجْنِهَا الْانْفِرَادِي ثُمَّ عَادَتْ وَتَسَلَّقَتْ رُكْبَةَ أُمِّهَا الَّتِي لَمْ تَحْفَلْ بِهَا. تَرَكْتُ الْكِتَابَ الَّذِي كَانَ بَيْنَ يَدَيَّ وَبَقِيتُ أَنْتَظِرُ أَنْ تَحِينَ مِنْهَا الْتِفَاتَةٌ لِفَتَاتِهَا وَأَنْ تَأْخُذَهَا بَيْنَ ذِرَاعَيْهَا وَتَسْأَلَهَا حَاجَتَهَا، وَلَكِنَّهَا لَمْ تَفْعَلْ. فَعِيلَ صَبْرِي وَخَاطَبْتُهَا قَائِلًا :

- اِرْحَمِي ابْنَتَكِ أَعِيرِيهَا اهْتِمَامَكِ وَلَا يَشْغَلْكِ الْهَاتِفُ الَّذِي بَيْنَ يَدَيْكِ عَلَى تَلْبِيَةِ رَغَبَاتِهَا.
- قَدِّرِي مَشَاعِرَهَا وَأَنْصِتِي إِلَى حَاجِيَاتِهَا.
- اِفْتَحِي لَهَا قَلْبَكِ الدَّافِقَ بِالْمَحَبَّةِ وَلَا تُوصِدِي فِي وَجْهِهَا أَبْوَابَ الرَّأْفَةِ وَالْحَنَانِ...

الْمُؤَلِّفون

www.najahni.tn

الْمَعَايِيرُ	الْأَنْشِطَةُ	النِّقَاطُ الْمُسْنَدَةُ
معـ2ج	1 - أ- أُسْنِدُ إِلَى النَّصِّ عُنْوَانًا مُنَاسِبًا.	
	.....	0,25
	ب- أَضَعُ عَلَامَةَ (x) فِي الْخَانَةِ الْمُنَاسِبَةِ :	
	- يَنْتَهِي النَّصُّ بِـمَقْطَعٍ : تَوْجِيهِيٍّ ◯ تَفْسِيرِيٍّ ◯	0,25
	ج- مَا هُوَ مَوْضُوعُ هَذَا الْمَقْطَعِ ؟	
	.....	0,25
معـ2أ	2 - مَا هِيَ الصِّفَةُ الْبَارِزَةُ الَّتِي قَرَأَهَا الرَّاوِي عَلَى مَلَامِحِ الْمُسَافِرَةِ الْجَالِسَةِ قِبَالَتَهُ ؟	
	.....	0,25
معـ2أ	3 - مَا الَّذِي كَانَ يَشْغَلُ الْمَرْأَةَ وَيُلْهِيهَا عَنِ ابْنَتِهَا ؟	
	.....	0,25
معـ2أ	4 - أ- كَيْفَ تَعَامَلَتْ الْأُمُّ مَعَ الطَّلَبِ الْمُلِحِّ لِابْنَتِهَا ؟	
	.....	0,25
	ب- اِسْتَخْرِجْ قَرِينَتَيْنِ تَدْعَمُ بِهِمَا إِجَابَتَكَ .	
معـ2ب	.....	0,5
	.....	0,5
معـ2د	5 - اِشْرَحْ الْعِبَارَاتِ الْمُسَطَّرَةَ حَسَبَ الْمَعْنَى الَّذِي أَفَادَتْهُ فِي النَّصِّ :	
	• رَمَتْ بِهَا فِي رُكْنٍ قَصِيٍّ = ... ←	0,25
	• وَاصَلَتْ التَّحْدِيقَ فِي شَاشَتِهَا = ... ←	0,25
	• لَمْ تَحْفَلْ بِهَا = ... ←	0,25
معـ2أ	6 - هَلْ الْبِنْتُ مُتَعَوِّدَةٌ عَلَى تَلَقِّي مِثْلَ هَذَا الْعِقَابِ مِنْ أُمِّهَا ؟	
	عَلِّلْ إِجَابَتَكَ بِقَرِينَةٍ مِنَ النَّصِّ.	
	- الْإِجَابَةُ :	0,25
	.....	
معـ2ب	- الْقَرِينَةُ :	0,5
	.....	

www.najahni.tn

	7 - أ - مَا الَّذِي جَعَلَ الرَّاوِي يَفْقِدُ صَوَابَهُ ؟	0,25
	.....	
	.....	
معـ2أ	ب - كَيْفَ تَصَرَّفَ لِيَضَعَ حَدًّا لِلْمُمَارَسَاتِ الْمُزْعِجَةِ الصَّادِرَةِ عَنِ الْأُمِّ :	
	.....	0,25
	.....	
	8 - شَغَلَ الْهَاتِفُ الْجَوَّالُ الْأُمَّ وَأَلْهَاهَا عَنْ ابْنَتِهَا. مَا رَأْيُكَ فِي هَذَا السُّلُوكِ ؟	
	.....	0,5
معـ4	.....	
	عَلِّلْ رَأْيَكَ مُسْتَدِلًّا بِمِثَالٍ مِنَ الْوَاقِعِ.	
	.....	
	.....	0,5
	.....	
	.....	0,5
	.....	
	.....	

جَـدْوَلُ إِسْنَـادِ الْأَعْـدَادِ

الْمَعَايِيرُ / مُسْتَوَيَاتُ التَّمَلُّكِ	مَعَايِيرُ الْحَدِّ الْأَدْنَى				مِعْيَارُ التَّمَيُّزِ
	معـ 2أ	معـ 2ب	معـ2ج	معـ2د	معـ4
اِنْعِدَامُ التَّمَلُّكِ	0	0	0	0	0
التَّمَلُّكُ دُونَ الْأَدْنَى	0,5 ⋮ 1 ⋮ 1,5	1,5	1	0,5	1
التَّمَلُّكُ الْأَدْنَى	2	3	2	1	2
التَّمَلُّكُ الْأَقْصَى	2,5 ⋮ 3	4,5	3	1,5	3

معـ1 : الْقِرَاءَةُ الْجَهْرِيَّةُ

الْقِرَاءَةُ السَّلِيمَةُ مِنَ الْأَخْطَاءِ: مِنْ 0 إِلَى 2 .....

الْقِرَاءَةُ الْمُسْتَرْسَلَةُ : مِنْ 0 إِلَى 1,5 .....

الْقِرَاءَةُ الْمُنَغَّمَةُ : مِنْ 0 إِلَى 1,5 .....

$\frac{.}{20} = \frac{.}{5} + \frac{.}{15}$

www.najahni.tn

الْـمَادَّة : قَوَاعِدُ اللُّغَةِ الْـمُسْتَوَى : السَّنَة السَّادِسَة	اِخْتِبَار نِهَايَة السُّدَاسِي الثَّانِي عَدَد : 3	الاسْم : ..... اللَّقَب : ..... الْقِسْم : .....

الْمَعَايِيرُ	الْأَنْشِطَةُ	النِّقَاطُ الْمُسْنَدَةُ
معـ2أ	**1 - أ- أَجْعَلُ كُلَّ اسْمٍ مُسَطَّرٍ فِي صِيغَةِ الْجَمْعِ.**	
	كَانَ الْمُسَافِرُ الْجَالِسُ قِبَالَتِي مُنْشَغِلًا بِأَمْرِ الْفَتَاةِ.	0,25
	كَانَ	0,25
	ب- أَجْعَلُ كُلَّ اسْمٍ مُسَطَّرٍ فِي صِيغَةِ الْمُثَنَّى.	0,25
	اِنْحَدَرَتْ عَلَى وَجْنَةِ الْفَتَاةِ دَمْعَةٌ حَزِينَةٌ.	0,25
	اِنْحَدَرَتْ عَلَى	0,25
	ج- أَجْعَلُ الْاسْمَ «أَخٌ» مُضَافًا إِلَى ضَمِيرِ الْغَائِبَةِ الْمُتَّصِلِ وَأُكَمِّلُ فَرَاغَ الْجُمْلَةِ :	
معـ1أ	- لَامَتْ الْفَتَاةُ ..... الْمُنْشَغِلَ عَنْ دِرَاسَتِهِ.	0,25
	د- أُسَطِّرُ تَحْتَ الْمُرَكَّبِ الْمَوْصُولِيِّ وَأُعَوِّضُهُ بِاسْمِ فَاعِلٍ أَوْ اسْمِ مَفْعُولٍ :	
	أَزْعَجَنِي بُرُودُ الْأُمِّ الَّذِي أَثَارَ مَشَاعِرِي.	0,25
	.....	0,25
	2 - أُحَدِّدُ نَوْعَ كُلِّ مُرَكَّبٍ مُسَطَّرٍ وَوَظِيفَتَهُ :	

أَقْرَأُ الْجُمَلَ	نَوْعُ الْمُرَكَّبِ الْمُسَطَّرِ	الْوَظِيفَةُ	النِّقَاطُ
كَانَتْ أُمُّهَا قَاسِيَةَ الْقَلْبِ.	.....	.....	0,25 / 0,25 / 0,25
نَالَتْ الْفَتَاةُ مَا تُرِيدُ.	.....	.....	0,25
كَانَ حَاتِمٌ أَكْثَرَ النَّاسِ جُودًا.	.....	.....	0,25 / 0,25

معـ1ب

	3 - أُصَرِّفُ أَفْعَالَ الْجُمَلِ التَّالِيَةِ وِفْقَ الطَّلَبِ مَعَ الشَّكْلِ التَّامِّ :	
	أ- مَشَتْ نَحْوَ الْمَمَرِّ.	
معـ2ب	• فِي الْمَاضِي الْمُسْنَدِ إِلَى الْغَائِبَيْنِ :	0,25
	• نَفْيُ الْفِعْلِ بِـ«لَمْ» مَعَ الْمُتَكَلِّمِ الْمُفْرَدِ :	0,25

www.najahni.tn

ب- رَمَتْ بِهَا فِي رُكْنٍ مُنْزَوٍ وَسَعَتْ إِلَى مَقْعَدِهَا مُطْمَئِنَّةً.

معـ2ب

• نَفْيُ الْفِعْلِ بِـ «مَا» مَعَ الْغَائِبَاتِ :

0,25 ..... بِهَا فِي رُكْنٍ مُنْزَوٍ وَ ..... إِلَى مَقَاعِدِهِنَّ مُطْمَئِنَّاتٍ .

0,25

• نَفْيُ الْفِعْلِ فِي الْمُسْتَقْبَلِ مَعَ الْمُخَاطَبَيْنِ :

0,25 ..... بِهَا فِي رُكْنٍ مُنْزَوٍ وَ ..... إِلَى مَقْعَدَيْكُمَا مُطْمَئِنَّيْنِ .

0,25

4 - أُتِمُّ تَعْمِيرَ الْجَدْوَلِ التَّالِي حَسَبَ مَا هُوَ مَطْلُوبٌ مَعَ الشَّكْلِ التَّامِّ.

معـ2ج

الْفِعْلُ الْمَاضِي مُسْنَدٌ إِلَى الْغَائِبِ	اِسْمُ الْفَاعِلِ مَرْفُوعٌ	اِسْمُ الْمَفْعُولِ مَرْفُوعٌ	الْمَصْدَرُ مَرْفُوعٌ
حَدَّقَ	.....	.....	.....

0,25 0,25 0,25

إِمْلَاءٌ :

نَصُّ الْإِمْلَاءِ : أَكْتُبُ الْعِبَارَاتِ الْمُمْلَاةَ عَلَيَّ فِي أَمَاكِنِهَا مِنَ الْفِقْرَةِ.

كَثُرَ التَّذَمُّرُ وَاشْتَكَى ..... الْأَحْيَاءِ الْقَرِيبَةِ مِنَ السَّبْخَةِ مِنْ ..... الْبَعُوضِ وَالْحَشَرَاتِ السَّامَّةِ، ..... تَبَادَرَتْ إِلَى ذِهْنِي ..... مُعَلِّمِنَا حِينَ خَاطَبَ صَدِيقَنَا ..... قَائِلًا :« حَسَبَ رَأْيِكَ مَنْ أَعْدَى أَعْدَاءِ الْإِنْسَانِ ؟» فَقَالَ : «الْفَأْرُ». وَقَالَ آخَرُ :« ..... يَا سَيِّدِي». عِنْدَهَا تَدَخَّلَ مُعَلِّمُنَا وَقَالَ :« لَا يَا أَطْفَالِي بَلْ هِيَ مَخْلُوقَاتٌ ..... الْحَجْمِ مُحْتَقَرَةٌ جِدًّا وَلَكِنَّهَا ..... وَتَحْمِلُ أَمْرَاضًا وَبَائِيَّةً خَطِيرَةً لِلْإِنْسَانِ.

الْخَطُّ • الْوُضُوحُ مِنْ 0 إِلَى 0,5 • الْجَمَالِيَّةُ مِنْ 0 إِلَى 0,5 • سَلَامَةُ الْكِتَابَةِ نِصْفُ نُقْطَةٍ لِكُلِّ كَلِمَةٍ

جَدْوَلُ إِسْنَادِ الْأَعْدَادِ

الْمَعَايِيرُ / مُسْتَوَيَاتُ التَّمَلُّكِ	مَعَايِيرُ الْحَدِّ الْأَدْنَى									
	معـ1أ	معـ1ب		معـ2أ		معـ2ب		معـ2ج
اِنْعِدَامُ التَّمَلُّكِ	0	0		0		0		0
التَّمَلُّكُ دُونَ الْأَدْنَى	0,25	0,25	0,5	0,25	0,5	0,25	0,5	0,25
التَّمَلُّكُ الْأَدْنَى	0,5	0,75	1	0,75	1	0,75	1	0,5
التَّمَلُّكُ الْأَقْصَى	0,75	1,25	1,5	1,25	1,5	1,25	1,5	0,75

قَوَاعِدُ اللُّغَةِ	الْإِمْلَاءُ
./15	./5
./20	

www.najahni.tn

امْتِحَانَات جِسْر النَّجَاح

الْـمَادَّة : إِنْتَاجٌ كِتَابِيٌّ الْـمُسْتَوَى : السَّنَة السَّادِسَة	اِخْتِبَار نِهَايَة السُّدَاسِي الثَّانِي عَدَد : 3	الاسْم : ..... اللَّقَب : ..... الْقِسْم : .....

الْمَوْضُوعُ :

أُضْطُرَّ وَالِدَاكَ لِلتَّغَيُّبِ عَنِ الْمَنْزِلِ لِأَمْرٍ طَارِئٍ وَأَوْكَلَا إِلَيْكَ مَهَامَّ تَصْرِيفِ شُؤُونِ الْبَيْتِ، وَفِي الْأَثْنَاءِ طَرَأَ حَدَثٌ أَوْقَعَكَ فِي مَأْزِقٍ وَاضْطُرِرْتَ إِلَى مُهَاتَفَةِ أُمِّكَ الَّتِي زَوَّدَتْكَ بِمَا يَلْزَمُ مِنْ تَوْجِيهَاتٍ.

التَّعْلِيمَةُ : أَنْتِجْ نَصًّا سَرْدِيًّا تَرْوِي فِيهِ أَطْوَارَ الْحَادِثَةِ وَضَمِّنْهُ الْوَصْفَ وَالتَّوْجِيهَ.

الْمَعَايِيرُ	الإِنْتَاجُ	النِّقَاطُ الْمُسْنَدَةُ
معـ1 توافق الـمنتوج مع السّند	.....	0,25
	.....	0,25
	.....	0,25
	.....	0,25
معـ2 اكتمال البنية السردية	.....	0,25
	.....	0,25
ترتيب الأحداث	.....	من 0,5 إلى 2
استعمال الأبنية اللّغويّة	.....	من 0,5 إلى 2
احترام قواعد الرّسم	.....	من 0,5 إلى 2
معـ3 الاغناء بالوصف	.....	من 0,5 إلى 2
الحوار	.....	من 0,5 إلى 2
استعمال التّوصية	.....	من 0,5 إلى 2

www.najahni.tn

معـ5 وضوح الكتابة سلامة التّنقيط تـمايز الفقرات		0,5 0,5 0,5
معـ4 استعمال معجم فصيح استعمال تراكيب متنوّعة ظهور فكرة متميّزة أو تصرّف طريف		من 0,5 إلى 1 من 0,5 إلى 2 من 0,5 إلى 2

جَـدْوَلُ إِسْنَـادِ الْأَعْـدَادِ

الْمَعَايِيرُ / مُسْتَوَيَاتُ التَّمَلُّكِ	مَعَايِيرُ الْحَدِّ الْأَدْنَى												مِعْيَارُ التَّمَيُّزِ	
	معـ 1			معـ 2				معـ3				معـ5	معـ4	
اِنْعِدَامُ التَّمَلُّكِ	0			0				0				0	0	
التَّمَلُّكُ دُونَ الْأَدْنَى	0,5	0,5	0,75	0,5	1	1,5	2	0,5	1	1,5	2	0,5	0,5	1
التَّمَلُّكُ الْأَدْنَى	1			2,5	3	3,5	4	2,5	3	3,5	4	1	2	3
التَّمَلُّكُ الْأَقْصَى	1,25		1,5	4,5	5	5,5	6	4,5	5	5,5	6	1,5	4	5

www.najahni.tn

امْتِحَانَات جِسْر النَّجَاح

الْـمَادَّة : قِرَاءَةٌ الْـمُسْتَوَى : السَّنَة السَّادِسَة	اِخْتِبَار نِهَايَة السُّدَاسِي الثَّانِي عَدَد : 4	الاسْم : ..... اللَّقَب : ..... الْقِسْم : .....

النَّصُّ :

مُنْذُ عَشَرَةِ أَيَّامٍ وَأَنَا جَادٌّ فِي الْبَحْثِ عَنْ عَمَلٍ فِي هَذِهِ الْمَدِينَةِ الصَّاخِبَةِ، وَأُفَتِّشُ عَنْ غُرْفَةٍ صَغِيرَةٍ أَسْكُنُهَا تَفْتِيشًا مُتَوَاصِلًا، وَلَكِنْ دُونَ جَدْوَى.

الْمَدِينَةُ !!... قَالُوا إِنَّهَا مَوْطِنُ الْعَجَائِبِ... الْعَمَلُ فِيهَا مُتَوَفِّرٌ، وَالْجُيُوبُ سُرْعَانَ مَا تَمْتَلِئُ مَالًا... الْكُلُّ فِيهَا مُرْتَاحُونَ، وَكُلُّ مَا تَتَمَنَّاهُ تَجِدُهُ، وَتَحْصُلُ عَلَيْهِ بِسُهُولَةٍ.

وَقَفْتُ أَمَامَ مَخْبَزٍ وَقَدْ أَخَذَ مِنِّي الْعَطَشُ وَالْإِعْيَاءُ كُلَّ مَأْخَذٍ، طَرَقْتُ الْبَابَ اسْتِئْذَانًا، ثُمَّ وَلَجْتُهُ وَتَلَفَّتُّ حَوْلِي أَبْحَثُ عَنْ صَاحِبِهِ وَأَنَا أُمَنِّي نَفْسِي بِأَنْ لَا أُلَاقِيَ نَفْسَ الْجَوَابِ الَّذِي تَكَرَّرَ عَلَى مَسْمَعِي طِيلَةَ هَذَا الْيَوْمِ... جَاءَنِي صَوْتٌ أَجَشُّ كَانَ صَوْتَ رَجُلٍ يَقْبَعُ عَلَى كُرْسِيٍّ فِي رُكْنٍ مِنَ الْمَخْبَزِ.

- مَاذَا تُرِيدُ ؟

- عَفْوًا، إِذَا سَمَحْتَ أُرِيدُ مُقَابَلَةَ صَاحِبِ الْمَحَلِّ.

- وَلِمَاذَا تُرِيدُهُ ؟

- أَوَدُّ الْعَمَلَ عِنْدَهُ يَا سَيِّدِي.

تَأَمَّلَنِي مِنْ قِمَّةِ رَأْسِي إِلَى أَسْفَلِ قَدَمَيَّ، وَحَرَّكَ حَاجِبَيْهِ وَكَأَنَّ هَيْأَتِي لَمْ تُعْجِبْهُ، ثُمَّ قَالَ :

- اِبْحَثْ عَنِ الْعَمَلِ فِي غَيْرِ هَذَا الْمَكَانِ، فَنَحْنُ لَسْنَا فِي حَاجَةٍ إِلَى عُمَّالٍ.

إِنَّنِي عَامِلُ فُرْنٍ مُمْتَازٍ. كُنْتُ فِي قَرْيَتِي مُحْتَرَمًا... نَعَمْ أَحْصُلُ عَلَى قَلِيلٍ مِنَ الْمَالِ، وَلَكِنَّهُ يَكْفِينِي حَاجَتِي... لَا أَعْرِفُ مَا حَلَّ بِي ؟ إِنَّهَا حُمَّى الْمَدِينَةِ... فَهَذَا الْأُسْبُوعُ الثَّانِي يَدْخُلُ عَلَى وُجُودِي هُنَا دُونَ أَنْ أَتَوَفَّقَ لِعَمَلٍ، وَالْمَصْرُوفُ تَبَخَّرَ شَيْئًا فَشَيْئًا، وَلَمْ يَبْقَ مِنْهُ إِلَّا الْقَلِيلُ...

خَرَجْتُ مِنَ الْمَخْبَزِ، وَفِي نَفْسِي حَسْرَةٌ. وَقَرَّرْتُ شَدَّ الرِّحَالِ عَائِدًا إِلَى قَرْيَتِي. سَأَبْقَى هُنَاكَ قَانِعًا بِقِسْمَتِي فِي الْعَيْشِ. فَصَاحِبُ الْفُنْدُقِ وَحْدَهُ قَبَضَ حَتَّى الْآنَ مَا يَكْفِينِي وَعَائِلَتِي شَهْرًا كَامِلًا فِي الْقَرْيَةِ، هَيَّا يَا عَبْدَ الرَّحْمَانِ، أَيْنَ هِمَّتُكَ ؟ أَيْنَ رَجَاحَةُ عَقْلِكَ ؟ سَاعِدْنِي يَا رَبِّي !

عَلِي جَدِيد (مَجلَّة الْفِكر) بِتصرُّف

www.najahni.tn

الْمَعَايِيرُ	الْأَنْشِطَةُ	النِّقَاطُ الْمُسْنَدَةُ

1 - أُوَزِّعُ الْأَحْدَاثَ التَّالِيَةَ عَلَى أَقْسَامِ النَّصِّ الثَّلَاثَةِ فِي الْجَدْوَلِ الْآتِي :

- تَأَثُّرُ الْكَاتِبِ بِأَحَادِيثِ النَّاسِ حَوْلَ الْمَدِينَةِ.
- عَزْمُ الْكَاتِبِ عَلَى الرُّجُوعِ إِلَى الْقَرْيَةِ.
- بَحْثُ الرَّاوِي عَنْ عَمَلٍ وَمَكَانٍ لِلسُّكْنَى، وَعَدَمِ تَوَفُّقِهِ فِي ذَلِكَ.

معـ2ج

وَضْعُ الْبِدَايَةِ	سِيَاقُ التَّحَوُّلِ	وَضْعُ النِّهَايَةِ	
.....	.....	.....	0,5
			0,5
			0,5

2 - غَادَرَ عَبْدُ الرَّحْمَانِ الْقَرْيَةَ، وَالْتَحَقَ بِالْمَدِينَةِ. أَسْتَخْرِجُ مِنَ النَّصِّ ثَلَاثَةَ أَسْبَابٍ لِذَلِكَ.

معـ2أ

السَّبَبُ الْأَوَّلُ : 1

السَّبَبُ الثَّانِي : 1

السَّبَبُ الثَّالِثُ : 1

3 - تَأَثَّرَ الْكَاتِبُ بِأَحَادِيثِ النَّاسِ حَوْلَ الْمَدِينَةِ. وَلَكِنَّهُ لَمْ يَجِدْ مَا قَالُوهُ صَحِيحًا. أَسْتَخْرِجُ ثَلَاثَ قَرَائِنَ تُؤَيِّدُ ذَلِكَ :

معـ2ب

الْقَرِينَةُ الْأُولَى : 1

الْقَرِينَةُ الثَّانِيَةُ : 1

الْقَرِينَةُ الثَّالِثَةُ : 1

.....

4 - أَشْرَحُ الْعِبَارَاتِ التَّالِيَةَ حَسَبَ سِيَاقِ وُرُودِهَا فِي النَّصِّ.

معـ2د

- أَبْحَثُ عَنْ عَمَلٍ فِي هَذِهِ الْمَدِينَةِ الصَّاخِبَةِ : ⟵ 0,5
- ثُمَّ وَلَجْتُهُ وَتَلَفَّتُّ حَوْلِي أَبْحَثُ عَنْ صَاحِبِهِ : ⟵ 0,5
- سَأَبْقَى هُنَاكَ قَانِعًا بِقِسْمَتِي فِي الْعَيْشِ : ⟵ 0,5

5 -لِمَاذَا لَمْ يُشَغِّلْ صَاحِبُ الْمَخْبَزِ عَبْدَ الرَّحْمَانِ ؟

معـ2أ

الْإِجَابَةُ : 1

.....

www.najahni.tn

	6 - لِمَاذَا قَرَّرَ عَبْدُ الرَّحْمَانِ الْعَوْدَةَ إِلَى الْقَرْيَةِ ؟ أَذْكُرُ سَبَبَيْنِ.	
معـ2أ	الْإِجَابَةُ :	1
	.....	1
	7 - ضَعْ الْعَلَامَةَ (x) أَمَامَ مَا تَرَاهُ مُنَاسِبًا مِنَ الْقَضَايَا الَّتِي يُعَالِجُهَا النَّصُّ :	
معـ4	النُّزُوحُ ◯ الْكَذِبُ ◯ الْبِطَالَةُ ◯	1
	8 - قَرَّرَ عَبْدُ الرَّحْمَانِ الْعَوْدَةَ إِلَى الْقَرْيَةِ. مَا رَأْيُكَ فِي ذَلِكَ ؟ عَلِّلْ إِجَابَتَكَ.	
	الرَّأْيُ :.....	
معـ4	التَّعْلِيلُ :.....	1
	.....	1
	.....	
	.....	

جَـدْوَلُ إِسْنَـادِ الْأَعْـدَادِ

الْمَعَايِيرُ / مُسْتَوَيَاتُ التَّمَلُّكِ	مَعَايِيرُ الْحَدِّ الْأَدْنَى					مِعْيَارُ التَّمَيُّزِ
	معـ2أ			معـ 2ب	معـ2ج	معـ2د	معـ4
اِنْعِدَامُ التَّمَلُّكِ	0			0	0	0	0
التَّمَلُّكُ دُونَ الْأَدْنَى	1	2	3	1	0,5	0,5	1
التَّمَلُّكُ الْأَدْنَى	4			2	1	1	2
التَّمَلُّكُ الْأَقْصَى	5	6		3	1,5	1,5	3

الْقِرَاءَةُ الْجَهْرِيَّةُ

- الْقِرَاءَةُ السَّلِيمَةُ مِنَ الْأَخْطَاءِ : مِنْ 0 إِلَى 2
- الْقِرَاءَةُ الْمُسْتَرْسِلَةُ : مِنْ 0 إِلَى 1,5
- الْقِرَاءَةُ الْمُنَغَّمَةُ : مِنْ 0 إِلَى 1,5

$$\frac{\cdot}{20} = \frac{\cdot}{5} + \frac{\cdot}{15}$$

www.najahni.tn

امْتِحَانَات جِسْر النَّجَاح

الْـمَادَّة : قَوَاعِدُ اللُّغَةِ الْـمُسْتَوَى : السَّنَة السَّادِسَة	اِخْتِبَار نِهَايَة السُّدَاسِي الثَّانِي عَدَد : 4	الاسْم : ..... اللَّقَب : ..... الْقِسْم : .....

الْمَعَايِيرُ	الأَنْشِـــــطَةُ	النِّقَاطُ الْمُسْنَدَةُ
	1 -أَسْتَخْرِجُ مِنَ النَّصِّ ثَـلَاثَ جُمَلٍ حَسَبَ الْمَطْلُوبِ وَأُسَطِّرُهُ.	
	- جُمْلَةٌ تَتَضَمَّنُ اسْمَ فَاعِلٍ مِنَ الْمُضَاعَفِ :	
	.....	1
معـ1أ	- جُمْلَةٌ تَتَضَمَّنُ مَفْعُولًا مُطْلَقًا :	
	.....	1
	- جُمْلَةٌ اسْمِيَّةٌ تَقَدَّمَ فِيهَا الْخَبَرُ عَلَى الْمُبْتَدَإِ :	
	.....	1
	2 - أُبَيِّنُ وَظِيفَةَ الْكَلِمَةِ الْمُسَطَّرَةِ وَعَلَامَةَ إِعْرَابِهَا، ثُمَّ أُكَمِّلُ بِـمَا يُنَاسِبُ.	
معـ1ج	- الْكُلُّ فِيهَا مُرْتَاحُونَ ⟵ الْوَظِيفَةُ ..... عَلَامَةُ الْإِعْرَابِ	0,5 0,5
معـ1ب	- كُلُّ الْفَتَيَاتِ فِيهَا	0,5
	- الطِّفْلَانِ فِيهَا	0,5
	3 -أُغْنِي كُلَّ جُمْلَةٍ بِـمَفْعُولٍ مُطْلَقٍ حَسَبَ الْمَطْلُوبِ.	
	- **يُفِيدُ التَّأْكِيدَ :** طَرَقْتُ الْبَابَ	1
معـ2أ	- **يُبَيِّنُ النَّوْعَ :** طَرَقْتُ الْبَابَ	1
	- **يُبَيِّنُ الْعَدَدَ :** طَرَقْتُ الْبَابَ	1
	4 - أُبَيِّنُ وَظِيفَةَ الْكَلِمَاتِ الْمُسَطَّرَةِ.	
معـ1ج	- أَخَذَ مِنِّي الْعَطَشُ وَالْإِعْيَاءُ كُلَّ مَأْخَذٍ. ⟵	0,5
	- نَعَمْ أَحْصُلُ عَلَى قَلِيلٍ مِنَ الْمَالِ. ⟵	0,5

www.najahni.tn

5 - أُكَمِّلُ تَصْرِيفَ الْفِعْلَيْنِ حَسَبَ السِّيَاقِ مَعَ الشَّكْلِ.

معـ2ب

- وَأَنَا أُمَنِّي نَفْسِي بِأَنْ لَا أُلَاقِيَ نَفْسَ الْجَوَابِ.

- وَأَلْتَ ..... نَفْسَكَ بِأَنْ لَا ..... نَفْسَ الْجَوَابِ. 0,75 0,75

- وَأَلْتِ ..... نَفْسَكِ بِأَنْ لَا ..... نَفْسَ الْجَوَابِ. 0,75 0,75

- وَأَلْتُنَّ ..... أَنْفُسَكُنَّ بِأَنْ لَا ..... نَفْسَ الْجَوَابِ. 0,75 0,75

6 - أُكَمِّلُ تَعْمِيرَ الْجَدْوَلِ بِمَا يُنَاسِبُ :

معـ2د

الْفِعْلُ فِي صِيغَةِ الْمَاضِي	الْمَصْدَرُ نَكِرَةٌ مَرْفُوعٌ	
فَتَّشَ	.....	0,5
.....	مُقَابَلَةٌ	0,5
تَبَخَّرَ	.....	0,5

إمـلاء

كَانَ يُـمْضِي الْيَـوْمَ كُلَّـهُ مُتَنَقِّـلًا فِي الْحَقْـلِ، يَتَفَقَّـدُ ..... تَـارَةً وَيُرَاقِـبُ الْفَلَّاحِينَ وَيَحُثُّهُـمْ عَـلَى مَزِيـدِ الْعَمَـلِ وَعَـدَمِ ..... طَـوْرًا، وَيَجْمَـعُ الْأَدَوَاتِ الْمُلْقَـاةِ هُنَـا وَهُنَاكَ وَيُـمْسِكُ بِـ..... يَـضْرِبُ بِهَـا الْأَرْضَ فِي قُـوَّةٍ وَعَـزْمٍ، ثُـمَّ يَرْفَـعُ ..... إِلَى السَّـمَاءِ وَ..... فِي ..... عَـنْ مَوْعِـدِ مُـرُورِ السُّـحُبِ ..... بِالْأَمْطَـارِ بِأَرْضِـهِ.

الْخَـطُّ . الْوُضُوحُ مِنْ 0 إِلَى 0,5
. الْجَمَالِيَّةُ مِنْ 0 إِلَى 0,5
. سَـلَامَةُ الْكِتَـابَةِ نِصْفُ نُقْطَةٍ لِكُلِّ كَلِمَةٍ

جَـدْوَلُ إِسْنَـادِ الْأَعْـدَادِ

الْمَعَايِيرُ / مُسْتَوَيَاتُ التَّمَلُّكِ	مَعَايِيرُ الْحَدِّ الْأَدْنَى					
	معـ1أ	معـ1ب	معـ1ج	معـ2أ	معـ2ب	معـ2د
اِنْعِدَامُ التَّمَلُّكِ	0	0	0	0	0	0
التَّمَلُّكُ دُونَ الْأَدْنَى	1	0,5	0,5	1	0,75 ⋮ 1,5 ⋮ 2,25	0,5
التَّمَلُّكُ الْأَدْنَى	2	1	1	2	3	1
التَّمَلُّكُ الْأَقْصَى	3	1,5	1,5	3	3,75 ⋮ 4,5	1,5

قَوَاعِدُ اللُّغَةِ	الْإِمْـلَاءُ
. / 15	. / 5
. / 20	

www.najahni.tn

امْتِحَانَات جِسْر النَّجَاح

الْـمَادَّة : إِنْتَاجٌ كِتَابِيٌّ الْـمُسْتَوَى : السَّنَة السَّادِسَة	اِخْتِبَار نِهَايَة السُّدَاسِي الثَّانِي عَدَد : 4	الاسْم : ..... اللَّقَب : ..... الْقِسْم : .....

الْمَوْضُوعُ :

أَخَذْتَ مِنْ عِنْدِ صَدِيقِكَ كُرَّاسَهُ لِتَنْسَخَ مِنْهُ بَعْضَ الدُّرُوسِ، وَوَعَدْتَهُ بِأَنْ تُحْضِرَهُ فِي الْغَدِ، وَلَكِنَّكَ لَمْ تَفِ بِوَعْدِكَ فَشَكَاكَ لِلْمُعَلِّمِ.

أَنْتِجْ نَصًّا سَرْدِيًّا تُبَيِّنُ فِيهِ مَا حَصَلَ، وَاصِفًا شُعُورَكَ ذَاكِرًا مَا دَارَ بَيْنَكَ وَبَيْنَ الْمُعَلِّمِ وَمَا آلَ إِلَيْهِ الْأَمْرُ.

الْمَعَايِيرُ	الإِنْتَاجُ	النِّقَاطُ الْمُسْنَدَةُ
معـ1 توافق المنتوج مع السّند	.....	0,75
	.....	0,75
	.....	0,75
	.....	0,75
معـ2 اكتمال البنية السردية	.....	0,75
	.....	0,75
ترتيب الأحداث	.....	1
استعمال الأبنية اللّغويّة	.....	1
احترام قواعد الرّسم	.....	1
معـ3 الاغناء بالوصف	.....	من 0 إلى 4,5
الحوار	.....	
استعمال التّوصية	.....	

www.najahni.tn

		معـ5
		وضوح الكتابة
1		☐
		سلامة التّنقيط
1		☐
		تـمايز الفقرات
1		☐
		معـ4
1,5		استعمال معجم فصيح
		☐
		استعمال تراكيب متنوّعة
1,5		☐
		ظهور فكرة متميّزة أو تصرّف طريف
2		☐

جَـــدْوَلُ إِسْنَـــادِ الْأَعْـــدَادِ

الْمَعَايِيرُ / مُسْتَوَيَاتُ التَّمَلُّكِ	مَعَايِيرُ الْحَدِّ الْأَدْنَى				مِعْيَارُ التَّمَيُّزِ
	معـ 1	معـ 2	معـ3	معـ4	معـ5
اِنْعِدَامُ التَّمَلُّكِ	0	0	من 0 إلى 4,5	0	من 0 إلى 5
التَّمَلُّكُ دُونَ الْأَدْنَى	0,75 ⋮ 1,5 ⋮ 2,25	1		1	
التَّمَلُّكُ الْأَدْنَى	3	2		2	
التَّمَلُّكُ الْأَقْصَى	3,75 ⋮ 4,5	3		3	

www.najahni.tn

امْتِحَانَات جِسْر النَّجَاح

الْـمَادَّة : قِرَاءَةٌ الْـمُسْتَوَى : السَّنَة السَّادِسَة	اِخْتِبَار نِهَايَة السُّدَاسِي الثَّانِي عَدَد : 5	الاسْم : ..... اللَّقَب : ..... الْقِسْم : .....

النَّصُّ :

اِقْتَرَبَتْ هَيْفَاءُ مِنْ أَبِيهَا الَّذِي كَانَ نَائِمًا عَلَى سَرِيرِهِ، وَوَضَعَتْ يَدَهَا الصَّغِيرَةَ عَلَى خَدِّهِ وَهَمَسَتْ :« بَابَا... بَابَا.... أَنَا ابْنَتُكَ الَّتِي تُحِبُّكَ . أَنَا هَيْفَاءُ.»

تَقَلَّبَ الْأَبُ وَتَمَطَّى قَلِيلًا وَفَتَحَ عَيْنَيْهِ، فَقَالَتْ هَيْفَاءُ :« صَبَاحُ الْخَيْرِ يَا أَبِي.»

- صَبَاحُ الْخَيْرِ، لِمَاذَا اسْتَيْقَظْتِ الْيَوْمَ بَاكِرًا يَا هَيْفَاءُ ؟

أَجَابَتْ هَيْفَاءُ وَقَدْ اقْتَرَبَتْ مِنْ أَبِيهَا :« حِينَ كُنْتَ تَتَحَاوَرُ مَعَ مَامَا، سَمِعْتُ صَوْتَكَ يَرْتَفِعُ عَلَى غَيْرِ عَادَتِهِ.»

- أَلَمْ تَكُونِي نَائِمَةً يَا عَزِيزَتِي ؟ إِنَّهُ عِتَابٌ خَفِيفٌ لَا أَكْثَرَ وَلَا أَقَلَّ.

- لَوْ كَانَ ذَلِكَ عِتَابًا لَمَا بَكَتْ أُمِّي... لَا بُدَّ أَنَّكَ قَسَوْتَ عَلَيْهَا.

شَعَرَ الْأَبُ بِالْخَجَلِ، وَأَحَسَّ أَنَّهُ بِالْفِعْلِ كَانَ قَاسِيًا مَعَ زَوْجَتِهِ لَيْلَةَ الْأَمْسِ فَقَالَ :« الْحَقُّ مَعَكِ يَا هَيْفَاءُ... كُنْتُ مُرْهَقًا، مُتَوَتِّرَ الْأَعْصَابِ، وَلَمْ أَعْرِفْ كَيْفَ ارْتَفَعَ صَوْتِي...»

قَالَتْ هَيْفَاءُ فِي لُطْفٍ :« وَمَا ذَنْبُ مَامَا... ؟ فَهِيَ تَتْعَبُ كُلَّ يَوْمٍ مِثْلَكَ إِنَّهَا تَطْبُخُ وَتُنَظِّفُ وَتَعْمَلُ كَذَلِكَ خَارِجَ الْبَيْتِ... فَقَدْ اعْتَادَتْ أَنْ تَبْتَلِعَ مِنْ أَجْلِ سَعَادَتِنَا أَلْوَانًا مِنَ التَّعَبِ فِي صَمْتٍ، وَرَغْمَ ذَلِكَ فَإِنَّ صَوْتَهَا لَمْ يَرْتَفِعْ يَوْمًا... هَيَّا ! انْهَضْ وَاذْهَبْ إِلَيْهَا وَاعْتَذِرْ لَهَا.»

عِنْدَهَا قَامَ الْأَبُ مُبْتَسِمًا، وَفِي هُدُوءٍ اتَّجَهَ إِلَى الْغُرْفَةِ الْمُجَاوِرَةِ. وَقَبْلَ أَنْ تَخْرُجَ هَيْفَاءُ إِلَى الْمَدْرَسَةِ نَظَرَتْ إِلَى وَالِدَيْهَا وَبِصَوْتٍ مَمْزُوجٍ بِالْحَنَانِ قَالَتْ :« بَابَا كُنْ هَادِئًا فِي الْعَمَلِ حَتَّى لَا تَعُودَ إِلَى الْمَنْزِلِ فِي الْمَسَاءِ وَأَنْتَ مُتَوَتِّرُ الْأَعْصَابِ، وَأَنْتِ يَا مَامَا! اِسْتَقْبِلِيهِ وَأَنْتِ مُبْتَسِمَةٌ... فَابْتِسَامَتُكِ تَمْسَحُ تَعَبَ النَّهَارِ.»

عَن يَاسِين رِفَاعِيَّة - بِتَصرُّف

الْمَعَايِيرُ	الْأَنْشِطَةُ	النِّقَاطُ الْمُسْنَدَةُ
معـ2د	1 - أُسْنِدُ عُنْوَانًا مُنَاسِبًا لِلنَّصِّ. ⟵	0,5
	2 - حَسَبَ النَّصِّ، مَا سَبَبُ الْخِلَافِ بَيْنَ الزَّوْجَيْنِ ؟ دَعِّمْ إِجَابَتَكَ بِقَرِينَةٍ مِنَ النَّصِّ.	0,5 0,5
معـ2أ	الْإِجَابَةُ :	1

www.najahni.tn

	.....	
معـ2ب	الْقَرِينَةُ :	1
	3 - أَشْرَحُ الْكَلِمَاتِ الْمُسَطَّرَةَ حَسَبَ الْمَعْنَى الَّذِي أَفَادَتْهُ فِي النَّصِّ.	
	- هَمَسَتْ : «بَابَا... بَابَا» :	1
معـ2ج	- إِنَّهُ عِتَابٌ خَفِيفٌ :	1
	- كُنْتُ مُتَوَتِّرَ الْأَعْصَابِ :	1
	4 -اِسْتَطَاعَتْ هَيْفَاءُ أَنْ تُؤَثِّرَ فِي وَالِدِهَا وَغَيَّرَ مَوْقِفَهُ مِنْ أُمِّهَا. كَيْفَ كَانَ مَوْقِفُهُ فِي بِدَايَةِ النَّصِّ وَفِي آخِرِهِ ؟ أَسْتَدِلُّ بِقَرِينَةٍ عَنْ كُلِّ مَوْقِفٍ.	
معـ2أ	الْإِجَابَةُ : - مَوْقِفُ الْأَبِ فِي بِدَايَةِ النَّصِّ :	
معـ2ب	الْقَرِينَةُ :	1
	- مَوْقِفُ الْأَبِ فِي آخِرِ النَّصِّ :	1
معـ2أ	الْقَرِينَةُ :	1
معـ2ب	5 -أَسْتَخْرِجُ مِنَ النَّصِّ الْمَسْؤُولِيَّاتِ الْمُلْقَاةَ عَلَى عَاتِقِ كُلٍّ مِنَ الْأَبِ وَالْأُمِّ. وَأَبْدِ رَأْيَكَ فِيهَا.	1
معـ4	الْإِجَابَةُ :	1
	.....	1
	6 - أُلَخِّصُ النَّصَّ فِي ثَلَاثِ جُمَلٍ دُونَ الْإِخْلَالِ بِوِحْدَةِ الْمَعْنَى.	1
	.....	
معـ3	.....	0,5
	.....	0,5
	.....	0,5
	.....	

جَدْوَلُ إِسْنَادِ الْأَعْدَادِ

الْمَعَايِيرُ / مُسْتَوَيَاتُ التَّمَلُّكِ	مَعَايِيرُ الْحَدِّ الْأَدْنَى					مِعْيَارُ التَّمَيُّزِ
	معـ2أ	معـ 2ب	معـ2ج	معـ2د	معـ3	معـ4
اِنْعِدَامُ التَّمَلُّكِ	0	0	0	0	0	0
التَّمَلُّكُ دُونَ الْأَدْنَى	1	1	1	1	1	1
التَّمَلُّكُ الْأَدْنَى	2	2	2	2	2	2
التَّمَلُّكُ الْأَقْصَى	3	3	3	1,5	1,5	3

الْقِرَاءَةُ الْجَهْرِيَّةُ

- الْقِرَاءَةُ السَّلِيمَةُ مِنَ الْأَخْطَاءِ : مِنْ 0 إِلَى 2
- الْقِرَاءَةُ الْمُسْتَرْسِلَةُ : مِنْ 0 إِلَى 1,5
- الْقِرَاءَةُ الْمُنَغَّمَةُ : مِنْ 0 إِلَى 1,5

.
20

www.najahni.tn

امْتِحَانَات جِسْر النَّجَاح

الْـمَادَّة : قَوَاعِدُ اللُّغَةِ الْـمُسْتَوَى : السَّنَة السَّادِسَة	اِخْتِبَار نِهَايَة السُّدَاسِي الثَّانِي عَدَد : 5	الاسْم : ..... اللَّقَب : ..... الْقِسْم : .....

الْمَعَايِيرُ	الْأَنْشِطَةُ	النِّقَاطُ الْمُسْنَدَةُ
	1 -أُعَيِّنُ وَظِيفَةَ الْكَلِمَاتِ الْمُسَطَّرَةِ فِي الْجُمَلِ التَّالِيَةِ :	
معـ1	- اِقْتَرَبَتْ هَيْفَاءُ مِنْ أَبِيهَا الَّذِي كَانَ نَائِـمًا : ⟵	1
	- إِنَّهُ عِتَابٌ خَفِيفٌ : ⟵	1
	- لَمْ أَعْرِفْ كَيْفَ ارْتَفَعَ صَوْتِي : ⟵	1
	2 - أُعِيدُ كِتَابَةَ الْجُمَلِ لِيَسْتَقِيمَ مَعْنَاهَا مَعَ الشَّكْلِ التَّامِّ وَأَسْتَعِينُ بِالْكَلِمَتَيْنِ الْمُسَطَّرَتَيْنِ.	
	- قَامَ الْأَبُ مُبْتَسِمًا ⟵ قَامَ الْأَبَوَانِ	1
	⟵ قَامَتْ الْأُمَّهَاتُ	1
	⟵ قَامَ ..... هَيْفَاءَ مُبْتَسِمًا	1
	3 -أُصَرِّفُ الْجُمْلَةَ التَّالِيَةَ وَأُغَيِّرُ مَا يَجِبُ تَغْيِيرُهُ مَعَ الشَّكْلِ الْكَامِلِ.	
معـ2أ	لَا بُدَّ أَنَّكَ قَسَوْتَ عَلَيْهَا.	1
	- لَا بُدَّ أَنَّكَ لَمْ ..... عَلَيْهَا. - لَا بُدَّ أَنَّكُمَا لَمْ ..... عَلَيْهَا.	1
	- لَا بُدَّ أَنَّكَ لَنْ ..... عَلَيْهَا. - لَا بُدَّ أَنَّكُنَّ لَمْ ..... عَلَيْهَا.	1
	- لَا بُدَّ أَنَّكِ لَمْ ..... عَلَيْهَا	1
	4 - أَكْتُبُ جِذْرَ الْفِعْلِ الْمُسَطَّرِ فِي الْجُمْلَةِ.	
	كُنْتَ تَتَحَاوَرُ مَعَ مَامَا. ⟵ -	1
	5 - أُكَمِّلُ تَعْمِيرَ الْجَدْوَلِ التَّالِي حَسَبَ الْمَطْلُوبِ مَعَ الشَّكْلِ التَّامِّ.	

الْفِعْلُ	اِسْمُ الْفَاعِلِ	الْمَصْدَرُ مَنْصُوبٌ	اِسْمُ الْمَفْعُولِ	النِّقَاطُ الْمُسْنَدَةُ
.....	.....	عِتَابًا	.....	0,5 0,5
تَـمَطَّى	.....	.....	.....	0,5 0,5

معـ2ب

www.najahni.tn

معـ2ج	**إمـلاء:** **التَّعْلِيمَةُ : أَكْتُبُ الْكَلِمَاتِ الْمُمْلَاةَ فِي مَكَانِهَا بِخَطٍّ وَاضِحٍ جَمِيلٍ.** **الْمُعَلِّمُونَ** الْمُعَلِّمُونَ مَنَاهِلُ الْمَعْرِفَةِ، يَرِدُهَا ..... وَالْفُقَرَاءُ غِذَاءً لِلْعُقُولِ. إِنَّهُمْ ..... الْعُلُومِ، يَهْتَدِي بِنُورِهِمْ كُلُّ تَائِهٍ وَ..... قَبَسٌ لِكُلِّ طِفْلٍ. تُودَعُ بِأَيْدِيهِمْ الْوَدَائِعُ ....., فَإِذَا هُمْ ..... بِشَرَفٍ لِأَنَّهُمْ ..... بِرِسَالَتِهِمْ. إِنَّ أَقَلَّ مَا يَجِبُ عَلَيْنَا ..... أَنْ نَنْتَفِعَ بِعِلْمِهِمْ وَنَحْتَرِمَهُمْ وَ..... بِنَصَائِحِهِمْ.	الْخَطُّ • الْوُضُوحُ مِنْ 0 إِلَى 0,5 • الْجَمَالِيَّةُ مِنْ 0 إِلَى 0,5 • سَلَامَةُ الْكِتَابَةِ نِصْفُ نُقْطَةٍ لِكُلِّ كَلِمَةٍ

جَدْوَلُ إِسْنَادِ الْأَعْدَادِ

الْمَعَايِيرُ / مُسْتَوَيَاتُ التَّمَلُّكِ	مَعَايِيرُ الْحَدِّ الْأَدْنَى				مِعْيَارُ التَّمَيُّزِ	
	معـ1		معـ2أ		معـ2ب	
اِنْعِدَامُ التَّمَلُّكِ	0		0		0	
التَّمَلُّكُ دُونَ الْأَدْنَى	1	2	1	2	0,5	1
التَّمَلُّكُ الْأَدْنَى	3	4	3	4	1,5	2
التَّمَلُّكُ الْأَقْصَى	5	6	5	6	2,5	3

الْإِمْلَاءُ	معـ2ج		الرَّسْمُ السَّلِيمُ لِلْعَنَاصِرِ اللُّغَوِيَّةِ
	الْخَطُّ		0,5 x 8 = 4 ن
	الْوُضُوحُ	الْجَمَالِيَّةُ	
	مِنْ 0 إِلَى 0,5	مِنْ 0 إِلَى 0,5	. / 5
	الْعَدَدُ: . / 20		

www.najahni.tn

امْتِحَانَات جِسْر النَّجَاح

الْـمَادَّة : إِنْتَاجٌ كِتَابِيٌّ الْـمُسْتَوَى : السَّنَة السَّادِسَة	اِخْتِبَار نِهَايَة السُّدَاسِي الثَّانِي عَدَد : 5	الْاسْم : ..... اللَّقَب : ..... الْقِسْم : .....

الْمَوْضُوعُ :

رَجَعْتَ يَوْمًا إِلَى الْمَنْزِلِ فَوَجَدْتَ أُمَّكَ عَلَى غَيْرِ حَالَتِهَا الطَّبِيعِيَّةِ، مُتَوَتِّرَةً، غَاضِبَةً وَمِسْحَةٌ مِنَ الْحُزْنِ بَادِيَةٌ عَلَى وَجْهِهَا... فَاقْتَرَبْتَ مِنْهَا وَلَاطَفْتَهَا.

أُكْتُبْ نَصًّا سَرْدِيًّا وَصْفِيًّا وَضَمِّنْهُ نَصَائِحَ حَوْلَ حُسْنِ مُعَامَلَةِ الْأُمِّ.

الْمَعَايِيرُ	الْإِنْتَاجُ	النِّقَاطُ الْمُسْنَدَةُ
معـ1 توافق الـمنتوج مع السّند	.....	0,75
	.....	0,75
	.....	0,75
	.....	0,75
معـ2 اكتمال البنية السردية	.....	0,75
	.....	0,75
ترتيب الأحداث	.....	1
استعمال الأبنية اللّغويّة	.....	1
احترام قواعد الرّسم	.....	1
معـ3 الاغناء بالوصف	.....	من 0 إلى 4,5
الحوار	.....	
استعمال التّوصية	.....	

www.najahni.tn

	.....	**معـ4**
	.....	استعمال معجم فصيح
1	.....	
	.....	استعمال تراكيب متنوّعة
1	.....	
1	.....	ظهور فكرة متميّزة أو تصرّف طريف
	.....	
	.....	
1,5	.....	
	.....	**معـ5**
	.....	وضوح الكتابة
	.....	سلامة التّنقيط
1,5	.....	
	.....	تـمايز الفقرات
2	.....	
	.....	
	.....	
	.....	

جَـدْوَلُ إِسْنَـادِ الْأَعْـدَادِ

الْمَعَايِيرُ / مُسْتَوَيَاتُ التَّمَلُّكِ	مَعَايِيرُ الْحَدِّ الْأَدْنَى				مِعْيَارُ التَّمَيُّزِ	
	معـ 1	معـ 2		معـ3	معـ5	معـ4	
اِنْعِدَامُ التَّمَلُّكِ	0	0		0	0	0	
التَّمَلُّكُ دُونَ الْأَدْنَى	1	1	2	1	1	1	2
التَّمَلُّكُ الْأَدْنَى	2	3	4	2	2	3	4
التَّمَلُّكُ الْأَقْصَى	3	5	6	3	3	5	

www.najahni.tn

الْـمَادَّة : قِرَاءَةٌ الْـمُسْتَوَى : السَّنَة السَّادِسَة	اِخْتِبَار نِهَايَة السُّدَاسِي الثَّانِي عَدَد : 6	الاسْم : ..... اللَّقَب : ..... الْقِسْم : .....

النَّصُّ :

أَقْرَأُ النَّصَّ :

كَانَ الْأَبُ يَبْنِي آمَالًا كَبِيرَةً عَلَى نَجَاحِ أَبْنَائِهِ فِي الدِّرَاسَةِ، لِذَلِكَ كَانَ دَائِبَ الْعِنَايَةِ بِهِمْ شَدِيدَ الْحِرْصِ عَلَى تَلْبِيَةِ كُلِّ حَاجِيَاتِهِمْ. وَلِمُجَابَهَةِ مَصَارِيفِ عَائِلَتِهِ اُضْطُرَّ إِلَى الْقِيَامِ بِأَعْمَالٍ لَيْلِيَّةٍ إِضَافِيَّةٍ، تَحَمَّلَ أَعْبَاءَهَا بِرَغْمِ مَا تُسَبِّبُ لَهُ مِنْ اعْتِلَالٍ فِي صِحَّتِهِ وَضُعْفٍ فِي بَصَرِهِ. فَهُوَ يَقُومُ لَيْلًا - بَعْدَ الْفَرَاغِ مِنْ عَمَلِ النَّهَارِ - بِكِتَابَةِ عَنَاوِينِ الْمُشْتَرِكِينَ لِبَعْضِ دُورِ النَّشْرِ.

لَاحَظَ الْابْنُ الْأَكْبَرُ أَنِيسٌ مَا يُعَانِيهِ أَبُوهُ مِنْ تَعَبٍ فَقَرَّرَ مُسَاعَدَتَهُ وَصَارَ فِي كُلِّ لَيْلَةٍ يُغَالِبُ النَّوْمَ وَيَظَلُّ مُسْتَيْقِظًا إِلَى أَنْ يَتَيَقَّنَ أَنَّ أَبَاهُ قَدْ اسْتَغْرَقَ فِي نَوْمِهِ، فَيَتَسَلَّلُ إِلَى الْحُجْرَةِ الَّتِي اعْتَادَ أَبُوهُ أَنْ يَكْتُبَ فِيهَا، ثُمَّ يُشْعِلُ الْمِصْبَاحَ وَيَجْلِسُ إِلَى الْمَكْتَبِ وَيَشْرَعُ فِي النَّسْجِ عَلَى مِنْوَالِهِ فِي حَذَرٍ، وَكُلُّهُ حِرْصٌ عَلَى أَنْ يَتَشَابَهَ الْخَطَّانِ، وَكَانَ يَكْتُبُ فِي سُرُورٍ وَعَجَلَةٍ يَشُوبُهُمَا خَوْفٌ مِنْ أَنْ يَتَفَطَّنَ إِلَيْهِ أَحَدُ أَفْرَادِ الْعَائِلَةِ. وَيَظَلُّ عَلَى ذَلِكَ الْحَالِ إِلَى أَنْ يُلِحَّ عَلَيْهِ النَّوْمُ وَتَخْتَلِطُ أَمَامَهُ الْكَلِمَاتُ فَيَأْخُذُ مَكَانَهُ فِي الْفِرَاشِ.

وَبِمُرُورِ الْأَيَّامِ، تَغَيَّرَتْ الْأَحْوَالُ وَصَارَ الْأَبُ يَشْعُرُ بِنَشَاطٍ غَيْرِ عَادِيٍّ وَتَوَهَّمَ أَنَّهُ صَارَ قَادِرًا عَلَى إِنْجَازِ أَعْمَالِهِ الْإِضَافِيَّةِ فِي وَقْتٍ قِيَاسِيٍّ. وَفِي الْمُقَابِلِ صَارَ الْفَتَى يَقُومُ فِي الصَّبَاحِ مَنْهُوكَ الْقُوَى فَارْتَابَ أَبُوهُ فِي أَمْرِهِ وَقَرَّرَ مُرَاقَبَتَهُ، وَفِي إِحْدَى اللَّيَالِي اقْتَرَبَ مِنْ حُجْرَةِ الْمَكْتَبِ فَرَأَى خُيُوطَ نُورٍ تَتَسَلَّلُ مِنْ خِلَالِ فَجَوَاتِ الْبَابِ وَمَا كَادَ يَلِجُ الْحُجْرَةَ حَتَّى تَسَمَّرَ فِي مَكَانِهِ وَغَمَرَهُ شُعُورٌ مُمْتَزِجٌ بِالْأَلَمِ وَالسُّرُورِ وَلَمْ يَتَمَالَكْ نَفْسَهُ فَتَرَقْرَقَتْ عَيْنَاهُ دُمُوعًا وَانْكَبَّ عَلَى ابْنِهِ يَحْضُنُهُ فِي حُنُوٍّ...

الْمُؤَلِّفُون

الْمَعَايِيرُ	الْأَنْشِطَةُ	النِّقَاطُ الْمُسْنَدَةُ
	1 - أُوَزِّعُ الْأَفْكَارَ التَّالِيَةَ عَلَى أَقْسَامِ النَّصِّ : - تَحَمُّلُ الْفَتَى مَسْؤُولِيَّةَ مُسَاعَدَةِ وَالِدِهِ - اِكْتِشَافُ الْأَبِ سَبَبَ الْإِرْهَاقِ الَّذِي أَصَابَ ابْنَهُ - تَضْحِيَةُ الْأَبِ فِي سَبِيلِ إِسْعَادِ عَائِلَتِهِ.	

www.najahni.tn

وَضْعُ الْبِدَايَةِ	سِيَاقُ التَّحَوُّلِ	وَضْعُ النِّهَايَةِ
.....	.....	 0,5
.....	.....	 0,5
.....	.....	 0,5

معـ2ج

2 - أَضَعُ الْإِجَابَةَ الصَّحِيحَةَ فِي إِطَارٍ : 0,5

معـ2ج

- غَلَبَ عَلَى النَّصِّ : الْوَصْفُ - السَّرْدُ - الْحِوَارُ 0,5

3 - أ - كَيْفَ تَتَرَاءَى لَكَ ظُرُوفُ عَيْشِ هَذِهِ الْعَائِلَةِ مِنْ خِلَالِ النَّصِّ ؟ 0,5

معـ2أ

.....

ب- اِدْعَمْ إِجَابَتَكَ بِقَرِينَةٍ مِنَ النَّصِّ. 0,5

معـ2ب

..... 1

.....

4 -أ- هَلْ تَحَصَّلَ أَنِيسٌ عَلَى مُوَافَقَةِ أَبِيهِ لِيُسَاعِدَهُ عَلَى أَعْمَالِهِ اللَّيْلِيَّةِ الْإِضَافِيَّةِ ؟

معـ2أ

..... 0,5

ب- اِسْتَخْرِجْ مِنَ النَّصِّ دَلِيلًا يُبَرِّرُ إِجَابَتَكَ.

معـ2ب

..... 1

.....

5 -طَرَأَ تَغَيُّرٌ عَلَى حَالَةِ كُلٍّ مِنَ الْأَبِ وَابْنِهِ. حَدِّدْ مَظَاهِرَ كُلِّ تَغَيُّرٍ.

معـ2ب

..... 1

.....

6 - كَيْفَ تَصَرَّفَ الْأَبُ حِينَ اكْتَشَفَ حَقِيقَةَ السِّرِّ الَّذِي أَخْفَاهُ عَنْهُ ابْنُهُ ؟

معـ2أ

..... 0,5

.....

7 - أ - حَسَبَ رَأْيِكَ هَلْ اسْتَحَقَّ أَنِيسٌ مِثْلَ تِلْكَ الْمُعَامَلَةِ مِنْ وَالِدِهِ ؟

معـ4

..... 1

ب- عَلِّلْ إِجَابَتَكَ.

..... 1

.....

www.najahni.tn

	8 - أَتَصَرَّفُ فِي نِهَايَةِ النَّصِّ بِكِتَابَةِ مَقْطَعٍ حِوَارِيٍّ بَيْنَ الْأَبِ وَابْنِهِ أَنِيسٍ.	
	.....	
	.....	1
معـ3	.....	1
	.....	1
	.....	
	.....	
	9 - أ - أَبْحَثُ فِي النَّصِّ عَنْ مُفْرَدَةٍ مَعْنَاهَا :	
	- يَتَأَكَّدُ = ⟵	0,5
معـ2د	ب- أَشْرَحُ الْعِبَارَتَيْنِ الْمُسَطَّرَتَيْنِ بِالْعَوْدَةِ إِلَى النَّصِّ :	
	• كَانَ يَكْتُبُ فِي سُرُورٍ يَشُوبُهُ الْخَوْفُ = ⟵	0,5
	• اِرْتَابَ أَبُوهُ فِي أَمْرِهِ : ⟵	0,5
	10 - كَيْفَ تَتَصَرَّفُ لَوْ كُنْتَ مَكَانَ أَنِيسٍ لِمُسَاعَدَةِ وَالِدِكَ عَلَى مُجَابَهَةِ مَصَاعِبِ الْحَيَاةِ الْعَائِلِيَّةِ ؟	
	.....	
	.....	
معـ4	.....	1
	.....	
	.....	
	.....	
	.....	

جَـدْوَلُ إِسْنَـادِ الْأَعْـدَادِ

الْمَعَايِيرُ / مُسْتَوَيَاتُ التَّمَلُّكِ	مَعَايِيرُ الْحَدِّ الْأَدْنَى					مِعْيَارُ التَّمَيُّزِ
	معـ2أ	معـ2ب	معـ2ج		معـ2د	معـ3	معـ4
اِنْعِدَامُ التَّمَلُّكِ	0	0	0		0	0	0
التَّمَلُّكُ دُونَ الْأَدْنَى	0,5	1	0,5	1	0,5	1	1
التَّمَلُّكُ الْأَدْنَى	1	2	1,5	2	1	2	2
التَّمَلُّكُ الْأَقْصَى	1,5	3	2,5	3	1,5	3	3

الْقِرَاءَةُ الْجَهْرِيَّةُ

- الْقِرَاءَةُ السَّلِيمَةُ مِنَ الْأَخْطَاءِ : مِنْ 0 إِلَى 2
- الْقِرَاءَةُ الْمُسْتَرْسِلَةُ : مِنْ 0 إِلَى 1,5
- الْقِرَاءَةُ الْمُنَغَّمَةُ : مِنْ 0 إِلَى 1,5

$$\frac{\cdot}{20} = \frac{\cdot}{5} + \frac{\cdot}{15}$$

www.najahni.tn

امْتِحَانَات جِسْر النَّجَاح

الْـمَادَّة : قَوَاعِدُ اللُّغَةِ الْـمُسْتَوَى : السَّنَة السَّادِسَة	اِخْتِبَار نِهَايَة السُّدَاسِي الثَّانِي عَدَد : 6	الْاسْم : ..... اللَّقَب : ..... الْقِسْم : .....

الْمَعَايِيرُ	الْأَنْشِطَةُ	النِّقَاطُ الْمُسْنَدَةُ
	أَقْرَأُ النَّصَّ :	
	مَازَالَتْ «أُمُّ خَلِيلٍ» - وَالدَّمْعُ مُنْهَلٌّ مِنْ عَيْنَيْهَا - تُحَدِّثُ الْجَارَاتِ عَنْ ابْنَتِهَا الَّتِي أَرَادَتْ أَنْ تُنْقِذَ أَخَاهَا الْمُصَابَ بِحُمَّى شَدِيدَةٍ، وَلَمْ يُثْنِهَا الْمُحَذِّرُونَ مِنْ أَهْوَالِ الْغَابَةِ، كَمَا فَشِلَ الَّذِينَ حَاوَلُوا صَدَّهَا، فَاقْتَحَمَتْ الشِّعَابَ اقْتِحَامَ الْأَبْطَالِ وَقَطَعَتْ خَمْسَةَ عَشَرَ مِيلًا حَتَّى أَدْرَكَتْ خَلِيَّةَ نَحْلٍ بَرِّيٍّ، فَأَوْسَعَتْهَا الْحَشَرَاتُ السَّامَّةُ لَسْعًا، لَكِنَّ مَا أَصَابَهَا لَمْ يَرُدَّهَا عَنْ جَلْبِ الشَّهْدِ الشَّافِي لِأَخِيهَا.	
	1 -أُعَيِّنُ وَظَائِفَ الْعِبَارَاتِ الْمُسَطَّرَةِ فِي النَّصِّ وَعَلَامَاتِ إِعْرَابِهَا :	0,5
معـ1أ	الْعِبَارَاتُ الْمُسَطَّرَةُ / وَظَائِفُهَا / عَلَامَاتُ إِعْرَابِهَا	0,5
	عَيْنَيْهَا / ..... /	0,5
	أَخَاهَا / ..... /	0,5
	الْمُحَذِّرُونَ / ..... /	0,5 0,5
	2 - أُحَوِّلُ الْأَسْمَاءَ الْمُسَطَّرَةَ إِلَى صِيغَةِ الْمُثَنَّى :	
معـ2أ	كَانَ الطِّفْلُ مُصَابًا بِحُمَّى شَدِيدَةٍ وَكَانَ مُرْهَقًا.	0,5
	• كَانَ .... بِحُمَّى شَدِيدَةٍ وَكَانَا	0,5
	3 -أُضِيفُ إِلَى كُلِّ اسْمٍ مُسَطَّرٍ ضَمِيرَ الْغَائِبِ الْمُتَّصِلِ (ـهِ).	0,5
معـ2أ	الْأَخُ ذُو فَضْلٍ عَظِيمٍ عَلَى الْأَبِ.	0,5
	• كَانَ .... فَضْلٍ عَظِيمٍ عَلَى	0,5
	4 - أُكَمِّلُ تَعْمِيرَ الْجَدْوَلِ بِتَحْدِيدِ أَنْوَاعِ الْمُرَكَّبَاتِ الْوَارِدَةِ بِالنَّصِّ وَوَظَائِفِهَا :	0,5
معـ1ب	الْمُرَكَّبَاتُ / نَوْعُ كُلِّ مُرَكَّبٍ / وَظَائِفُهَا.	
	اِقْتِحَامَ الْأَبْطَالِ / ..... /	0,25 0,25
	خَمْسَةَ عَشَرَ مِيلًا / ..... /	0,25 0,25
	مَا أَصَابَهَا / ..... /	0,25 0,25
معـ1ج	**5 - أَسْتَخْرِجُ مِنَ النَّصِّ أَسْمَاءَ مُشْتَقَّةً وِفْقَ مَا يَلِي :**	
	- اِسْمُ فَاعِلٍ مِنَ الْمَزِيدِ : ⟵	0,5

www.najahni.tn

- اِسْمُ فَاعِلٍ مِنَ النَّاقِصِ الْمُجَرَّدِ : ..... ← 0,5

- اِسْمُ مَفْعُولٍ مِنَ الْمَزِيدِ : ..... ← 0,5

6 - أُوَاصِلُ تَعْمِيرَ الْجَدْوَلِ وَأَنْتَبِهُ إِلَى الشَّكْلِ : معـ2ب

الْفِعْلُ	اِسْمُ الْفَاعِلِ مَرْفُوعٌ	اِسْمُ الْمَفْعُولِ مَرْفُوعٌ	الْمَصْدَرُ مَنْصُوبٌ	
أَدْرَكَ	.....	.....	.....	0,25 0,25
.....	.....	مُقْتَحِمٌ	.....	0,25 0,25

7 - أُكَمِّلُ فَرَاغَاتِ الْفِقْرَةِ بِأَسْمَاءِ فَاعِلٍ أَوْ مَفْعُولٍ مُشْتَقَّةٍ مِنَ الْأَفْعَالِ التَّالِيَةِ : علّق-اهتم-تامل معـ2ج

- طَافَتْ رَيْحَانَةُ فِي الْغَابَةِ، غَيْرَ ..... بِالْمَتَاعِبِ وَالْأَخْطَارِ، وَسَارَتْ ..... بَيْنَ الصُّخُورِ وَالْأَشْجَارِ بَاحِثَةً عَنْ خَلِيَّةٍ ..... عَامِرَةٍ بِالْعَسَلِ الطَّبِيعِيِّ الْمُصَفَّى. 0,5 0,5

8 - خَرَجْتَ إِلَى الْغَابَةِ رِفْقَةَ ثُلَّةٍ مِنْ تَلَامِيذِ قِسْمِكَ لِجَمْعِ أَنْوَاعٍ مِنَ الْأَعْشَابِ الطَّبِيعِيَّةِ الطِّبِّيَّةِ قَصْدَ إِغْنَاءِ مِلَفِّ الْبُحُوثِ وَالتَّجَارِبِ وَفِي الْأَثْنَاءِ هَاجَمَتْكُمْ أَسْرَابُ نَحْلٍ وَأَلْحَقَتْ بِبَعْضِكُمُ الْأَذَى. 0,5

أَنْقُلُ أَطْوَارَ الْمُغَامَرَةِ مُسْتَعْمِلًا مُرَكَّبَيْنِ تَمْيِيزِيَّيْنِ وَمُرَكَّبَيْنِ مَوْصُولِيَّيْنِ وَاسْمَ فَاعِلٍ وَاسْمَ مَفْعُولٍ مِنَ الثُّلَاثِيِّ الْمَزِيدِ. معـ2د

..... 0,5

..... 0,5

..... 0,5

..... 0,5

..... 0,5

نَصُّ الْإِمْلَاءِ : أَكْتُبُ الْعِبَارَاتِ الْمُمْلَاةَ عَلَيَّ فِي أَمَاكِنِهَا مِنَ الْفِقْرَةِ.

[.....] ذَاتَ يَوْمٍ بِطَلْقَةٍ نَارِيَّةٍ مِنْ بُنْدُقِيَّةٍ وَكَانَتِ الْإِصَابَةُ [.....] كَسَّرَتْ جَنَاحِي... تَحَامَلْتُ عَلَى نَفْسِي وَلَجَأْتُ إِلَى عُشٍّ قَدِيمٍ وَبَقِيتُ أُدَاوِي جُرْحِي. تَمَسَّكْتُ بِالْأَمَلِ وَلَمْ [.....] إِلَى أَنْ الْتَأَمَ الْجُرْحُ وَصِرْتُ أُدَرِّبُ جَنَاحِي عَلَى الْحَرَكَةِ وَ[.....] شُعُورٍ أَكِيدٍ بِالْفَوْزِ، وَأَحْسَسْتُ ذَاتَ يَوْمٍ بِأَشِعَّةِ الشَّمْسِ تُطِلُّ عَلَيَّ [.....] ثُمَّ [.....] فِي حُنُوٍّ بِطَلْعَتِهَا الْبَهِيَّةِ وَتَقُولُ لِي مُبْتَسِمَةً :« تَعَالَ يَا طَيْرَ الْأَمَلِ سَآخُذُكَ عَلَى جَنَاحِ النَّسِيمِ إِلَى الْمَنَاطِقِ [.....] حَيْثُ لَنْ تَلْحَقَكَ أَيَّةُ مُعَامَلَةٍ [.....]

الْخَطُّ . الْوُضُوحُ مِنْ 0 إِلَى 0,5 . الْجَمَالِيَّةُ مِنْ 0 إِلَى 0,5 . سَلَامَةُ الْكِتَابَةِ نِصْفُ نُقْطَةٍ لِكُلِّ كَلِمَةٍ

الْمَعَايِيرُ / مُسْتَوَيَاتُ التَّمَلُّكِ	مَعَايِيرُ الْحَدِّ الْأَدْنَى												مِعْيَارُ التَّمَيُّزِ	
	معـ1أ		معـ1ب		معـ1ج	معـ2أ		معـ2ب		معـ2ج	معـ2د			
اِنْعِدَامُ التَّمَلُّكِ	0		0		0	0		0		0	0			
التَّمَلُّكُ دُونَ الْأَدْنَى	0,5	1	0,25	0,5	0,5	0,5	1	0,25	0,5	0,5	0,5	1		
التَّمَلُّكُ الْأَدْنَى	1,5	2	0,75	1	1	1,5	2	0,75	1	1	1,5	2		
التَّمَلُّكُ الْأَقْصَى	2,5	3	1,25	1,5	1,5	2,5	3	1,25	1,5	1,5	2,5	3		

جَدْوَلُ إِسْنَادِ الْأَعْدَادِ

قَوَاعِدُ اللُّغَةِ	الْإِمْلَاءُ
15	5
20	

www.bacfamily.tn

امْتِحَانَات جِسْر النَّجَاح

الْـمَادَّة : إِنْتَاجٌ كِتَابِيٌّ الْـمُسْتَوَى : السَّنَة السَّادِسَة	اِخْتِبَار نِهَايَة السُّدَاسِي الثَّانِي عَدَد : 6	الْاسْم : ..... اللَّقَب : ..... الْقِسْم : .....

الْمَوْضُوعُ :

مَـرَّتْ عَائِلَتُكَـ بِظُـرُوفٍ صَعْبَـةٍ دَفَعَـتْ وَالِدَكَـ إِلَى تَحَمُّـلِ أَعْبَـاءَ أَثْقَلَتْ كَاهِلَـهُ وَأَرْهَقَتْـهُ فَأَشْـفَقْتَ لِحَالِهِ وَحَاوَلْـتَ إِقْنَاعَ أَفْـرَادِ عَائِلَتِكَـ لِيَتَدَبَّـرُوا حُلُولًا تُخَفِّـفُ وَطْـأَةَ الْأَزْمَةِ وَتُرِيـحُ الْأَبَ.

حَـرِّرْ نَصًّـا تَـسْرُدُ فِيـهِ أَطْـوَارَ الْحَادِثَـةِ وَمَـا قُمْتُـمْ بِـهِ لِمُسَـاعَدَةِ الْأَبِ ذَاكِـرًا الْحِـوَارَ الَّـذِي دَارَ بَيْنَكُـمْ وَمَـا أَسْـدَيْتَ مِـنْ تَوْجِيهَاتٍ.

الْمَعَايِيرُ	الْإِنْتَـــاجُ	النِّقَاطُ الْمُسْنَدَةُ
معـ1 توافق الـمنتوج مع السّند ☐☐☐☐	....	0,5 0,5 0,5
معـ2 اكتمال البنية السردية ☐ ترتيب الأحداث ☐ استعمال الأبنية اللّغويّة احترام قواعد الرّسم ☐	....	من 0,5 إلى 2 من 0,5 إلى 2 من 0,5 إلى 2
معـ3 الاغناء بالوصف ☐ الحوار ☐ استعمال التّوصية ☐	....	من 0,5 إلى 2 من 0,5 إلى 2 من 0,5 إلى 2

www.najahni.tn

	.....	معـ5
	.....	وضوح الكتابة
0,5	.....	☐
	.....	سلامة التّنقيط
0,5	.....	☐
	.....	تـمايز الفقرات
0,5	.....	☐
	.....	
	.....	
	.....	معـ4
1,5	.....	استعمال معجم فصيح
	.....	☐
	.....	استعمال تراكيب متنوّعة
1,5	.....	☐
	.....	ظهور فكرة متميّزة أو تصرّف طريف
1	.....	☐
	.....	
1	.....	
	.....	

جَـدْوَلُ إِسْنَـادِ الْأَعْـدَادِ

الْمَعَايِيرُ / مُسْتَوَيَاتُ التَّمَلُّكِ	مَعَايِيرُ الْحَدِّ الْأَدْنَى										مِعْيَارُ التَّمَيُّزِ	
	معـ 1	معـ 2				معـ3				معـ5	معـ4	
اِنْعِدَامُ التَّمَلُّكِ	0	0				0				0	0	
التَّمَلُّكُ دُونَ الْأَدْنَى	0,5	0,5	1	1,5	2	0,5	1	1,5	2	0,5	1,5	
التَّمَلُّكُ الْأَدْنَى	1	2,5	3	3,5	4	2,5	3	3,5	4	1	3	4
التَّمَلُّكُ الْأَقْصَى	1,5	4,5	5	5,5	6	4,5	5	5,5	6	1,5	5	

www.najahni.tn

امْتِحَانَات جِسْر النَّجَاح

الْـمَادَّة : رِيَاضِيَات (حِسَابٌ ذِهْنِيٌّ) الْـمُسْتَوَى : السَّنَة السَّادِسَة	اِخْتِبَار نِهَايَة السُّدَاسِي الثَّانِي عَدَد : 1	الاسْم : ..... اللَّقَب : ..... الْقِسْم : .....

التَّمْرِينُ 1 :

ع / ر	التَّعْلِيمَةُ	إِجَابَةُ التِّلْمِيذِ(ة)	الْعَدَدُ الْمُسْنَدُ	النِّقَاطُ
1 -	مَا هُوَ مُضَاعَفُ 7 الَّذِي يَأْتِي مُبَاشَرَةً بَعْدَ 54 ؟	.....	.....	0,5
2 -	مَا هُوَ بَاقِي قِسْمَةِ الْعَدَدِ 143 عَلَى 3 ؟	.....	.....	0,5
3 -	أُحَوِّلُ 1,4 هآ إِلَى الْآرِ.	.....	.....	0,5
4 -	أُحَوِّلُ 1,7 ط إِلَى الْكغ.	.....	.....	0,5
5 -	أُحَوِّلُ 3 س وَ15 دق إِلَى الدَّقَائِقِ.	.....	.....	0,5
6 -	أُكَمِّلُ بِالْعَدَدِ الْكَسْرِيِّ الْمُنَاسِبِ $\frac{5}{7}$ + ... = 1	.....	.....	0,5
7 -	أَحْسُبُ $\frac{2}{7}$ X 42 = ...	.....	.....	0,5
8 -	أَحْسُبُ 12,75 X 10 = ...	.....	.....	0,5

من 0 إلى 4

www.najahni.tn

امْتِحَانَات جِسْر النَّجَاح

الْـمَادَّة : رِيَاضِيَات الْـمُسْتَوَى : السَّنَة السَّادِسَة	اِخْتِبَار نِهَايَة السُّدَاسِي الثَّانِي عَدَد : 1	الاسْم : ..... اللَّقَب : ..... الْقِسْم : .....

الْمَعَايِيرُ	الأَنْشِطَةُ	النِّقَاطُ الْمُسْنَدَةُ

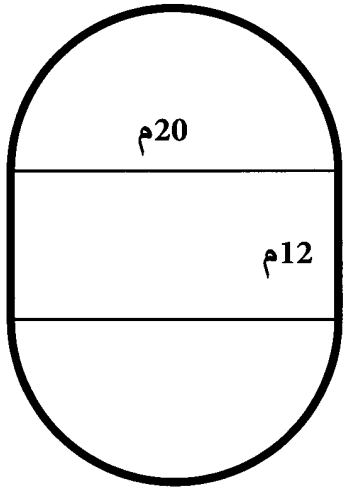

التَّمْرِينُ 2 :

السَّنَدُ 1 : أَقَامَتْ جَمْعِيَّةُ الْعَمَلِ التَّنْمَوِيِّ حَدِيقَةً بِسَاحَةِ الْمَدْرَسَةِ عَلَى شَكْلِ مُسْتَطِيلٍ يَنْتَهِي بِنِصْفَيْ دَائِرَةٍ (أُنْظُرْ الرَّسْمَ)

التَّعْلِيمَةُ : أَحْسُبُ قِيسَ مُحِيطِ الْحَدِيقَةِ.

..... 0,5

..... 0,5 معـ2

.....

السَّنَدُ 2 : أَرَادَتْ جَمْعِيَّةُ الْعَمَلِ التَّنْمَوِيِّ تَسْيِيجَ الْحَدِيقَةِ، وَلِاقْتِنَاءِ سِيَاجٍ مِنَ الْحَدِيدِ الْمُشَبَّكِ دَفَعَتْ الثَّمَنَ حَسَبَ الْجَدْوَلِ التَّالِي :

الْقِسْطُ الْأَوَّلُ	الْقِسْطُ الثَّانِي	الْقِسْطُ الثَّالِثُ
$\frac{1}{3}$ ثَمَنِ السِّيَاجِ	$\frac{2}{5}$ ثَمَنِ السِّيَاجِ	520,800د

التَّعْلِيمَةُ : أَحْسُبُ ثَمَنَ شِرَاءِ الْمِتْرِ الْوَاحِدِ مِنَ السِّيَاجِ.

..... 0,5 معـ2

..... 0,5

..... 0,5 معـ1

..... 0,5

التَّمْرِينُ 3 :

السَّنَدُ 1 : يَمْلِكُ فَلَّاحٌ حَقْلًا بِهِ أَشْجَارُ زَيْتُونٍ قُدِّرَ إِنْتَاجُهَا الْجُمْلِيُّ بِـ 3240 كغ. عَصَرَ الْفَلَّاحُ مَحْصُولَهُ فَأَعْطَى حَبُّ الزَّيْتُونِ $\frac{2}{5}$ مِنْ كُتْلَتِهِ زَيْتًا.

التَّعْلِيمَةُ : أَحْسُبُ كَمِيَّةَ الزَّيْتِ الَّتِي تَحَصَّلَ عَلَيْهَا الْفَلَّاحُ بِاللِّتْرِ إِذَا عَلِمْتُ أَنَّ كُتْلَةَ اللِّتْرِ الْوَاحِدِ مِنَ الزَّيْتِ 0,9 كغ.

www.najahni.tn

0,5	.....	معـ1
	.....	
0,5	.....	معـ2
0,5	.....	
	السَّنَدُ 2 : لِإِفْرَاغِ كَمِيَّةِ الزَّيْتِ الْمُتَحَصَّلِ عَلَيْهَا مِنْ مَاجِلِ الْمَعْصَرَةِ فِي الدِّنَانِ الَّتِي جَلَبَهَا الْفَلَّاحُ. اِسْتَعْمَلَ صَاحِبُ الْمَعْصَرَةِ مِضَخَّةً تَمْلَأُ الدِّنَّ الْوَاحِدَ وَالَّذِي يَسَعُ 20 ل فِي 2 دق.	
	التَّعْلِيمَةُ : أَحْسُبُ السَّاعَةَ الَّتِي بَدَأَتْ فِيهَا عَمَلِيَّةُ مَلْءِ دِنَانِ الْفَلَّاحِ إِذَا عَلِمْتُ أَنَّ مَلْءَ كُلِّ الدِّنَانِ قَدْ تَمَّ عَلَى السَّاعَةِ الْوَاحِدَةِ بَعْدَ الزَّوَالِ وَ05 دق.	
	.....	
0,5	.....	معـ2
0,5	.....	
0,5	.....	
	الْمَسْأَلَةُ :	
	السَّنَدُ 1 : عَادَ أَحَدُ مُوَاطِنِينَا بِالْخَارِجِ وَمَعَهُ مَبْلَغٌ مَالِيٌّ، وَقَرَّرَ الْاِسْتِقْرَارَ بِالْبِلَادِ وَبَعْثَ مَشْرُوعٍ فِلَاحِيٍّ، فَاشْتَرَى قِطْعَةَ أَرْضٍ عَلَى شَكْلِ مُثَلَّثٍ قَيْسُ قَاعِدَتِهَا 240 م وَقَيْسُ ارْتِفَاعِهَا 150 م.	
	التَّعْلِيمَةُ : أَحْسُبُ مِسَاحَةَ قِطْعَةِ الْأَرْضِ بِالْهِكْتَارِ.	
	.....	معـ2
0,5	.....	
	.....	معـ3
0,5	.....	
	السَّنَدُ 2 : اِشْتَرَى هَذَا الْمُوَاطِنُ قِطْعَةَ الْأَرْضِ، وَقَامَ بِتَسْجِيلِهَا فَارْتَفَعَتْ كُلْفَةُ الشِّرَاءِ إِلَى 262440 د عِلْمًا أَنَّ مَعَالِيمَ التَّسْجِيلِ بَلَغَتْ 8 % مِنْ ثَمَنِ شِرَاءِ الْأَرْضِ.	
	التَّعْلِيمَةُ : أَحْسُبُ ثَمَنَ شِرَاءِ الْمِتْرِ الْمُرَبَّعِ الْوَاحِدِ مِنَ الْأَرْضِ.	
	.....	
1,5	.....	معـ5
	.....	
1	.....	
	السَّنَدُ 3 : ثُمَّ حَفَرَ بِئْرًا بِكُلْفَةِ 27900 د وَجَهَّزَ قِطْعَةَ الْأَرْضِ بِلَوَازِمِ وَأَدَوَاتِ الرَّيِّ بِـ $\frac{5}{9}$ كُلْفَةِ حَفْرِ الْبِئْرِ.	
	التَّعْلِيمَةُ : أَحْسُبُ كُلْفَةَ حَفْرِ الْبِئْرِ وَشِرَاءِ الْأَرْضِ وَتَجْهِيزِهَا بِلَوَازِمِ الرَّيِّ.	

www.mtalahi.tn

0,5	.....	معـ1
	.....	
0,5	.....	معـ2
0,5	**السَّنَدُ 4 :** سَدَّدَ هَذَا الْمُوَاطِنُ كُلْفَةَ حَفْرِ الْبِئْرِ وَشِرَاءِ الْأَرْضِ وَتَجْهِيزِهَا بِلَوَازِمِ الرَّيِّ وَبَقِيَ لَهُ الْمَبْلَغِ الْمَالِيِّ الَّذِي عَادَ بِهِ مِنَ الْخَارِجِ. $\frac{1}{3}$	
	التَّعْلِيمَةُ 1 : أُحَدِّدُ قِيمَةَ الْمَبْلَغِ الَّذِي عَادَ بِهِ مِنَ الْخَارِجِ.	
1،5	.....	
	.....	معـ5
	.....	
	التَّعْلِيمَةُ 2 : أَرْسُمُ مِثَالًا لِهَذِهِ الْأَرْضِ (أ،ب،ج) حَسَبَ السُّلَّمِ $\frac{1}{3000}$ مَعَ الْعِلْمِ أَنَّ قِيسَ الزَّاوِيَةِ [أب، ب ج] = 45 °	
0,5	.....	معـ3
0,5	.....	
0,5	.....	معـ2
0,5	.....	
	الرَّسْمُ	
		معـ4
0,5		
0,5		
0,5		

جَدْوَلُ إِسْنَادِ الْأَعْدَادِ

الْمَعَايِيرُ / مُسْتَوَيَاتُ التَّمَلُّكِ	مَعَايِيرُ الْحَدِّ الْأَدْنَى										التَّمَيُّزُ		
	معـ1	معـ2									معـ3	معـ4	معـ5
اِنْعِدَامُ التَّمَلُّكِ	0	0									0	0	0
التَّمَلُّكُ دُونَ الْأَدْنَى	5,0	5,0	1	1,5	2	2,5	3	3,5	4	4,5	0,5	0,5	1,5
التَّمَلُّكُ الْأَدْنَى	1	5									1	1	3
التَّمَلُّكُ الْأَقْصَى	1,5	5,5		6		6,5		7		7,5	1,5	1,5	4

الرِّيَاضِيَّات	الْحِسَاب الذِّهْنِيّ
$\frac{.}{16}$	$\frac{.}{4}$
$\frac{.}{20}$	

www.najahni.tn

امْتِحَانَات جِسْر النَّجَاح

الْـمَادَّة : رِيَاضِيَات (حِسَابٌ ذِهْنِيٌّ) الْـمُسْتَوَى : السَّنَة السَّادِسَة	اِخْتِبَار نِهَايَة السُّدَاسِي الثَّانِي عَدَد : 2	الاسْم : ..... اللَّقَب : ..... الْقِسْم : .....

التَّمْرِينُ 1 :

ع / ر	التَّعْلِيمَةُ	إِجَابَةُ التِّلْمِيذِ(ة)	الْعَدَدُ الْمُسْنَدُ	النِّقَاطُ
1 -	مَا هُوَ أَصْغَرُ مُضَاعَفٍ مُشْتَرَكٍ لِلْعَدَدَيْنِ 3 وَ 15 دُونَ اعْتِبَارِ الصِّفْرِ ؟	.....	.....	0,5
2 -	أَحْسُبُ 15,26 X 1000 .	.....	.....	0,5
3 -	مَا هُوَ بَاقِي قِسْمَةِ الْعَدَدِ 141 عَلَى 3 .	.....	.....	0,5
4 -	أَحْسُبُ 120 X 0,5 .	.....	.....	0,5
5 -	أُقَارِنُ بَيْنَ 1,35 وَ $\frac{15}{20}$	.....	.....	0,5
6 -	أُحَوِّلُ 150 م^2 إِلَى الْآرِ.	.....	.....	0,5
7 -	مَا هُوَ خَارِجُ قِسْمَةِ الْعَدَدِ 35 : 0,1 ؟	.....	.....	0,5
8 -	أَحْصُرُ $\frac{8}{7}$ بَيْنَ عَدَدَيْنِ صَحِيحَيْنِ طَبِيعِيَّيْنِ.	.....	.....	0,5

من 0 إلى 4

www.najahni.tn

امْتِحَانَات جِسْر النَّجَاح

الْـمَادَّة : رِيَاضِيَات الْـمُسْتَوَى : السَّنَة السَّادِسَة	اِخْتِبَار نِهَايَة السُّدَاسِي الثَّانِي عَدَد : 2	الاسْم : ..... اللَّقَب : ..... الْقِسْم : .....

الْمَعَايِيرُ	الأَنْشِطَةُ	النِّقَاطُ الْمُسْنَدَةُ
	التَّمْرِينُ 2 :	
	السَّنَدُ 1 : اِتَّفَقَ مُوَظَّفٌ مَعَ شَرِكَةٍ عَقَّارِيَّةٍ أَنْ يَشْتَرِيَ أَرْضًا صَالِحَةً لِلْبِنَاءِ، فَسَحَبَ مُدَّخَرَاتِهِ مِنَ الْبَنْكِ وَسَاهَمَتْ زَوْجَتُهُ بِمَبْلَغٍ قَدْرُهُ 6500 د، فَتَحَصَّلَ عَلَى 16200 د وَهْوَ مَا يُمَثِّلُ $\frac{3}{8}$ مِنْ قِيمَةِ ثَمَنِ الأَرْضِ.	
	التَّعْلِيمَةُ 1 : أُمَثِّلُ بِمُخَطَّطٍ الْعَدَدَ الْكَسْرِيَّ الَّذِي يُمَثِّلُ الْمَبْلَغَ الْمُتَوَفِّرَ.	
	.....	
	.....	
معـ1	.....	0,5
	.....	
	.....	
	التَّعْلِيمَةُ 2 : مَا هُوَ الثَّمَنُ الْجُمْلِيُّ لِلأَرْضِ بِالدّ ؟	
	.....	
معـ1	.....	0,5
	.....	0,5
معـ2	.....	0,5
	.....	
	السَّنَدُ 2 : اِقْتَرَضَ الْمُوَظَّفُ الْمَبْلَغَ الْبَاقِي مِنَ الْبَنْكِ الَّذِي يَتَعَامَلُ مَعَهُ لِيُوَفِّرَ كَامِلَ ثَمَنِ الأَرْضِ.	
	التَّعْلِيمَةُ 1 : أَحْسُبُ قِيمَةَ الْمَبْلَغِ الْمُقْتَرَضِ مِنَ الْبَنْكِ بِالدّ ؟	
معـ2	.....	0,5
	.....	

www.najahni.tn

.....

.....

.....

السَّنَدُ 3 : مَنَحَ الْبَنْكُ الْمُوَظَّفَ الْمَبْلَغَ الْمُقْتَرَضَ بِفَائِضٍ نِسْبَتُهُ 6 % عَلَى أَنْ يُسَدِّدَ أَقْسَاطًا شَهْرِيَّةً عَلَى امْتِدَادِ 60 شَهْرٍ.

التَّعْلِيمَةُ 1 : اِبْحَثْ عَنْ مِقْدَارِ الْقِسْطِ الْوَاحِدِ بِالدّ ؟ 0,5 معـ1

..... 0,5 معـ2

..... 0,5

..... 0,5

..... 0,5 معـ3

..... 0,5

التَّعْلِيمَةُ 2 : اِبْحَثْ عَنْ قِيمَةِ الْمَبْلَغِ الَّذِي سَاهَمَ بِهِ الزَّوْجُ لِشِرَاءِ الْأَرْضِ بِطَرِيقَتَيْنِ ؟

● 0,5 معـ1

.....

..... 1 معـ5

● 1

..... 1

..... 1

التَّمْرِينُ 3 :

السَّنَدُ 1 : شَيَّدَتْ بَلَدِيَّةٌ نَافُورَةً عَلَى شَكْلٍ مُعَيَّنٍ وَسَطَ مَدِينَةٍ، فَتَحَ عَامِلٌ حَنَفِيَّةَ الْمَاءِ لِمَلْءِ النَّافُورَةِ. وَلَمَّا أَلْقَى نَظْرَةً عَلَى الْعَدَّادِ لَاحَظَ أَنَّ كَمِيَّةَ الْمَاءِ فِي النَّافُورَةِ سِعَتُهَا 1200ل وَهُوَ مَا يُمَثِّلُ $\frac{3}{18}$ مِنْ سِعَةِ النَّافُورَةِ.

التَّعْلِيمَةُ 1 : أَبْحَثْ بِاللِّتْرِ عَنْ كَمِيَّةِ الْمَاءِ بِالنَّافُورَةِ لَمَّا بَلَغَتْ حُدُودَ $\frac{5}{6}$ مِنْ سِعَتِهَا مَاءً ؟

..... معـ1

..... 0,5

..... 0,5 معـ2

..... 0,5

.....

www.najahni.tn

	التَّعْلِيمَةُ 2 : مَا هُوَ الْوَقْتُ اللَّازِمُ لِضَخِّ 30 هل مِنَ الْمَاءِ، إِذَا عَلِمْتَ أَنَّ الْحَنَفِيَّةَ تَضُخُّ 60ل مِنَ الْمَاءِ فِي الدَّقِيقَةِ ؟ أَسْتَعِينُ بِرَسْمٍ بَيَانِيٍّ.	
معـ1	.....	0,5
معـ3	.....	0,5
معـ2	.....	0,5
	.....	0,5
	التَّعْلِيمَةُ 3 : أَرْسُمُ مُعَيَّنًا (أ ب ج د) يُمَثِّلُ تَصْمِيمًا لِلنَّافُورَةِ مَعَ الْعِلْمِ أَنَّ [أ ج] = 6 صم وَ [ب د] = 3 صم.	
معـ4		1
		1
		1

جَدْوَلُ إِسْنَادِ الْأَعْدَادِ

الْمَعَايِيرُ / مُسْتَوَيَاتُ التَّمَلُّكِ	مَعَايِيرُ الْحَدِّ الْأَدْنَى					التَّمَيُّزُ
	معـ1	معـ2		معـ3	معـ4	معـ5
اِنْعِدَامُ التَّمَلُّكِ	0	0		0	0	0
التَّمَلُّكُ دُونَ الْأَدْنَى	0,5 ⋮ 1 ⋮ 1,5	0,5 ⋮ 1 ⋮ 1,5		0,5	1	1
التَّمَلُّكُ الْأَدْنَى	2	2 ⋮ 2,5 ⋮ 3		1	2	2 ⋮ 3
التَّمَلُّكُ الْأَقْصَى	2,5 ⋮ 3	3,5 ⋮ 4 ⋮ 4,5		1,5	3	4

www.najahni.tn

نجّحني

امْتِحَانَات جِسْر النَّجَاح

الْـمَادَّة : رِيَاضِيَات (حِسَابٌ ذِهْنِيٌّ) الْـمُسْتَوَى : السَّنَة السَّادِسَة	اِخْتِبَار نِهَايَة السُّدَاسِي الثَّانِي عَدَد : 3	الاسْم : ..... اللَّقَب : ..... الْقِسْم : .....

التَّمْرِينُ عَدَدُ 1 :

ع / ر	التَّعْلِيمَةُ	إِجَابَةُ التِّلْمِيذِ(ة)	الْعَدَدُ الْمُسْنَدُ	النِّقَاطُ
1 -	مَا هُوَ بَاقِي قِسْمَةِ 146 عَلَى 3 ؟	.....	.....	0,5
2 -	أَكْتُبُ عَدَدًا عَشْرِيًّا مَحْصُورًا بَيْنَ الْعَدَدَيْنِ : 7,01 < ..... < 7,03.	.....	.....	0,5
3 -	أُتَـمِّمُ بِالْعَدَدِ الْمُنَاسِبِ : 0,6 + ... = 1.	.....	.....	0,5
4 -	أُقَارِنُ بَيْنَ الْعَدَدَيْنِ الْكَسْرِيَّيْنِ : $\frac{5}{7}$. $\frac{5}{4}$	.....	.....	0,5
5 -	أَزِيدُ الرَّقْمَ الْمُنَاسِبَ إِلَى الْعَدَدِ لِيَكُونَ مُضَاعَفًا لِـ 9 : 6 . 42	.....	.....	0,5
6 -	أَوْجِدْ 25 % مِنْ 120 د.	.....	.....	0,5
7 -	أَكْتُبُ مُكَمِّلَ $\frac{3}{10}$ م إِلَى 1 م.	.....	.....	0,5
8 -	أُنْجِزُ الْعَمَلِيَّةَ : 6,5 X 0,1 = ...	.....	.....	0,5

من 0 إلى 4

www.najahni.tn

الْـمَادَّة : رِيَاضِيَات الْـمُسْتَوَى : السَّنَة السَّادِسَة	اِخْتِبَار نِهَايَة السُّدَاسِي الثَّانِي عَدَد : 3	الْاسْم : ..... اللَّقَب : ..... الْقِسْم : .....

الْمَعَايِيرُ	الْأَنْشِطَةُ	النِّقَاطُ الْمُسْنَدَةُ
	التَّمْرِينُ عَدَدُ 2 :	
	السَّنَدُ 1 : اِشْتَرَتْ وِكَالَةٌ عَقَّارِيَّةٌ لِلسُّكْنَى قِطْعَةَ أَرْضٍ مُمَثَّلَةً عَلَى تَصْمِيمٍ سُلَّمُهُ $\frac{1}{2500}$ بِشِبْهِ مُنْحَرِفٍ قَائِمٍ طُولُ قَاعِدَتِهِ الْكُبْرَى 8 صم، وَقَاعِدَتُهُ الصُّغْرَى 6 صم وَقِيسُ ارْتِفَاعِهِ 4,8 صم.	
معـ1	**التَّعْلِيمَةُ 1 : أَحْسُبُ ثَمَنَ شِرَاءِ قِطْعَةِ الْأَرْضِ إِذَا كَانَ ثَمَنُ الْآرِ الْوَاحِدِ 12000 د.**	0,5
معـ2ب	.....	0,25
	.....	0,25
معـ2أ	.....	0,25
	.....	0,5
معـ3	.....	0,5
	.....	0,25
	التَّعْلِيمَةُ 2 : أَبْنِي مِثَالًا لِقِطْعَةِ الْأَرْضِ وَأَتْرُكُ آثَارَ الْبِرْكَارِ عَلَى الْوَرَقَةِ.	
معـ4		0,5 0,5 0,5
	السَّنَدُ 2 : تَضَمَّنَ مِثَالُ تَهْيِئَةِ الْأَرْضِ تَخْصِيصَ 30 % مِنْ مِسَاحَتِهَا لِإِقَامَةِ مَشَارِيعَ اِقْتِصَادِيَّةٍ وَثَقَافِيَّةٍ. - تَرْكُ 54 آرًا وَنِصْفًا مِنْ مِسَاحَتِهَا لِلطُّرُقَاتِ. - تَقْسِيمُ الْمِسَاحَةِ الْمُتَبَقِّيَةِ إِلَى قِطَعِ أَرْضٍ صَالِحَةٍ لِبِنَاءِ مَسَاكِنَ تَمْسَحُ الْقِطْعَةُ الْوَاحِدَةُ 250م^2.	
معـ5	**التَّعْلِيمَةُ 1 : أَبْحَثُ عَنْ عَدَدِ الْمَقَاسِمِ الْمُخَصَّصَةِ لِبِنَاءِ الْمَسَاكِنِ.**	1 1 1
	.....	1
معـ3	.....	0,25

www.najahni.tn

.....

.....

.....

التَّمْرِينُ عَدَدُ 3 :

تَأَمَّلَ دَرَّاجٌ مَسَافَةَ السِّبَاقِ الَّتِي سَيَقْطَعُهَا عَلَى خَرِيطَةٍ سُلَّمُهَا $\frac{1}{120000}$ فَوَجَدَهَا مُمَثَّلَةً بِمُسْتَقِيمٍ طُولُهُ 42 صم. يُقَدَّرُ مُعَدَّلُ سُرْعَةِ الدَّرَّاجِ فِي مِثْلِ هَذِهِ السِّبَاقَاتِ بِـ 36 كم /س.

التَّعْلِيمَةُ 1 : حَدِّدْ سَاعَةَ انْطِلَاقِ السِّبَاقِ إِذَا كَانَ قَدْ أَدْرَكَ خَطَّ الْوُصُولِ عِنْدَ السَّاعَةِ الْوَاحِدَةِ بَعْدَ الزَّوَالِ. — معـ1

0,5 .....

0,5 .....

معـ2أ

.....

0,25 .....

معـ3

0,25 **التَّعْلِيمَةُ 2 : اِبْحَثْ عَنْ مُعَدَّلِ سُرْعَةِ دَرَّاجٍ ثَانٍ شَارَكَ فِي نَفْسِ السِّبَاقِ وَقَطَعَ الْمَسَافَةَ الْمُقَرَّرَةَ**

0,25 **فِي 1 س وَ30 دق.**

.....

.....

.....

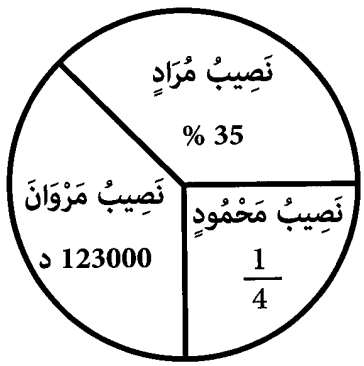

الْمَسْأَلَةُ :

السَّنَدُ 1 : فِي نِهَايَةِ السَّنَةِ تَقَاسَمَ ثَلَاثَةُ شُرَكَاءَ تِجَارِيِّينَ الْأَرْبَاحَ السَّنَوِيَّةَ الَّتِي حَقَّقَهَا مَشْرُوعُهُمْ كَمَا يَلِي :

- نَصِيبُ مُرَادٍ 35 % مِنْ قِيمَةِ الْمَرَابِيحِ.
- تَحَصَّلَ مَحْمُودٌ عَلَى $\frac{1}{4}$ الْمَرَابِيحِ.
- نَالَ مَرْوَانُ الْمَبْلَغَ الْبَاقِي وَقِيمَتُهُ : 123000 د.

التَّعْلِيمَةُ 1 : أَسْتَعِينُ بِالرَّسْمِ الْبَيَانِيِّ لِأَحْسُبَ نَصِيبَ كُلٍّ مِنْ مُرَادٍ وَمَحْمُودٍ مِنَ الْمَرَابِيحِ الَّتِي حَقَّقَهَا الْمَشْرُوعُ التِّجَارِيُّ بِالدِّينَارِ. — معـ1

0,5 .....

0,5 .....

معـ2أ

0,5 .....

0,5 .....

0,5 .....

www.najahni.tn

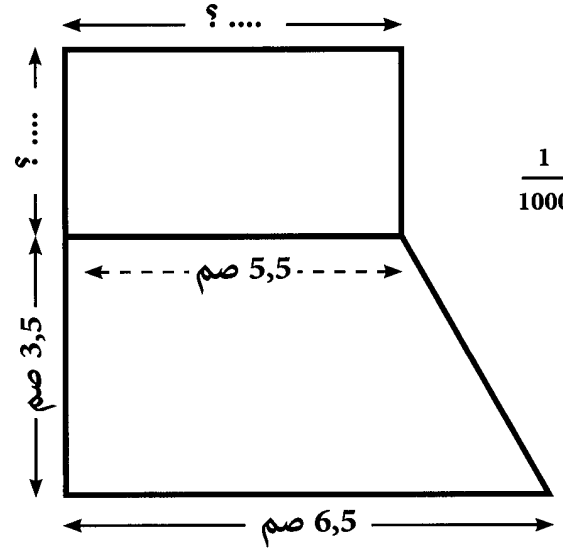

السَّنَدُ 2 : صَرَفَ مَرْوَانُ 60 % مِنْ جُمْلَةِ مَرَابِيحِهِ فِي شِرَاءِ قِطْعَةِ أَرْضٍ فِلَاحِيَّةٍ بِسِعْرٍ قَدْرُهُ 1800د لِلْآرِ الْوَاحِدِ وَهِيَ مُمَثَّلَةٌ عَلَى تَصْمِيمٍ سُلَّمُهُ $\frac{1}{1000}$ وِفْقَ الْمِثَالِ التَّالِي :

التَّعْلِيمَةُ 1 : أَحْسُبُ قَيْسَ مِسَاحَةِ الْأَرْضِ الَّتِي اشْتَرَاهَا مَرْوَانُ بِالْآرِ ثُمَّ بِالْمِ².

معـ2أ

0,5 .....

0,5 .....

معـ3

0,25 .....

التَّعْلِيمَةُ 2 : أَحْسُبُ قَيْسَ الْمِسَاحَةِ الْحَقِيقِيَّةِ الْمُمَثَّلَةِ بِشِبْهِ مُنْحَرِفٍ قَائِمٍ.

معـ2ب

0,25 .....

0,25 .....

0,25 .....

معـ2أ

0,5 .....

التَّعْلِيمَةُ 3 : اِبْحَثْ عَنْ قَيْسِ طُولِ الْأَرْضِ الْمُسْتَطِيلَةِ إِذَا عَلِمْتَ أَنَّ قَيْسَ عَرْضِهَا بِالْمِتْرِ أَصْغَرُ مُضَاعَفٍ مُشْتَرَكٍ لِـ 5 وَ 8.

معـ2أ

0,5 .....

0,5 .....

جَدْوَلُ إِسْنَادِ الْأَعْدَادِ

الْمَعَايِيرُ / مُسْتَوَيَاتُ التَّمَلُّكِ	مَعَايِيرُ الْحَدِّ الْأَدْنَى									التَّمَيُّزُ	
	معـ1	معـ2 أ			معـ 2ب		معـ3		معـ4	معـ5	
اِنْعِدَامُ التَّمَلُّكِ	0	0			0		0		0	0	
التَّمَلُّكُ دُونَ الْأَدْنَى	0,5	0,5	1	4,5	2	0,25	0,5	0,25	0,5	0,5	1
التَّمَلُّكُ الْأَدْنَى	1	2,5	3	3,5	4	0,75	1	0,75	1	2	3
التَّمَلُّكُ الْأَقْصَى	1,5	4,5	5	5,5	6	1,25	1,5	1,25	1,5	4	

الرِّيَاضِيَّات	الْحِسَاب الذِّهْنِيّ
$\frac{.}{16}$	$\frac{.}{4}$
$\frac{.}{20}$	

www.tajamat.tn

امْتِحَانَات جِسْر النَّجَاح

الْـمَادَّة : رِيَاضِيَات (حِسَابٌ ذِهْنِيٌّ) الْـمُسْتَوَى : السَّنَة السَّادِسَة	اِخْتِبَار نِهَايَة السُّدَاسِي الثَّانِي عَدَد : 4	الاسْم : ..... اللَّقَب : ..... الْقِسْم : .....

التَّمْرِينُ عَدَدُ 1 :

ع / ر	التَّعْلِيمَةُ	إِجَابَةُ التِّلْمِيذِ(ة)	الْعَدَدُ الْمُسْنَدُ	النِّقَاطُ
1 -	أَيُّ الْعَدَدَيْنِ الْكَسْرِيَّيْنِ أَكْبَرُ $\frac{7}{5}$ أَوْ $\frac{7}{6}$ ؟	.....	.....	0,5
2 -	أَحْصُرُ الْعَدَدَ 34 بَيْنَ مُضَاعَفَيْنِ مُتَتَالِيَيْنِ لِلْعَدَدِ 7.	.....	.....	0,5
3 -	حَوِّلْ 1,4 آر إِلَى الْمِتْرِ الْمُرَبَّعِ.	.....	.....	0,5
4 -	أُحَوِّلُ 1,7 ق إِلَى الْكغ.	.....	.....	0,5
5 -	أُحَوِّلُ 132 دَقِيقَةً إِلَى سَاعَاتٍ وَدَقَائِقَ.	.....	.....	0,5
6 -	أُكَمِّلُ بِالْعَدَدِ الْكَسْرِيِّ الْمُنَاسِبِ $\frac{5}{7} + 1 =$	.....	.....	0,5
7 -	أَحْسُبُ 42 : 100 = ...	.....	.....	0,5
8 -	أَحْسُبُ 12,75 : 10 = ...	.....	.....	0,5

من 0 إلى 4

www.najahni.tn

امْتِحَانَات جِسْر النَّجَاح

الْـمَادَّة : رِيَاضِيَات الْـمُسْتَوَى : السَّنَة السَّادِسَة	**اِخْتِبَار نِهَايَة السُّدَاسِي الثَّانِي** **عَدَد : 4**	الْاسْم : ..... اللَّقَب : ..... الْقِسْم : .....

الْمَعَايِيرُ	الْأَنْشِطَةُ	النِّقَاطُ الْمُسْنَدَةُ
	التَّمْرِينُ عَدَدُ 2 :	
	السَّنَدُ 1 : اِتَّفَقَ أَبَوَانِ عَلَى شِرَاءِ تِلْفَازٍ. سَاهَمَتِ الْأُمُّ بِـ 480 د وَدَفَعَ الْأَبُ الْمَبْلَغَ الْمُتَبَقِّيَ وَالَّذِي يُمَثِّلُ $\frac{3}{2}$ مَا دَفَعَتْهُ الْأُمُّ.	
	التَّعْلِيمَةُ : أَبْحَثُ عَنْ ثَمَنِ شِرَاءِ التِّلْفَازِ.	
معـ2	.....	0,5
	.....	0,5
معـ1	.....	0,5
	.....	
	السَّنَدُ 2 : أَرَادَ الْأَبَوَانِ دَفْعَ الْمَبْلَغِ بِالْحَاضِرِ فَمَنَحَهُمَا الْبَائِعُ تَخْفِيضًا بِـ 216 دِينَارًا. اِسْتَغَلَّ الْأَبَوَانِ الْفُرْصَةَ وَاشْتَرَيَا بِهَذَا الْمَبْلَغِ طَاوِلَةً لِلتِّلْفَازِ وَجِهَازًا لَاقِطًا لِلْقَنَوَاتِ.	
	التَّعْلِيمَةُ 1 : أَحْسُبُ النِّسْبَةَ الْمَائَوِيَّةَ لِلتَّخْفِيضِ.	
معـ2	.....	0,5
	.....	
	التَّعْلِيمَةُ 2 : أَحْسُبُ ثَمَنَ شِرَاءِ كُلٍّ مِنَ الْجِهَازِ اللَّاقِطِ وَالطَّاوِلَةِ عِلْمًا وَأَنَّ ثَمَنَ الطَّاوِلَةِ يَفُوقُ ثَمَنَ الْجِهَازِ اللَّاقِطِ بِـ 63,500 د.	
معـ2	.....	0,5
	.....	0,5
معـ1	.....	0,5
	التَّمْرِينُ عَدَدُ 3 :	
	السَّنَدُ 1 : بِمُنَاسَبَةِ مَعْرِضِ الْكِتَابِ، اِصْطَحَبَ أَبٌ اِبْنَهُ فِي رِحْلَةٍ إِلَى تُونِسَ. اِنْطَلَقَ الْأَبُ عَلَى السَّاعَةِ 10 وَ 45 دق صَبَاحًا وَوَصَلَ عَلَى السَّاعَةِ الْوَاحِدَةِ وَ 10 دق بَعْدَ الزَّوَالِ بِمُعَدَّلِ سُرْعَةٍ 72 كم /س بَعْدَ أَنْ تَوَقَّفَ لِقَضَاءِ بَعْضِ الشُّؤُونِ لِمُدَّةِ 15 دق.	

www.nalahi.tn

التَّعْلِيمَةُ : مَا هُوَ طُولُ الْمَسَافَةِ الْمَقْطُوعَةِ ؟

.....

.....

معـ2 0,5

..... 0,5

..... 0,5

.....

السَّنَدُ 2 : فِي الْمَعْرَضِ اِشْتَرَى الْابْنُ كِتَابًا عِلْمِيًّا وَ12 قِصَّةً مِنْ نَفْسِ السِّلْسِلَةِ. يُمَثِّلُ ثَمَنُ الْكِتَابِ الْعِلْمِيِّ $\frac{5}{8}$ مِنْ كَامِلِ الْمَبْلَغِ الْمَدْفُوعِ، وَيَبْلُغُ ثَمَنُ الْقِصَّةِ الْوَاحِدَةِ 1,350 د.

التَّعْلِيمَةُ : أَبْحَثُ عَنْ ثَمَنِ شِرَاءِ الْكِتَابِ الْعِلْمِيِّ.

.....

معـ2 0,5

معـ1 0,5

..... 0,5

.....

الْمَسْأَلَةُ :

السَّنَدُ 1 : قَرَّرَ مُسْتَثْمِرٌ بَعْثَ مَشْرُوعٍ فِلَاحِيٍّ فَاشْتَرَى قِطْعَةَ أَرْضٍ عَلَى شَكْلِ شِبْهِ مُنْحَرِفٍ قَيْسُ قَاعِدَتِهَا الْكُبْرَى بِالْمِتْرِ 84 وَقَيْسُ الْقَاعِدَةِ الصُّغْرَى بِالْمِتْرِ 48 وَقَيْسُ الْارْتِفَاعِ بِالْمِتْرِ 60 بِـ10,500 د الْمِتْرُ الْمُرَبَّعُ الْوَاحِدُ. يُمَثِّلُ ثَمَنُ شِرَاءِ الْأَرْضِ 40 % مِنْ كُلْفَةِ الْمَشْرُوعِ.

التَّعْلِيمَةُ : أَحْسُبُ ثَمَنَ شِرَاءِ الْأَرْضِ.

أَحْسُبُ كُلْفَةَ كَامِلِ الْمَشْرُوعِ.

.....

معـ2 0,5

..... 0,5

معـ5 1

.....

السَّنَدُ 2 : أَقَامَ هَذَا الْمُسْتَثْمِرُ اسْطَبْلًا عَلَى قِطْعَةِ الْأَرْضِ، وَاشْتَرَى 7 بَقَرَاتٍ. يُمَثِّلُ ثَمَنُ شِرَاءِ الْأَبْقَارِ $\frac{1}{4}$ مِنْ تَكَالِيفِ بِنَاءِ الْاسْطَبْلِ.

www.najahi.tn

التَّعْلِيمَةُ : أَبْحَثُ عَنْ ثَمَنِ شِرَاءِ الْبَقَرَةِ الْوَاحِدَةِ.

.....

1 .....

1 ..... معـ5

1 .....

.....

.....

التَّعْلِيمَةُ : أَرْسُمُ مِثَالًا لِقِطْعَةِ الْأَرْضِ (أ،ب،ج،د) حَسَبَ السُّلَّمِ $\frac{1}{1200}$ مَعَ الْعِلْمِ أَنَّ الزَّاوِيَةَ [أب، ب ج] تَقِيسُ 60 %.

0,5 .....

0,5 ..... معـ3

0,5 .....

0,5 ..... معـ2

0,5 .....

0,5 الرَّسْمُ

0,5

0,5 معـ4

0,5

جَدْوَلُ إِسْنَادِ الْأَعْدَادِ

الْمَعَايِيرُ / مُسْتَوَيَاتُ التَّمَلُّكِ	مَعَايِيرُ الْحَدِّ الْأَدْنَى											التَّمَيُّزُ
	معـ1	معـ2									معـ3	معـ4	معـ5
اِنْعِدَامُ التَّمَلُّكِ	0	0									0	0	0
التَّمَلُّكُ دُونَ الْأَدْنَى	0,5	0,5	1	1,5	2	2,5	3	3,5	4	4,5	0,5	0,5	1,5
التَّمَلُّكُ الْأَدْنَى	1	5									1	1	3
التَّمَلُّكُ الْأَقْصَى	1,5	5,5		6		6,5		7		7,5	1,5	1,5	4

الرِّيَاضِيَّات	الْحِسَاب الذِّهْنِيّ
$\frac{.}{16}$	$\frac{.}{4}$
$\frac{.}{20}$	

www.najahni.tn

الْـمَادَّة : رِيَاضِيَات (حِسَابٌ ذِهْنِيٌّ) الْـمُسْتَوَى : السَّنَة السَّادِسَة	اِخْتِبَار نِهَايَة السُّدَاسِي الثَّانِي عَدَد : 5	الاسْم : ..... اللَّقَب : ..... الْقِسْم : .....

التَّمْرِينُ عَدَدُ 1 :

ع / ر	التَّعْلِيمَةُ	إِجَابَةُ التِّلْمِيذِ(ة)	الْعَدَدُ الْمُسْنَدُ	النِّقَاطُ
1 -	أَحْسُبُ 7,5 X 100	.....	.....	0,5
2 -	أَحْصُرُ الْعَدَدَ 3,60 بَيْنَ عَدَدَيْنِ عَشْرِيَّيْنِ بِاعْتِبَارِ رَقْمَيْنِ بَعْدَ الْفَاصِلِ.	.....	.....	0,5
3 -	أَحْسُبُ 24 : 0,01.	.....	.....	0,5
4 -	أَحْسُبُ طُولَ $\frac{1}{5}$ كم بِوِحْدَةِ الْمِتْرِ.	.....	.....	0,5
5 -	أُكَمِّلُ السَّطْحَ بِالْعَدَدِ الْمُنَاسِبِ $\frac{3}{21}$ X ... = 1	.....	.....	0,5
6 -	سَيَّارَةٌ مُعَدَّلُ سُرْعَتِهَا 80 كم /س. كَمْ تَقْطَعُ خِلَالَ 15 دق.	.....	.....	0,5
7 -	أُحَوِّلُ إِلَى الْهَا 5416 م^2.	.....	.....	0,5
8 -	أَحْسُبُ 125 + 19 = ...	.....	.....	0,5

من 0 إلى 4

www.najahni.tn

امْتِحَانَات جِسْر النَّجَاح

الْـمَادَّة : رِيَاضِيَات الْـمُسْتَوَى : السَّنَة السَّادِسَة	اِخْتِبَار نِهَايَة السُّدَاسِي الثَّانِي عَدَد : 5	الْاسْم : ..... اللَّقَب : ..... الْقِسْم : .....

الْمَعَايِيرُ	الْأَنْـــــشِطَةُ	النِّقَاطُ الْمُسْنَدَةُ
	التَّمْرِينُ عَدَدُ 2 :	
	السَّنَدُ 1 : تَبَرَّعَ أَحَدُ الْمُوَاطِنِينَ بِقِطْعَةِ أَرْضٍ عَلَى شَكْلِ مُتَوَازِي أَضْلَاعٍ طُولُ قَاعِدَتِهَا 5,1 دكم وَطُولُ ارْتِفَاعِهَا الْعَمُودِي عَلَى الْقَاعِدَةِ يُسَاوِي $\frac{1}{3}$ قَيْسِ طُولِ الْقَاعِدَةِ، وَذَلِكَ لِبَعْثِ مَدْرَسَةٍ ابْتِدَائِيَّةٍ.	
	التَّعْلِيمَةُ 1 : أَبْحَثُ عَنْ قَيْسِ مِسَاحَةِ الْأَرْضِ بِالْم^2 .	
	.....	
معـ1	.....	0,5
معـ3	.....	0,5
	.....	0,5
معـ2	.....	0,5
	.....	
	السَّنَدُ 2 : تَكَفَّلَتْ الْوِزَارَةُ بِبِنَاءِ : 4 قَاعَاتٍ مُتَلَاصِقَةٍ لِلتَّدْرِيسِ عَرْضُ الْقَاعَةِ 6 م وَطُولُ مُحِيطِ الْقَاعَاتِ 76 م.	
	- قَاعَةٍ لِلْإِعْلَامِيَّةِ وَمَكْتَبٍ لِلْمُدِيرِ مِسَاحَتُهُمَا مَعًا 1,05 دكم^2.	
	- مَجْمُوعَةٍ صِحِّيَّةٍ مِسَاحَتُهَا 40 م^2.	
	التَّعْلِيمَةُ 1 : أَسْتَعِينُ بِـمُخَطَّطٍ، وَأَبْحَثُ عَنْ مِسَاحَةِ الْقَاعَاتِ ؟	
	.....	
	.....	
معـ1	.....	0,5
	.....	0,5
معـ2	.....	
	.....	0,5
	.....	0,5
	.....	0,5

www.najahni.tn

التَّعْلِيمَةُ 2 : أَبْحَثُ عَنِ الْمِسَاحَةِ الْبَاقِيَةِ لِلسَّاحَةِ ؟

معـ1 .....
0,5 .....
معـ3 0,5 .....
0,5 .....
معـ2 0,5 .....

التَّعْلِيمَةُ 3 : مَا هِيَ الْمِسَاحَةُ الْمُخَصَّصَةُ لِقَاعَةِ الْإِعْلَامِيَّةِ مَعَ الْعِلْمِ أَنَّ مِسَاحَةَ مَكْتَبِ الْمُدِيرِ تُمَثِّلُ نِصْفَ مِسَاحَةِ قَاعَةِ الْإِعْلَامِيَّةِ ؟ أَسْتَعِينُ بِمُخَطَّطٍ ؟

.....
معـ1 .....
0,5 .....
معـ2 0,5 .....
.....

السَّنَدُ 3 : نَقَلَتْ الْوِزَارَةُ الْأَثَاثَ اللَّازِمَ إِلَى الْمَدْرَسَةِ عَلَى مَتْنِ شَاحِنَةٍ الَّتِي قَطَعَتْ مَسَافَةَ 150 كم بِمُعَدَّلِ سُرْعَةٍ 72 كم / س.

التَّعْلِيمَةُ 1 : أَبْحَثُ عَنِ الْوَقْتِ الْمُسْتَغْرَقِ فِي السَّيْرِ لِقَطْعِ هَذِهِ الْمَسَافَةِ بِالدَّقَائِقِ وَالسَّاعَاتِ؟

.....
معـ3 .....
0,5 .....
معـ2 0,5 .....
.....

السَّنَدُ 4 : رَصَدَتْ الْوِزَارَةُ مِقْدَارًا مَالِيًّا قَدْرُهُ : 540 000 د لِبِنَاءِ الْمَدْرَسَةِ وَتَجْهِيزِهَا.
فَاقَتْ كُلْفَةُ الْبِنَاءِ كُلْفَةَ التَّجْهِيزَاتِ بِـ 30 %.

التَّعْلِيمَةُ 1 : أَسْتَعِينُ بِمُخَطَّطٍ لِحَلِّ الْوَضْعِيَّةِ.

.....
معـ1 0,5 .....
.....
.....
.....

التَّعْلِيمَةُ 2 : مَا هُوَ الْمِقْدَارُ الْمُخَصَّصُ لِلْبِنَاءِ وَلِلتَّجْهِيزَاتِ بِطَرِيقَتَيْنِ مُخْتَلِفَتَيْنِ.

www.mlahlil.tn

الطَّرِيقَةُ الْأُولَى	الطَّرِيقَةُ الثَّانِيَةُ	
.....	.....	1
.....	.....	1
.....	.....	1
.....	.....	1

معـ5

التَّمْرِينُ عَدَدُ 3 :

السَّنَدُ 1 : تَوَسَّطَتْ سَاحَةَ الْمَدْرَسَةِ حَدِيقَةٌ عَلَى شَكْلِ شِبْهِ مُنْحَرِفٍ (أ ب ج د) أَبْعَادُهَا عَلَى التَّصْمِيمِ : الْقَاعِدَةُ الْكُبْرَى [أ د] = 6 صم ، [ب ج] الْقَاعِدَةُ الصُّغْرَى = 3 صم

الْإِرْتِفَاعُ [س ص] = 2,5 صم

التَّعْلِيمَةُ : اِبْنِ الشَّكْلَ مُسْتَعِينًا بِالْمُعْطَيَاتِ الْمُتَوَفِّرَةِ.

1

1

1

معـ5

جَدْوَلُ إِسْنَادِ الْأَعْدَادِ

الْمَعَايِيرُ / مُسْتَوَيَاتُ التَّمَلُّكِ	مَعَايِيرُ الْحَدِّ الْأَدْنَى					التَّمَيُّزُ	
	معـ1		معـ2		معـ3	معـ4	معـ5
اِنْعِدَامُ التَّمَلُّكِ	0		0		0	0	0
التَّمَلُّكُ دُونَ الْأَدْنَى	0,5	1	1,5	0,5	1	1,5	0,5	1	2
التَّمَلُّكُ الْأَدْنَى	2		2	2,5	3	1	2	3
التَّمَلُّكُ الْأَقْصَى	2,5	3	3,5	4	4,5	1,5	3	4

www.najahni.tn

امْتِحَانَات جِسْر النَّجَاح

الْـمَادَّة : رِيَاضِيَات (حِسَابٌ ذِهْنِيٌّ) الْـمُسْتَوَى : السَّنَة السَّادِسَة	اِخْتِبَار نِهَايَة السُّدَاسِي الثَّانِي عَدَد : 6	الاسْم : ..... اللَّقَب : ..... الْقِسْم : .....

التَّمْرِينُ عَدَدُ 1 :

ع / ر	التَّعْلِيمَةُ	إِجَابَةُ التِّلْمِيذِ(ة)	الْعَدَدُ الْمُسْنَدُ	النِّقَاطُ
1 -	أَبْحَثُ عَنْ جُذَاءِ : 16 X 11	.....	.....	0,5
2 -	مَا هُوَ بَاقِي قِسْمَةِ 439 عَلَى 5 ؟	.....	.....	0,5
3 -	مَا هُوَ أَصْغَرُ مُضَاعَفٍ مُشْتَرَكٍ لِلْعَدَدَيْنِ 6 وَ8 ؟	.....	.....	0,5
4 -	مَا هُوَ الْعَدَدُ الْعَشْرِيُّ الْمُتَكَوِّنُ مِنْ رَقْمَيْنِ فِي جُزْئِهِ الْعَشْرِيِّ وَيَسْبِقُ مُبَاشَرَةً 52,1 ؟	.....	.....	0,5
5 -	أَحْصُرُ الْعَدَدَ الْكَسْرِيَّ $\frac{9}{4}$ بَيْنَ عَدَدَيْنِ صَحِيحَيْنِ مُتَتَالِيَيْنِ.	.....	.....	0,5
6 -	مَا هُوَ مُكَمِّلُ 0,45 إِلَى 1 ؟	.....	.....	0,5
7 -	أُقَارِنُ بَيْنَ الْعَدَدَيْنِ الْكَسْرِيَّيْنِ $\frac{2}{3}$. $\frac{4}{6}$	.....	.....	0,5
8 -	أُنْجِزُ الْعَمَلِيَّةَ : 4,5 : 0,1 =	.....	.....	0,5

من 0 إلى 4

www.najahni.tn

امْتِحَانَات جِسْر النَّجَاح

الْـمَادَّة : رِيَاضِيَات الْـمُسْتَوَى : السَّنَة السَّادِسَة	اِخْتِبَار نِهَايَة السُّدَاسِي الثَّانِي عَدَد : 6	الاسْم : ..... اللَّقَب : ..... الْقِسْم : .....

الْمَعَايِيرُ	الأَنْشِطَةُ	النِّقَاطُ الْمُسْنَدَةُ
	التَّمْرِينُ عَدَدُ 2 :	
	السَّنَدُ 1 : عِنْدَ السَّاعَةِ 7 وَ15 دق صَبَاحًا، انْطَلَقَتْ حَافِلَةٌ فِي رِحْلَةٍ مَدْرَسِيَّةٍ إِلَى مَدِينَةِ الْقَيْرَوَانِ بِسُرْعَةٍ مُعَدَّلُهَا 72 كم / س. وَبَعْدَ قَطْعِهَا $\frac{3}{7}$ مِنَ الْمَسَافَةِ أَيْ مَا يُمَثِّلُ 84 كم تَوَقَّفَتْ بِمِنْطَقَةٍ أَثَرِيَّةٍ طِيلَةَ 2 س وَ30 دق.	
	التَّعْلِيمَةُ 1 : أَحْسُبُ سَاعَةَ مُغَادَرَةِ الْحَافِلَةِ لِلْمِنْطَقَةِ الأَثَرِيَّةِ.	
مع1	.....	0,5
	.....	0,25
مع3	.....	0,25
		0,25
	السَّنَدُ 2 : قَطَعَتْ الْحَافِلَةُ الْمَرْحَلَةَ الثَّانِيَةَ مِنَ الرِّحْلَةِ بِمُعَدَّلِ سُرْعَةِ 84 كم / س.	
	التَّعْلِيمَةُ 2 : أُحَدِّدُ سَاعَةَ وُصُولِ الْحَافِلَةِ إِلَى الْقَيْرَوَانِ.	0,5
مع2	.....	0,5
مع3	.....	0,25
	.....	0,25
	التَّمْرِينُ عَدَدُ 3 :	
	السَّنَدُ 1 : أَرَادَ مُوَظَّفٌ شِرَاءَ دَرَّاجَةٍ نَارِيَّةٍ جَدِيدَةٍ ثَمَنُهَا 2500 د، وَعِنْدَ اتِّصَالِهِ بِالْبَائِعِ أَعْلَمَهُ أَنَّ إِدَارَةَ الْقَمَارِقِ قَرَّرَتْ تَوْظِيفَ زِيَادَةٍ بِـ 2,5 % عَلَى ثَمَنِ الدَّرَّاجَةِ الْمُسْتَوْرَدَةِ.	
	التَّعْلِيمَةُ : أَحْسُبُ الثَّمَنَ الْجَدِيدَ لِلدَّرَّاجَةِ النَّارِيَّةِ.	
مع1	.....	0,5
مع2	.....	0,5
	.....	0,5
	السَّنَدُ 2 : عَدَّ الْمُوَظَّفُ مُدَّخَرَاتِهِ الْمَالِيَّةَ فَوَجَدَ أَنَّ الثَّمَنَ الْجَدِيدَ لِلدَّرَّاجَةِ يُمَثِّلُ $\frac{5}{3}$ مَا ادَّخَرَ فَدَفَعَ مَا تَجَمَّعَ بِالْحَاضِرِ وَسَدَّدَ الْمَبْلَغَ النَّاقِصَ وَمَا وُظِّفَ عَلَيْهِ مِنْ فَائِضٍ أَقْسَاطًا شَهْرِيَّةً بَلَغَتْ قِيمَتُهَا الْجُمْلِيَّةُ 1148 د.	
	التَّعْلِيمَةُ 1 : أَحْسُبُ النِّسْبَةَ الْمَائَوِيَّةَ لِلْفَائِضِ الْمُوَظَّفِ عَلَى الْمَبْلَغِ الْمَدْفُوعِ أَقْسَاطًا.	
مع2	.....	0,5
		0,5

www.najahni.tn

0,5 .....

0,5 .....

الْمَسْأَلَةُ :

السَّنَدُ 1 : قَرَّرَتْ تَعَاضُدِيَّةٌ فِلَاحِيَّةٌ تَنْوِيعَ نَشَاطِهَا فِي مَجَالِ تَرْبِيَةِ الْأَبْقَارِ وَتَصْنِيعِ الْحَلِيبِ، فَاشْتَرَتْ قِطْعَةَ أَرْضٍ مُسْتَطِيلَةٍ قَيْسُ مُحِيطِهَا 320 م وَقَيْسُ عَرْضِهَا $\frac{3}{5}$ قَيْسِ طُولِهَا وَذَلِكَ بِحِسَابِ 4000 د الْآرَ الْوَاحِدَ.

التَّعْلِيمَةُ 1 : أُخَطِّطُ بِرَسْمٍ بَيَانِيٍّ ثُمَّ أَحْسُبُ مِسَاحَةَ الْأَرْضِ :

معـ1

معـ2

..... 0,5

..... 0,5 0,5

..... 0,5 0,5

..... 0,5 0,5

..... 0,5 0,5

التَّعْلِيمَةُ 2 : أَبْحَثُ عَنْ ثَمَنِ شِرَاءِ الْأَرْضِ بِالدّ :

معـ3

..... 0,25

معـ2

..... 0,5

السَّنَدُ 2 : شَيَّدَتْ الشَّرِكَةُ عَلَى قِطْعَةِ الْأَرْضِ الَّتِي اشْتَرَتْهَا اسْطَبْلًا لِإِيوَاءِ الْأَبْقَارِ، وَمَعْمَلًا لِتَحْوِيلِ الْحَلِيبِ وَجَهَّزَتْهُ بِالْمُعِدَّاتِ اللَّازِمَةِ، فَمَثَّلَ ثَمَنُ شِرَاءِ الْأَرْضِ 16 % مِنْ كُلْفَةِ كَامِلِ الْمَشْرُوعِ.

التَّعْلِيمَةُ 1 : أَحْسُبُ قِيمَةَ تَكَالِيفِ الْبِنَاءَاتِ وَالتَّجْهِيزَاتِ. بِطَرِيقَتَيْنِ مُخْتَلِفَتَيْنِ.

معـ4

الطَّرِيقَةُ الْأُولَى	الطَّرِيقَةُ الثَّانِيَةُ	
.....	.....	1
.....	.....	1
.....	.....	

التَّعْلِيمَةُ 2 : أَحْسُبُ تَكْلُفَةَ كُلٍّ مِنَ الْبِنَاءَاتِ وَالتَّجْهِيزَاتِ بِطَرِيقَتَيْنِ إِذَا مَثَّلَتِ الْبِنَاءَاتُ $\frac{3}{7}$ مِنْ تَكَالِيفِ التَّجْهِيزَاتِ.

معـ4

الطَّرِيقَةُ الْأُولَى	الطَّرِيقَةُ الثَّانِيَةُ	
.....	.....	1
.....	.....	1
.....	.....	

www.najahni.tn

السَّنَدُ 3 أ : أُقِيمَ الْاسْطَبْلُ عَلَى قِطْعَةِ أَرْضٍ فِي شَكْلِ مُعَيَّنٍ (أ ب ج د) قَيْسُ طُولِ ضِلْعِهِ 4 صم وَقَيْسُ فَتْحَةِ إِحْدَى زَوَايَاهُ 45°.

التَّعْلِيمَةُ 1 : اِبْنِ مِثَالًا لِلْاسْطَبْلِ.

معـ4 ⌊ — 0,5

السَّنَدُ 3 ب : أُقِيمَ الْمَعْمَلُ عَلَى قِطْعَةٍ فِي شَكْلِ شِبْهِ مُنْحَرِفٍ (س ص كـ هـ) قَائِمٍ فِي «س».

- طُولُ قَاعِدَتِهِ الْكُبْرَى [س ص] = 7 صم
- طُولُ قَاعِدَتِهِ الصُّغْرَى [كـ هـ] = 5 صم

قَيْسُ ارْتِفَاعِهِ [كـ و] = 3,5 صم

التَّعْلِيمَةُ 2 : اِبْنِ تَصْمِيمًا لِقِطْعَةِ الْأَرْضِ الَّتِي بُنِيَ عَلَيْهَا الْمَعْمَلُ.

معـ4 ⌊⌊⌊ — 0,5 — 0,5

جَدْوَلُ إِسْنَادِ الْأَعْدَادِ

الْمَعَايِيرُ / مُسْتَوَيَاتُ التَّمَلُّكِ	مَعَايِيرُ الْحَدِّ الْأَدْنَى									التَّمَيُّزُ	
	معـ1	معـ2			معـ3			معـ4	معـ5		
اِنْعِدَامُ التَّمَلُّكِ	0	0			0			0	0		
التَّمَلُّكُ دُونَ الْأَدْنَى	0,5	0,5	1	1,5	2	2,5	0,25	0,5	0,5	1	
التَّمَلُّكُ الْأَدْنَى	1	3	3,5	4	4,5	5	0,75	1	1	2	3
التَّمَلُّكُ الْأَقْصَى	1,5	5,5	6	6,5	7	7,5	1,25	1,5	1,5	4	

الرِّيَاضِيَّات	الْحِسَاب الذِّهْنِيّ
$\frac{.}{16}$	$\frac{.}{4}$
$\frac{.}{20}$	

www.najahni.tn

امْتِحَانَات جِسْر النَّجَاح

الْـمَادَّة : الْإِيقَاظُ الْعِلْمِيُّ الْـمُسْتَوَى : السَّنَة السَّادِسَة	اِخْتِبَار نِهَايَة السُّدَاسِي الثَّانِي عَدَد : 1	الْاسْم : ..... اللَّقَب : ..... الْقِسْم : .....

الْمَعَايِيرُ	الْأَنْشِطَةُ	النِّقَاطُ الْمُسْنَدَةُ
	السَّنَدُ 1 : قَبْلَ الْخُرُوجِ قَامَ الْمُعَلِّمُ بِالتَّجَارِبِ التَّالِيَةِ مَعَ تَلَامِيذِهِ.	
	التَّعْلِيمَةُ 1 : أُكَمِّلُ بِـمَا يُنَاسِبُ : تَأْثِيرٌ حَرَارِيٌّ - تَأْثِيرٌ مِغْنَاطِيسِيٌّ - تَأْثِيرٌ كِيمِيَائِيٌّ	
معـ1	تَأْثِيرٌ ..... تَأْثِيرٌ ..... تَأْثِيرٌ	
	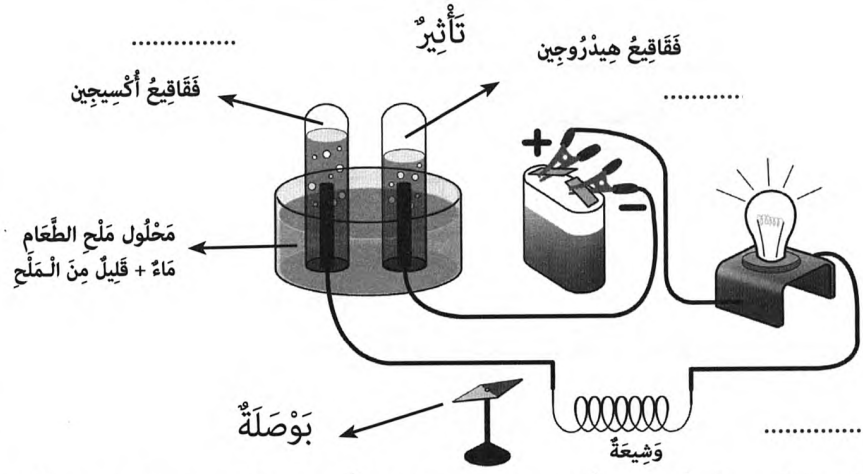	1 1 1
	التَّعْلِيمَـةُ 2 : غَـيَّرَ الْمُعَلِّـمُ قُطْبَـيْ الْبَطَّارِيَّـةِ. أُبَـيِّنُ مَـا سَـيَحْصُلُ وَأُكَمِّـلُ الْأَسْـمَاءَ النَّاقِصَـةَ وَأَرْسُـمُ الْبَوْصَلَـةَ :	
	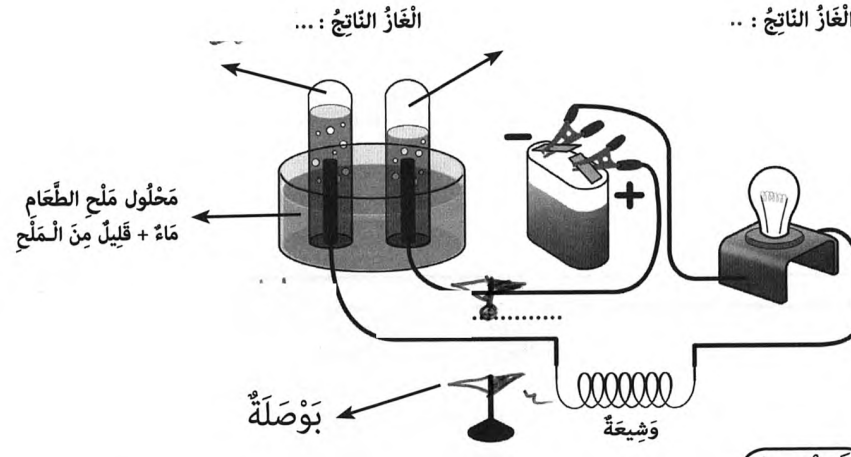	
	الْجَوَابُ :	
معـ1	• الْفَانُوسُ يُضِيءُ / لَا يُضِيءُ	
	لِأَنَّهُ	1 1
معـ2	• الْبَوْصَلَةُ يَتَغَيَّرُ اتِّجَاهُهَا / لَا يَتَغَيَّرُ اتِّجَاهُهَا	
	لِأَنَّ	1 1

www.najahni.tn

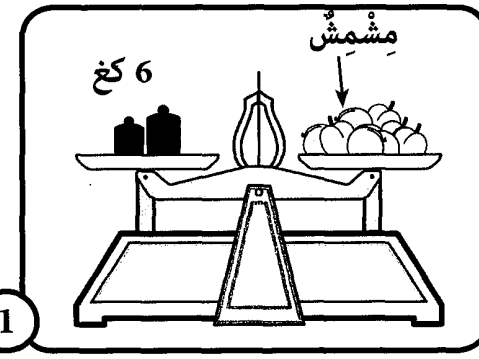

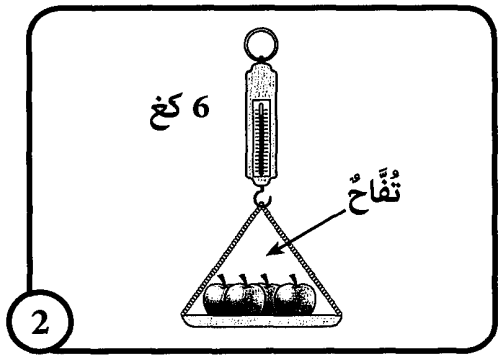

السَّنَدُ 2 : اِنْتَهَتْ الْحِصَّةُ الدِّرَاسِيَّةُ، فَخَرَجَ خَلِيلٌ، وَأَمَامَ الْمَدْرَسَةِ وَجَدَ أَبَاهُ يَتَرَقَّبُهُ وَسَارَا مَعًا نَحْوَ الْمَنْزِلِ. فِي الطَّرِيقِ رَأَى الْأَبُ بَائِعًا مُتَجَوِّلًا فَاشْتَرَى مِنْهُ تُفَّاحًا وَمِشْمِشًا.

التَّعْلِيمَةُ 3 : أَتَصَوَّرُ لَوْ قُمْنَا بِنَفْسِ عَمَلِيَّةِ الْوَزْنِ عَلَى سَطْحِ الْقَمَرِ مَاذَا يَحْصُلُ، وَلِمَاذَا ؟

معـ1 **الصُّورَةُ الْأُولَى :** 1

..... 1

معـ2 **الصُّورَةُ الثَّانِيَةُ :** 1

..... 1

السَّنَدُ 3 : فِي الْمَنْزِلِ حَضَّرَتْ الْأُمُّ الطَّعَامَ، وَدَعَتْهُمَا لِلْغَدَاءِ فَلَبَّى الْأَبُ الدَّعْوَةَ، وَلَكِنَّ خَلِيلًا أَخْبَرَهَا عَنْ عَدَمِ رَغْبَتِهِ فِي الْأَكْلِ. فَأَلَحَّتْ الْأُمُّ عَلَيْهِ وَبَيَّنَتْ لَهُ فَائِدَةَ الْوَجَبَاتِ الْغِذَائِيَّةِ الْمُتَوَازِنَةِ لِلْجِسْمِ.

وَاصَلَتْ الْأُمُّ كَلَامَهَا، وَهِيَ تَقُولُ : « كُلُّ مَجْمُوعَةٍ غِذَائِيَّةٍ تُوَفِّرُ عَنَاصِرَ غِذَائِيَّةً تُسَاعِدُ عَلَى تَوْفِيرِ السَّلَامَةِ لِجِسْمِ الْإِنْسَانِ.»

التَّعْلِيمَةُ 4 : أُكَمِّلُ بِمَا يُنَاسِبُ :

هَذِهِ الْمَجْمُوعَةُ الْغِذَائِيَّةُ تُوَفِّرُ لِلْجِسْمِ عَنَاصِرَ غِذَائِيَّةً تَتَمَثَّلُ فِي ..... وَتُسَاعِدُ هَذِهِ الْعَنَاصِرُ الْغِذَائِيَّةُ عَلَى تَوْفِيرِ السَّلَامَةِ لِجِسْمِ الْإِنْسَانِ لِأَنَّهَا	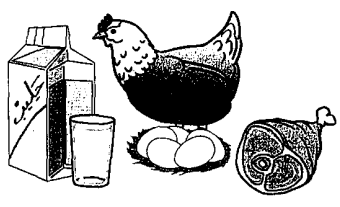
هَذِهِ الْمَجْمُوعَةُ الْغِذَائِيَّةُ تُوَفِّرُ لِلْجِسْمِ عَنَاصِرَ غِذَائِيَّةً تَتَمَثَّلُ فِي ..... وَتُسَاعِدُ هَذِهِ الْعَنَاصِرُ الْغِذَائِيَّةُ عَلَى تَوْفِيرِ السَّلَامَةِ لِجِسْمِ الْإِنْسَانِ لِأَنَّهَا	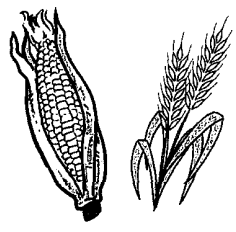 حُبُوبٌ

معـ1 ☐ 1

معـ2 ☐ 1

معـ1 ☐ 1

معـ2 ☐ 1

السَّنَدُ 4 : وَاصَلَتْ الْأُمُّ كَلَامَهَا قَائِلَةً أَنَّ الَّذِي لَا يَتَنَاوَلُ الْأَغْذِيَةَ الْغَنِيَّةَ بِالْحَدِيدِ يُصَابُ بِالْكُسَاحِ.

التَّعْلِيمَةُ 5 : أُعِيدُ كِتَابَةَ الْإِفَادَةِ وَأُصْلِحُ الْخَطَأَ.

معـ3 ☐ 1

..... 1

www.najahni.tn

.....

السَّنَدُ 5 : تَـمَعَّنَ خَلِيـلٌ فِي كَلَامِ أُمِّـهِ جَيِّـدًا ثُـمَّ أَقْبَـلَ مُسْرِعًـا لِتَنَـاوُلِ غِذَائِـهِ وَهْـوَ يَقُـولُ :« نَعَـمْ... نَعَـمْ يَـا أُمِّـي لَقَـدْ أَخْبَرَنَـا الْمُعَلِّـمُ بِذَلِـكَ وَبَـيَّنَ لَنَـا أَنَّ لِلْغِـذَاءِ عَلَاقَـةٌ بِالسِّـنِّ وَنَـوْعِ الْعَمَـلِ.

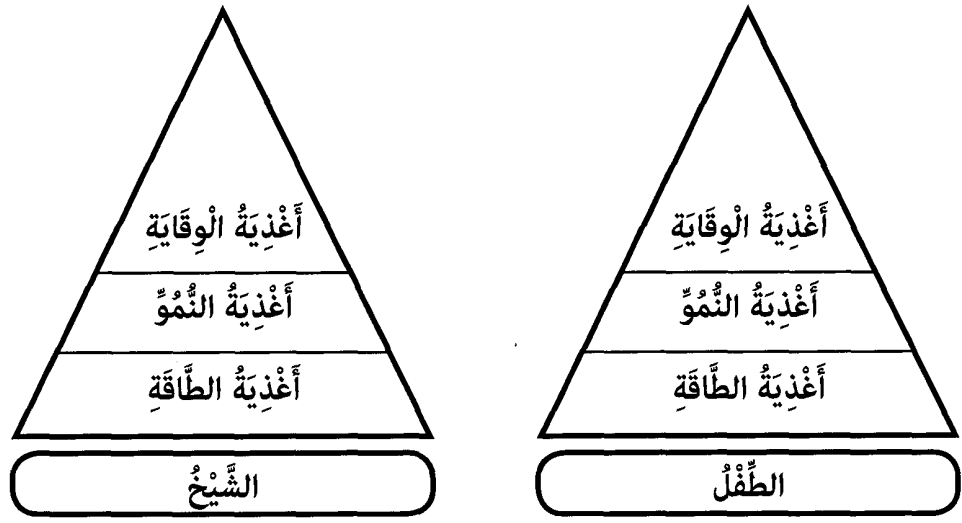

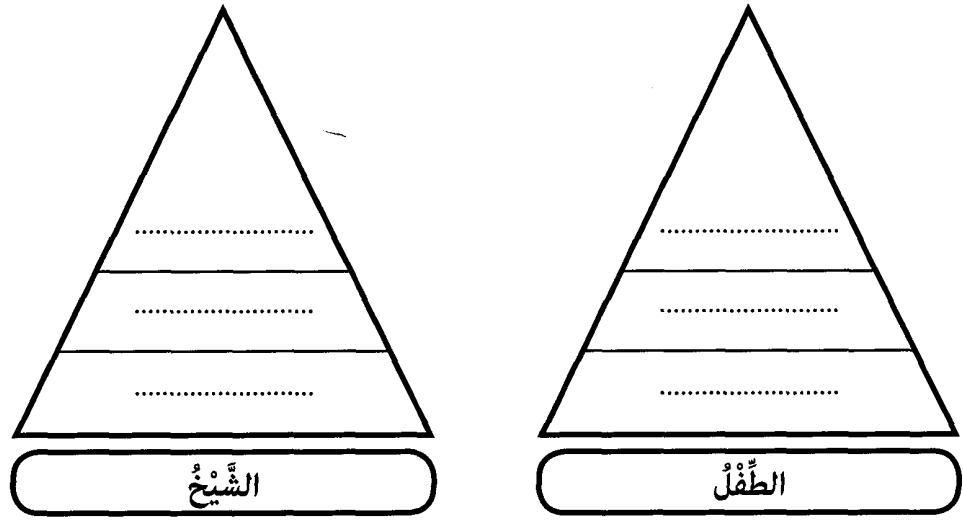

التَّعْلِيمَةُ 6 : أَتَأَمَّلُ هَرَمَيْ التَّغْذِيَةِ الْخَاصَّيْنِ بِالْأَطْفَالِ وَالشُّيُوخِ وَأُصْلِحُ الْخَطَأَ إِنْ وُجِدَ.

معـ3

2

2

جَدْوَلُ إِسْنَادِ الْأَعْدَادِ

الْمَعَايِيرُ / مُسْتَوَيَاتُ التَّمَلُّكِ	مَعَايِيرُ الْحَدِّ الْأَدْنَى		التَّمَيُّزُ
	معـ1	معـ2	معـ3
اِنْعِدَامُ التَّمَلُّكِ	0	0	0
التَّمَلُّكُ دُونَ الْأَدْنَى	1 ⋮ 2 ⋮ 3 ⋮ 4 ⋮ 5	1 ⋮ 2 ⋮ 3	1
التَّمَلُّكُ الْأَدْنَى	6	4	3
التَّمَلُّكُ الْأَقْصَى	7 ⋮ 8 ⋮ 9	5 ⋮ 6	5

$\frac{.}{20}$

www.najahni.tn

امْتِحَانَات جِسْر النَّجَاح

الْـمَادَّة : الْإِيقَاظُ الْعِلْمِيُّ الْـمُسْتَوَى : السَّنَة السَّادِسَة	اِخْتِبَار نِهَايَة السُّدَاسِي الثَّانِي عَدَد : 2	الْاسْم : ..... اللَّقَب : ..... الْقِسْم : .....

الْمَعَايِيرُ	الْأَنْشِطَةُ	النِّقَاطُ الْمُسْنَدَةُ
	السَّنَدُ 1 : أَزْهَرَتْ أَشْجَارُ الْغَابَةِ فِي فَصْلِ الرَّبِيعِ، وَعَشَّشَتْ بِهَا الطُّيُورُ.	
	التَّعْلِيمَةُ 1 : أُجِيبُ بِـ «صَوَابٌ» أَوْ «خَطَأٌ» فِي الْخَانَةِ الْمُنَاسِبَةِ.	
معـ1أ	- الْغَابَةُ وَسَطٌ بِيئِيٌّ تَتَوَفَّرُ بِهِ عَنَاصِرُ حَيَّةٌ لَا غَيْرَ. ←	1
	- يَتَكَوَّنُ الْوَسَطُ الْبِيئِيُّ مِنْ عَنَاصِرَ حَيَّةٍ وَأُخْرَى غَيْرُ حَيَّةٍ. ←	1
	- النَّبَاتُ هُوَ مَصْنَعُ الْغِذَاءِ فِي النِّظَامِ الْبِيئِيِّ. ←	1
	التَّعْلِيمَةُ 2 : أَتَأَمَّلُ الرَّسْمَ وَأَكْتُبُ الْاسْمَ الْمُنَاسِبَ أَمَامَ كُلِّ سَهْمٍ.	
معـ1أ	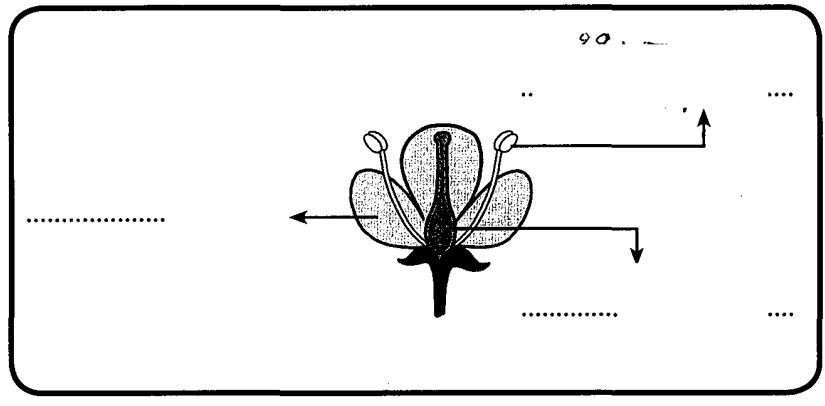	1 1 1
	التَّعْلِيمَةُ 3 : أُصْلِحُ الْخَطَأَ إِنْ وُجِدَ.	
معـ3	• تُوجَدُ حُبُوبُ الطَّلْعِ فِي الْمِدَقَّةِ وَتَنْمُو بَعْدَ التَّلْقِيحِ لِتَتَحَوَّلَ إِلَى ثَـمَرَةٍ.	
	.....	1
	السَّنَدُ 2 : كَثُرَ عَدَدُ الطُّيُورِ فِي الْغَابَةِ فِي فَصْلِ الرَّبِيعِ لِتَوَفُّرِ غِذَاءٍ.	
	التَّعْلِيمَةُ 4 : أَضَعُ الْعَلَامَةَ (x) فِي الْخَانَةِ الْمُنَاسِبَةِ وَأُعَلِّلُ.	

مِنْ عَنَاصِرِ الْوَسَطِ الْبِيئِيِّ	أَحْيَاءُ مُنْتِجَةٌ	مُسْتَهْلِكٌ مِنَ الدَّرَجَةِ الْأُولَى	مُسْتَهْلِكٌ مِنَ الدَّرَجَةِ الثَّانِيَةِ	التَّعْلِيلُ
نَبَاتٌ				
دُودَةٌ				
ضِفْدَعَةٌ				

معـ2أ

www.najahni.tn

السَّنَدُ 3 : قُرْبَ الْغَابَةِ، تُوجَدُ نَوَاعِيرُ عِمْلَاقَةٌ تَدُورُ مَرَاوِحُهَا بِالرِّيحِ لِتُوَلِّدَ طَاقَةَ الْكَهْرَبَاءِ.

التَّعْلِيمَةُ 5 : أُسَمِّي نَوْعَ التَّأْثِيرِ الْكَهْرَبَائِيِّ.

معـ1ب

- مُجَفِّفُ الشَّعْرِ : ⟵ 1
- الْجَرَسُ : ⟵ 1
- طِلَاءُ الْمَعَادِنِ : ⟵ 1

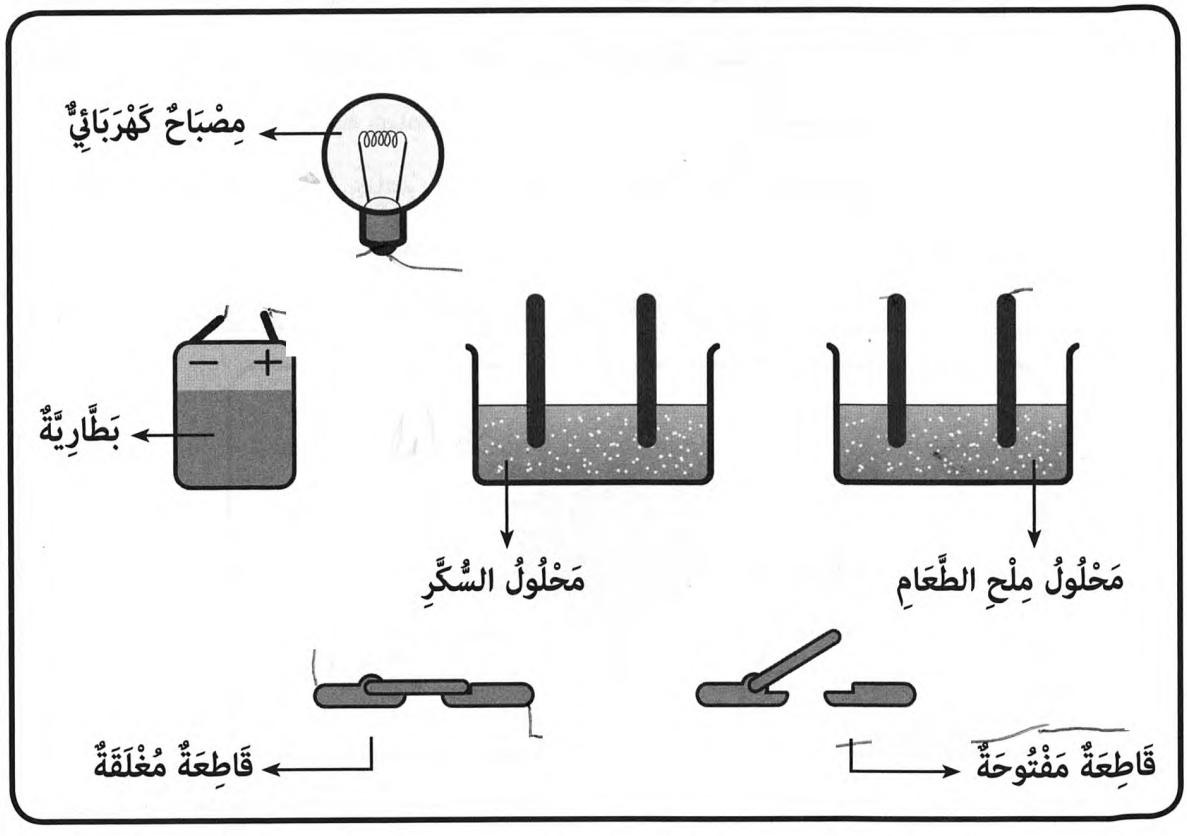

التَّعْلِيمَةُ 6 : أُكَمِّلُ رَبْطَ عَنَاصِرِ الدَّارَةِ الْكَهْرَبَائِيَّةِ لِيُضِيءَ الْمِصْبَاحُ وَيَظْهَرُ التَّأْثِيرُ الْكِيمِيَائِيُّ لِلتَّيَّارِ الْكَهْرَبَائِيِّ.

معـ3

1
1

السَّنَدُ 4 : تُوجَدُ فِي الطَّبِيعَةِ أَحْجَارٌ تَجْذِبُ بُرَادَةَ الْحَدِيدِ وَتُسَمَّى هَذِهِ الْأَحْجَارُ بِالْمِغْنَطِ الطَّبِيعِيِّ، وَتَمَكَّنَ الْإِنْسَانُ مِنَ الْحُصُولِ عَلَى مَغَانِطَ صِنَاعِيَّةٍ.

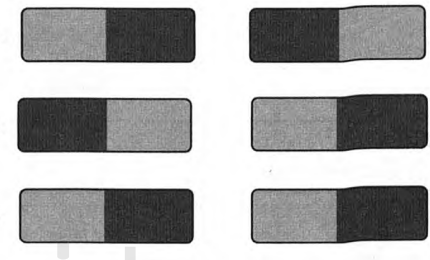

التَّعْلِيمَةُ 7 : أَكْتُبُ أَمَامَ كُلِّ تَجْرِبَةٍ (يَتَجَاذَبَانِ - يَتَنَافَرَانِ) **وَأُعَلِّلُ.**

معـ2ب

⟵ ..... لِأَنَّ 1

⟵ ..... لِأَنَّ 1

⟵ ..... لِأَنَّ 1

www.najahni.tn

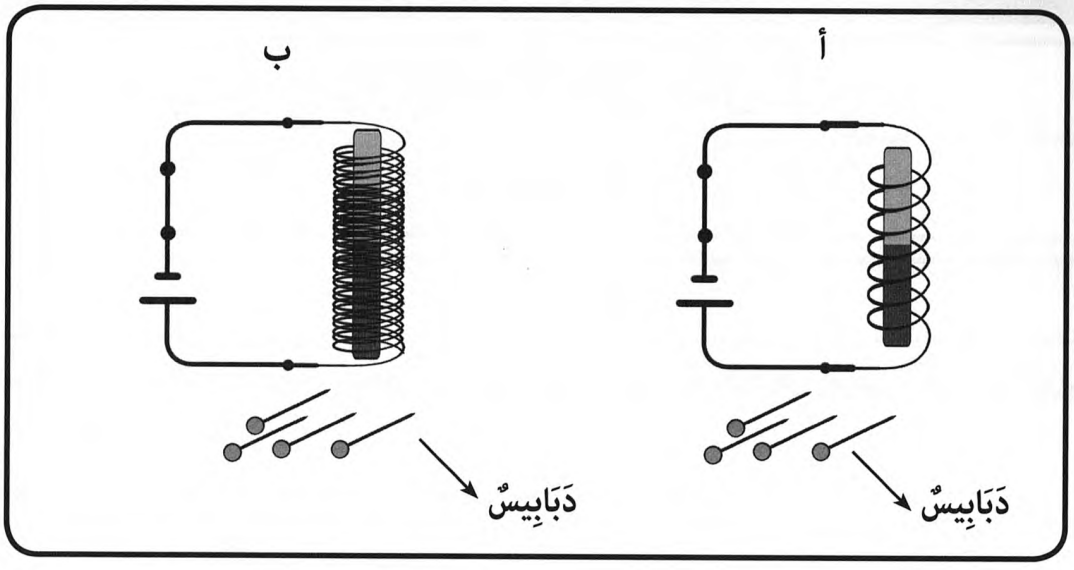

التَّعْلِيمَةُ 8 : أُفَسِّرُ مَا هُوَ الْكَهْرُمِغْنَاطِيسِ الْأَشَدُّ جَذْبًا لِلدَّبَابِيسِ.

أ-.. 1

ب-..... 1

.....

.....

.....

.....

معـ3

جَدْوَلُ إِسْنَادِ الْأَعْدَادِ

الْمَعَايِيرُ / مُسْتَوَيَاتُ التَّمَلُّكِ	مَعَايِيرُ الْحَدِّ الْأَدْنَى				التَّمَيُّزُ
	معـ1أ	معـ1ب	معـ2أ	معـ2ب	معـ3
اِنْعِدَامُ التَّمَلُّكِ (---)	0	0	0	0	0
التَّمَلُّكُ دُونَ الْأَدْنَى(+--)	1 ⋮ 2	1	1	1	1 ⋮ 2
التَّمَلُّكُ الْأَدْنَى (++-)	3 ⋮ 4	2	2	2	3 ⋮ 4
التَّمَلُّكُ الْأَقْصَى (+++)	5 ⋮ 6	3	3	3	5

www.najahni.tn

امْتِحَانَات جِسْر النَّجَاح

الْـمَادَّة : الْإِيقَاظُ الْعِلْمِيُّ الْـمُسْتَوَى : السَّنَة السَّادِسَة	اِخْتِبَار نِهَايَة السُّدَاسِي الثَّانِي عَدَد : 3	الْاسْم : ..... اللَّقَب : ..... الْقِسْم : .....

الْمَعَايِيرُ	الْأَنْشِطَةُ	النِّقَاطُ الْمُسْنَدَةُ
	السَّنَدُ 1 : زَارَتْ قَافِلَةٌ صِحِّيَّةٌ إِحْدَى الْقُرَى الدَّاخِلِيَّةِ النَّائِيَةِ لِفَحْصِ بَعْضِ الْأَعْرَاضِ الْمَرَضِيَّةِ الْمُثِيرَةِ لِقَلَقِ الْمُتَسَاكِنِينَ.	
	التَّعْلِيمَةُ 1 : أَكْتُبْ أَمَامَ كُلِّ عَرَضٍ مِنَ الْأَعْرَاضِ التَّالِيَةِ اسْمَ الْمَرَضِ :	
	• الشُّعُورُ بِآلَامٍ حَادَّةٍ فِي الظَّهْرِ يَصْحَبُهَا إِسْهَالٌ وَتَقَيُّؤٌ وَجَفَافُ الْجِلْدِ.	1
معـ1أ	• الْإِحْسَاسُ بِصُدَاعٍ وَحُمَّى وَآلَامٍ شَدِيدَةٍ فِي الْأَمْعَاءِ وَإِسْهَالٍ.	1
	• اِرْتِفَاعٌ فُجْئِيٌّ لِحَرَارَةِ الْجِسْمِ وَفِقْدَانُ شَهِيَّةِ الْأَكْلِ وَآلَامٌ فِي الْمَفَاصِلِ وَاصْفِرَارُ بَيَاضِ الْعَيْنَيْنِ.	1
	التَّعْلِيمَةُ 2 : أُسَجِّلُ ثَلَاثَةَ احْتِيَاطَاتٍ تُجَنِّبُنَا الْإِصَابَةَ بِالْأَمْرَاضِ الْمَذْكُورَةِ.	
معـ2ب	•	0,5
	•	0,5
	•	0,5
	السَّنَدُ 2 : عِنْدَ الْوُصُولِ انْبَهَرَ الْفَرِيقُ الصِّحِّيُّ بِمَشَاهِدِ الْأَشْجَارِ الْمُزْهِرَةِ وَأَسْرَابِ النَّحْلِ وَالْحَشَرَاتِ الْمُحَلِّقَةِ، لَعَلَّ صَابَةَ التُّفَّاحِ وَالْإِجَّاصِ سَتَكُونُ وَفِيرَةً هَذِهِ السَّنَةِ.	
	التَّعْلِيمَةُ 1 : فَسِّرْ سَبَبَ تَفَاؤُلِ الْفَرِيقِ الصِّحِّيِّ بِصَابَةٍ وَفِيرَةٍ.	
معـ2أ	.....	
	.....	1
	التَّعْلِيمَةُ 2 : أَتَأَمَّلُ رَسْمَ زَهْرَةِ التُّفَّاحِ وَأُسَجِّلُ أَسْمَاءَ الْأَجْزَاءِ النَّاقِصَةِ مِمَّا يَلِي : مَبِيضٌ - قَلَمٌ - مِئْبَرٌ	
	مَيْسَمٌ ..... 0,5 سَدَاةٌ بَتَلَةٌ 0,5 ..... 0,5 سَبَلَةٌ كَأْسٌ زَهْرَةُ تُفَّاحٍ	
معـ1ب		

www.najahni.tn

التَّعْلِيمَةُ 3 : أُصْلِحُ الْخَطَأَ إِنْ وُجِدَ.

• التَّأْبِيرُ هُوَ عَمَلِيَّةُ انْتِقَالِ حُبُوبِ الطَّلْعِ مِنْ مَيْسَمِ زَهْرَةٍ نَاضِجَةٍ إِلَى مِئْبَرِ زَهْرَةٍ مِنْ نَفْسِ النَّوْعِ. 0,5

.....

• الْمِدَقَّةُ هِيَ الْعُضْوُ الْأُنْثَوِيُّ فِي الزَّهْرَةِ. معـ3أ 0,5

.....

• تَتَحَوَّلُ كُلُّ بُوَيْضَةٍ مُخَصَّبَةٍ إِلَى ثَمَرَةٍ وَيَتَحَوَّلُ الْمَبِيضُ إِلَى بَذْرَةٍ. 0,5

.....

التَّعْلِيمَةُ 4 : أُصْلِحُ الْخَطَأَ فِي السِّلْسِلَةِ الْغِذَائِيَّةِ التَّالِيَةِ :

بَكْتِيرِيَا → عُصْفُورٌ → عُقَابٌ → تُوتٌ

..... → ..... → ..... → معـ3أ 0,5

التَّعْلِيمَةُ 5 : أُعَلِّلُ إِجَابَتِي :

..... معـ2أ

..... 1

السَّنَدُ 3 : إِثْرَ إِجْرَائِهِمْ الْفُحُوصَاتِ اللَّازِمَةَ لِتَلَامِيذِ الْمَدْرَسَةِ، كَشَفَ الْأَطِبَّاءُ عَنْ حَالَاتِ إِصَابَةٍ بِسُوءِ التَّغْذِيَةِ وَنَظَّمُوا حَمْلَةً تَوْعَوِيَّةً.

التَّعْلِيمَةُ 1 : أُكَمِّلُ بِكِتَابَةِ الْمَعْلُومَاتِ الْمُنَاسِبَةِ :

• وَجْبَةٌ غِذَائِيَّةٌ مُتَوَازِنَةٌ = حَسَاءٌ - ..... - 0,5

• يُسَبِّبُ نَقْصُ الْفِيتَامِينِ «ج» الْإِصَابَةَ بِمَرَضِ معـ2ب 0,5

• الْكُسَاحُ وَتَسَوُّسُ الْأَسْنَانِ مِنَ الْأَمْرَاضِ النَّاتِجَةِ عَنْ نَقْصِ الْفِيتَامِينِ « ..... » فِي الْجِسْمِ. 0,5

التَّعْلِيمَةُ 2 : أَصِلُ كُلَّ وَجْبَةٍ غِذَائِيَّةٍ بِمَنْ يَحْتَاجُهَا :

- وَجْبَةٌ غِذَائِيَّةٌ مُتَوَازِنَةٌ غَنِيَّةٌ بِالنَّشْوِيَّاتِ وَالدُّهْنِيَّاتِ وَالسُّكَّرِيَّاتِ. • • كِبَارُ السِّنِّ 0,5

- وَجْبَةٌ غِذَائِيَّةٌ مُتَوَازِنَةٌ غَنِيَّةٌ بِالْخُضْرَوَاتِ وَالْغِلَالِ • • طِفْلٌ صَغِيرٌ معـ1ب 0,5

- وَجْبَةٌ غِذَائِيَّةٌ مُتَوَازِنَةٌ غَنِيَّةٌ بِالزُّلَالِيَّاتِ • • عَامِلٌ بِالسَّاعِدِ. 0,5

السَّنَدُ 4 : سَاهَمَ أَفْرَادُ الْفَرِيقِ الصِّحِّيِّ فِي بَعْثِ نَادٍ عِلْمِيٍّ بِالْمَدْرَسَةِ وَجَهَّزُوهُ بِالْعَدِيدِ مِنَ الْوَسَائِلِ التِّقْنِيَّةِ الَّتِي سَاعَدَتْ التَّلَامِيذَ عَلَى إِنْجَازِ تَجَارِبَ مَخْبَرِيَّةٍ مُفِيدَةٍ.

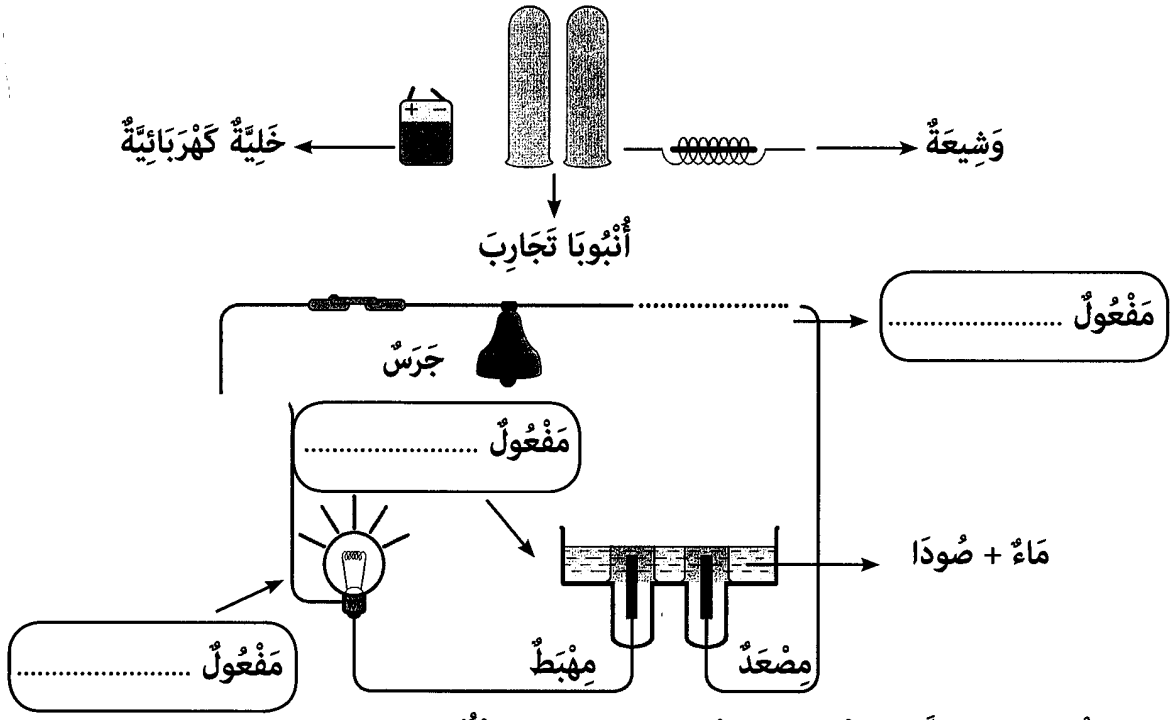

التَّعْلِيمَةُ 1 : أُعِيدُ رَسْمَ الْوَسَائِلِ الَّتِي وَظَّفَهَا خَلِيلٌ لِكَشْفِ مَفَاعِيلِ التَّيَّارِ الْكَهْرَبَائِيِّ فِي مَوَاضِعِهَا مِنَ التَّجْرِبَةِ وَأُعَيِّنُ النَّتَائِجَ الْحَاصِلَةَ :

www.najahni.tn

معـ2ب

0,5
0,5
0,5

التَّعْلِيمَةُ 2 : فَسِّرْ الظَّاهِرَةَ الْكِيمِيَائِيَّةَ الْحَاصِلَةَ فِي مُسْتَوَى الْأُنْبُوبَيْنِ. معـ2أ

.....

1

.....

معـ1ب

التَّعْلِيمَةُ 3 : أُلَاحِظُ التَّجْرِبَةَ وَأَكْتُبُ فِي كُلِّ إِطَارٍ نَوْعَ الْمَفْعُولِ النَّاتِجِ عَنِ التَّيَّارِ الْكَهْرَبَائِيِّ. 0,5

التَّعْلِيمَةُ 4 : أُصْلِحُ الْخَطَأَ إِنْ وُجِدَ. 0,5

• وَضَعَ خَلِيلٌ مَحْلُولَ الصُّودَا فِي حَوْضِ الْاِخْتِبَارِ فَانْطَلَقَ مِنَ الْمِصْعَدِ غَازُ الْهِيدْرُوجِينِ وَانْطَلَقَ مِنَ الْمِهْبَطِ غَازُ الْأُكْسِيجِينِ. 0,5

معـ3ب

.....

1

• يَقِلُّ التَّأْثِيرُ الْمِغْنَاطِيسِيُّ لِلتَّيَّارِ الْكَهْرَبَائِيِّ كُلَّمَا زِدْنَا فِي عَدَدِ لَفَّاتِ الْوَشِيعَةِ.

.....

1

• الْوَزْنُ مُتَغَيِّرٌ حَسَبَ الْمَوْقِعِ مِنَ الْأَرْضِ وَالْكُتْلَةُ ثَابِتَةٌ.

.....

1

جَدْوَلُ إِسْنَادِ الْأَعْدَادِ

الْمَعَايِيرُ / مُسْتَوَيَاتُ التَّمَلُّكِ	مَعَايِيرُ الْحَدِّ الْأَدْنَى									التَّمَيُّزُ	
	معـ1أ	معـ1ب			معـ2أ	معـ2ب				معـ3أ	معـ3ب
اِنْعِدَامُ التَّمَلُّكِ	0	0			0	0				0	0
التَّمَلُّكُ دُونَ الْأَدْنَى	1	0,5	1	1,5	1	0,5	1	1,5		0,5	1
التَّمَلُّكُ الْأَدْنَى	2	2	2,5	3	2	2	2,5	3		1,5	1	2
التَّمَلُّكُ الْأَقْصَى	3	3,5	4	4,5	3	3,5	4	4,5		2	3

www.najahni.tn

امْتِحَانَات جِسْر النَّجَاح

الْـمَادَّة : الْإِيقَاظُ الْعِلْمِيُّ الْـمُسْتَوَى : السَّنَة السَّادِسَة	اِخْتِبَار نِهَايَة السُّدَاسِي الثَّانِي عَدَد : 4	الاسْم : ..... اللَّقَب : ..... الْقِسْم : .....

الْمَعَايِيرُ	الْأَنْشِطَةُ	النِّقَاطُ الْمُسْنَدَةُ
	السَّنَدُ 1 : فِي فَصْلِ الرَّبِيعِ خَرَجَ فَادِي صُحْبَةَ عَائِلَتِهِ فِي نُزْهَةٍ إِلَى جَبَلِ قُرْبُص، وَأَخَذَ مَعَهُ بَوْصَلَتَهُ لِيُعَايِنَ بِهَا الْاتِّجَاهَاتِ.	
معـ1	**التَّعْلِيمَةُ 1 : هَلْ يَسْتَطِيعُ فَادِي تَحْدِيدَ الْاتِّجَاهَاتِ وَهُوَ دَاخِلَ السَّيَّارَةِ ؟**	
	الْجَوَابُ :	1
	التَّعْلِيمَةُ 2 : أُعَلِّلُ إِجَابَتِي :	
معـ2	.....	1
	.....	
	السَّنَدُ 2 : عِنْدَ الْوُصُولِ، قَامَتْ الْعَائِلَةُ بِجَوْلَةٍ فِي الْغَابَةِ وِفْقَ الْمَسَالِكِ الْمُبَيَّنَةِ بِالرَّسْمِ التَّالِي :	
معـ1	شَمَالٌ ..... (الْمَسْلَكُ الثَّانِي) ..... (الْمَسْلَكُ الْأَوَّلُ) غَرْبٌ — شَرْقٌ غَابَةٌ الْمَسْلَكُ الثَّالِثُ نُقْطَةُ الْبِدَايَةِ ..... (جَنُوبٌ)	1 1 1
	التَّعْلِيمَةُ 3 : أُكَمِّلُ الْفَرَاغَاتِ فِي الْخَانَاتِ بِكِتَابَةِ الْاتِّجَاهَاتِ الَّتِي اتَّبَعُوهَا فِي كُلِّ مَسْلَكٍ.	
	السَّنَدُ 3 : أَثْنَاءَ التَّجْوَالِ لَاحَظَ فَادِي الْكَثِيرَ مِنَ الْحَشَرَاتِ تَتَنَقَّلُ بَيْنَ أَزْهَارِ النَّبَاتَاتِ وَالْأَشْجَارِ فَتَسَاءَلَ عَنْ الْفَائِدَةِ الَّتِي تُقَدِّمُهَا هَذِهِ الْحَشَرَاتُ لِلنَّبَاتَاتِ.	
معـ1	**التَّعْلِيمَةُ 4 : مَا هِيَ الْفَائِدَةُ الَّتِي تُقَدِّمُهَا الْحَشَرَاتُ إِلَى النَّبَاتَاتِ ؟**	
	الْجَوَابُ :	1

www.najahni.tn

أُعَلِّلُ إِجَابَتِي :

معـ2 1

.....

السَّنَدُ 4 : لِتَتِمَّ عَمَلِيَّةُ الْإِخْصَابِ فِي الزَّهْرَةِ تَنْتَقِلُ حَبَّاتُ الطَّلْعِ مِنَ الْمَيْسَمِ إِلَى الْمِئْبَرِ، وَلِتَتِمَّ عَمَلِيَّةُ التَّلْقِيحِ تَتَّحِدُ حَبَّةُ الطَّلْعِ مَعَ الْبُوَيْضَةِ.

التَّعْلِيمَةُ 5 : أُعِيدُ كِتَابَةَ الْإِفَادَةِ وَأُصْلِحُ الْخَطَأَ إِنْ وُجِدَ.

معـ3 **الْجَوَابُ :** 1,5

..... 1,5

السَّنَدُ 5 : تَجَمَّعَ أَفْرَادُ الْعَائِلَةِ عِنْدَ النُّقْطَةِ الَّتِي انْطَلَقُوا مِنْهَا، وَجَلَسُوا لِتَنَاوُلِ الطَّعَامِ. تَسَاءَلَ فَادِي عَنِ الْوَجْبَةِ إِنْ كَانَتْ مُتَوَازِنَةً وَأَخْبَرَهُمْ أَنَّ النَّقْصَ فِي الْغِذَاءِ أَوْ الْاِعْتِمَادَ عَلَى غِذَاءٍ وَاحِدٍ يُسَبِّبُ أَمْرَاضًا فَطَلَبُوا مِنْهُ تَفْسِيرَ ذَلِكَ.

التَّعْلِيمَةُ 6 : أُكَمِّلُ بِنَوْعِ الْمَرَضِ (الْكُسَاحِ - الْأُسْقَرْبُوطِ - الْهُزَالِ) **وَأُسَاعِدُ فَادِي فِي التَّفْسِيرِ.**

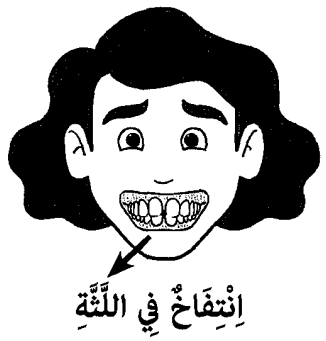

-1 يُصَابُ الْإِنْسَانُ بِـمَرَضِ ..... لِأَنَّ .....

..... معـ1 1

..... 1

..... معـ2

.....

اِنْتِفَاخٌ فِي اللَّثَّةِ

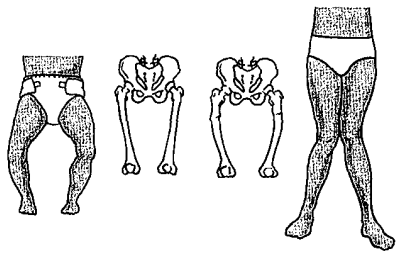

-2 يُصَابُ الْإِنْسَانُ بِـمَرَضِ ..... لِأَنَّ .....

..... معـ1 1

..... 1

..... معـ2

.....

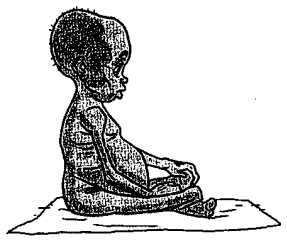

-3 يُصَابُ الْإِنْسَانُ بِـمَرَضِ ..... لِأَنَّ .....

..... معـ1 1

..... 1

..... معـ2

.....

www.najahni.tn

السَّنَدُ 6 : بَعْدَ تَنَاوُلِ الطَّعَامِ افْتَقَدَ فَادِي بَوْصَلَتَهُ، لَقَدْ سَقَطَتْ مِنْهُ أَثْنَاءَ التِّجْوَالِ.

التَّعْلِيمَةُ 7 : أَتَأَمَّلُ مُكَوِّنَاتِ الْبَوْصَلَةِ التَّالِيَةِ وَأُكَمِّلُ بِاسْمِ الْجُزْءِ النَّاقِصِ : 1

مُرْتَكَزٌ - عُلْبَةٌ - مِينَاءٌ - زُجَاجَةٌ - .....

التَّعْلِيمَةُ 8 : كَيْفَ نَسْتَطِيعُ التَّعَرُّفَ عَلَى الْاِتِّجَاهَاتِ بِاسْتِعْمَالِ الْبَوْصَلَةِ ؟

الْجَوَابُ : .....

..... 1

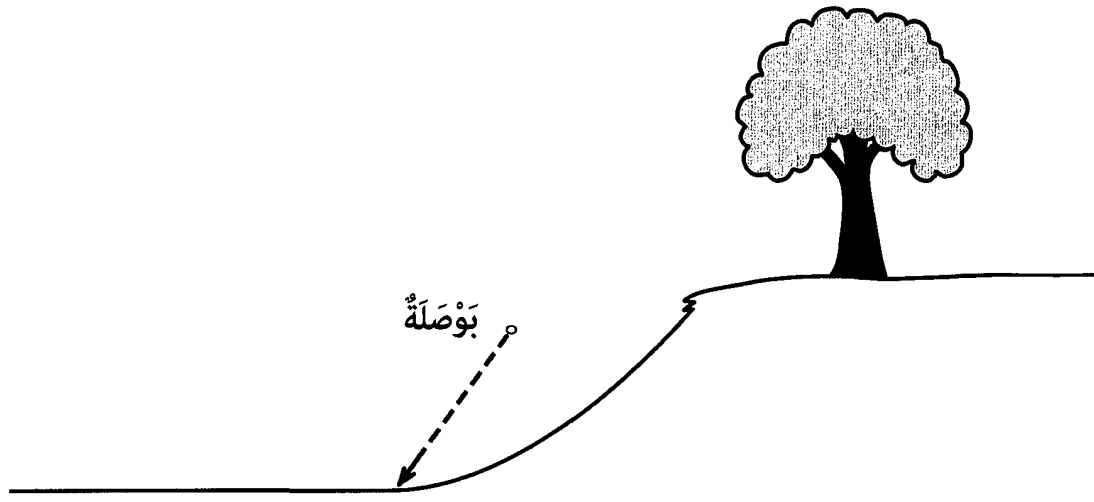

التَّعْلِيمَةُ 9 : سَقَطَتْ الْبَوْصَلَةُ عِنْدَمَا مَرَّ فَادِي بِمُنْحَدَرٍ جَبَلِيٍّ فِي الْغَابَةِ. أَتَأَمَّلُ الصُّورَةَ وَأُصْلِحُ الْخَطَأَ إِنْ وُجِدَ. 2

الْجَوَابُ :

جَدْوَلُ إِسْنَادِ الْأَعْدَادِ

الْمَعَايِيرُ / مُسْتَوَيَاتُ التَّمَلُّكِ	مَعَايِيرُ الْحَدِّ الْأَدْنَى					التَّمَيُّزُ
	معـ1			معـ2		معـ3
اِنْعِدَامُ التَّمَلُّكِ	0			0		0
التَّمَلُّكُ دُونَ الْأَدْنَى	1	2	3	4	5	1 / 2 / 3
التَّمَلُّكُ الْأَدْنَى	6			4		3
التَّمَلُّكُ الْأَقْصَى	7	8	9	5	6	5

$\frac{.}{20}$

www.najahni.tn

امْتِحَانَات جِسْر النَّجَاح

الْـمَادَّة : الْإِيقَاظُ الْعِلْمِيُّ الْـمُسْتَوَى : السَّنَة السَّادِسَة	اِخْتِبَار نِهَايَة السُّدَاسِي الثَّانِي عَدَد : 5	الْاسْم : ..... اللَّقَب : ..... الْقِسْم : .....

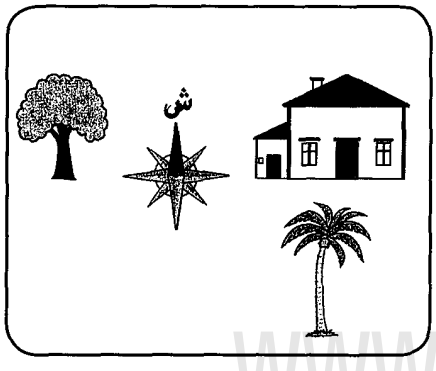

الْمَعَايِيرُ	الْأَنْشِطَةُ	النِّقَاطُ الْمُسْنَدَةُ
	السَّنَدُ 1 : ذَهَبَ خَلِيلٌ مَعَ جَدِّهِ إِلَى الْحَقْلِ وَسَاعَدَهُ فِي زِرَاعَةِ الْجُلُبَّانِ.	
معـ1	**التَّعْلِيمَةُ 1 : أُرَتِّبُ مَرَاحِلَ نُـمُوِّ بَذْرَةِ الْجُلُبَّان.**	1
	الْإِزْهَارُ بَذْرَةٌ نَبْتَةٌ الْإِثْـمَارُ	1
	التَّعْلِيمَةُ 2 : أُصْلِحُ الْخَطَأَ.	1
معـ3	يَتَغَذَّى جَنِينُ الْبَذْرَةِ عِنْدَ الْإِنْبَاتِ مِنْ أَمْلَاحِ التُّرْبَةِ.	
	.....	1
	السَّنَدُ 2 : قَبْلَ الزِّرَاعَةِ، وَزَنَ الْجَدُّ كَمِيَّةَ بُذُورِ الْجُلُبَّانِ.	
	التَّعْلِيمَةُ 3 : أُجِيبُ بِـ«نَعَمْ» أَوْ «لَا» أَمَامَ كُلِّ إِفَادَةٍ.	
معـ1	- كُتْلَةُ الْجِسْمِ ثَابِتَةٌ لَا تَتَغَيَّرُ بِتَغَيُّرِ مَكَانِهَا. ←	1
	- وَزْنُ الْجِسْمِ يَتَأَثَّرُ بِقُوَّةِ الْجَاذِبِيَّةِ. ←	1
	- وِحْدَةُ وَزْنِ الْجِسْمِ الْأَسَاسِيَّةُ هِيَ الْكغ. ←	1
	التَّعْلِيمَةُ 4 : أُصْلِحُ الْخَطَأَ.	
معـ3	- الْوَزْنُ عَامِلٌ خَارِجِيٌّ مُسَلَّطٌ مِنَ الْجِسْمِ عَلَى الْأَرْضِ.	
	.....	1
	السَّنَدُ 3 : رَكِبَ خَلِيلٌ بِجَانِبِ جَدِّهِ عَلَى الْجَرَّارِ لِحِرَاثَةِ الْأَرْضِ وَزِرَاعَةِ بُذُورِ الْجُلُبَّانِ، فَأَخْرَجَ بَوْصَلَةً مِنْ جَيْبِهِ سَاعَدَتْهُ عَلَى مَعْرِفَةِ الْاتِّجَاهَاتِ.	
	التَّعْلِيمَةُ 5 :	
معـ2	يَقَعُ فِي جِهَةِ ←	1
	تَقَعُ فِي جِهَةِ ←	1
	تَقَعُ فِي جِهَةِ ←	1

www.najahni.tn

التَّعْلِيمَةُ 6 : أُصْلِحُ الْخَطَأَ إِنْ وُجِدَ.

- مِينَاءُ الْبَوْصَلَةِ مُقَسَّمٌ إِلَى 180 ° .

- عِنْدَ تَحْرِيكِ الْبَوْصَلَةِ فِي مُخْتَلَفِ الاتِّجَاهَاتِ تُشِيرُ الْإِبْرَةُ دَائِمًا لِجِهَةِ الشَّمَالِ.

2 .....

1 .....

معـ3

السَّنَدُ 4 : اِنْتَهَى الْجَدُّ وَحَفِيدُهُ مِنَ الْعَمَلِ، فَجَلَسَا لِتَنَاوُلِ الْغَدَاءِ.

التَّعْلِيمَةُ 7 : أُصَنِّفُ الْأَغْذِيَةَ التَّالِيَةَ حَسَبَ الْجَدْوَلِ.

خُبْزٌ - بَيْضٌ - بُرْتُقَالٌ - تُفَّاحٌ - سَمَكٌ - زَيْتٌ

مِنْ أَغْذِيَةِ الطَّاقَةِ	مِنْ أَغْذِيَةِ النُّمُوِّ	مِنْ أَغْذِيَةِ الْوِقَايَةِ	
.	.....	.....	1
.	.....	.....	1
			1

معـ1

التَّعْلِيمَةُ 8 : أُكَمِّلُ بِاسْمِ الْمَرَضِ.

- الْإِفْرَاطُ فِي اسْتِهْلَاكِ الدُّهْنِيَّاتِ يُؤَدِّي 1

- يَتَسَبَّبُ عَدَمُ تَوَفُّرِ أَمْلَاحِ الْحَدِيدِ فِي الْأَغْذِيَةِ 1

- مِنْ أَعْرَاضِهِ انْتِفَاخُ اللَّثَّةِ وَنَزْفُ الدَّمِ 1

معـ2

جَدْوَلُ إِسْنَادِ الْأَعْدَادِ

الْمَعَايِيرُ / مُسْتَوَيَاتُ التَّمَلُّكِ	مَعَايِيرُ الْحَدِّ الْأَدْنَى					التَّمَيُّزُ	
	معـ1			معـ2		معـ3	
اِنْعِدَامُ التَّمَلُّكِ	0			0		0	
التَّمَلُّكُ دُونَ الْأَدْنَى	1	2	3	1	2	1	2
التَّمَلُّكُ الْأَدْنَى	4	5	6	3	4	3	4
التَّمَلُّكُ الْأَقْصَى	7	8	9	5	6	5	

www.najahni.tn

امْتِحَانَات جِسْر النَّجَاح

الْـمَادَّة : الْإِيقَاظُ الْعِلْمِيُّ الْـمُسْتَوَى : السَّنَة السَّادِسَة	اِخْتِبَار نِهَايَة السُّدَاسِي الثَّانِي عَدَد : 6	الاسْم : مالك اللَّقَب : العوسي الْقِسْم : 6

الْمَعَايِيرُ	الْأَنْشِطَةُ	النِّقَاطُ الْمُسْنَدَةُ

السَّنَدُ 1 : بَعَثَ الْمُشْرِفُونَ عَلَى مَدْرَسَةِ كَرِيمٍ نَادِيًا عِلْمِيًّا اسْتَقْطَبَ التَّلَامِيذَ الْمُولَعِينَ بِالْبُحُوثِ الْعِلْمِيَّةِ وَالتَّجَارِبِ الْمَخْبَرِيَّةِ وَصَارَ كَرِيمٌ مُوَاظِبًا عَلَى زِيَارَةِ النَّادِي لِتَطْبِيقِ مَا يَتَعَلَّمُ فِي دُرُوسِ الْإِيقَاظِ الْعِلْمِيِّ.

التَّعْلِيمَةُ 1 : أَدْرُسُ التَّجْرِبَتَيْنِ اللَّتَيْنِ أَنْجَزَهُمَا كَرِيمٌ ثُمَّ أُكَمِّلُ تَعْمِيرَ الْجَدْوَلِ بِمَا يَلِي :

مُغْلَقَةٌ - مَفْتُوحَةٌ - تَنْحَرِفُ - لَا تَنْحَرِفُ - يَتَحَلَّلُ إِلَى غَازَيْنِ - لَا أَثَرَ لِمَفْعُولٍ كِيمِيَائِيٍّ.

معـ2ب

	التَّجْرِبَةُ 1	التَّجْرِبَةُ 2	
الدَّارَةُ	.....	.....	0,5
الْإِبْرَةُ الْمِغْنَاطِيسِيَّةُ	.....	.....	0,5
مَحْلُولُ الصُّودَا	.....	.....	0,5

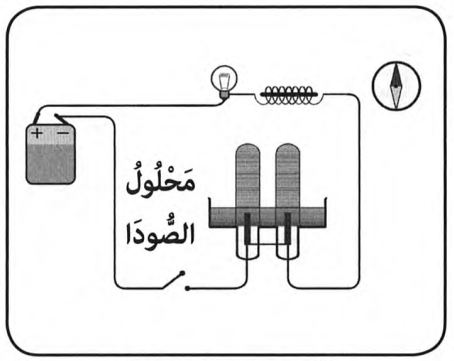

التَّجْرِبَةُ 1

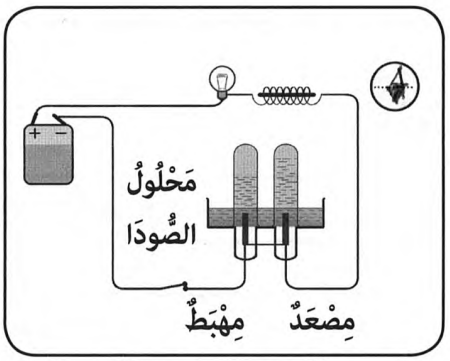

التَّجْرِبَةُ 2

معـ2ب

0,5 0,5 0,5

التَّعْلِيمَةُ 2 : أَرْبُطُ بِسَهْمٍ بَيْنَ كُلِّ عَمَلِيَّةٍ وَالْـمَفْعُولَ الْكَهْرُبَائِيَّ الْـمُنَاسِبَ.

معـ1ب

- تَشْغِيلُ جَرَسِ الْـمَنْزِلِ
- الْحُصُولُ عَلَى مَاءِ الْجَافَالِ
- طَلَاءُ بَعْضِ الْـمَعَادِنِ

- مَفْعُولٌ كِيمْيَائِيٌّ
- مَفْعُولٌ مِغْنَاطِيسِيٌّ

0,5 0,5 0,5

السَّنَدُ 2 : تَسَرَّبَتْ بَعْضُ الْأَخْطَاءِ إِلَى إِجَابَاتِ كَرِيمٍ وَهُوَ يُنْجِزُ التَّجَارِبَ وَيُجِيبُ عَنِ الْأَسْئِلَةِ.

التَّعْلِيمَةُ 1 : أَقْرَأُ الْمَعْلُومَاتِ الَّتِي دَوَّنَهَا كَرِيمٌ وَأُصْلِحُ الْخَاطِئَ مِنْهَا.

www.najahni.tn

- يُحْدِثُ مُرُورُ التَّيَّارِ الْكَهْرَبَائِيِّ فِي الْوَشِيعَةِ مَفْعُولًا كِيمِيَائِيًّا.

..... 1

معـ3

- الْمِغْنَطُ الْكَهْرَبَائِيُّ مُكَوَّنٌ مِنْ وَشِيعَةٍ وَقَضِيبٍ حَدِيدِيٍّ.

..... 1

- الْغَازُ الْمُتَجَمِّعُ فِي الْأُنْبُوبِ الْمُنَكَّسِ عَلَى الْمِهْبَطِ يُسَاوِي نِصْفَ حَجْمِ الْغَازِ فِي الْأُنْبُوبِ الْمُنَكَّسِ عَلَى الْمِصْعَدِ وَيُسَمَّى الْأُكْسِجِينُ.

..... 1

التَّعْلِيمَةُ 2 : أُلَاحِظُ حَالَاتِ التَّجَاذُبِ وَالتَّنَافُرِ لِلْمَغَانِطِ وَأَكْتُبُ (ش) لِلْقُطْبِ الشَّمَالِيِّ وَ(ج) لِلْقُطْبِ الْجَنُوبِيِّ :

معـ2ب

0,5 ....

0,5 ....

السَّنَدُ 3 : اِنْضَمَّ كَرِيمٌ إِلَى نَادِي الْبِيئَةِ، وَصَارَ شَدِيدَ الْاِهْتِمَامِ بِعُرُوضِ الْفِيدِيُو الَّتِي يُهَيِّئُهَا الْمُشْرِفُونَ عَلَى النَّادِي وَالْمُهْتَمَّةِ بِعُلُومِ الْأَحْيَاءِ وَأَسَالِيبِ الْوِقَايَةِ مِنَ الْأَمْرَاضِ الْجُرْثُومِيَّةِ. 0,5

التَّعْلِيمَةُ 1 : أَصَابَ الْجَفَافُ بَعْضَ غَابَاتِ إِفْرِيقِيَا الْاِسْتِوَائِيَّةِ فَتَقَلَّصَ عَدَدُ أَنْوَاعٍ مِنَ الْحَيَوَانَاتِ، فَسِّرْ الظَّاهِرَةَ :

معـ2أ

..... 1

التَّعْلِيمَةُ 2 : أُكَمِّلُ أَسْمَاءَ الْأَحْيَاءِ النَّاقِصَةِ لِأُرَكِّبَ سِلْسِلَةً غِذَائِيَّةً.

معـ1ب

0,5 .... صَقْرٌ

التَّعْلِيمَةُ 3 : أَذْكُرُ مَرَضَيْنِ يُصِيبَانِ الْإِنْسَانَ نَتِيجَةَ الْمِيَاهِ الْمُلَوَّثَةِ.

معـ1ب

0,5 1 ..... 2 .....

0,5 **السَّنَدُ 4 :** عِنْدَ الْعَوْدَةِ إِلَى الْمَنْزِلِ مَرَّ كَرِيمٌ بِحُقُولٍ تَكْسُوهَا نَبَاتَاتُ الْفُولِ وَالْجُلُبَّانِ الْمُزْهِرَةُ فَتَنَاوَلَ زَهْرَةً وَبَقِيَ يَتَأَمَّلُ أَجْزَاءَهَا.

التَّعْلِيمَةُ 1 : أَخْتَارُ مِمَّا يَلِي أَسْمَاءَ الْأَجْزَاءِ الْمُشَارِ إِلَيْهَا مِنْ زَهْرَةِ الْجُلُبَّانِ :

بَتَلَةٌ - مَبِيضٌ - سَبْلَةٌ - مِئْبَرٌ - قَلَمٌ - مَيْسَمٌ - كَأْسٌ - سَدَاةٌ

معـ1ب

0,5 .....

0,5 .....

0,5 .....

www.najahni.tn

التَّعْلِيمَةُ 2 : أُكَمِّلُ بِمَا يُنَاسِبُ مُسْتَعِينًا بِالرَّسْمِ السَّابِقِ :

يَحْصُلُ تَأْبِيرُ زَهْرَةِ الْجُلُبَّانِ ذَاتِيًّا لِتَوَفُّرِهَا عَلَى عَضْوِ تَكَاثُرٍ ذَكَرِيٍّ يَتَمَثَّلُ فِي 1

وَعُضْوِ تَكَاثُرٍ أُنْثَوِيٍّ هُوَ ..... وَإِثْرَ هَذِهِ الْعَمَلِيَّةِ يَتَحَوَّلُ الْمَبِيضُ إِلَى 1 1

معـ1أ

السَّنَدُ 5 : أَثْنَاءَ تِجْوَالِهِ بَيْنَ أَشْجَارِ التُّفَّاحِ فُوجِئَ كَرِيمٌ بِتَسَاقُطِ ثِمَارِ إِحْدَى الْأَشْجَارِ قَبْلَ نُضْجِهَا.

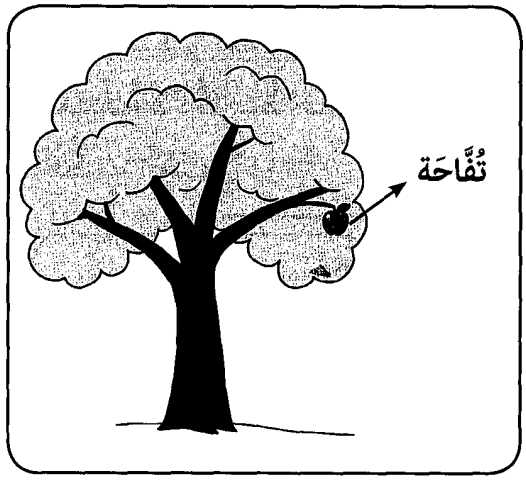

التَّعْلِيمَةُ 1 : أَرْسُمُ الْمَنْحَى الَّذِي سَتَتَّبِعُهُ التُّفَّاحَةُ عِنْدَ سُقُوطِهَا.

التَّعْلِيمَةُ 2 : فَسِّرْ ظَاهِرَةَ سُقُوطِ التُّفَّاحَةِ عَلَى الْأَرْضِ. 1

.....

.....

.....

.....

.....

معـ2أ 1

التَّعْلِيمَةُ 3 : أُصْلِحُ الْمَعْلُومَاتِ الْخَاطِئَةَ وَأُحَافِظُ عَلَى الصَّحِيحَةِ.

وَزْنُ الْجِسْمِ ثَابِتٌ لَا يَتَغَيَّرُ بِتَغَيُّرِ الْمَكَانِ بَيْنَمَا الْكُتْلَةُ مُتَغَيِّرَةٌ وَتُقَاسُ بِالدِّينَامُومِتْرِ.

.....

.....

.....

معـ3 1 1

جَدْوَلُ إِسْنَادِ الْأَعْدَادِ

الْمَعَايِيرُ / مُسْتَوَيَاتُ التَّمَلُّكِ	مَعَايِيرُ الْحَدِّ الْأَدْنَى							التَّمَيُّزُ	
	معـ1أ	معـ1ب			معـ2أ	معـ2ب			معـ3
اِنْعِدَامُ التَّمَلُّكِ	0	0			0	0			0
التَّمَلُّكُ دُونَ الْأَدْنَى	1	0,5	1	1,5	1	0,5	1	1,5	1
التَّمَلُّكُ الْأَدْنَى	2	2	2,5	3	2	2	2,5	3	2 3
التَّمَلُّكُ الْأَقْصَى	3	3,5	4	4,5	3	3,5	4	4,5	4 5

www.najahni.tn

امْتِحَانَات جِسْر النَّجَاح

الْمَادَّة : التَّارِيخ الْمُسْتَوَى : السَّنَة السَّادِسَة	اِخْتِبَار نِهَايَة السُّدَاسِي الثَّانِي عَدَد : 1	الاسْم : ..... اللَّقَب : ..... الْقِسْم : .....

مَعَايِيرُ	الأَنْشِطَةُ	النِّقَاطُ الْمُسْنَدَةُ
	السَّنَدُ 1 : فَشِلَتْ الْمُحَاوَلَاتُ الْإِصْلَاحِيَّةُ لِخَيْرِ الدِّينِ التُّونِسِيِّ فِي إِخْرَاجِ الْبِلَادِ التُّونِسِيَّةِ مِنْ أَزْمَتِهَا وَهُوَ مَا جَعَلَهَا تَدْخُلُ تَدْرِيجِيًّا تَحْتَ هَيْمَنَةِ الْاِحْتِلَالِ الْفِرَنْسِيِّ. أَتَذَكَّرُ مَعَارِفِي حَوْلَ هَذِهِ الْفَتْرَةِ مِنْ تَارِيخِ بِلَادِنَا وَأُنْجِزُ مَا يَلِي :	
معـ1أ	**التَّعْلِيمَةُ 1 : أَكْتُبُ ثَلَاثَ بُلْدَانٍ أُورُوبِيَّةٍ تَنَافَسَتْ مِنْ أَجْلِ احْتِلَالِ الْبِلَادِ التُّونِسِيَّةِ.** ● ..... ● .... ●	1 1 1
معـ2أ	**التَّعْلِيمَةُ 2 : أَرْبُطُ الْمُعَاهَدَتَيْنِ بِمَا يُنَاسِبُهُمَا وَأُكَمِّلُ الْفَرَاغَيْنِ بِكِتَابَةِ السَّنَتَيْنِ النَّاقِصَتَيْنِ.** مُعَاهَدَةُ بَارْدُو ● ● 12 مَايْ مُعَاهَدَةُ الْمَرْسَى ● ● مُحَمَّدْ الصَّادِقْ بَايْ ● 8 جُوَان ..... ● عَلِي بَايْ	0,5 0,5 0,5 0,5 0,5 0,5
معـ4	**السَّنَدُ 2 :** لَمْ تَعْتَرِفْ فَرَنْسَا بِأَنَّهَا تَدَخَّلَتْ عَسْكَرِيًّا فِي الْبِلَادِ التُّونِسِيَّةِ لِتَحْتَلَّهَا. **التَّعْلِيمَةُ 3 : أُحَرِّرُ فِقْرَةً مُخْتَصَرَةً أُوَضِّحُ فِيهَا ذَلِكَ وَأُبْدِي رَأْيِي.**	1 1
معـ1ب	**السَّنَدُ 3 :** أَبْقَتْ فَرَنْسَا عَلَى نِظَامِ الْإِدَارَةِ وَدَعَّمَتْهُ بِنِظَامٍ جَدِيدٍ وَظَّفَتْهُ لِتَسْيِيرِ شُؤُونِ الْبِلَادِ التُّونِسِيَّةِ. **التَّعْلِيمَةُ 4 : أُكَمِّلُ فَرَاغَاتِ الْجَدْوَلِ بِمَا يُنَاسِبُ بِنِظَامِ الْاِحْتِلَالِ الْفِرَنْسِيِّ لِتُونِسَ.**	

	الْإِدَارَةُ التُّونِسِيَّةُ	إِدَارَةُ نِظَامِ الْحِمَايَةِ	
الْإِدَارَةُ الْمَرْكَزِيَّةُ	الْبَايُ		0,5
الْإِدَارَةُ الْجِهَوِيَّةُ	الْخَلِيفَةُ / الشَّيْخُ		0,5

www.najah.tn

السَّنَدُ 4 : إِثْرَ رُدُودِ الْفِعْلِ الشَّعْبِيَّةِ الْأُولَى فِي مُقَاوَمَةِ الْمُسْتَعْمِرِ الْفِرَنْسِيِّ، بَدَأَتْ مُنْذُ مَطْلَعِ الْقَرْنِ الْعِشْرِينَ بَوَادِرُ الْحَرَكَةِ الْوَطَنِيَّةِ التُّونِسِيَّةِ فِي النَّشَاطِ وَالنِّضَالِ ضِدَّ الْاِحْتِلَالِ الْفِرَنْسِيِّ.

التَّعْلِيمَةُ 5 : أَرْبُطْ كُلَّ تَنْظِيمٍ سِيَاسِيٍّ بِسَنَةِ تَأْسِيسِهِ. معـ3أ

الْحِزْبُ الْحُرُّ الدُّسْتُورِيُّ •	• 1907
الْحِزْبُ الدُّسْتُورِيُّ الْجَدِيدُ •	• 1920
حَرَكَةُ الشَّبَابِ التُّونِسِيِّ •	• 1934

0,5 0,5 0,5

التَّعْلِيمَةُ 6 : أُحَرِّرْ فِقْرَةً مُخْتَصَرَةً أُبْرِزُ فِيهَا ظُرُوفَ تَأْسِيسِ الْحِزْبِ الْحُرِّ الدُّسْتُورِيِّ التُّونِسِيِّ الْجَدِيدِ وَأُبْدِي رَأْيِي فِي طَرِيقَةِ نِضَالِهِ ضِدَّ الْمُسْتَعْمِرِ. معـ4

.....

..... 1

..... 1

..... 1

السَّنَدُ 5 : الْاِتِّحَادُ الْعَامُّ التُّونِسِيُّ لِلشُّغْلِ مُنَظَّمَةٌ نَقَابِيَّةٌ وَطَنِيَّةٌ عَرِيقَةٌ. أَتَذَكَّرُ مَعَارِفِي حَوْلَهَا وَأُنْجِزُ مَا يَلِي :

التَّعْلِيمَةُ 7 : أُكَمِّلُ الْفَرَاغَاتِ بِمَا يَلِي : معـ3ب

أَسَّسَ ..... الْاِتِّحَادَ الْعَامَّ التُّونِسِيَّ لِلشُّغْلِ فِي ..... وَلَمْ تَكْتَفِ هَذِهِ 1

الْمُنَظَّمَةُ بِالدِّفَاعِ عَنْ حُقُوقِ الْعُمَّالِ بَلْ انْخَرَطَتْ فِي الْحَرَكَةِ الْوَطَنِيَّةِ وَسَاهَمَتْ فِي 1

..... 1

السَّنَدُ 6 : بَعْدَ فَتْرَةٍ مِنَ النِّضَالِ اتَّحَدَ فِيهَا الشَّعْبُ التُّونِسِيُّ مَعَ قِيَادَاتِهِ السِّيَاسِيَّةِ وَالنَّقَابِيَّةِ اِسْتَعَادَتْ الْبِلَادُ التُّونِسِيَّةُ اسْتِقْلَالَهَا وَانْطَلَقَتْ فِي مَسِيرَةِ التَّحْدِيثِ.

التَّعْلِيمَةُ 8 : أَكْتُبْ أَمَامَ كُلِّ مَجَالٍ مَظْهَرًا مِنْ مَظَاهِرِ تَحْدِيثِ الْبِلَادِ التُّونِسِيَّةِ. معـ2ب

- **الْأَمْنُ :** 1
- **الصِّحَّةُ :** 1
- **التَّعْلِيمُ :** 1

جَدْوَلُ إِسْنَادِ الْأَعْدَادِ

الْمَعَايِيرُ / مُسْتَوَيَاتُ التَّمَلُّكِ	مَعَايِيرُ الْحَدِّ الْأَدْنَى						مِعْيَارُ التَّمَيُّزِ
	معـ1 أ	معـ1ب	معـ2أ		معـ2ب	معـ3 أ	معـ3ب	معـ4
اِنْعِدَامُ التَّمَلُّكِ	0	0	0		0	0	0	0
التَّمَلُّكُ دُونَ الْأَدْنَى	1	0,5	0,5	1	1,5	1	0,5	1 2
التَّمَلُّكُ الْأَدْنَى	2	1	2		2	1	2	3 4
التَّمَلُّكُ الْأَقْصَى	3	1,5	2,5	3	3	1,5	3	5

www.najahni.tn

امْتِحَانَات جِسْر النَّجَاح

الْـمَادَّة : التَّارِيخ الْـمُسْتَوَى : السَّنَة السَّادِسَة	اِخْتِبَار نِهَايَة السُّدَاسِي الثَّانِي عَدَد : 2	الاسْم : ..... اللَّقَب : ..... الْقِسْم : .....

الْمَعَايِيرُ	الأَنْشِطَةُ	النِّقَاطُ الْمُسْنَدَةُ
	السَّنَدُ 1 : بِـمُنَاسَبَةِ الْاِحْتِفَالِ بِعِيدِ الْاسْتِقْلَالِ أَنْجَزَتْ زَيْنَبُ بَحْثًا حَوْلَ أَحْدَاثٍ تَارِيخِيَّةٍ عَاشَتْهَا الْبِلَادُ التُّونِسِيَّةُ، ثُمَّ أَثْرَتْهُ بِتَمَارِينَ كِتَابِيَّةٍ بِمُسَاعَدَةِ مُدَرِّسِهَا. أَسْتَفِيدُ مِنْ أَنْشِطَةِ زَيْنَبَ وَأُنْجِزُ مَا يَلِي.	
معـ1أ	**التَّعْلِيمَةُ 1 : أَشْطُبُ الْأَخْطَاءَ لِأَحْصُلَ عَلَى إِفَادَاتٍ صَحِيحَةٍ.**	
☐	• اِنْطَلَقَتْ الْمُقَاوَمَةُ الشَّعْبِيَّةُ لِلْاِحْتِلَالِ الْفِرَنْسِيِّ (قَبْلَ) (بَعْدَ) إِمْضَاءِ اِتِّفَاقِيَّةِ الْمَرْسَى.	0,5
☐	• تَأَسَّسَتْ حَرَكَةُ الشَّبَابِ التُّونِسِيِّ سَنَةَ (1807) (1907) .	0,5
☐	• أَمْضَى (مُحَمَّدُ الصَّادِقِ بَايْ) (عَلِي بَايْ) مَعَ فِرَنْسَا اِتِّفَاقِيَّةَ بَارْدُو.	0,5
	التَّعْلِيمَةُ 2 : أُحَرِّرُ فِقْرَةً مُخْتَصَرَةً حَوْلَ أَحْدَاثِ الزَّلَّاجِ وَأُبْدِي رَأْيِي، مُسْتَعِينًا بِمَا يَلِي : (التَّارِيخُ - الْأَسْبَابُ - الْعِبْرَةُ)	
	.....	
	.....	
معـ3أ	.....	1
☐	.....	1
☐	.....	1
☐	.....	
	.....	
	السَّنَدُ 2 : إِثْرَ رُدُودِ الْفِعْلِ الْأُولَى وَالْمُقَاوَمَةِ الشَّعْبِيَّةِ ضِدَّ الْمُسْتَعْمِرِ، تَكَوَّنَتْ تَنْظِيمَاتٌ سِيَاسِيَّةٌ تُونِسِيَّةٌ مُنَاضِلَةٌ عَلَى امْتِدَادِ فَتَرَاتٍ تَارِيخِيَّةٍ مُتَعَاقِبَةٍ.	
معـ1ب	• حَرَكَةُ الشَّبَابِ التُّونِسِيِّ • عَبْدُ الْعَزِيزِ الثَّعَالِبِي	0,5
☐	• الْحِزْبُ الْحُرُّ الدُّسْتُورِيُّ التُّونِسِيُّ • الْحَبِيبُ بُورْقِيبَة	0,5
☐	• الْحِزْبُ الْحُرُّ الدُّسْتُورِيُّ التُّونِسِيُّ الْجَدِيدُ • عَلِي بَاشْ حَانْبَة	0,5

www.najahni.tn

التَّعْلِيمَةُ 3 : أَرْبُطُ كُلَّ تَنْظِيمٍ سِيَاسِيٍّ بِالشَّخْصِيَّةِ التَّارِيخِيَّةِ الَّتِي كَانَتْ فَاعِلَةً فِيهِ.

السَّنَدُ 3 : اِعْتَمَدَ كُلٌّ مِنَ الْحِزْبِ الْحُرِّ الدُّسْتُورِيِّ التُّونِسِيِّ وَالْحِزْبِ الْحُرِّ الدُّسْتُورِيِّ التُّونِسِيِّ الْجَدِيدِ عَلَى طَرِيقَتَيْنِ مُخْتَلِفَتَيْنِ فِي النِّضَالِ وَمُقَاوَمَةِ الْمُسْتَعْمِرِ الْفِرَنْسِيِّ.

التَّعْلِيمَةُ 4 : أُحَرِّرُ فِقْرَةً مُخْتَصَرَةً أُوَضِّحُ فِيهَا ذَلِكَ وَأُبْدِي رَأْيِي.

معـ4

.....

.....

.....

1 .....

1 .....

.....

.....

.....

السَّنَدُ 4 : مِنَ الْمَحَطَّاتِ الْهَامَّةِ فِي تَارِيخِ الْحَرَكَةِ الْوَطَنِيَّةِ وَكِفَاحِ الشَّعْبِ التُّونِسِيِّ ضِدَّ الْمُسْتَعْمِرِ أَحْدَاثُ 9 أَفْرِيل.

التَّعْلِيمَةُ 5 : أُحَرِّرُ فِقْرَةً مُخْتَصَرَةً حَوْلَ تِلْكَ الْأَحْدَاثِ مُسْتَرْشِدًا بِمَا يَلِي :

- التَّارِيخُ الدَّقِيقُ لِتِلْكَ الْأَحْدَاثِ.
- الْمَطْلَبُ الرَّئِيسِيُّ لِلْمُتَظَاهِرِينَ.
- التَّضْحِيَاتُ الَّتِي قَدَّمَهَا الشَّعْبُ التُّونِسِيُّ فِي تِلْكَ الْأَحْدَاثِ.

معـ3ب

.....

.....

1 .....

1 .....

1 .....

.....

.....

السَّنَدُ 5 : « وَالْحَرَكَةُ النَّقَابِيَّةُ الَّتِي أُسِّسَتْ لِتَنْظِيمِ صُفُوفِ الْعُمَّالِ... تَرْمِي إِلَى تَحْرِيرِ الطَّبَقَاتِ الْعَامِلَةِ مِنْ بَرَاثِنِ الْاسْتِعْمَارِ حَتَّى يَعِيشَ الْعَامِلُ فِي رَفَاهِيَةٍ وَاطْمِئْنَانٍ... إِذًا فَإِنَّنَا نُقَاوِمُ الْاسْتِعْمَارَ لِأَنَّهُ عَدُوُّنَا الْأَلَدُّ.»

www.najahni.tn

التَّعْلِيمَةُ 6 : أُعِيدُ قِرَاءَةَ النَّصِّ وَأُجِيبُ عَلَى الْأَسْئِلَةِ التَّالِيَةِ :

معـ4

- مَنِ الْقَائِلُ ؟ : ← 0,5
- مَتَى وُلِدَ ؟ ← 0,5
- مَاذَا أَسَّسَ ؟ ← 0,5
- مَتَى كَانَ ذَلِكَ ؟ ← 0,5
- مَا هِيَ أَهَمُّ أَهْدَافِ تِلْكَ الْمُنَظَّمَةِ ؟ ← 0,5
- مَتَى تَمَّ اغْتِيَالُ الزَّعِيمِ الْمُؤَسِّسِ ؟ ← 0,5

السَّنَدُ 6 : كَانَتْ مَسِيرَةُ الشَّعْبِ التُّونِسِيِّ مِنْ أَجْلِ الْاسْتِقْلَالِ ثَرِيَّةً بِالتَّضْحِيَاتِ وَالْإِنْجَازَاتِ حَتَّى حَقَّقَ هَدَفَهُ وَاسْتَرْجَعَ حُرِّيَّتَهُ وَشَرَعَ فِي بِنَاءِ أُسُسِ الدَّوْلَةِ الْحَدِيثَةِ.

التَّعْلِيمَةُ 7 : أَكْتُبُ أَمَامَ كُلِّ تَارِيخٍ الْحَدَثَ الَّذِي يُنَاسِبُهُ.

معـ2ب

- 2 مَارِس 1934 بِقَصْرِ هِلَال : 0,5
- 3 جُوَان 1955 : 0,5
- 20 مَارِس 1956 : 0,5

التَّعْلِيمَةُ 8 : أُكَمِّلُ الْفَرَاغَاتِ بِمَا يُنَاسِبُ مِنْ إِنْجَازَاتِ مَرْحَلَةِ الْاسْتِقْلَالِ أَوْ تَارِيخِ تَحْقِيقِهَا.

معـ2ج

الْحَدَثُ	تَارِيخُ وُقُوعِهِ	
جَلَاءُ آخِرِ جُنْدِيٍّ فِرَنْسِيٍّ عَنِ التُّرَابِ التُّونِسِيِّ.	.....	0,5
صُدُورُ مَجَلَّةِ الْأَحْوَالِ الشَّخْصِيَّةِ.	.....	0,5
تَوْنَسَةُ الْأَمْنِ الْوَطَنِيِّ.	.....	0,5

جَدْوَلُ إِسْنَادِ الْأَعْدَادِ

الْمَعَايِيرُ / مُسْتَوَيَاتُ التَّمَلُّكِ	مَعَايِيرُ الْحَدِّ الْأَدْنَى							مِعْيَارُ التَّمَيُّزِ
	معـ1 أ	معـ1ب	معـ 2أ		معـ2ب	معـ2ج	معـ3 أ	معـ3ب	معـ4
اِنْعِدَامُ التَّمَلُّكِ	0	0	0		0	0	0	0	0
التَّمَلُّكُ دُونَ الْأَدْنَى	0,5	0,5	0,5	1	1,5	0,5	1	1	1
التَّمَلُّكُ الْأَدْنَى	1	1	1,5		2	1	2	2	2
التَّمَلُّكُ الْأَقْصَى	1,5	1,5	2,5		3	1,5	3	3	3

0 1 2 3 4 5

www.najahni.tn

الْـمَادَّة : التَّارِيخ الْـمُسْتَوَى : السَّنَة السَّادِسَة	اِخْتِبَار نِهَايَة السُّدَاسِي الثَّانِي عَدَد : 3	الاسْم : ..... اللَّقَب : ..... الْقِسْم : .....

الْمَعَايِيرُ	الأَنْشِطَةُ	النِّقَاطُ الْمُسْنَدَةُ
	السَّنَدُ 1 : عَاشَتْ الْبِلَادُ التُّونِسِيَّةُ فَتْرَةَ احْتِلَالٍ اسْتِعْمَارِيٍّ فِرَنْسِيٍّ امْتَدَّ مِنْ 12 مَايْ 1881 إِلَى 20 مَارِس 1956. أَسْتَحْضِرُ مَعَارِفِي حَوْلَ تِلْكَ الْفَتْرَةِ مِنْ تَارِيخِ بِلَادِنَا وَأُنْجِزُ مَا يَلِي .	
معـ3أ	**التَّعْلِيمَةُ 1 : أُحَرِّرُ إِجَابَاتٍ مُخْتَصَرَةً لِلْإِجَابَةِ عَلَى الْأَسْئِلَةِ التَّالِيَةِ.** بِمَاذَا بَرَّرَتْ فِرَنْسَا تَدَخُّلَهَا الْعَسْكَرِيَّ فِي تُونِسَ ؟	
☐	•	1
	مَا هُوَ مَوْقِفُ الْبَايِ مِنَ الْاِحْتِلَالِ الْفِرَنْسِيِّ ؟	
☐	•	1
	مَا هُوَ رَدُّ فِعْلِ الْقَبَائِلِ التُّونِسِيَّةِ نَحْوَ الْاِحْتِلَالِ الْفِرَنْسِيِّ ؟	
☐	•	1
معـ1أ	**التَّعْلِيمَةُ 2 : أَرْبُطُ الْمُدُنَ التُّونِسِيَّةَ بِتَارِيخِ احْتِلَالِهَا.**	
☐	بِنْزَرْت • • 9/5/1882	0,5
☐	صَفَاقِس • • 7/5/1881	0,5
☐	تَطَاوِين • • 17/7/1881	0,5
	السَّنَدُ 2 : تَطَوَّرَتْ أَشْكَالُ مُقَاوَمَةِ الشَّعْبِ التُّونِسِيِّ لِلْمُسْتَعْمِرِ الْفِرَنْسِيِّ فَتَكَوَّنَتْ تَنْظِيمَاتٌ سِيَاسِيَّةٌ وَنَقَابِيَّةٌ فِي عِدَّةِ فَتَرَاتٍ تَارِيخِيَّةٍ.	
	التَّعْلِيمَةُ 3 : أُكَمِّلُ لِكُلِّ تَنْظِيمٍ مُؤَسِّسَهُ وَتَارِيخَ تَأْسِيسِهِ.	
معـ1ب	• الْحِزْبُ الْحُرُّ الدُّسْتُورِيُّ التُّونِسِيُّ ← **الْمُؤَسِّسُ :**	0,5
☐☐☐	← **تَارِيخُ التَّأْسِيسِ :**	0,5
	• حَرَكَةُ الشَّبَابِ التُّونِسِيِّ ← **الْمُؤَسِّسُ :**	0,5
☐☐☐	← **تَارِيخُ التَّأْسِيسِ :**	0,5
	• الْاِتِّحَادُ الْعَامُّ التُّونِسِيُّ لِلشُّغْلِ ← **الْمُؤَسِّسُ :** .	0,5
☐☐☐	← **تَارِيخُ التَّأْسِيسِ :** .	0,5
	التَّعْلِيمَةُ 4 : أَكْتُبُ أَسْمَاءَ الشَّخْصِيَّاتِ فِي تَرْكِيبَةِ الدِّيوَانِ السِّيَاسِيِّ لِلْحِزْبِ الْحُرِّ الدُّسْتُورِيِّ التُّونِسِيِّ الْجَدِيدِ.	

www.najahni.tn

معـ2أ

- ... : رَئِيسٌ. 1
- ..... : كَاتِبٌ عَامٌّ. 1
- ..... : كَاتِبٌ عَامٌّ مُسَاعِدٌ. 1

السَّنَدُ 3 : الْحَبِيب بُورْقِيبَة وَفَرْحَات حَشَّاد مِنَ الشَّخْصِيَّاتِ التُّونِسِيَّةِ الْبَارِزَةِ فِي تَارِيخِ تُونِسَ وَقَدْ جَسَّمَا مَظْهَرًا مِنْ مَظَاهِرِ تَكَتُّلِ الْقُوَى الْوَطَنِيَّةِ ضِدَّ الْمُسْتَعْمِرِ الْفِرَنْسِيِّ.

التَّعْلِيمَةُ 5 : أَرْبُطُ كُلَّ شَخْصِيَّةٍ بِمَا يُنَاسِبُهَا.

معـ2ب

الْحَبِيب بُورْقِيبَة •

فَرْحَات حَشَّاد •

- وُلِدَ بِقَرْقَنَة سَنَةَ 1914. 0,5
- وُلِدَ بِالْمُنَسْتِيرِ سَنَةَ 1903. 0,5
- أَسَّسَ الْاِتِّحَادَ الْعَامَّ التُّونِسِيَّ لِلشُّغْلِ سَنَةَ 1945. 0,5
- أَسَّسَ الْحِزْبَ الْحُرَّ الدُّسْتُورِيَّ التُّونِسِيَّ الْجَدِيدَ سَنَةَ 1934. 0,5
- تَوَلَّى رِئَاسَةَ الْجُمْهُورِيَّةِ التُّونِسِيَّةِ مِنْ 1956 إِلَى 1987. 0,5
- تَمَّ اغْتِيَالُهُ يَوْمَ 5 دِيسَمْبَرَ 1952. 0,5

السَّنَدُ 4 : بَعْدَ فَشَلِ الْمُفَاوَضَاتِ السِّيَاسِيَّةِ مَعَ فِرَنْسَا اعْتَمَدَ الشَّعْبُ التُّونِسِيُّ عَلَى طَرِيقَةٍ أُخْرَى فِي الْكِفَاحِ مِنْ أَجْلِ اسْتِرْجَاعِ سِيَادَتِهِ.

التَّعْلِيمَةُ 6 : أُحَرِّرُ فِقْرَةً مُخْتَصَرَةً أُوَضِّحُ فِيهَا ذَلِكَ وَأُبْدِي رَأْيِي :

معـ4

..... 1

..... 1

.....

السَّنَدُ 5 : بَعْدَ فَتْرَةِ النِّضَالِ وَمُقَاوَمَةِ الْاِسْتِعْمَارِ اِسْتَقَلَّتْ بِلَادُنَا وَاسْتَرْجَعَ الشَّعْبُ سِيَادَتَهُ وَبَدَأَتْ إِنْجَازَاتُ الدَّوْلَةِ الْحَدِيثَةِ تَتَحَقَّقُ تَدْرِيجِيًّا.

التَّعْلِيمَةُ 7 : أُحَرِّرُ فِقْرَةً مُخْتَصَرَةً أُوَضِّحُ فِيهَا إِلْغَاءَ النِّظَامِ الْمَلَكِيِّ وَأُبْدِي رَأْيِي مُعْتَمِدًا عَلَى مَا يَلِي :

- مَتَى كَانَ ذَلِكَ ؟ - مَنْ اتَّخَذَ الْقَرَارَ ؟ - أُبْدِي رَأْيِي

معـ4

..... 1

..... 1

..... 1

التَّعْلِيمَةُ 8 : أُكَمِّلُ الْفَرَاغَاتِ بِمَا يُنَاسِبُ.

معـ3ب

مَجَلَّةُ الْأَحْوَالِ ..... هِيَ مَجْمُوعَةٌ مِنَ الْقَوَانِينِ الْمُنَظِّمَةِ لِلْأُسْرَةِ التُّونِسِيَّةِ صَدَرَتْ فِي 0,5

..... وَتُعْتَبَرُ مِنَ الْمَكَاسِبِ الْهَامَّةِ الَّتِي تَحَصَّلَتْ عَلَيْهَا 0,5 0,5

جَدْوَلُ إِسْنَادِ الْأَعْدَادِ

مُسْتَوَيَاتُ التَّمَلُّكِ / الْمَعَايِيرُ	مَعَايِيرُ الْحَدِّ الْأَدْنَى						مِعْيَارُ التَّمَيُّزِ
	معـ1أ	معـ1ب	معـ2أ	معـ2ب	معـ3أ	معـ3ب	معـ4
اِنْعِدَامُ التَّمَلُّكِ	0	0	0	0	0	0	0
التَّمَلُّكُ دُونَ الْأَدْنَى	0,5	0,5 ⋮ 1 ⋮ 1,5	1	0,5 ⋮ 1 ⋮ 1,5	1	0,5	1 2 3 4
التَّمَلُّكُ الْأَدْنَى	1	2	2	2	2	1	
التَّمَلُّكُ الْأَقْصَى	1,5	2,5 ⋮ 3	3	2,5 ⋮ 3	3	1,5	5

www.rajani.tn

الْـمَادَّة : التَّارِيخ الْـمُسْتَوَى : السَّنَة السَّادِسَة	اِخْتِبَار نِهَايَة السُّدَاسِي الثَّانِي عَدَد : 4	الاسْم : ..... اللَّقَب : ..... الْقِسْم : .....

الْمَعَايِيرُ	الْأَنْشِطَةُ	النِّقَاطُ الْمُسْنَدَةُ
	السَّنَدُ 1 : مِنْ فُصُولِ مُعَاهَدَةِ بَارْدُو. **الْفَصْلُ الثَّانِي :** رَضِيَتْ حَضْرَةُ ... بَايْ تُونِسَ بِأَنَّ السُّلْطَةَ الْعَسْكَرِيَّةَ الْفَرَنْسَاوِيَّةَ تَتَبَوَّأُ الْجِهَاتِ الَّتِي تَرَى لُزُومَهَا لِتَوْطِيدِ الْأَمْنِ... **الْفَصْلُ الثَّانِي :** تَكَفَّلَتْ دَوْلَةُ الْجُمْهُورِيَّةِ الْفَرَنْسَاوِيَّةِ بِإِجْرَاءِ الْمُعَاهَدَاتِ الْمَوْجُودَةِ الْآنَ بَيْنَ دَوْلَةِ الْإِيَالَةِ وَالدُّوَلِ الْأُورُوبِيَّةِ.	
معـ3أ	**التَّعْلِيمَةُ 1 : أُعِيدُ قِرَاءَةَ الْفَصْلَيْنِ السَّابِقَيْنِ ثُمَّ أُنْجِزُ حَسَبَ الْمَطْلُوبِ.**	
☐	• تَارِيخُ إِمْضَاءِ مُعَاهَدَةِ بَارْدُو :	1
☐	• الْبَايُ الَّذِي أَمْضَى الْمُعَاهَدَةَ :	1
	• فِقْرَةٌ مُخْتَصَرَةٌ حَوْلَ نَتَائِجِ مُعَاهَدَةِ بَارْدُو عَلَى سِيَادَةِ الْبِلَادِ التُّونِسِيَّةِ.	
☐		1
	السَّنَدُ 2 : هَبَّ مِنْ مُخَيَّمَيْ وَادِي لَايَةَ وَالْخَزَّازِيَّةِ 2000 مُشَاةٍ وَ1800 فَارِسٍ مِنْ جْلَاص وَأَوْلَادْسْعِيد وَالسَّوَاسِي وَالْمَثَالِيثْ وَنَفَّاتْ... وَقَدْ اسْتَمَرَّتْ الْهُجُومَاتُ عَلَى الْمُعَسْكَرِ (الْفِرَنْسِيِّ) يَوْمَيْ 20 وَ21 أُكْتُوبَر 1881.	
معـ1أ	**التَّعْلِيمَةُ 2 : أُعِيدُ قِرَاءَةَ النَّصِّ السَّابِقِ ثُمَّ أَكْتُبُ أَمَامَ كُلِّ إِفَادَةٍ «خَطَأٌ» أَوْ «صَوَابٌ».**	
☐	• رَضِيَتْ الْقَبَائِلُ التُّونِسِيَّةُ بِإِمْضَاءِ مُعَاهَدَةِ بَارْدُو.	0,5
☐	• قَاوَمَتْ الْقَبَائِلُ التُّونِسِيَّةُ الْمُسْتَعْمِرَ الْفِرَنْسِيَّ.	0,5
☐	• رَضِيَتْ الْقَبَائِلُ التُّونِسِيَّةُ بِمَوْقِفِ الْبَايِ مِنَ الْمُسْتَعْمِرِ الْفِرَنْسِيِّ.	0,5
	التَّعْلِيمَةُ 3 : أُحَرِّرُ فِقْرَةً مُخْتَصَرَةً أُقَارِنُ ضِمْنَهَا بَيْنَ مَوْقِفَيْ الْبَايِ وَالشَّعْبِ التُّونِسِيِّ مِنَ الْاِحْتِلَالِ الْفِرَنْسِيِّ لِتُونِسَ وَأُبْدِي رَأْيِي.	
معـ4	.....	
☐	.....	1
☐	.....	1
☐	.....	1
	التَّعْلِيمَةُ 4 : أُعَمِّرُ الْجَدْوَلَ بِمَظَاهِرَ دَالَّةٍ عَلَى هَيْمَنَةِ الْاِحْتِلَالِ الْفِرَنْسِيِّ عَلَى الْبِلَادِ التُّونِسِيَّةِ.	

www.najahni.tn

معـ2أ

مَجَالُ الْإِدَارَةِ	مَجَالُ التَّعْلِيمِ	مَجَالُ الثَّرَوَاتِ الطَّبِيعِيَّةِ	
.....	.....	.....	1
.....	.....	.....	1
.....	.....	.....	1

السَّنَدُ 3 : عَاشَتْ بِلَادُنَا فِي الْفَتْرَةِ الْمُمْتَدَّةِ مِنْ 1881 إِلَى 1956 عِدَّةَ أَحْدَاثٍ تَارِيخِيَّةٍ.

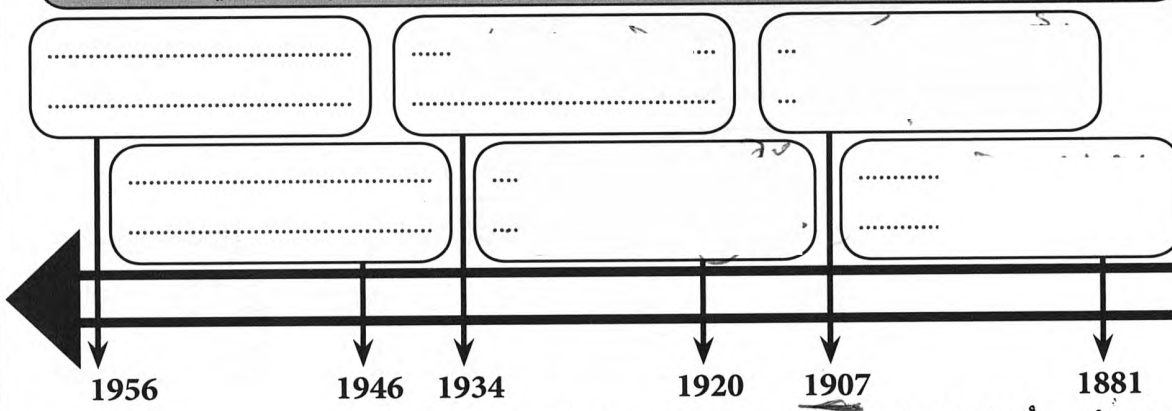

التَّعْلِيمَةُ 5 : أُصَنِّفُ الْأَحْدَاثَ التَّارِيخِيَّةَ التَّالِيَةَ عَلَى السُّلَّمِ التَّارِيخِيِّ.

تَأْسِيسُ الْاِتِّحَادِ الْعَامِّ التُّونِسِيِّ لِلشُّغْلِ - تَأْسِيسُ حَرَكَةِ الشَّبَابِ التُّونِسِيِّ - الْاِسْتِقْلَالُ التَّامُّ - مُؤْتَمَرُ قَصْرِ هِلَال - مُعَاهَدَةُ بَارْدُو - تَأْسِيسُ الْحِزْبِ الْحُرِّ الدُّسْتُورِيِّ التُّونِسِيِّ

معـ1ب

معـ2ب

التَّعْلِيمَةُ 6 : أُكَمِّلُ الْفَرَاغَاتِ بِالشَّخْصِيَّاتِ التَّارِيخِيَّةِ الْمُنَاسِبَةِ.

- اِنْدَلَعَتْ أَحْدَاثُ 9 أَفْرِيل 1938 مُبَاشَرَةً بَعْدَ سَجْنِهِ. 1
- تَمَّ اغْتِيَالُهُ يَوْمَ 13 سِبْتَمْبَرَ 1953. 1
- أَوَّلُ رَئِيسٍ لِلْجُمْهُورِيَّةِ التُّونِسِيَّةِ. 1

التَّعْلِيمَةُ 7 : أُجِيبُ عَلَى السُّؤَالِ التَّالِي بِاخْتِصَارٍ وَأُبْدِي رَأْيِي.

معـ4

هَلْ اكْتَفَى الْاِتِّحَادُ الْعَامُّ التُّونِسِيُّ لِلشُّغْلِ فِي الْفَتْرَةِ الْاِسْتِعْمَارِيَّةِ بِالدِّفَاعِ عَنْ حُقُوقِ الْعُمَّالِ ؟

..... 1

..... 1

معـ3ب

التَّعْلِيمَةُ 8 : أُكَمِّلُ فَرَاغَاتِ الْفِقْرَةِ بِمَا يَلِي : الْأَرَاضِي الْفِلَاحِيَّةُ - النِّظَامِ الْمَلَكِيِّ - مَجَلَّةِ الْأَحْوَالِ الشَّخْصِيَّةِ.

بَعْدَ الْاِسْتِقْلَالِ وَفِي 13 أُوت 1956 تَمَّ صُدُورُ ..... وَتَمَّ إِلْغَاءُ 0,5

..... يَوْمَ 25 جُوِيلِيَة 1957 أَمَّا ..... فَقَدْ اسْتَرْجَعَتْهَا 0,5

الدَّوْلَةُ يَوْمَ 12 مَايْ 1964 مِنَ الْمُعَمِّرِينَ الْفِرَنْسِيِّينَ. 0,5

جَدْوَلُ إِسْنَادِ الْأَعْدَادِ

مُسْتَوَيَاتُ التَّمَلُّكِ / الْمَعَايِيرُ	مَعَايِيرُ الْحَدِّ الْأَدْنَى: معـ1 أ	معـ1ب		معـ2أ	معـ2ب	معـ3أ	معـ3ب	مِعْيَارُ التَّمَيُّزِ: معـ3
اِنْعِدَامُ التَّمَلُّكِ	0	0		0	0	0	0	0
التَّمَلُّكُ دُونَ الْأَدْنَى	0,5	0,5	1	1	1	1	0,5	1
التَّمَلُّكُ الْأَدْنَى	1	2		2	2	2	2	2
التَّمَلُّكُ الْأَقْصَى	1,5	2,5	3	3	3	3	1,5	3
								4
								5

www.najahni.tn

امْتِحَانَات جِسْر النَّجَاح

الْـمَادَّة : الْجُغْرَافِيَا الْـمُسْتَوَى : السَّنَة السَّادِسَة	اِخْتِبَار نِهَايَة السُّدَاسِي الثَّانِي عَدَد : 1	الاسْم : ..... اللَّقَب : ..... الْقِسْم : .....

الْمَعَايِيرُ	الأَنْـــــشِطَةُ	النِّقَاطُ الْمُسْنَدَةُ
	السَّنَدُ 1 : تَخْتَصُّ الْبِلَادُ التُّونِسِيَّةُ بِـمَجْمُوعَةٍ مِنَ الْمُمَيِّزَاتِ الطَّبِيعِيَّةِ وَالْبَشَرِيَّةِ وَالاِقْتِصَادِيَّةِ. أَسْتَحْضِرُ مَعَارِفِي فِي هَذِهِ الْمَجَالَاتِ وَأُنْجِزُ الأَنْشِطَةَ التَّالِيَةَ :	
معـ1أ	**التَّعْلِيمَةُ 1 : أَشْطُبُ الْعِبَارَاتِ الْخَاطِئَةَ لِأُكَوِّنَ إِفَادَاتٍ صَحِيحَةً.**	
☐	• عَدَدُ سُكَّانِ الْبِلَادِ التُّونِسِيَّةِ (فِي تَطَوُّرٍ) - (~~فِي اسْتِقْرَارٍ~~).	0,5
☐	• التَّوَزُّعُ الْجُغْرَافِيُّ لِلسُّكَّانِ فِي الْبِلَادِ التُّونِسِيَّةِ غَيْرُ (~~مُتَوَازِنٍ~~) - (مُتَوَازِنٌ).	0,5
☐	• الْكَثَافَةُ السُّكَّانِيَّةُ فِي الْمَنَاطِقِ الدَّاخِلِيَّةِ (~~مُرْتَفِعَةٌ~~) - (مُنْخَفِضَةٌ).	0,5
معـ2أ	**التَّعْلِيمَةُ 2 : أَرْبُطُ الأَقَالِيمَ الْجُغْرَافِيَّةَ التَّالِيَةَ بِالْخَاصِيَّةِ الَّتِي تُنَاسِبُهَا.**	
☐	تُونِسُ الْكُبْرَى • • حَصِيلَةٌ هِجْرِيَّةٌ سَلْبِيَّةٌ.	1
☐	الشَّمَالُ الْغَرْبِيُّ • • حَصِيلَةٌ هِجْرِيَّةٌ إِيجَابِيَّةٌ.	1
☐	الْوَسَطُ الشَّرْقِيُّ •	1
	السَّنَدُ 2 : الْفِلَاحَةُ قِطَاعٌ اقْتِصَادِيٌّ هَامٌّ بِالْبِلَادِ التُّونِسِيَّةِ يَتَمَيَّزُ بِـمَجْمُوعَةٍ مِنَ الْخَصَائِصِ وَلَكِنَّهُ يُعَانِي مِنْ عِدَّةِ صُعُوبَاتٍ.	
معـ2ب	**التَّعْلِيمَةُ 3 : أَرْبُطُ كُلَّ إِقْلِيمٍ بِالنَّشَاطِ الْفِلَاحِيِّ الَّذِي يُنَاسِبُهُ وَيَنْتَشِرُ بِهِ.**	
☐	الشَّرِيطُ السَّاحِلِيُّ • • تَرْبِيَةُ الْمَاشِيَةِ	0,5
☐	الْوَطَنُ الْقِبْلِيُّ • • النَّخِيلُ	0,5
☐	وَاحَاتُ الْجَنُوبِ • • الزَّيْتُونُ	0,5
☐	الشَّمَالُ وَالْوَسَطُ • • الْحُبُوبُ	0,5
☐	الْوَسَطُ الشَّرْقِيُّ • • الْقَوَارِصُ	0,5
☐	سُهُولُ الشَّمَالِ الْغَرْبِيِّ • • صَيْدُ السَّمَكِ	0,5
معـ3	**التَّعْلِيمَةُ 4 : أُحَرِّرُ فِقْرَةً مُخْتَصَرَةً أُضَمِّنُهَا ثَلَاثَةَ مَظَاهِرَ دَالَّةً عَلَى الصُّعُوبَاتِ الَّتِي يُعَانِي مِنْهَا الْقِطَاعُ الْفِلَاحِيُّ.**	
☐	.....	1
☐	.....	1
☐	.....	1

www.najahni.tn

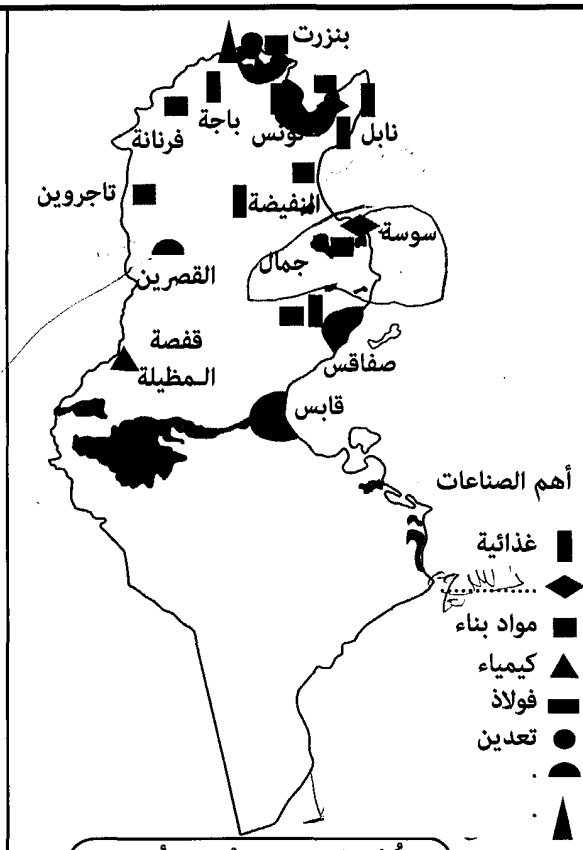

السَّنَدُ 3 : هَذِهِ خَرِيطَةٌ تُوَضِّحُ تَوَزُّعَ مَجْمُوعَةٍ مِنَ الْأَنْشِطَةِ الصِّنَاعِيَّةِ بِالْبِلَادِ التُّونِسِيَّةِ.

أَتَأَمَّلُ ثُمَّ أُنْجِزُ. معـ1ب

التَّعْلِيمَةُ 5 : أَتَأَمَّلُ الْخَرِيطَةَ وَأُعَمِّرُ الْفَرَاغَاتِ بِمِفْتَاحِهَا بِالصِّنَاعَاتِ. 0,5 0,5 0,5

التَّعْلِيمَةُ 6 : أَسْتَثْمِرُ الْخَرِيطَةَ وَأُعَبِّرُ عَنْ رَأْيِي فِي التَّوَزُّعِ الْجُغْرَافِيِّ لِلْأَنْشِطَةِ الصِّنَاعِيَّةِ بِالْبِلَادِ التُّونِسِيَّةِ مُسْتَعْمِلًا فِي فِقْرَةٍ الْمَفَاهِيمَ التَّالِيَةَ :

تَوَزُّعُ الْأَنْشِطَةِ الصِّنَاعِيَّةِ - الْمَنَاطِقُ الدَّاخِلِيَّةُ - الْمَنَاطِقُ السَّاحِلِيَّةُ - تَنْمِيَةٌ غَيْرُ مُتَوَازِنَةٍ .

.....

معـ4

.....

.....

.....

.....

تَوَزُّعُ الصِّنَاعَاتِ بِالْبِلَادِ التُّونِسِيَّةِ

1 1 1

السَّنَدُ 4 : لِلْقِطَاعِ السِّيَاحِيِّ فِي تُونِسَ دَوْرٌ هَامٌّ فِي الْاقْتِصَادِ الْوَطَنِيِّ، بِفَضْلِ مَا يُوَفِّرُهُ هَذَا الْقِطَاعُ مِنْ مَوَاطِنِ شُغْلٍ وَمَوَارِدَ مِنَ الْعُمْلَةِ الصَّعْبَةِ.

التَّعْلِيمَةُ 7 : أُصَنِّفُ الْمُدُنَ التَّالِيَةَ لِأُكَوِّنَ أَقْطَابًا سِيَاحِيَّةً تُونِسِيَّةً.

الْمُنَسْتِير - جِرْجِيس - نَابِل - قِبْلِّي - الْمَهْدِيَّة - جِرْبَة

معـ2ج

- سُوسَة - ..... - ..... - 0,5 0,5
- الْحَمَّامَات - ... - تُوزِرْ - ... 0,5 0,5
- 0,5 0,5

السَّنَدُ 5 : يُعَانِي الْمِيزَانُ التِّجَارِيُّ التُّونِسِيُّ مِنْ عَجْزٍ هَيْكَلِيٍّ.

التَّعْلِيمَةُ 8 : أُفَسِّرُ عَجْزَ الْمِيزَانِ التِّجَارِيِّ التُّونِسِيِّ وَأَقْتَرِحُ حَلًّا.

.....

معـ4

.....

.....

.....

1 1

جَدْوَلُ إِسْنَادِ الْأَعْدَادِ

مُسْتَوَيَاتُ التَّمَلُّكِ / الْمَعَايِيرُ	مَعَايِيرُ الْحَدِّ الْأَدْنَى									مِعْيَارُ التَّمَيُّزِ
	معـ1 أ	معـ1ب	معـ 2أ	معـ2ب			معـ2ج			معـ3	معـ4
اِنْعِدَامُ التَّمَلُّكِ	0	0	0	0			0			0	0
التَّمَلُّكُ دُونَ الْأَدْنَى	1	2	1	0,5	1	1,5	0,5	1	1,5	1	1 2 3 4 5
التَّمَلُّكُ الْأَدْنَى	1	1	2	2			2			2	
التَّمَلُّكُ الْأَقْصَى	1,5	1,5	3	2,5	3		2,5	3		3	

www.naiahni.tn

امْتِحَانَات جِسْر النَّجَاح

الْـمَادَّة : الْجُغْرَافِيَا الْـمُسْتَوَى : السَّنَة السَّادِسَة	اِخْتِبَار نِهَايَة السُّدَاسِي الثَّانِي عَدَد : 2	الاسْم : ..... اللَّقَب : ..... الْقِسْم : .....

الْمَعَايِيرُ	الأَنْشِطَةُ	النِّقَاطُ الْمُسْنَدَةُ
	السَّنَدُ 1 : لِلْبِلَادِ التُّونِسِيَّةِ مَجْمُوعَةٌ مِنَ الْخَصَائِصِ السُّكَّانِيَّةِ. أَتَذَكَّرُ مَا دَرَسْتُهُ فِي هَذَا الْمَجَالِ وَأُنْجِزُ مَا يَلِي: **التَّعْلِيمَةُ 1 : أَكْتُبُ فِي كُلِّ فَرَاغٍ عَامِلًا يُفَسِّرُ عَدَمَ التَّوَازُنِ فِي التَّوَزُّعِ الْجُغْرَافِيِّ لِلسُّكَّانِ فِي تُونِسَ.**	
معـ1أ	مِنَ الْعَوَامِلِ الطَّبِيعِيَّةِ: ..... مِنَ الْعَوَامِلِ التَّارِيخِيَّةِ: ..... مِنَ الْعَوَامِلِ التَّنْمَوِيَّةِ:	1 1 1
	السَّنَدُ 2 : يُعْتَبَرُ أَمَلُ الْحَيَاةِ عِنْدَ الْوِلَادَةِ مِنَ الْمُؤَشِّرَاتِ الدِّيمُغْرَافِيَّةِ لِلسُّكَّانِ. أَتَأَمَّلُ الْجَدْوَلَ التَّالِيَ ثُمَّ أُنْجِزُ.	

	1966	2002
أَمَلُ الْحَيَاةِ عِنْدَ الْوِلَادَةِ	51 سَنَةً	73 سَنَةً

معـ2أ	**التَّعْلِيمَةُ 2 : أُحَوِّلُ مُعْطَيَاتِ الْجَدْوَلِ إِلَى فِقْرَةٍ مُخْتَصَرَةٍ وَأُضَمِّنُهَا عَامِلَيْنِ يُفَسِّرَانِ هَذِهِ الظَّاهِرَةَ.**	1 1 1
	السَّنَدُ 3 : الأَنْشِطَةُ الاقْتِصَادِيَّةُ فِي الْبِلَادِ التُّونِسِيَّةِ مُتَنَوِّعَةٌ وَهِيَ تَتَأَثَّرُ بِعِدَّةِ عَوَامِلَ. وَلِكُلِّ قِطَاعٍ تَوَزُّعُهُ الْجُغْرَافِيُّ الْخَاصُّ بِهِ.	
معـ2ب	**التَّعْلِيمَةُ 3 : أُصَنِّفُ الْغِرَاسَاتِ التَّالِيَةَ حَسَبَ الأَقَالِيمِ.** (الْكُرُومُ، الْفَوَارِضُ، النَّخِيلُ، الزَّيْتُونُ) الْمِنْطَقَةُ أَوْ الإِقْلِيمُ: السَّاحِلُ — أَهَمُّ الْغِرَاسَاتِ: ..... الْمِنْطَقَةُ أَوْ الإِقْلِيمُ: وَاحَاتُ الْجَنُوبِ — أَهَمُّ الْغِرَاسَاتِ: ..... الْمِنْطَقَةُ أَوْ الإِقْلِيمُ: الْوَطَنُ الْقِبْلِيُّ — أَهَمُّ الْغِرَاسَاتِ:	0,5 0,5 0,5
	السَّنَدُ 4 : الإِنْتَاجُ الْوَطَنِيُّ مِنَ الْحُبُوبِ غَيْرُ كَافٍ.	
معـ4	**التَّعْلِيمَةُ 4 : أُوَضِّحُ هَذِهِ الظَّاهِرَةَ فِي فِقْرَةٍ، وَأَقْتَرِحُ حَلَّيْنِ لَهَا.**	1 1 1

www.najahni.tn

معـ1ب **التَّعْلِيمَةُ 5 : أَكْتُبْ أَمَامَ كُلِّ إِفَادَةٍ «خَطَأٌ» أَوْ «صَوَابٌ».**

- الثَّرَوَاتُ الْمَنْجِمِيَّةُ فِي الْبِلَادِ التُّونِسِيَّةِ مُتَنَوِّعَةٌ لَكِنَّ كَمِيَّاتِهَا مَحْدُودَةٌ. ← 1
- تُنْتِجُ تُونِسُ الْغَازَ الطَّبِيعِيَّ وَالنَّفْطَ بِكَمِيَّاتٍ كَافِيَةٍ. ← 1
- يُوجَدُ الْفُسْفَاطُ بِكَمِيَّاتٍ كَبِيرَةٍ فِي جِهَةِ قَفْصَةَ. ← 1

السَّنَدُ 5 : يَتَزَايَدُ الْاِسْتِهْلَاكُ الْوَطَنِيُّ لِلطَّاقَةِ نَتِيجَةَ عِدَّةِ عَوَامِلَ.

معـ3أ **التَّعْلِيمَةُ 6 : أَكْتُبْ ثَلَاثَةَ عَوَامِلَ تُفَسِّرُ الْحَاجَةَ الْمُتَزَايِدَةَ لِاسْتِهْلَاكِ الطَّاقَةِ الْكَهْرَبَائِيَّةِ فِي تُونِسَ.**

- 0,5
- 0,5
- 0,5

التَّعْلِيمَةُ 7 : أُصَنِّفُ الْمَنَاطِقَ وَالْأَقَالِيمَ التَّالِيَةَ فِي الْجَدْوَلِ حَسَبَ الصِّنَاعَاتِ الَّتِي تَتَرَكَّزُ بِهَا.

قَابِسُ - السَّاحِلُ - صَفَاقُسُ - الْوَطَنُ الْقِبْلِيُّ - تُونِسُ الْكُبْرَى - بِنْزَرْتُ وَمَنْزِلُ بُورْقِيبَةَ

معـ3ب

الْمَنَاطِقُ وَالْأَقَالِيمُ	أَهَمُّ الصِّنَاعَاتِ	
.....	تَكْرِيرُ النَّفْطِ وَالصِّنَاعَاتُ التَّعْدِينِيَّةُ.	0,5
.....	صِنَاعَاتٌ غِذَائِيَّةٌ	0,5
.....	صِنَاعَاتٌ كِيمِيَائِيَّةٌ	0,5
.....	نَسِيجٌ وَمَوَادُّ بِنَاءٍ	0,5
.....	صِنَاعَاتٌ مُتَنَوِّعَةٌ	0,5
.....	مَوَادُّ بِنَاءٍ وَصِنَاعَاتٌ غِذَائِيَّةٌ وَصِنَاعَاتٌ أُخْرَى مُتَنَوِّعَةٌ.	0,5

التَّعْلِيمَةُ 8 : أَتَذَكَّرُ مَا دَرَسْتُهُ عَنِ الْبِلَادِ التُّونِسِيَّةِ فِي مُخْتَلِفِ الْمَجَالَاتِ وَأَقْتَرِحُ حُلُولًا لِلظَّوَاهِرِ التَّالِيَةِ:

معـ4

- تَرَاجُعُ إِنْتَاجِ النَّفْطِ.
  0,5
- تَحْقِيقُ الْأَمْنِ الْغِذَائِيِّ.
  0,5
- تَطْوِيرُ الْقِطَاعِ السِّيَاحِيِّ.
  0,5
- تَطْوِيرُ حَجْمِ الْمُبَادَلَاتِ التِّجَارِيَّةِ مَعَ الْخَارِجِ.
  0,5

جَدْوَلُ إِسْنَادِ الْأَعْدَادِ

الْمَعَايِيرُ / مُسْتَوَيَاتُ التَّمَلُّكِ	مَعَايِيرُ الْحَدِّ الْأَدْنَى						مِعْيَارُ التَّمَيُّزِ
	معـ1 أ	معـ1ب	معـ2أ	معـ2ب	معـ3 أ	معـ3ب	معـ4
اِنْعِدَامُ التَّمَلُّكِ	0	0	0	0	0	0	0
التَّمَلُّكُ دُونَ الْأَدْنَى	1	1	1	0,5	0,5	0,5 ⋮ 1 ⋮ 1,5	1
التَّمَلُّكُ الْأَدْنَى	2	2	2	1	1	2	2
التَّمَلُّكُ الْأَقْصَى	3	3	3	1,5	1,5	2,5 ⋮ 3	3

www.najahni.tn

امْتِحَانَات جِسْر النَّجَاح

الْـمَادَّة : الْجُغْرَافِيَا الْـمُسْتَوَى : السَّنَة السَّادِسَة	اِخْتِبَار نِهَايَة السُّدَاسِي الثَّانِي عَدَد : 3	الْاسْم : ..... اللَّقَب : ..... الْقِسْم : .....

الْمَعَايِيرُ	الْأَنْشِطَةُ	النِّقَاطُ الْمُسْنَدَةُ
	السَّنَدُ 1 : رَغْمَ انْتِمَاءِ الْبِلَادِ التُّونِسِيَّةِ لِلْمَغْرِبِ الْعَرَبِيِّ فَإِنَّ لَهَا مَجْمُوعَةً مِنَ الْخَاصِيَّاتِ فِي مُخْتَلَفِ الْمَجَالَاتِ الطَّبِيعِيَّةِ وَالْاِقْتِصَادِيَّةِ وَالسُّكَّانِيَّةِ.	
معـ1أ	**التَّعْلِيمَةُ 1 : أَكْتُبْ «خَطَأٌ» أَوْ «صَوَابٌ» أَمَامَ كُلِّ إِفَادَةٍ.**	
☐	• التَّوَزُّعُ الْجُغْرَافِيُّ لِلسُّكَّانِ فِي تُونِسَ مُتَوَازِنٌ. ⟵	0,5
☐	• مِنْطَقَةُ تُونِسَ الْكُبْرَى ذَاتُ كَثَافَةٍ سُكَّانِيَّةٍ مُتَوَسِّطَةٍ. ⟵	0,5
☐	• الْمَنَاطِقُ السَّاحِلِيَّةُ الشَّرْقِيَّةُ جَاذِبَةٌ لِلسُّكَّانِ. ⟵	0,5
	التَّعْلِيمَةُ 2 : أُعَمِّرُ الْجَدْوَلَ التَّالِي بِوَضْعِ عَلَامَةِ (x).	

	نَابِل	سِيدِي بُوزِيد	تُونِسُ الْكُبْرَى	قَبْلِّي	سُوسَة	تَطَاوِين	
كَثَافَةٌ سُكَّانِيَّةٌ مُرْتَفِعَةٌ جِدًّا							0,5 0,5
كَثَافَةٌ سُكَّانِيَّةٌ مُرْتَفِعَةٌ							0,5 0,5
كَثَافَةٌ سُكَّانِيَّةٌ ضَعِيفَةٌ							0,5 0,5
كَثَافَةٌ سُكَّانِيَّةٌ ضَعِيفَةٌ جِدًّا							

معـ2أ ☐☐ ☐☐ ☐☐

	السَّنَدُ 2 : لِلْقِطَاعِ الْفِلَاحِيِّ فِي تُونِسَ مُمَيِّزَاتٌ وَصُعُوبَاتٌ. أَتَذَكَّرُ مَا دَرَسْتُهُ فِي هَذَا الْمَجَالِ وَأُنْجِزُ مَا يَلِي :	
	التَّعْلِيمَةُ 3 : أَكْتُبْ أَمَامَ كُلِّ صِنْفٍ مِنَ الْأَرَاضِي النِّسْبَةَ الْمَائَوِيَّةَ الَّتِي تُوَافِقُهُ مِنْ بَيْنِ النِّسَبِ التَّالِيَةِ : 20 - 43 - 7 - 7,800 - 34,30	
معـ1ب	• الْأَرَاضِي الْمَزْرُوعَةُ ⟵	1
☐	• الْأَرَاضِي الْمَرْوِيَّةُ ⟵	1
☐	• الْمَرَاعِي وَالْأَحْرَاشُ ⟵	1
☐	**السَّنَدُ 3 :** الْإِنْتَاجُ الْفِلَاحِيُّ فِي تُونِسَ مُرْتَبِطٌ بِالْعَوَامِلِ الطَّبِيعِيَّةِ.	
	التَّعْلِيمَةُ 4 : أُحَرِّرُ فِقْرَةً مُخْتَصَرَةً أُفَسِّرُ فِيهَا هَذِهِ الظَّاهِرَةَ وَأَقْتَرِحُ حَلَّيْنِ لِتَحْسِينِ ظُرُوفِ النَّشَاطِ الْفِلَاحِيِّ فِي تُونِسَ.	
معـ4 ☐	....	1

www.najahni.tn

..... 1

..... 1

.....

السَّنَدُ 4 : إِلَى جَانِبِ الْقِطَاعِ الْفِلَاحِيِّ يَعْتَمِدُ الْاقْتِصَادُ التُّونِسِيُّ عَلَى قِطَاعَاتٍ أُخْرَى مِثْلَ الصِّنَاعَةِ وَالسِّيَاحَةِ وَالتِّجَارَةِ.

التَّعْلِيمَةُ 5 : أَرْبُطْ بِسَهْمٍ لِأُصَنِّفَ الْمَوَارِدَ التَّالِيَةَ : معـ2ب

النَّفْطُ •	• الْفُسْفَاطُ	0,5	0,5
الْحَدِيدُ •	• الْكَهْرَبَاءُ	0,5	0,5
الْغَازُ الطَّبِيعِيُّ •	• الرَّصَاصُ	0,5	0,5

التَّعْلِيمَةُ 6 : أَكْتُبْ كُلَّ إِنْتَاجٍ صِنَاعِيٍّ تَقْلِيدِيٍّ فِي الْمِنْطَقَةِ الَّتِي يَتَرَكَّزُ بِهَا. معـ1ج

صِنَاعَةُ الْخَزَفِ	صِنَاعَةُ الزَّرْبِيَّةِ	صِنَاعَةُ الشَّاشِيَّةِ	
الْقَيْرَوَانُ	مَدِينَةُ تُونِسَ	نَابِل	0,5 0,5 0,5

التَّعْلِيمَةُ 7 : أَكْتُبْ فِي الْفَرَاغَاتِ الْانْعِكَاسَاتِ الْإِيجَابِيَّةَ لِقِطَاعِ السِّيَاحَةِ عَلَى : معـ3

• الْمَوَارِدِ الْمَالِيَّةِ لِلدَّوْلَةِ.

..... 1

• قِطَاعِ النَّقْلِ.

..... 1

• قِطَاعِ الصِّنَاعَاتِ التَّقْلِيدِيَّةِ.

..... 1

التَّعْلِيمَةُ 8 : أَكْتُبْ حَلًّا مُنَاسِبًا لِكُلِّ ظَاهِرَةٍ مِمَّا يَلِي : معـ4

عَدَمُ اسْتِقْرَارِ إِنْتَاجِ الْحُبُوبِ بِالْبِلَادِ التُّونِسِيَّةِ.

..... 1

شِدَّةُ ارْتِفَاعِ الْكَثَافَةِ السُّكَّانِيَّةِ فِي بَعْضِ مَنَاطِقِ الْبِلَادِ التُّونِسِيَّةِ.

..... 1

جَدْوَلُ إِسْنَادِ الْأَعْدَادِ

الْمَعَايِيرُ / مُسْتَوَيَاتُ التَّمَلُّكِ	مَعَايِيرُ الْحَدِّ الْأَدْنَى						مِعْيَارُ التَّمَيُّزِ
	معـ1 أ	معـ1ب	معـ1ج	معـ2 أ	معـ2ب	معـ3	معـ4
إِنْعِدَامُ التَّمَلُّكِ	0	0	0	0	0	0	0
التَّمَلُّكُ دُونَ الْأَدْنَى	0,5	1	0,5	0,5 ⋮ 1 ⋮ 1,5	0,5 ⋮ 1 ⋮ 1,5	1	1 2
التَّمَلُّكُ الْأَدْنَى	1	2	1	2	2	2	3 4
التَّمَلُّكُ الْأَقْصَى	1,5	3	1,5	2,5 ⋮ 3	2,5 ⋮ 3	3	5

www.najahni.tn

امْتِحَانَات جِسْر النَّجَاح

الْـمَادَّة : الْجُغْرَافِيَا الْـمُسْتَوَى : السَّنَة السَّادِسَة	اِخْتِبَار نِهَايَة السُّدَاسِي الثَّانِي عَدَد : 4	الاسْم : ..... اللَّقَب : ..... الْقِسْم : .....

الْمَعَايِيرُ	الأَنْشِطَةُ	النِّقَاطُ الْمُسْنَدَةُ
	السَّنَدُ 1 : فِي إِطَارِ مَشْرُوعِ الْقِسْمِ تَعَاوَنَ تَلَامِيذُ السَّنَةِ السَّادِسَةِ عَلَى تَلْخِيصِ دُرُوسِ الْجُغْرَافِيَا، ثُمَّ أَثْرَوْا عَمَلَهُمْ بِتَدْرِيبَاتٍ مُتَنَوِّعَةٍ، أَتَأَمَّلُ هَذِهِ الأَنْشِطَةِ وَأُنْجِزُهَا.	
معـ3	**التَّعْلِيمَةُ 1 : أُكَمِّلُ فَرَاغَاتِ الْفِقْرَةِ بِمَا يُنَاسِبُ.**	
☐	عَدَدُ سُكَّانِ الْبِلَادِ التُّونِسِيَّةِ فِي ..... وَتَوَزُّعُهُمْ الْجُغْرَافِيُّ ..... لَكِنَّ عَدِيدَ	1
☐	الْمُؤَشِّرَاتِ الدِّيمُغْرَافِيَّةِ فِي تَحَسُّنٍ مِنْهَا أَمَلُ ..... الَّذِي بَلَغَ 73 سَنَةً فِي عَامِ	1
☐	2004 .	1
	التَّعْلِيمَةُ 2 : أُصَنِّفُ الْمَنَاطِقَ وَالأَقَالِيمَ التُّونِسِيَّةَ التَّالِيَةَ فِي الْجَدْوَلِ.	
	أَقْصَى الْجَنُوبِ التُّونِسِيِّ - السَّاحِلُ - قَبْلِي وَتُوزَرُ - تُونِسُ الْكُبْرَى - الشَّمَالُ الْغَرْبِيُّ - الْوَطَنُ الْقِبْلِيُّ	0,5
معـ2أ	مَنَاطِقُ ذَاتُ حَصِيلَةٍ هِجْرِيَّةٍ سَلْبِيَّةٍ | مَنَاطِقُ ذَاتُ حَصِيلَةٍ هِجْرِيَّةٍ إِيجَابِيَّةٍ	0,5
☐☐☐☐	..... |	0,5
☐☐☐☐	..... |	0,5
		0,5
	التَّعْلِيمَةُ 3 : أُفَسِّرُ الظَّاهِرَةَ السُّكَّانِيَّةَ الَّتِي تَضَمَّنَهَا الْجَدْوَلُ ثُمَّ أَقْتَرِحُ حَلَّيْنِ.	0,5
	.....	
معـ4	.....	1
☐☐☐☐	.....	1
	.....	1
	السَّنَدُ 2 : إِلَى جَانِبِ الْخَصَائِصِ السُّكَّانِيَّةِ لِلْبِلَادِ التُّونِسِيَّةِ، فَقَدْ تَضَمَّنَ مَشْرُوعُ الْقِسْمِ تَدْرِيبَاتٍ حَوْلَ الأَنْشِطَةِ الاقْتِصَادِيَّةِ.	
معـ2ب	**التَّعْلِيمَةُ 4 : أَرْبُطُ كُلَّ صِنَاعَةٍ بِالْمَنْتُوجِ الَّذِي يُنَاسِبُهَا.**	
☐	الصِّنَاعَاتُ الْغِذَائِيَّةُ •	• الْمَلَابِسُ الْجَاهِزَةُ 1
☐	الصِّنَاعَاتُ الْكِيمِيَائِيَّةُ •	• الْمُبِيدَاتُ الْحَشَرِيَّةُ 1
☐	صِنَاعَةُ الْجِلْدِ وَالنَّسِيجِ •	• الْمَشْرُوبَاتُ الْغَازِيَّةُ 1

www.najahni.tn

التَّعْلِيمَةُ 5 : أُصَنِّفُ الْمَصْنُوعَاتِ التَّالِيَةَ دَاخِلَ الْجَدْوَلِ.

فُسْفَاطٌ - مَلَابِسُ - تُمُورٌ - نَفْطٌ - تَجْهِيزَاتٌ إِلِكْتُرُونِيَّةٌ - سَيَّارَاتٌ

معـ2ج

مِنَ الْوَارِدَاتِ التُّونِسِيَّةِ	مِنَ الصَّادِرَاتِ التُّونِسِيَّةِ
.....	.....
.....	.....
.....	.....

0,5 0,5 0,5 0,5 0,5 0,5

السَّنَدُ 3 : الْفِلَاحَةُ وَالسِّيَاحَةُ وَالْمُبَادَلَاتُ التِّجَارِيَّةُ مِنَ الْأَنْشِطَةِ الْاقْتِصَادِيَّةِ الْهَامَّةِ فِي الْبِلَادِ التُّونِسِيَّةِ.

التَّعْلِيمَةُ 6 : أَكْتُبُ أَمَامَ كُلِّ إِفَادَةٍ «خَطَأٌ» أَوْ «صَوَابٌ».

معـ1

- النَّشَاطُ الْفِلَاحِيُّ مُرْتَبِطٌ بِالْعَوَامِلِ الطَّبِيعِيَّةِ. ⟵ 1
- تَتَرَكَّزُ الْأَنْشِطَةُ السِّيَاحِيَّةُ فِي الْمَنَاطِقِ السَّاحِلِيَّةِ فَقَطْ. ⟵ 1
- الْجَزَائِرُ هِيَ الشَّرِيكُ التِّجَارِيُّ الْأَوَّلُ لِلْبِلَادِ التُّونِسِيَّةِ. ⟵ 1

السَّنَدُ 4 : تَضْطَرُّ تُونِسُ لِتَوْرِيدِ كَمِيَّاتٍ إِضَافِيَّةٍ مِنَ الْحُبُوبِ لِتَغْطِيَةِ حَاجَاتِ الْاسْتِهْلَاكِ الدَّاخِلِيِّ مِنْ هَذِهِ الْمَادَّةِ.

التَّعْلِيمَةُ 7 : أَقْتَرِحُ حَلَّيْنِ لِهَذِهِ الظَّاهِرَةِ.

معـ4

- 1
- 1

جَدْوَلُ إِسْنَادِ الْأَعْدَادِ

الْمَعَايِيرُ / مُسْتَوَيَاتُ التَّمَلُّكِ	مَعَايِيرُ الْحَدِّ الْأَدْنَى						مِعْيَارُ التَّمَيُّزِ
	معـ1	معـ2 أ		معـ2ب	معـ2ج		معـ3	معـ4
اِنْعِدَامُ التَّمَلُّكِ	0	0		0	0		0	0
التَّمَلُّكُ دُونَ الْأَدْنَى	1	0,5	1	1	0,5	1	1,5	1 2 3 4 5
التَّمَلُّكُ الْأَدْنَى	2	2		2	2		2	
التَّمَلُّكُ الْأَقْصَى	3	2,5	3	3	2,5	3	3	

www.najahni.tn

امْتِحَانَات جِسْر النَّجَاح

الْـمَادَّة : التَّرْبِيَة الْمَدَنِيَّة الْـمُسْتَوَى : السَّنَة السَّادِسَة	اِخْتِبَار نِهَايَة السُّدَاسِي الثَّانِي عَدَد : 1	الاسْم : ..... اللَّقَب : ..... الْقِسْم : .....

الْمَعَايِيرُ	الأَنْشِطَةُ	النِّقَاطُ الْمُسْنَدَةُ

السَّنَدُ 1 :

الْفَصْلُ 76 : يُـؤَدِّي رَئِيـسُ الْجُمْهُورِيَّـةِ الْمُنْتَخَـبُ أَمَـامَ مَجْلِـسِ نُـوَّابِ الشَّـعْبِ الْيَمِـينَ التَّالِيَـةَ: « أُقْسِـمُ بِاللَّـهِ الْعَظِيـمِ أَنْ أُحَافِـظَ عَـلَى اسْـتِقْلَالِ تُونِـسَ وَسَـلَامَةِ تُرَابِهَـا. وَأَنْ أَحْـتَرِمَ دُسْـتُورَهَا وَتَشْرِيعَهَـا. وَأَنْ أَرْعَـى مَصَالِحَهَـا. وَأَنْ أَلْتَـزِمَ بِالْـوَلَاءِ لَهَـا.»

التَّعْلِيمَةُ 1 : أُكَمِّلُ الْجَدْوَلَ بِـمَا يُنَاسِبُ مِنَ الْمَهَامِّ الْمُسْنَدَةِ لِرَئِيسِ الْجُمْهُورِيَّةِ.

- يَتَـوَلَّى رَئِيـسُ الْجُمْهُورِيَّـةِ تَـمْثِيلَ الدَّوْلَـةِ. وَيَخْتَـصُّ بِضَبْـطِ السِّيَاسَـاتِ الْعَامَّـةِ فِي مَجَـالَاتِ الدِّفَـاعِ وَالْعَلَاقَـاتِ الْخَارِجِيَّةِ...
- الْقِيَادَةُ الْعُلْيَا لِلْقُوَاتِ الْمُسَلَّحَةِ.
- إِعْلَانُ الْحَرْبِ وَإِبْرَامُ السِّلْمِ بَعْدَ مُوَافَقَةِ مَجْلِسِ نُوَّابِ الشَّعْبِ بِأَغْلَبِيَّةِ ثَـلَاثَةِ أَخْمَاسِ أَعْضَائِهِ.

ضَمَانُ اسْتِقْلَالِ الْبِلَادِ	الْمُسَاهَمَةُ فِي رَسْمِ السِّيَاسَةِ الْخَارِجِيَّةِ لِلْبِلَادِ	
.....	.....	1
.....	.....	1
.....	.....	1

معـ1

السَّـنَدُ 2 : يَسْـتَطِيعُ التَّرَشُّـحَ لِلرِّئَاسَـةِ كُلُّ نَاخِبَـةٍ أَوْ نَاخِـبٍ تُونِـسِيٍّ تَتَوَفَّـرُ فِيـهِ شُرُوطٌ مُعَيَّنَـةٌ، وَيَسْـتَطِيعُ أَيْضًـا كُلُّ تُونِـسِيٍّ التَّرَشُّـحَ لِعُضْوِيَّـةِ مَجْلِـسِ نُـوَّابِ الشَّـعْبِ.

التَّعْلِيمَـةُ 2 : أُكَمِّـلُ الْجَـدْوَلَ بِـمَا يُنَاسِـبُ مِـنَ الـشُّرُوطِ الْخَاصَّـةِ بِالْمُتَرَشِّـحِ لِعُضْوِيَّـةِ مَجْلِـسِ نُـوَّابِ الشَّـعْبِ.

السِّنُّ	الدِّينُ	الْجِنْسِيَّةُ	
.....	.....	.....	1
			1
			1

معـ2

التَّعْلِيمَةُ 3 : أُكَوِّنُ فِقْرَةً أَتَحَدَّثُ فِيهَا عَنِ الْانْتِخَابَاتِ وَأَسْبَابِ الْقِيَامِ بِهَا.

..... 2

..... 1,5

..... 1,5

معـ4

www.najahni.tn

.....

السَّنَدُ 3 : يَكُونُ الْانْتِخَابُ عَامًّا، حُرًّا، سِرِّيًّا وَمُبَاشِرًا.

معـ2 **التَّعْلِيمَةُ 4 : فَسِّرْ كُلَّ خَاصِيَّةٍ مِنْ خَاصِيَّاتِ الْانْتِخَابَاتِ التَّالِيَةِ :**

☐ **الْانْتِخَابُ عَامٌّ :** 1

.....

☐ **الْانْتِخَابُ حُرٌّ :** 1

.....

☐ **الْانْتِخَابُ مُبَاشِرٌ :** 1

.....

التَّعْلِيمَةُ 5 : دَارَ نِقَاشٌ بَيْنَ رَجُلَيْنِ حَوْلَ الْانْتِخَابَاتِ.

أَقْرَأُ مَا دَارَ بَيْنَهُمَا ثُمَّ أُجِيبُ بِـ «أُوَافِقُ» أَوْ «لَا أُوَافِقُ» وَأُعَلِّلُ إِجَابَتِي.

معـ3

الْوَضْعِيَّةُ الْحِوَارِيَّةُ	أُوَافِقُ	لَا أُوَافِقُ	التَّعْلِيلُ
قَالَ الْأَوَّلُ : - يُمْكِنُ لِلنَّاخِبِ أَنْ يُكَلِّفَ ابْنَهُ بِالْانْتِخَابِ عِوَضًا عَنْهُ إِنْ كَانَ مَرِيضًا.			 1
قَالَ الثَّانِي : - أَمَّا أَنَا فَسَمِعْتُ أَنَّهُ مِنَ الْوَاجِبِ عَلَى النَّاخِبِ أَنْ يَدْخُلَ الْخُلْوَةَ بَعِيدًا عَنِ الْأَنْظَارِ.			 1
أَضَافَ الْأَوَّلُ : - سَمِعْتُ أَيْضًا أَنَّهُ يُمْكِنُ لِلنَّاخِبِ أَنْ يَصْطَحِبَ مَعَهُ مَنْ يُسَاعِدُهُ فِي اخْتِيَارِ الْمُتَرَشِّحِينَ.			 1

معـ1 **التَّعْلِيمَةُ 6 : أُبْرِزُ أَهَمِّيَّةَ الْانْتِخَابِ بِكِتَابَةِ «حَقٌّ» أَوْ «وَاجِبٌ»**

☐ الْانْتِخَابُ ..... بِفَرْضِهِ الْتِزَامَ الْمُوَاطِنِ بِالْمُسَاهَمَةِ فِي تَسْيِيرِ شُؤُونِ بِلَادِهِ. 1

☐ الْانْتِخَابُ ..... يَمْنَحُهُ الْقَانُونُ لِلْمُوَاطِنِ وَيُمَكِّنُهُ مِنْ حُرِّيَّةِ اخْتِيَارِ مَنْ يَنُوبُهُ فِي تَسْيِيرِ الْبِلَادِ. 1

☐ الْانْتِخَابُ ..... عَلَى الْمُوَاطِنِ تَقْتَضِيهِ ضَرُورَةُ الْمُسَاهَمَةِ فِي تَطْوِيرِ الْبِلَادِ. 1

جَدْوَلُ إِسْنَادِ الْأَعْدَادِ

الْمَعَايِيرُ / مُسْتَوَيَاتُ التَّمَلُّكِ	مَعَايِيرُ الْحَدِّ الْأَدْنَى					مِعْيَارُ التَّمَيُّزِ
	معـ1		معـ2		معـ3	معـ4
اِنْعِدَامُ التَّمَلُّكِ	0		0		0	0
التَّمَلُّكُ دُونَ الْأَدْنَى	1	2	1	2	1	2
التَّمَلُّكُ الْأَدْنَى	3	4	3	4	2	3,5
التَّمَلُّكُ الْأَقْصَى	5	6	5	6	3	5

$\frac{.}{20}$

www.najahni.tn

امْتِحَانَات جِسْر النَّجَاح

الْـمَادَّة : التَّرْبِيَة الْمَدَنِيَّة الْـمُسْتَوَى : السَّنَة السَّادِسَة	**اِخْتِبَار نِهَايَة السُّدَاسِي الثَّانِي** **عَدَد : 2**	الْاسْم : ..... اللَّقَب : ..... الْقِسْم : .....

النِّقَاطُ الْمُسْنَدَةُ	الْأَنْشِطَةُ	الْمَعَايِيرُ

السَّنَدُ 1 :

الْفَصْلُ 75 : يُنْتَخَبُ رَئِيسُ الْجُمْهُورِيَّةِ لِمُدَّةِ خَمْسَةِ أَعْوَامٍ انْتِخَابًا عَامًّا، حُرًّا، مُبَاشِرًا، سِرِّيًّا، نَزِيهًا، وَشَفَّافًا وَبِالْأَغْلَبِيَّةِ الْمُطْلَقَةِ لِلْأَصْوَاتِ الْمُصَرَّحِ بِهَا.

التَّعْلِيمَةُ 1 : أُكَمِّلُ الْجَدْوَلَ بِمَا يُنَاسِبُ مِنَ الشُّرُوطِ الْخَاصَّةِ بِالْمُتَرَشِّحِ لِرِئَاسَةِ الْجُمْهُورِيَّةِ. معـ1

السِّنُّ	الدِّينُ	الْجِنْسِيَّةُ	
.....	.....	.....	1
.....	.....	.....	1
			1

السَّنَدُ 2 :

الْفَصْلُ 76 : يُؤَدِّي رَئِيسُ الْجُمْهُورِيَّةِ الْمُنْتَخَبُ أَمَامَ مَجْلِسِ نُوَابِ الشَّعْبِ الْيَمِينَ التَّالِيَةَ : « أُقْسِمُ بِاللَّهِ الْعَظِيمِ أَنْ أُحَافِظَ عَلَى اسْتِقْلَالِ تُونِسَ وَسَلَامَةِ تُرَابِهَا. وَأَنْ أَحْتَرِمَ دُسْتُورَهَا وَتَشْرِيعَهَا، وَأَنْ أَرْعَى مَصَالِحَهَا، وَأَنْ أَلْتَزِمَ بِالْوَلَاءِ لَهَا.»

التَّعْلِيمَةُ 2 : أَقْسَمَ رَئِيسُ الْجُمْهُورِيَّةِ عَلَى ضَمَانِ اسْتِقْلَالِ الْبِلَادِ. أُبَيِّنُ ثَلَاثَةَ أَعْمَالٍ مِنْ بَيْنِ الْأَعْمَالِ التَّالِيَةِ تَضْمَنُ هَذَا الْاسْتِقْلَالَ بِوَضْعِ الْعَلَامَةِ (x) أَمَامَهَا. معـ1

- عَدَمُ السَّمَاحِ لِلدُّوَلِ الْأَجْنَبِيَّةِ بِالتَّدَخُّلِ فِي الشُّؤُونِ الْخَارِجِيَّةِ لِلْبِلَادِ. ☐
- الْمُحَافَظَةُ عَلَى تُرَابِ الْبِلَادِ مِنَ التَّدَخُّلِ الْعَسْكَرِيِّ الْخَارِجِيِّ. ☐ 1
- رَسْمُ السِّيَاسَةِ الْخَارِجِيَّةِ لِلْبِلَادِ دُونَ أَيِّ تَدَخُّلٍ خَارِجِيٍّ. ☐ 1
- يَتَشَاوَرُ رَئِيسُ الْجُمْهُورِيَّةِ مَعَ الدُّوَلِ الصَّدِيقَةِ فِي الشُّؤُونِ الدَّاخِلِيَّةِ لِلْبِلَادِ. ☐ 1

السَّنَدُ 3 : يَنْفَرِدُ رَئِيسُ الْجُمْهُورِيَّةِ بِالْقِيَادَةِ الْعُلْيَا لِلْقُوَاتِ الْمُسَلَّحَةِ.

التَّعْلِيمَةُ 3 : أُكَوِّنُ فِقْرَةً أَتَحَدَّثُ فِيهَا عَنْ إِيجَابِيَّاتِ انْفِرَادِهِ بِذَلِكَ ذَاكِرًا عَلَى الْأَقَلِّ 3 إِيجَابِيَّاتٍ. معـ4

..... 2

..... 1,5

..... 1,5

www.najahni.tn

.....

.....

السَّنَدُ 4 : يُصَادِقُ رَئِيسُ الْجُمْهُورِيَّةِ عَلَى الْقَرَارَاتِ النَّاتِجَةِ عَنْ مَجْلِسِ النُّوَّابِ.

التَّعْلِيمَةُ 4 : أَرْبُطُ الْمُتَرَشِّحَ لِعُضْوِيَّةِ مَجْلِسِ النُّوَّابِ بِالشُّرُوطِ الثَّلَاثَةِ الْمُنَاسِبَةِ : معـ2

- الْمُتَرَشِّحُ لِعُضْوِيَّةِ مَجْلِسِ نُوَابِ الشَّعْبِ
  - يَبْلُغُ مِنَ الْعُمُرِ عَلَى الْأَقَلِّ 35 سَنَةً.
  - يَبْلُغُ مِنَ الْعُمُرِ عَلَى الْأَقَلِّ 23 سَنَةً. 1
  - يَبْلُغُ مِنَ الْعُمُرِ عَلَى الْأَقَلِّ 18 سَنَةً. 1
  - لَهُ الْجِنْسِيَّةُ التُّونِسِيَّةُ مُنْذُ عَشْرَةِ سَنَوَاتٍ عَلَى الْأَقَلِّ. 1
  - لَهُ الْجِنْسِيَّةُ التُّونِسِيَّةُ مُنْذُ خَمْسَةِ سَنَوَاتٍ عَلَى الْأَقَلِّ.
  - دِينُهُ الْإِسْلَامُ.
  - لَهُ حُرِّيَّةُ الدِّيَانَةِ.

السَّنَدُ 5 : يُكَلِّفُ رَئِيسُ الْجُمْهُورِيَّةِ، مُرَشَّحَ الْحِزْبِ أَوْ الْائْتِلَافِ الْانْتِخَابِيِّ الْمُتَحَصِّلِ عَلَى أَكْبَرِ عَدَدٍ مِنَ الْمَقَاعِدِ بِمَجْلِسِ نُوَابِ الشَّعْبِ، بِتَكْوِينِ الْحُكُومَةِ.

التَّعْلِيمَةُ 5 : أَرْبُطُ رَئِيسَ الْحُكُومَةِ بِثَلَاثِ مَهَامَّ تَخُصُّهُ مِنْ بَيْنِ الْمَهَامِّ التَّالِيَةِ : معـ2

- رَئِيسُ الْحُكُومَةِ
  - يُعَيِّنُ مُفْتِي الْجُمْهُورِيَّةِ. 1
  - يَضْبِطُ السِّيَاسَةَ الْعَامَّةَ لِلدَّوْلَةِ. 1
  - يَقْتَرِحُ مُحَافِظَ الْبَنْكِ الْمَرْكَزِيِّ. 1
  - يُحْدِثُ وَيُعَدِّلُ وَيَحْذِفُ الْوِزَارَاتِ.

السَّنَدُ 6 : قَرَّرَ أَعْضَاءُ الْمَجْلِسِ التَّأْسِيسِيِّ عِنْدَ إِعْدَادِ الدُّسْتُورِ أَنْ يَكُونَ الْانْتِخَابُ حُرًّا، مُبَاشِرًا، سِرِّيًّا، نَزِيهًا، وَشَفَّافًا.

التَّعْلِيمَةُ 6 : أُبَيِّنُ رَأْيِي فِي هَذِهِ الشُّرُوطِ بِالْمُوَافَقَةِ أَوْ عَدَمِ الْمُوَافَقَةِ مُعَلِّلًا ذَلِكَ. معـ3

الْانْتِخَابُ حُرٌّ : .....لِأَنَّ..... 1

الْانْتِخَابُ مُبَاشِرٌ : .....لِأَنَّ..... 1

الْانْتِخَابُ سِرِّيٌّ : .....لِأَنَّ..... 1

جَدْوَلُ إِسْنَادِ الْأَعْدَادِ

الْمَعَايِيرُ / مُسْتَوَيَاتُ التَّمَلُّكِ	مَعَايِيرُ الْحَدِّ الْأَدْنَى					مِعْيَارُ التَّمَيُّزِ
	معـ1		معـ2		معـ3	معـ4
اِنْعِدَامُ التَّمَلُّكِ	0		0		0	0
التَّمَلُّكُ دُونَ الْأَدْنَى	1	2	3	2	1	2
التَّمَلُّكُ الْأَدْنَى	3	4	3	4	2	3,5
التَّمَلُّكُ الْأَقْصَى	5	6	5	6	3	5

$\frac{\cdot}{20}$

www.najahni.tn

الْـمَادَّة : التَّرْبِيَة الْمَدَنِيَّة الْـمُسْتَوَى : السَّنَة السَّادِسَة	اِخْتِبَار نِهَايَة السُّدَاسِي الثَّانِي عَدَد : 3	الاسْم : ..... اللَّقَب : ..... الْقِسْم : .....

الْمَعَايِيرُ	الأَنْشِطَةُ	النِّقَاطُ الْمُسْنَدَةُ
	السَّنَدُ 1 : حَلَّ يَوْمُ الْانْتِخَابَاتِ الرِّئَاسِيَّةِ الَّذِي انْتَظَرَتْهُ الْجَدَّةُ خَدِيجَةُ وَلَكِنَّ صِحَّتَهَا لَمْ تَكُنْ عَلَى أَحْسَنِ مَا يُرَامُ، فَسَلَّمَتْ بِطَاقَتَهَا لِحَفِيدَتِهَا سَلْمَى لِتَنْتَخِبَ عِوَضًا عَنْهَا. فُوجِئَتْ سَلْمَى بِطَلَبِ جَدَّتِهَا وَابْتَسَمَتْ مُعْتَذِرَةً... **التَّعْلِيمَةُ 1 : مَا هِيَ الْإِجَابَةُ الْمُرْتَقَبَةُ مِنْ سَلْمَى ؟ وَلِمَاذَا ؟**	
معـ1	**أَذْكُرُ مُنَاسَبَتَيْنِ يُدْعَى فِيهِمَا الْمُوَاطِنُونَ لِمُمَارَسَةِ حَقِّهِمْ الْانْتِخَابِيِّ :** - الْانْتِخَابَاتُ : ..... - الْانْتِخَابَاتُ :	0,5 0,5
	التَّعْلِيمَةُ 2 : أَكْتُبُ أَمَامَ كُلِّ إِفَادَةٍ خَاصِيَّةً مِمَّا يَلِي تُمَيِّزُ الْانْتِخَابَاتِ.	0,5
معـ1	الْانْتِخَابُ حُرٌّ / الْانْتِخَابُ سِرِّيٌّ / الْانْتِخَابُ مُبَاشِرٌ / الْانْتِخَابُ عَامٌّ • الْانْتِخَابُ مِنْ حَقِّ كُلِّ التُّونِسِيِّينَ الْمُقِيمِينَ مِنَ الْجِنْسَيْنِ وَالَّذِينَ تَتَوَفَّرُ فِيهِمْ الشُّرُوطُ الْقَانُونِيَّةُ. ..... • النَّاخِبُ يَخْتَارُ مَنْ يَشَاءُ دُونَ ضُغُوطَاتٍ : ..... • لَا يَحِقُّ لِلنَّاخِبِ إِنَابَةَ فَرْدٍ آخَرَ لِيُصَوِّتَ عِوَضًا عَنْهُ : ..... • يَتَوَلَّى النَّاخِبُ التَّصْوِيتَ دَاخِلَ خُلْوَةٍ بَعِيدًا عَنِ الْأَنْظَارِ.	0,5 0,5 0,5 0,5
	السَّنَدُ 2 : رَافَقَتْ سَلْمَى أَبَاهَا إِلَى مَرْكَزِ الْاقْتِرَاعِ لِتُتَابِعَ أَجْوَاءَ الْانْتِخَابَاتِ فَلَاحَظَتْ حُضُورَ كَهْلٍ بِالْمَكَانِ وَكَانَ يَحْتَجُّ عَلَى حِرْمَانِهِ مِنْ مُمَارَسَةِ حَقِّهِ الْانْتِخَابِيِّ. **التَّعْلِيمَةُ 3 : أَذْكُرُ ثَلَاثَةَ مَوَانِعَ تَحْرِمُ بَعْضَ الْمُوَاطِنِينَ مِنْ مُمَارَسَةِ حَقِّهِمْ الْانْتِخَابِيِّ.**	
معـ2أ	أ - ..... ب- ..... ج -	0,5 0,5 0,5
معـ1	**التَّعْلِيمَةُ 4 : أَضَعُ عَلَامَةَ (x) أَمَامَ الْإِفَادَةِ السَّلِيمَةِ :** يَتَمَتَّعُ بِحَقِّ انْتِخَابِ رَئِيسِ الْجُمْهُورِيَّةِ : • عَوْنُ أَمْنٍ مُتَقَاعِدٍ ☐ • جَمِيعُ التُّونِسِيِّينَ الْبَالِغِينَ مِنَ الْعُمُرِ 18 سَنَةً وَالْمُتَمَتِّعِينَ بِحُقُوقِهِمْ الْمَدَنِيَّةِ. ☐ • طِفْلٌ تُونِسِيٌّ يَبْلُغُ مِنَ الْعُمُرِ 16 سَنَةً. ☐ • تُونِسِيٌّ مُقِيمٌ بِأَلْمَانِيَا. ☐ • أَجْنَبِيٌّ نَالَ الْجِنْسِيَّةَ التُّونِسِيَّةَ مُنْذُ ثَلَاثَةِ أَعْوَامٍ. ☐	0,5 0,5 0,5 0,5 0,5

www.najahni.tn

السَّنَدُ 3 : أَثْنَاءَ السَّهْرَةِ تَابَعَ أَفْرَادُ الْأُسْرَةِ عَلَى شَاشَةِ التِّلْفَازِ مَرَاسِمَ تَنْصِيبِ رَئِيسِ الْجُمْهُورِيَّةِ، أَدَّى الْقَسَمَ أَمَامَ أَعْضَاءِ مَجْلِسِ نُوَابِ الشَّعْبِ. 0,5 0,5

التَّعْلِيمَةُ 5 : أَرْبُطْ بِأَسْهُمٍ لِأُحَدِّدَ الْالْتِزَامَاتِ الَّتِي يَتَعَهَّدُ بِهَا رَئِيسُ الْجُمْهُورِيَّةِ خِلَالَ أَدَائِهِ الْقَسَمَ.

التَّعْلِيمَةُ 6 : أُمَيِّزُ مِمَّا يَلِي الْمَهَامَّ الَّتِي يَخْتَصُّ بِهَا رَئِيسُ الْجُمْهُورِيَّةِ بِمُفْرَدِهِ وَالَّتِي يُشَارِكُهُ فِيهَا رَئِيسُ الْحُكُومَةِ.

معـ2أ

يَلْتَزِمُ رَئِيسُ الْجُمْهُورِيَّةِ بِـ
- الْمُحَافَظَةِ عَلَى اسْتِقْلَالِ الْوَطَنِ وَسَلَامَةِ تُرَابِهِ. 0,5
- تَعْيِينِ أَعْضَاءِ مَجْلِسِ نُوَّابِ الشَّعْبِ. 0,5
- حِمَايَةِ مَصَالِحِ الْوَطَنِ وَضَمَانِ قِيَامِ دَوْلَةِ الْحَقِّ وَالْمُؤَسَّسَاتِ. 0,5

التَّعْلِيمَةُ 7 : أُسَجِّلُ تَحْتَ كُلِّ مُهِمَّةٍ يَخْتَصُّ بِهَا رَئِيسُ الْحُكُومَةِ مِثَالًا إِجْرَائِيًّا :

معـ2ب

- مُهِمَّةٌ يَقُومُ بِهَا رَئِيسُ الْحُكُومَةِ فِي عَلَاقَةٍ بِالْقَوَانِينِ الَّتِي يُصْدِرُهَا مَجْلِسُ نُوَّابِ الشَّعْبِ.
  - خَتْمُ وَنَشْرُ الْقَوَانِينِ الَّتِي يُصْدِرُهَا مَجْلِسُ النُّوَّابِ 1
  - رَسْمُ السِّيَاسَةِ الْخَارِجِيَّةِ لِلدَّوْلَةِ
  - إِشْهَارُ الْحَرْبِ وَإِعْلَانُ السِّلْمِ
- مَهَامُّ يَخْتَصُّ بِهَا رَئِيسُ الْجُمْهُورِيَّةِ 1
- مَهَامُّ تُنْجَزُ بِالتَّشَاوُرِ مَعَ رَئِيسِ الْحُكُومَةِ 1

معـ3

- مُهِمَّةٌ يَقُومُ بِهَا رَئِيسُ الْحُكُومَةِ بِالتَّشَاوُرِ مَعَ الْوَزِيرِ الْمَعْنِيِّ وَالْحُكُومَةِ. 1
  .....
- مُهِمَّةٌ يَقُومُ بِهَا رَئِيسُ الْحُكُومَةِ بَعْدَ مُدَاوَلَةِ الْحُكُومَةِ وَإِعْلَامِ رَئِيسِ الْجُمْهُورِيَّةِ. 1
  .....

السَّنَدُ 4 : تَفَاقَمَتْ ظَاهِرَةُ بِطَالَةِ حَامِلِي الشَّهَائِدِ الْعُلْيَا فَدَعَا رَئِيسُ الْحُكُومَةِ إِلَى انْعِقَادِ مَجْلِسٍ وِزَارِيٍّ لِتَدَارُسِ الْوَضْعِيَّةِ.

معـ4

التَّعْلِيمَةُ 8 : تَخَيَّلْ مُدَاخَلَةَ رَئِيسِ الْحُكُومَةِ لِلتَّحْسِيسِ بِخُطُورَةِ الْوَضْعِيَّةِ.

.....
.....

التَّعْلِيمَةُ 9 : مَا هِيَ الْإِجْرَاءَاتُ الَّتِي سَتَتَّخِذُهَا مُخْتَلَفُ الْوِزَارَاتِ لِلْحَدِّ مِنْ ظَاهِرَةِ الْبِطَالَةِ ؟

.....
.....
.....

جَدْوَلُ إِسْنَادِ الْأَعْدَادِ

الْمَعَايِيرُ / مُسْتَوَيَاتُ التَّمَلُّكِ	مَعَايِيرُ الْحَدِّ الْأَدْنَى							
	معـ1				معـ2أ		معـ2	معـ3
اِنْعِدَامُ التَّمَلُّكِ	0				0		0	0
التَّمَلُّكُ دُونَ الْأَدْنَى	0,5	1	1,5	2	0,5	1	1	1
التَّمَلُّكُ الْأَدْنَى	2,5	3	3,5	4	1,5	2	2	2
التَّمَلُّكُ الْأَقْصَى	4,5	5	5,5	6	2,5	3	3	3

مِعْيَارُ التَّمَيُّزِ	
معـ4	
0	
1,5	
3	4
5	

www.dzair.tv

امْتِحَانَات جِسْر النَّجَاح

الْـمَادَّة : التَّرْبِيَة الْإِسْلَامِيَّة الْـمُسْتَوَى : السَّنَة السَّادِسَة	**اِخْتِبَار نِهَايَة السُّدَاسِي الثَّانِي** **عَدَد : 1**	الْاسْم : ..... اللَّقَب : ..... الْقِسْم : .....

الْمَعَايِيرُ	الْأَنْشِطَةُ	النِّقَاطُ الْمُسْنَدَةُ
	السَّنَدُ 1 : فِي يَوْمِ الْجُمُعَةِ اغْتَسَلْنَا أَنَا وَأَبِي، وَلَبِسْنَا ثِيَابَنَا، وَتَطَيَّبْنَا، ثُمَّ مَشَيْنَا إِلَى الصَّلَاةِ بِسَكِينَةٍ وَوَقَارٍ، وَلَمَّا وَصَلْنَا الْمَسْجِدَ دَخَلْنَا بِهُدُوءٍ وَأَدَبٍ.	
	التَّعْلِيمَةُ 1 : أُعَمِّرُ الْجَدْوَلَ بِمَا يُنَاسِبُ.	
معـ3	• تُخْتَمُ بِخُطْبَتَيْنِ قَصِيرَتَيْنِ مُنْفَصِلَتَيْنِ.	1
	صَلَاةُ الْجُمُعَةِ • • تُعَوِّضُ صَلَاةَ الظُّهْرِ.	1
	• فَرْضٌ عَلَى الرِّجَالِ الْعُقَلَاءِ الْأَصِحَّاءِ الْمُقِيمِينَ.	1
	التَّعْلِيمَةُ 2 : أُكَمِّلُ الْآيَةَ بِمَا يُنَاسِبُ :	
معـ2أ	قَالَ اللَّهُ تَعَالَى :« يَا أَيُّهَا الَّذِينَ آمَنُوا إِذَا نُودِيَ لِلصَّلَاةِ .... »	1
	السَّنَدُ 2 : ذَكَّرَ الْإِمَامُ فِي خِطْبَتِهِ النَّاسَ بِوُجُوبِ طَاعَةِ اللَّهِ، وَالْعَمَلِ بِمَا جَاءَ فِي الْقُرْآنِ وَاتِّبَاعِ سُنَّةِ الرَّسُولِ صَلَّى اللَّهُ عَلَيْهِ وَسَلَّمَ، كَمَا ذَكَّرَهُمْ بِوُجُوبِ احْتِرَامِ كُلِّ الْمُعْتَقَدَاتِ، وَالْإِيمَانِ بِجَمِيعِ الْكُتُبِ السَّمَاوِيَّةِ.	
	التَّعْلِيمَةُ 3 : أَكْتُبُ أَمَامَ كُلِّ سُلُوكٍ «أُوَافِقُ» أَوْ «لَا أُوَافِقُ».	
معـ4	• لِي صَدِيقٌ لَا أَتَعَامَلُ مَعَهُ لِأَنَّهُ يَنْتَمِي إِلَى عَائِلَةٍ مَسِيحِيَّةٍ.	1
	• تَقْطُنُ حَيَّنَا بَعْضُ الْعَائِلَاتِ الْأَجْنَبِيَّةِ، يَتَعَامَلُونَ مَعَنَا وَنَتَعَامَلُ مَعَهُمْ مُعَامَلَةً حَسَنَةً.	1
	• فِي حَيِّنَا تَاجِرُ أَغْذِيَةٍ يَهُودِيٌّ لَا نَشْتَرِي مِنْ عِنْدِهِ، وَدَائِمًا نُشَاكِسُهُ.	1
	التَّعْلِيمَةُ 4 : أُكَمِّلُ الْآيَةَ بِمَا يُنَاسِبُ :	
معـ2أ	قَالَ اللَّهُ تَعَالَى :« وَلَا تُجَادِلُوا أَهْلَ الْكِتَابِ إِلَّا بِالَّتِي هِيَ أَحْسَنُ إِلَّا .... »	1
	السَّنَدُ 3 : وَرَكَّزَ الْإِمَامُ كَثِيرًا عَلَى الْوَفَاءِ بِالْوَعْدِ مُسْتَشْهِدًا بِحَدِيثِ رَسُولِ اللَّهِ صَلَّى اللَّهُ عَلَيْهِ وَسَلَّمَ.	

www.najahni.tn

التَّعْلِيمَةُ 5 : أَكْتُبُ الْحَدِيثَ الْمُنَاسِبَ :

معـ2أ قَالَ رَسُولُ اللَّهِ صَلَّى اللَّهُ عَلَيْهِ وَسَلَّمَ :« 1

..... »

التَّعْلِيمَةُ 6أ : أَكْتُبْ فِقْرَةً تُبَيِّنُ فِيهَا رَأْيَكَ لِمَنْ لَا يُحَافِظُ عَلَى الْوَعْدِ.

.....

معـ4 1

.....

.....

السَّنَدُ 4 : فِي الْخُطْبَةِ الثَّانِيَةِ تَحَدَّثَ الْإِمَامُ عَنِ الْحَجِّ، وَبَيَّنَ لِلَّذِينَ يَنْوُونَ الْقِيَامَ بِهَذَا الرُّكْنِ الْإِسْلَامِيِّ أَنَّهُ عَلَيْهِمُ الْالْتِزَامَ بِالْقِيَامِ بِجَمِيعِ أَرْكَانِهِ.

التَّعْلِيمَةُ 7 : أُكَمِّلُ كِتَابَةَ بَقِيَّةِ أَرْكَانِ الْحَجِّ : معـ1 1

- الْإِحْرَامُ
- 1
- 1
- 1

السَّنَدُ 5 : عِنْدَ الْانْتِهَاءِ مِنَ الْخُطْبَتَيْنِ، وَقَفَ الْإِمَامُ أَمَامَ الْمِحْرَابِ، وَكَبَّرَ تَكْبِيرَةَ الْإِحْرَامِ وَشَرَعَ فِي الصَّلَاةِ، فَقَرَأَ الْفَاتِحَةَ ثُمَّ تَلَا مَا تَيَسَّرَ مِنْ سُورَةِ النَّبَإِ.

التَّعْلِيمَةُ 8 : بَيِّنْ ثَلَاثَ آيَاتٍ وَرَدَتْ بِسُورَةِ النَّبَإِ بِوَضْعِ عَلَامَةِ (x) ثُمَّ اكْتُبْهَا مُرَتَّبَةً : معـ2

- وَبُرِّزَتِ الْجَحِيمُ لِمَنْ يَرَى ( ) 0,5
- فَإِنَّ الْجَنَّةَ هِيَ الْمَأْوَى ( ) 0,5
- فَإِنَّ الْجَحِيمَ هِيَ الْمَأْوَى ( ) 0,5
- إِنَّ جَهَنَّمَ كَانَتْ مِرْصَادًا ( ) 0,5
- لِلطَّاغِينَ مَآبًا ( ) 0,5
- لَابِثِينَ فِيهَا أَحْقَابًا. ( ) 0,5

.....

.....

.....

جَدْوَلُ إِسْنَادِ الْأَعْدَادِ

الْمَعَايِيرُ / مُسْتَوَيَاتُ التَّمَلُّكِ	مَعَايِيرُ الْحَدِّ الْأَدْنَى								التَّمَيُّزُ	
	معـ1أ	معـ1ب	معـ2أ	معـ2ب	معـ3أ		معـ3ب		معـ4	
إِنْعِدَامُ التَّمَلُّكِ (---)	0	0	0	0	0		0		0	
التَّمَلُّكُ دُونَ الْأَدْنَى (+--)	0.5	0,5	0,5	0,5	0,5	1	0،5	1	1	
التَّمَلُّكُ الْأَدْنَى (++-)	1	1	1	1	1.5	2	1،5	2	2	3
التَّمَلُّكُ الْأَقْصَى (+++)	1.5	1,5	1.5	1,5	2,5	3	2,5	3	4	

الشَّفَوِيُّ

- سَلَامَةُ النُّطْقِ : مِنْ 0 إِلَى 1
- الْإِسْتِرْسَالُ : مِنْ 0 إِلَى 1
- الْإِسْتِظْهَارُ الْكَامِلُ : مِنْ 0 إِلَى 1.5
- التِّلَاوَةُ : مِنْ 0 إِلَى 1.5

$\frac{\cdot}{04}$

$\frac{\cdot}{20} = \frac{\cdot}{4} + \frac{\cdot}{16}$

www.najahni.tn

امْتِحَانَات جِسْر النَّجَاح

الْـمَادَّة : التَّرْبِيَة الْإِسْلَامِيَّة الْـمُسْتَوَى : السَّنَة السَّادِسَة	اِخْتِبَار نِهَايَة السُّدَاسِي الثَّانِي عَدَد : 2	الْاسْم : ..... اللَّقَب : ..... الْقِسْم : .....

الْمَعَايِيرُ	الْأَنْشِطَةُ	النِّقَاطُ الْمُسْنَدَةُ
	السَّنَدُ 1 : فِي صَبِيحَةِ الْيَوْمِ التَّاسِعِ مِنْ شَهْرِ ذِي الْحِجَّةِ جَلَسْتُ وَأَفْرَادَ عَائِلَتِي أَمَامَ التِّلْفَازِ نُتَابِعُ وُقُوفَ الْحَجِيجِ بِعَرَفَة وَكَانَ أَخِي الصَّغِيرُ يُحَدِّقُ فِي الصُّورَةِ لَعَلَّهُ يَرَى جَدِّي وَسَطَ تِلْكَ الْأَمْوَاجِ الْبَشَرِيَّةِ الْوَافِدَةِ مِنْ جَمِيعِ بِقَاعِ الْعَالَمِ لِأَدَاءِ مَنَاسِكِ الْحَجِّ.	
معـ1أ	**التَّعْلِيمَةُ 1 : أَذْكُرُ ثَلَاثَ فَوَائِدَ تُحَقِّقُهَا فَرِيضَةُ الْحَجِّ.**	
☐	•	0,5
☐	•	0,5
☐	•	0,5
	التَّعْلِيمَةُ 2 : أُمَيِّزُ بَيْنَ أَرْكَانِ الْحَجِّ وَوَاجِبَاتِهِ وَأَرْبُطُ بِأَسْهُمٍ.	
معـ3أ	• الطَّوَافُ بِالْكَعْبَةِ.	0,5
☐	• نَحْرُ الْهَدْيِ.	0,5
☐	أَرْكَانُ الْحَجِّ • • رَمْيُ الْجَمَرَاتِ.	0,5
☐	• الْإِحْرَامُ.	0,5
☐	وَاجِبَاتُ الْحَجِّ • • الْوُقُوفُ بِعَرَفَة.	0,5
☐	• الْمَبِيتُ بِمِنَى.	0,5
	التَّعْلِيمَةُ 3 : أَذْكُرُ مُنَاسَبَةً أَوْ حَدَثًا يُحَقِّقُ التَّقَارُبَ بَيْنَ الْبَشَرِ وَأُبَيِّنُ مَا يُخَلِّفُ مِنْ فَوَائِدَ.	
معـ2أ	• **الْمُنَاسَبَةُ :**	0,5
☐	• **الْفَوَائِدُ :**	
	التَّعْلِيمَةُ 4 : أُتِمُّ كِتَابَةَ الْآيَةِ 213 مِنْ سُورَةِ الْبَقَرَةِ لِأَسْتَدِلَّ عَلَى تَشْجِيعِ الدِّينِ الْإِسْلَامِيِّ لِلتَّقَارُبِ وَالتَّعَاوُنِ بَيْنَ الْبَشَرِ.	
معـ2ب	قَالَ اللَّهُ تَعَالَى :« كَانَ النَّاسُ أُمَّةً وَاحِدَةً فَبَعَثَ اللَّهُ	0,5
☐	..... فِيمَا اخْتَلَفُوا فِيهِ. صَدَقَ اللَّهُ الْعَظِيمُ.	
	السَّنَدُ 2 : عَادَ جَدِّي مِنَ الْحَجِّ فَسَعِدْتُ بِلِقَائِهِ وَصِرْتُ أَنْعَمُ بِقُرْبِهِ وَأُرَافِقُهُ كُلَّ يَوْمِ جُمُعَةٍ إِلَى الْجَامِعِ.	
	التَّعْلِيمَةُ 5 : أَكْتُبُ «صَوَابٌ» أَوْ «خَطَأٌ».	

www.najahni.tn

معـ1ب	- تَتَكَوَّنُ صَلَاةُ الْجُمُعَةِ مِنْ خُطْبَتَيْنِ وَرَكْعَتَيْنِ.	0,5
	- تُسْبَقُ خُطْبَةُ صَلَاةِ الْعِيدِ بِرَكْعَتَيْنِ.	0,5
	- صَلَاةُ الْجُمُعَةِ سُنَّةٌ مُؤَكَّدَةٌ.	0,5
معـ2أ	**التَّعْلِيمَةُ 6 : مَا هِيَ فَوَائِدُ صَلَاةِ الْجُمُعَةِ وَالْعِيدَيْنِ ؟**	
	.....	
معـ3ب	**التَّعْلِيمَةُ 7 : أُرَتِّبُ مَرَاحِلَ أَدَاءِ صَلَاةِ الْعِيدَيْنِ بِكِتَابَةِ الْأَرْقَامِ مِنْ 1 إِلَى 6.**	
	• خُطْبَتَانِ قَصِيرَتَانِ مُنْفَصِلَتَانِ.	0,5
	• تَكْبِيرَةُ الْقِيَامِ لِلرَّكْعَةِ الثَّانِيَةِ مَتْبُوعَةٌ بِخَمْسِ تَكْبِيرَاتٍ.	0,5
	• تَكْبِيرَةُ الْإِحْرَامِ وَسِتُّ تَكْبِيرَاتٍ زَوَائِدٍ.	0,5
	• تِلَاوَةُ الْفَاتِحَةِ وَسُورَةٍ فِي بِدَايَةِ الرَّكْعَةِ الثَّانِيَةِ.	0,5
	• تِلَاوَةُ الْفَاتِحَةِ وَسُورَةٍ يُسَنُّ أَنْ تَكُونَ سُورَةُ الْأَعْلَى فِي الرَّكْعَةِ الْأُولَى.	0,5
	• النِّيَّةُ لِلصَّلَاةِ.	0,5
	السَّنَدُ 3 : خِلَالَ الْخُطْبَةِ رَوَى الْإِمَامُ قِصَّةَ الرَّاعِي الَّذِي مَرَّ بِهِ عَبْدُ اللَّهِ ابْنُ عُمَرَ وَعَرَضَ عَلَيْهِ أَنْ يَبِيعَهُ شَاةً تَكُونُ لَهُ وَلِرِفَاقِهِ وَلِيمَةً وَأَنْ يُوهِمَ صَاحِبَهَا بِأَنَّ ذِئْبًا قَدْ أَكَلَهَا، لَكِنَّ الرَّاعِي لَمْ يَغْتَرَّ بِكَلَامِهِ وَمَضَى فِي سَبِيلِهِ مُرَدِّدًا : « فَأَيْنَ اللَّهُ... ؟ أَيْنَ اللَّهُ...؟»	
معـ4	**التَّعْلِيمَةُ 8 :**	
	• **بِمَ تَصِفُ هَذَا الرَّاعِي ؟**	1
	• **التَّعْلِيلُ :**	1
معـ2أ	• **مَا هِيَ فَوَائِدُ هَذِهِ الصِّفَةِ عَلَى الْفَرْدِ وَالْمُجْتَمَعِ ؟**	
	.....	0,5
معـ2ب	**التَّعْلِيمَةُ 9 : يَتَمَيَّزُ الرَّاعِي بِخِصَالٍ أَجَلَّهَا الرَّسُولُ الْكَرِيمُ فِي حَدِيثِهِ الَّذِي رَوَاهُ ابْنُ حَيَّانَ فَقَالَ:**	
	.....	0,5
	السَّنَدُ 4 : فِي الْأَثْنَاءِ عَرَّجَ الْإِمَامُ عَلَى سِيرَةِ تَاجِرٍ مُتَحَيِّلٍ يَبِيعُ زَبَائِنَهُ بَضَائِعَ تَحْمِلُ عُيُوبًا لَا يُطْلِعُهُمْ عَلَيْهَا.	
معـ4	**التَّعْلِيمَةُ 10 : أَبْدِ رَأْيَكَ فِي سُلُوكِ هَذَا التَّاجِرِ.**	
	.....	1
	التَّعْلِيمَةُ 11 : مَا هِيَ التَّأْثِيرَاتُ السَّلْبِيَّةُ لِمِثْلِ هَذِهِ الْمُمَارَسَاتِ ؟	
	.....	1
معـ2ب	**التَّعْلِيمَةُ 12 : أَسْتَدِلُّ بِحَدِيثٍ نَبَوِيٍّ يَحُثُّ عَلَى تَجَنُّبِ الْغِشِّ.**	
	.....	0,5

www.najahni.tn

امْتِحَانَات جِسْر النَّجَاح

الْـمَادَّة : التَّرْبِيَة الْإِسْلَامِيَّة الْـمُسْتَوَى : السَّنَة السَّادِسَة	اِخْتِبَار نِهَايَة السُّدَاسِي الثَّانِي عَدَد : 3	الْاسْم : ..... اللَّقَب : ..... الْقِسْم : .....

الْمَعَايِيرُ	الْأَنْشِطَةُ	النِّقَاطُ الْمُسْنَدَةُ
	السَّنَدُ 1 : يُقْبِلُ أَبُوكَ كُلَّ يَوْمٍ عَلَى آدَاءِ صَلَوَاتِ الْفَجْرِ وَالشَّفْعِ وَالْوَتْرِ وَهِيَ مِنَ السُّنَنِ الْمُؤَكَّدَةِ.	
	التَّعْلِيمَةُ 1 : أُعَمِّرُ الْجَدْوَلَ بِمَا يُنَاسِبُ :	0,5
معـ3	الصَّلَاةُ / عَدَدُ رَكَعَاتِهَا / وَقْتُ آدَائِهَا	0,5
☐	الْفَجْرُ / ..... /	0,5
☐	الشَّفْعُ / ..... /	0,5
☐	الْوَتْرُ / ..... /	0,5
		0,5
	السَّنَدُ 2 : الْعِبَادَةُ لَا تَتَمَثَّلُ فِي الصَّلَاةِ فَقَطْ وَإِنَّمَا فِي السُّلُوكَاتِ وَالْأَخْلَاقِ الْحَسَنَةِ وَكَيْفِيَّةِ التَّصَرُّفِ مَعَ النَّاسِ، وَقَدْ حَثَّنَا الرَّسُولُ صَلَّى اللَّهُ عَلَيْهِ وَسَلَّمَ فِي أَحَادِيثِهِ عَلَى ذَلِكَ.	
	التَّعْلِيمَةُ 2 : أَكْتُبُ الْحَدِيثَ الْمُنَاسِبَ فِي كُلِّ مَرَّةٍ.	
معـ2أ	- حَثَّ الرَّسُولُ صَلَّى اللَّهُ عَلَيْهِ وَسَلَّمَ الْمُسْلِمَ عَلَى الْمُحَافَظَةِ عَلَى الْوَعْدِ.	
☐	« ..... »	1
	- بَيَّنَ لَنَا الرَّسُولُ صَلَّى اللَّهُ عَلَيْهِ وَسَلَّمَ الْمُسْلِمَ الْحَقَّ.	
☐	« ..... »	1
	- حَثَّنَا الرَّسُولُ صَلَّى اللَّهُ عَلَيْهِ وَسَلَّمَ عَلَى احْتِرَامِ مَتَاعِ الْغَيْرِ.	
☐	« ..... »	1
	التَّعْلِيمَةُ 3 : حَثَّنَا الرَّسُولُ صَلَّى اللَّهُ عَلَيْهِ وَسَلَّمَ عَلَى تَأْدِيَةِ الْأَمَانَةِ. **هَلْ يُعْتَبَرُ الْعَمَلُ أَمَانَةً وَكَيْفَ ذَلِكَ ؟ وَمَا رَأْيُكَ فِي مَنْ لَا يُنْجِزُ عَمَلَهُ عَلَى أَحْسَنِ وَجْهٍ، وَمَاذَا يَنْجَرُّ عَلَى ذَلِكَ.**	
معـ4	.....	1,5
☐	.....	1,5
☐	.....	1
☐		

www.najahni.tn

.....

.....

.....

السَّنَدُ 3 : وَلَا يَجِبُ نِسْيَانُ كِتَابِ اللَّهِ لِذَلِكَ يَجِبُ أَنْ نُوَاظِبَ عَلَى حِفْظِ وَتِلَاوَةِ السُّوَرِ وَالْآيَاتِ الْقُرْآنِيَّةِ.

التَّعْلِيمَةُ 4 : أَصِلْ بِسَهْمٍ بَيْنَ سُورَةِ النَّبَإِ وَثَلَاثِ آيَاتٍ وَرَدَتْ بِهَا :

معـ1

سُورَةُ (النَّبَإِ) •	• وَخَلَقْنَاكُمْ أَزْوَاجًا.	1
	• لِنُخْرِجَ بِهِ حَبًّا وَنَبَاتًا.	1
	• وَإِذَا النُّفُوسُ زُوِّجَتْ.	1
	• كَلَّا سَيَعْلَمُونَ.	
	• كَلَّا إِنَّهَا تَذْكِرَةٌ.	

التَّعْلِيمَةُ 5 : أُرَتِّبُ الْآيَاتِ التَّالِيَةَ مِنْ سُورَةِ «النَّازِعَاتِ».

معـ2ب

وَالْأَرْضَ بَعْدَ ذَلِكَ دَحَاهَا	◯	0,5
وَأَغْطَشَ لَيْلَهَا وَأَخْرَجَ ضُحَاهَا	◯	0,5
وَالْجِبَالَ أَرْسَاهَا	◯	0,5
أَخْرَجَ مِنْهَا مَاءَهَا وَمَرْعَاهَا	◯	0,5
أَأَنْتُمْ أَشَدُّ خَلْقًا أَمِ السَّمَاءُ بَنَاهَا	◯	0,5
رَفَعَ سَمْكَهَا فَسَوَّاهَا	◯	0,5

جَدْوَلُ إِسْنَادِ الْأَعْدَادِ

الْمَعَايِيرُ / مُسْتَوَيَاتُ التَّمَلُّكِ	مَعَايِيرُ الْحَدِّ الْأَدْنَى					التَّمَيُّزُ
	معـ1أ	معـ1ب	معـ2أ	معـ 2ب	معـ 3	معـ4
نِعْدَامُ التَّمَلُّكِ	0	0	0	0	0	0
التَّمَلُّكُ دُونَ الْأَدْنَى	1	0,5	1	0,5	1	1
التَّمَلُّكُ الْأَدْنَى	2	1	2	1	2	2
التَّمَلُّكُ الْأَقْصَى	3	1,5	3	1,5	3	3

الشَّفَوِيُّ

- سَلَامَةُ النُّطْقِ : مِنْ 0 إِلَى 1
- الْإِسْتِرْسَالُ : مِنْ 0 إِلَى 1
- الْإِسْتِظْهَارُ الْكَامِلُ : مِنْ 0 إِلَى 1
- التِّلَاوَةُ : مِنْ 0 إِلَى 1

.....	+	.....	=	.....
15		5		20

www.najahni.tn

2 - Circle the right word. (3 marks)

- Angela's bedroom is small. There is a desk (**on** - **in**) the left and a bed on (**the** - **her**) right. On the floor, there (**are** - **is**) a big red carpet between them.

3 - Match the sentence parts. (There is an extra part.) (2 marks)

1 - This clothes shop sells •	• a - The window and the door.
2 - It's between •	• b - the bank and the restaurant.
	• c - beautiful girls' jackets.

Answers	1	2	
	.....	.....	3
			.....

III - WRITING (6 marks)

1 - Reorder the letters and write the words. (3 marks)

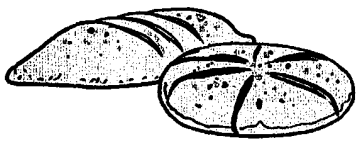

r d e b a

.....

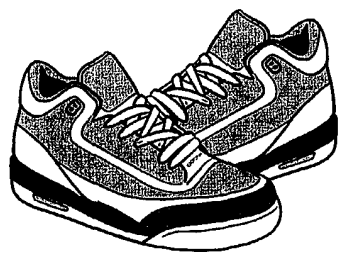

e k s a s r e n

.....

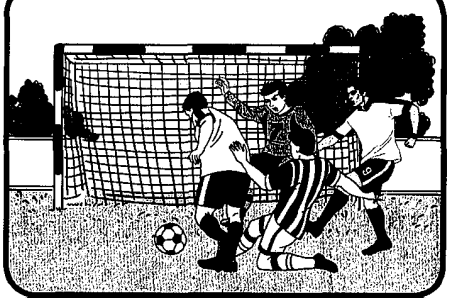

o l o l b f a t

.....

2 - Reorder the words to make sentences. (3 marks)

1	sister's - before - **Mum** - she - hair - combs - to school - goes - my .....
2	a black - wearing - **The nice** - coat - little - is - girl .....
3	listening - likes - songs - **She** - French - painting - to - and .....

www.najahni.tn

Examens Jisr El Najeh

matière : Anglais niveau : 6ème année	End - of - term test N°4	nom : ..... prénom : ..... 6ème : .....

THE TEXT

Sara's uncle lives with his wife and two daughters in Bradford, England. His house has six rooms. The living-room, the dining-room and the kitchen are large, but the bedrooms and the bathroom are small.

There is a garage and a big front garden. There aren't any flowers in the garden but there are some apple trees.

Sara visits her uncle every August. In the morning, she goes to the supermarket with her two cousins but in the afternoon, they stay at home and play computer games. their favourite game is *'Duolingo'*.

I - THE QUESTIONS

1 - Tick (√) the right answer. (2 marks)

- There are a - two ☐ b - three ☐ bedrooms in the uncle's house.
- The uncle's children are a - boys. ☐ b - girls. ☐

2 - Circle (YES) or (NO) . (2 marks)

a	There are fruit trees in the garden.	Yes	No
b	Sara visits her uncle in summer.	Yes	No

3 - Complete the sentences. (2 marks)

- Sara likes playing ..... . it's her ..... computer game.

II - LANGUAGE (8 marks)

1 - Fill in the blanks with [closed - fly - red - right]. (There is an extra word.) (3 marks)

I've got two small birds in a cage: one is yellow and the other is ..... . They can't ..... because the cage is always ..... . I love them very much.

www.najahni.tn

II - LANGUAGE (8 marks)

1 - Fill in the blanks with | **can - cartoon - is - colouring** | **. (There is an extra word.) (3 marks)**

Little Tony is 4 years old. He can't read or write but he ..... sing and play. Now he is ..... pictures of his favourite ..... star *'Spiderman'*.

2 - Write the opposite of the underlined words. (2 marks)

Hi, Mum! I'm in Montreal with my cousin Selma. Montreal is a **small** ≠ ..... city in the east of Canada. There are many **old** ≠ ..... houses in it.

3 - Match the sentence parts. (There is an extra part.) (3 marks)

1 - Mr. Pickwick gets up early •	• a - for lunch.
2 - He prepares sandwiches •	• b - chocolate cake.
3 - Then he goes to •	• c - in the morning.
	• d - work at the airport.

Answers	1	2	3
	.....	.....	.....

III - WRITING (6 marks)

1 - Correct the underlined mistakes. (3 marks)

Little Salim is in class now. He **have** (.....) a maths lesson about **chapes** (.....) : rectangles , circles, **sequares** (.....) and triangles.

2 - Complete the dialogue with the parts in the box. (There is an extra part.) (3 marks)

- Happy holiday, then !
- They can run and jump.
- the south of Tunisia.
- What's the weather like there?

Jeff : Are you going on holiday in November?

Eric : Yes, I'm going to ..... .

Jeff : Fantastic! ..... .

Eric : It's hot and sunny.

Jeff : Not like here in England . ...

www.najahni.tn

Examens Jisr El Najeh

matière : Anglais niveau : 6ème année	End - of - term test N°3	nom : ..... prénom : ..... 6ème : .....

THE TEXT

Hi, Marianne,

How are you? Everyone is fine here. You want me to tell you about my family's favourite food.

Well, I like fish, salad and Italian Pizza but I don't like spaghetti or meat. My sister, Pat, eats a lot of fruit: Bananas, apples, oranges... and she doesn't like restaurants at all. My brother, Jacky, likes sandwiches and fruit juice. Fast food restaurants are his favourite places.

My parents don't like any food with meat. They say it isn't good for people of their age. Their favourite food is chicken soup and brown bread.

A funny thing: everybody in my family likes ice-cream!

Love, Jill

I - THE QUESTIONS (6 marks)

1 - Tick (√) the right answer. (2 marks)

- There are a - four ☐ b - five ☐ people in Jill's family.
- They all like a - ice-cream. ☐ b - fruit. ☐

2 - Circle (YES) or (NO) . (2 marks)

a	Marianne is writing to Jill about her family's favourite food.	Yes	No
b	Jill's family like eating at restaurants.	Yes	No

3 - Complete the sentences. (2 marks)

- Jill and her ..... don't eat ..... .

www.nalahni.tn

2 - Circle the right word. (2 marks)

- Every Saturday afternoon, Mrs. Roberts (**takes - is taking**) her two sons to the sports club in her home town. They meet (**their - there**) friends and play tennis together.

3 - Match the sentence parts. (There is an extra part.) (3 marks)

1 - Mrs. Smith has got a small cooker •
2 - a sofa •
3 - and two small beds •

- a - in the bathroom
- b - in the living-room
- c - in the kitchen
- d - in her children's bedroom

Answers	1	2	3
	.....	.....	.....

III - WRITING (6 marks)

1 -

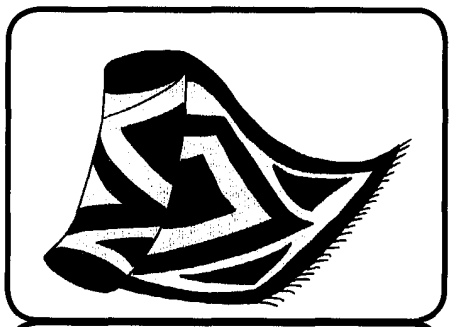

Reorder the letters and write the words. (3 marks)

t a p c r e

.....

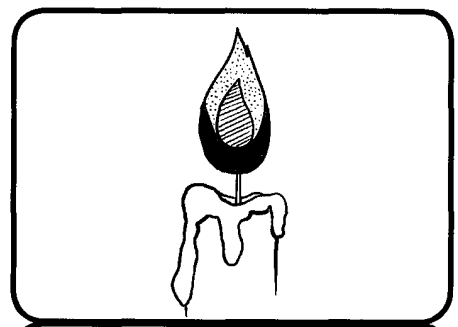

a e d n c l

.....

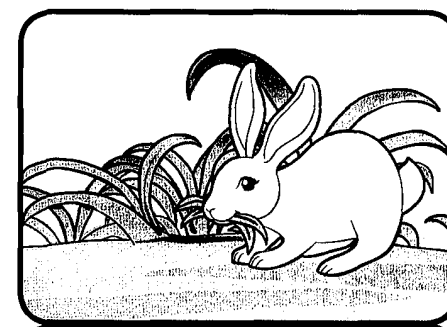

b a b r t i

.....

2 - Complete the dialogue with the parts in the box. There is an extra part. (3 marks)

- It's in March.
- Are you having a party?
- like birthday parties.
- Today is January 25.

Dan : When is your dad's birthday, Pam?
Pam : It's on February 25.
Dan : It's not today, then !
Pam : ..... .
Dan : It's after one month , then ! ..... .

Pam : No, dad doesn't ..... .

Dan : Oh , dear!

www.najahni.tn

Examens Jisr El Najeh

matière : Anglais niveau : 6ème année	End - of - term test N°2	nom : ..... prénom : ..... 6ème : .....

THE TEXT

Every winter, Malika and her family go to Tozeur. They like the south of Tunisia very much because it is not cold there. It's always sunny and fine.

This year, Malika's family are going to Ain Draham, in the northwest. Malika's brother, Amine, wants to see snow there. He wants to play with it and make snowballs.

-"I love the trees and grass when they are green and white," he says.

I - THE QUESTIONS (6 marks)

1 - Tick (√) the right answer. (2 marks)

- The text is about two
  - a - seasons. ☐
  - b - towns. ☐
- Amine likes snow because he can
  - a - play with Malika. ☐
  - b - make snowballs. ☐

2 - Circle (YES) or (NO) . (2 marks)

a	Tozeur is near Ain Draham.	Yes	No
b	There's no sunshine in Tozeur.	Yes	No

3 - Complete the sentences. (2 marks)

a - This year Malika's family are going to Ain Draham because Amine ..... .

b - Trees and grass are green and white because there's ..... on them.

II - LANGUAGE (8 marks)

1- Fill in the blanks with [**next - lessons - before - goes**] . **(There is an extra word.) (3 marks)**

Jane is 8 years old. She ..... to a primary school in her town. Today she has three ..... only : Geography, Maths and French. In the afternoon, she goes to the music club. It's ..... to her school.

www.najahni.tn

I'm Eddy. I live in London, the capital of England. I have two ..... :
a rabbit and a dog. Every ....., I take the dog out for a walk, but I ..... take the rabbit. It's very young.

2 - Circle the right word. (2 marks)

- Uncle Ahmed is a farmer. (**Every - In - Very**) Thursday, he goes to the market (**to sell - sell - selling**) vegetables, eggs and milk.

3 - Match the sentence parts. (There is an extra part.) (3 marks)

1 - On Sunday, I get up late •
2 - I wash my face •
3 - Then I have breakfast •

- a - and have dinner together.
- b - with all the family.
- c - and brush my teeth.
- d - because it's a holiday.

Answers	1	2	3
	.....	.....	.....

III - WRITING (6 marks)

1 - Correct the underlined mistakes. (3 marks)

I'm only 6 years old but I can write all the **manths** (.....) except **Febuery** (.....) and **Aegost** (.....) . I can't spell them correctly.

2 - Match the questions with the answers. (There is an extra answer.) (3 marks)

Questions	Answers
1 - When is your birthday?	a - There are four.
2 - What is your favourite season?	b - It's 7 o'clock.
3 - How many desks are there?	c - It's in April.
	d - I like spring.

Answers
1 + ...
2 + ...
3 + ...

www.najahni.tn

Examens Jisr El Najeh

matière : Anglais niveau : 6ème année	End - of - term test N°1	nom : ..... prénom : ..... 6ème : .....

THE TEXT

Today is the first day at school. Anna is going back after the long summer holidays. She is wearing new clothes: blue jeans, a brown jacket and grey sneakers. She has got a new schoolbag, too. It's pink.

Her favourite subjects are Maths and English, but she also loves music lessons because she can practise playing the guitar and singing. Anna wants to be a music teacher in the future.

I - THE QUESTIONS (6 marks)

1 - Tick (√) the right answer. (2 marks)

- Anna is a
  - a - teacher. ☐
  - b - pupil. ☐
- At school, she loves
  - a - three school subjects. ☐
  - b - two school subjects. ☐

2 - Complete the answers. (2 marks)

Questions	Answers
a - Are the colours of Anna's clothes the same?	a - The colours of Anna's clothes are ..... .
b - What is Anna wearing on her feet?	b - She's wearing ..... .

3 - Circle (YES) or (NO) . (2 marks)

a	Anna's schoolbag is very old.	Yes	No
b	Anna doesn't like the summer holidays because they are long.	Yes	No

II - LANGUAGE (8 marks)

1- Fill in the blanks with can't - afternoon - hobbies - pets **. (There is an extra word.) (3 marks)**

www.najahni.tn

Examens Jisr El Najeh

matière : Production écrite niveau : 6ème année	**Examen du 2ème semestre** **N°5**	**nom :** ..... **prénom :** ..... **6ème :** .....

Enoncé : En regardant un documentaire sur le Net ,tu découvres pour la première fois le mode de vie des touaregs, peuple du désert.

Ecris un texte cohérent d'au moins 8 phrases intégrant un passage décrivant ce peuple .

.....
.....
.....
.....
.....
.....
.....
.....
.....
.....
.....
.....
.....
.....
.....
.....
.....
.....
.....

Adéquation

-	0
+	De 0,5 à 1,5
++	2
+++	De 2,5 à 3

Lisibilité

-	0
+	0,5
++	1
+++	1,5

Cohérence

-	0
+	De 0,5 à 1,5
++	2
+++	De 2,5 à 3

Richesse du vocabulaire

-	De 0 à 1,5
+	
++	
+++	

Présentation C7

-	De 0 à 1
+	
++	
+++	

www.najahni.tn

Dire - Lucie ..... dans sa prochaine lettre à son amie Isabelle qu'elle est en bonne santé.

Lire - Bruno passera un examen de français. Avant d'aller à l'école sa maman lui fait la recommandation suivante : ..... bien l'énoncé de l'épreuve !

C3

3 - Conjugue les verbes pronominaux proposés au présent.

- Je (se lever) ..... tard quand il fait froid en hiver .
- Nous (s'amuser) ..... avec nos neveux.
- Mes parents (se promener) ..... dans la forêt .

C3

Correction linguistique	
-	0
+	De 0,25 à 2,75
++	3
+++	De 3,25 à 4,5

C3

Présentation	
-	De 0 à 1,5
+	
++	
+++	

C7

note : ..... / 6

Le pas de notation : 0,25

[redacted]

Pourquoi je voyage ?

Avez-vous ..... posé cette question ?

Pour ma part , le voyage est ..... pour mettre de la puissance dans ma vie par les rencontres qu'ils me procurent , par ..... divers qu'il me permet de traverser , par ..... que je peux découvrir et par les expériences qu'il me permet de vivre.

Le voyage nous aide à rester jeune plus ..... et de vivre le vrai sens du mot « liberté ».

Je suis curieux de nature. Et je suis d'accord avec cette phrase de Saint-Augustin: ***" le monde est un livre, et ceux qui ne ..... pas n'en lisent qu'une page".***

Qu'attendez - vous alors ?

Correction linguistique	
-	0
+	De 0,5 à 1,5
++	2
+++	De 2,5 à 3

C4

Présentation	
-	De 0 à 1
+	
++	
+++	

C7

note : ..... / 4

Le pas de notation : 0,5

www.naiahni.tn

[redacted]

matière : Langue – Dictée niveau : 6ème année	Examen du 2ème semestre N°5	nom : ..... prénom : ..... 6ème : .....

1 - Réécris les phrases en déplaçant le complément non essentiel.

- Amélie est partie voir son amie en voiture.

→ .....

- Nous attendons, avec impatience, les vacances d'été.

→ .....

- Sébastien aime vivre dans un beau palais comme un prince.

→ .....

C3

2 - Lis les phrases suivantes et barre le complément non essentiel.

- Emmanuel récite son poème d'une façon expressive.
- Maman prépare dans la cuisine un bon gaufre au chocolat.
- Dans les contes , les fées possèdent des pouvoirs magiques.

C3

3 - Lis la phrase suivante puis remplis convenablement le tableau.

- Mon père me demande de penser sérieusement à mon avenir .

C.O.I	C.de manière	C.O.D
.....	.....	.....

C3

1 - Complète les phrases suivantes par les verbes « vouloir » ou « pouvoir » au présent.

- Les enfants ne ..... pas travailler dans ce bruit.(pouvoir)
- Ces joueurs ..... gagner le match .(vouloir)
- Nous ..... faire ce voyage .(vouloir)

C3

2-Complète par les verbes de la marge au temps convenable.

Ecrire | - Hier, j'..... une lettre à ma cousine à Venise.

www.najahri.tn

b) Remplace ce qui est souligné par son synonyme du texte.

- La table placée au milieu de la maisonnette est très courte.
- La table placée au milieu de la maisonnette est ..... .

c) Cherche un nom du texte pouvant remplacer l'expression soulignée.

- Les Chinois utilisent les baguettes avec un savoir-faire.
- Les Chinois utilisent les baguettes avec ..... .

Comp. du voc

0
0,5 → 1,5
2
2,5 → 3

C3

3 – Relie par une flèche chaque expression par son explication.

Une malle •	• Appareil de chauffage.
Un poêle •	• Tissu fait de paille.
Une natte •	• Un coffre dans lequel on place nos affaires.

4 – Relève une phrase ou un détail qui montre que cette famille est pauvre

.....

.....

.....

.....

Justification d'une réponse

0
0,5 → 2,5
3
3,5 → 4,5

C4

5 – Dans cette maison chinoise, il n'y a pas assez de meubles. Cherche une phrase qui le montre.

.....

.....

.....

6 – Les Chinois utilisent les baguettes avec maîtrise .Ecris la phrase qui le prouve.

.....

.....

.....

Dépassement du texte

0 → 3

C6

7 – Veux –tu vivre comme cette famille ? Dis pourquoi .

.....

.....

.....

.....

www.najahni.tn

matière : Lecture – compréhension niveau : 6ème année	Examen du 2ème semestre N°5	nom : ..... prénom : ..... 6ème : .....

Dans une maison chinoise

Après le coucher du soleil, il faisait sombre dans la petite maison de Moui-Lou. Il n'y avait qu'une petite fenêtre où, à la place de la vitre habituelle, il y avait une feuille de papier blanc transparent.

En Chine, on ne voit de vitres que dans les maisons riches. Dans un coin, il y avait un poêle en argile recouvert d'une natte et qui servait de lit. Dans un autre coin se trouvait une grande malle en bois où les vêtements de Moui-Lou étaient rangés.

Au milieu de la maisonnette était placée une petite table très basse sur laquelle on voyait deux assiettes en bois ; l'une remplie de riz cuit, l'autre de légumes coupés très fins.

Moui-Lou, Théou-Li et son fils s'assirent par terre autour de la petite table et commencèrent leur repas.

Tenant entre les doigts de la main droite deux baguettes de bois avec lesquelles ils attrapaient de petites quantités de riz et de légumes, ils les portaient à leur bouche avec une grande habileté, les baguettes se heurtaient l'une contre l'autre avec un bruit sec et volaient en avant et en arrière.

Le riz et les légumes disparaissaient en un clin d'œil et le repas fut terminé en quelques minutes.

D'après N.Dmitrieva
« Le thé Yak »

1 – Colorie la bonne réponse.

- Les Chinois mangent le riz et les légumes avec des baguettes.
- Cette famille prend son repas dans une salle à manger luxueuse.
- Les Chinois mangent de façon très rapide, en un temps très court.

2 – a) Trouve dans le texte le contraire de l'adjectif souligné.

- La petite maison de Moui-Lou est claire.
- La petite maison de Moui-Lou est ..... .

Comp. globale
0
0,5 → 2,5
3
3,5 → 4,5

C2

www.najahni.tn

Examens Jisr El Najeh

matière : Production écrite niveau : 6ème année	**Examen du 2ème semestre** **N°4**	**nom :** ..... **prénom :** ..... **6ème :** .....

Enoncé : Tu as vu à la télévision un documentaire qui décrit un pays lointain et le mode de vie de ses habitants. **Raconte dans un récit d'au moins 8 phrases à tes camarades qui n'ont pas pu suivre le film tout ce que tu as vu, dans un texte cohérent intégrant un passage descriptif.**

.....
.....
.....
.....
.....
.....
.....
.....
.....
.....
.....
.....
.....
.....
.....
.....
.....
.....
.....

Adéquation

-	0
+	De 0,5 à 1,5
++	2
+++	De 2,5 à 3

Lisibilité

-	0
+	0,5
++	1
+++	1,5

Cohérence

-	0
+	De 0,5 à 1,5
++	2
+++	De 2,5 à 3

Richesse du vocabulaire

-	De 0 à 1,5
+	
++	
+++	

Présentation C7

-	De 0 à 1
+	
++	
+++	

www.najahni.tn

Dire (3ème personne)	- Ne ..... jamais de bêtises !	C3
Ecrire (2ème personne)	- ..... avec soin nos productions écrites !	

3 - Transforme les verbes soulignés au pluriel.

- Je ne peux pas porter cette valise.

→ .....

- Veux-tu visiter l'amphithéâtre d'El Jem ?

→ .....

- Eric peut mettre son portable au mode silencieux.

→ .....

C3

Correction linguistique	
-	0
+	De 0,25 à 2,75
++	3
+++	De 3,25 à 4,5

C3

Présentation	
-	De 0 à 1,5
+	
++	
+++	

C7

note : ..... / 6

Le pas de notation : 0,25

[redacted]

Une belle tradition

La semaine dernière, c'était la fête au village. Chaque année, c'est la tradition. Pendant la semaine qui marque le milieu de l'hiver, tous les habitants du village ..... pour fêter l'hiver. Plusieurs activités sont ..... Il y a de la pêche sur la glace, des courses de ..... à chiens, de la danse ..... et beaucoup de jeux pour les jeunes et les moins jeunes. Cette année, j'ai participé à un atelier d'art où on confectionnait des masques. Mon frère, lui, a appris à construire ..... à la manière des Inuits. Comme c'est la tradition, la journée ..... autour d'un grand feu de joie, et tout le monde dansait au son des tambours. C'était vraiment très agréable! Vive l'hiver !

Correction linguistique	
-	0
+	De 0,5 à 1,5
++	2
+++	De 2,5 à 3

C4

Présentation	
-	De 0 à 1
+	
++	
+++	

C7

note : ..... / 4

Le pas de notation : 0,5

www.hajahni.tn

[redacted]

matière : Langue – Dictée niveau : 6ème année	Examen du 2ème semestre N°4	nom : ..... prénom : ..... 6ème : .....

1 – Souligne le complément circonstanciel de chaque phrase.

- Asma à répondu à toute vitesse.
- J'ai entendu des bruits étranges dans le grenier.
- Dans la jungle vivent de nombreux animaux .

C3

2 – Ajoute à chaque phrase un C. Circonstanciel du type indiqué.

- La pluie tombe ..... depuis une heure. (CC de manière)
- L'élève a posé son cahier ..... (CC de lieu)
- ..... le félin s'approche de sa proie . (CC de manière)

C3

3- Lis la phrase suivante puis remplis convenablement le tableau.

J'offre un collier de diamants à ma femme le jour de son anniversaire .

C.O.I	C.de temps	C.O.D
.....	.....	.....

C3

1 – Conjugue les verbes entre parenthèses au présent.

- Les chasseurs ne ..... pas tuer le gibier toute l'année. (pouvoir)
- ....- tu offrir un voyage à tes parents ? (vouloir)
- Le directeur .. .. emmener ses élèves en excursion. (vouloir)

C3

2-Complète par les verbes de la marge à l'impératif.

Avoir (1ère personne)	- ..... un peu de pitié pour les animaux !

www.najahni.tn

2 – a) Ecris le synonyme du mot en gras.

- Mon père m'a donné **une pagaie** qu'il a taillée lui-même.
- Mon père m'a donné ..... qu'il a taillée lui-même.

b) Cherche dans le texte le synonyme du verbe souligné.

- A la Guyane, les pêcheurs font fumer le poisson.
- A la Guyane, les pêcheurs font ..... le poisson.

c) Remplace l'expression soulignée par un nom du texte ayant le même sens.

- Cette famille Indienne vit sur les berges du fleuve Mana.
- Cette famille Indienne vit sur ..... du fleuve Mana.

Comp. du voc

0
0,5 → 1,5
2
2,5 → 3

C3

3 – Relie chaque expression par son explication.

L'abattis	•	•	Une sauce à base de piment.
Le manioc	•	•	Terrain cultivé de façon traditionnelle.
Une pimentade	•	•	Plante tropicale dont la racine est utilisée

Justification d'une réponse

4 – Cherche une phrase montrant ce que cultive la famille de Tiouka.

.....

.....

0
0,5 → 2,5
3
3,5 → 4,5

C4

5 – La mère de Tiouka sait faire tant de choses. Relève une phrase qui le montre.

.....

.....

.....

6 – Dégage une phrase montrant ce que préfère les Guyanais manger.

.....

.....

.....

Dépassement du texte

0 → 3

C6

7 – Veux – tu visiter un pays tropical ? Dis pourquoi.

.....

.....

.....

www.najahni.tn

Examens Jisr El Najeh

matière : Lecture – compréhension niveau : 6ème année	Examen du 2ème semestre N°4	nom : ..... prénom : ..... 6ème : .....

Ma vie de jeune Indien

Je m'appelle Tiouka Hubert, je suis un jeune Indien âgé de treize ans. Tous mes camarades qui fréquentent le collège m'appellent Tiouka.

Mes parents travaillent à l'abattis où ils cultivent du manioc, du maïs, des ignames et des patates douces ; mon père et mon grand frère chassent et pêchent. J'ai une sœur qui garde notre petit frère pendant que maman travaille à l'abattis. Nous vivons avec toute la famille à Aouara, qui est un village indien de Guyane, situé à soixante kilomètres de Saint-Laurent du Maroni, sur l'embouchure du fleuve Mana.

Nous avons des canots : nous les fabriquons avec des troncs d'arbres que nous creusons au feu. Mon grand frère a creusé lui-même un petit canot pour aller à la pêche non loin du rivage. Mon père m'a donné une petite pagaie qu'il a taillée lui –même ; ainsi, je tiens bien ma place à l'avant du canot. Mon frère a fabriqué pour moi un arc et un jeu de flèches à ma taille. Je peux l'accompagner à la pêche. Ma mère file le coton et ma petite sœur l'aide comme elle peut. Avec ce coton, elle tissera des hamacs comme ceux dans lesquels nous couchons. Elle sait faire des poteries, des carafes, des bols, des jarres et sculpter aussi toutes sortes d'animaux.

Nous partons parfois, mon grand frère et moi, pour une grande expédition de pêche. Si nous attrapons beaucoup de poissons, nous allons les vendre à Mana ou à Saint-Laurent de Maroni. Pendant ce temps, ma mère et ma petite sœur épluchent et râpent le manioc pour faire de la cassave fraîche.

Quand nous rentrons de la pêche, maman prépare vite une pimentade assaisonnée au cachiripio. Nous aimons beaucoup ce plat. Puis, nous nous mettons au travail pour saler le poisson et le mettre à sécher au soleil ; parfois aussi, nous le faisons boucaner.

D'après « Mon livre de français – CM 1 »
Collection R. Toraille

1 – Ecris « Oui » ou « Non » devant chaque phrase.

		Comp. globale
• La famille de Tiouka vit dans un village Indien de la Guyane.	.....	0
• Tiouka et son frère sont passionnés de pêche .	.....	0,5 → 2,5
• La pimentade Guyanaise est une recette à base de piment et de poisson .	.....	3
		3,5 → 4,5
		C2

www.najahni.tn

matière : Production écrite niveau : 6ème année	Examen du 2ème semestre N°3	nom : ..... prénom : ..... 6ème : .....

Enoncé : Pendant les vacances , tu fais un voyage à un pays que tu as tellement voulu visiter. Là-bas , tu écris une lettre à un (e) ami(e) pour lui décrire ce pays et le mode de vie de ses habitants . **Rédige la lettre et n'oublie pas d'intégrer un passage descriptif .**

.....
.....
.....
.....
.....
.....
.....
.....
.....
.....
.....
.....
.....
.....
.....
.....
.....
.....
.....

Adéquation

-	0
+	De 0,5 à 1,5
++	2
+++	De 2,5 à 3

Lisibilité

-	0
+	0,5
++	1
+++	1,5

Cohérence

-	0
+	De 0,5 à 1,5
++	2
+++	De 2,5 à 3

Richesse du vocabulaire

-	De 0 à 1,5
+	
++	
+++	

Présentation C7

-	De 0 à 1
+	
++	
+++	

www.najahni.tn

2- Construis un court paragraphe au futur avec les expressions du Cadre.

Utilise le sujet de ton choix.

- Aller à la piscine - Mettre son maillot - Faire des plongeons	....

C3

Correction linguistique	
-	0
+	De 0,25 à 2,75
++	3
+++	De 3,25 à 4,5

C3

Présentation	
-	De 0 à 1,5
+	
++	
+++	

C7

note : ..... / 6

Le pas de notation : 0,25

[redacted]

Comment gérer le stress ?

La vie peut être stressante, et vous devrez ..... apprendre à gérer votre stress de ..... positive. Le stress peut naître de différentes causes, telles que les problèmes ....., les problèmes au travail, les difficultés financières, une mauvaise santé, ou même la mort d'un proche. Il est important de ..... . les causes du stress, afin d'agir sur les racines du problème et d'adresser les symptômes.

Et pour le combattre , tu dois faire du sport ..... , tu dois bien dormir et manger correctement , ... , écoute de la musique et fais une chose que tu aimes !

Correction linguistique	
-	0
+	De 0,5 à 1,5
++	2
+++	De 2,5 à 3

C4

Présentation	
-	De 0 à 1
+	
++	
+++	

C7

note : ..... / 4

Le pas de notation : 0,5

www.najahni.tn

[redacted]

Examens Jisr El Najeh

matière : Langue – Dictée niveau : 6ème année	Examen du 2ème semestre N°3	nom : ..... prénom : ..... 6ème : .....

1 - Souligne le complément essentiel dans chaque phrase et écris (C.O.D) ou (C.O.I).

- Nous recevons une lettre demain matin. (.....
- Toutes les semaines, vous jouez au rugby. (.. ...)
- Karl pense toujours à son ami . (..... .....)

C3

2 - Ajoute un complément non essentiel à chaque phrase.

- L'enfant dort .... dans sa poussette .
- ...., des brebis broutent de l'herbe .
- Les souris sortent de leur cachette ..... .

C3

3 - Lis la phrase suivante puis remplis convenablement le tableau.

Il y a bien longtemps , dans un pays lointain , vivaient deux monstres .

C.O.D	C.de lieu	C.de temps

C3

1 - Mets les verbes entre parenthèses au temps convenable.

- Tu (prendre) ta valise et tu te dirigeras vers le taxi qui t'attendra.
- La mère dit : « Alex , Antoine , la pluie tombe , (mettre) ..... vos imperméables ! »
- Hier , je (apprendre) ..... mon auto-dictée.
- Demain , nous (faire)... ..... des gaufres pour le goûter .
- L'été dernier , les fillettes (aller) au festival de Carthage.
- Dès le premier jour des vacances , mon frère (aller) ..... à la patinoire.

C3

www.naranni.tn

b) Donne le contraire de l'adjectif souligné.

- Le voyage est un peu compliqué.
- Le voyage est un peu ....

c) Cherche dans le texte l'antonyme de l'adjectif souligné.

- La chambre de l'hôtel est désagréable.
- La chambre de l'hôtel est ..... .

Comp. du voc

0
0,5 → 1,5
2
2,5 → 3

C3

3 – Relie par une flèche chaque expression par son explication.

Une expérience	Tout de suite.
Immédiatement	Etre satisfait d'avoir fait telle chose.
Se féliciter	Une action d'essayer quelque chose.

4 – Danielle n'a pas l'habitude de voyager toute seule. Relève la phrase du texte qui le montre.

.....

.....

.....

Justification d'une réponse

0
0,5 → 2,5
3
3,5 → 4,5

C4

5 – Pendant le voyage, la jeune fille a rencontré un problème. Cherche la phrase du texte qui le prouve.

.....

.....

.....

6 – Dès qu'elle se retrouve seule dans la chambre de l'hôtel, Danielle éprouve un sentiment de satisfaction. Ecris la phrase justificative.

.....

.....

.....

7 – Penses –tu que c'est très important de faire des voyages ? Dis pourquoi?

.....

.....

.....

.....

.....

Dépassement du texte

0 → 3

C6

www.najahni.tn

matière : Lecture – compréhension niveau : 6ème année	Examen du 2ème semestre N°3	nom : ..... prénom : ..... 6ème : .....

Un voyage imprévu

Depuis toujours, je souffre d'une terrible maladie : je suis timide, terriblement timide.

Le jour de mes quinze ans, mes parents ont décidé que c'était assez !

« Danielle, tu vas aller chez ta tante à Boisseuil. Le voyage est un peu compliqué. Il faut changer de train et pour finir, prendre le car. A ton âge, il faut que tu apprennes à voyager seule ! »

Je demande à mes parents d'oublier cette idée mais rien à faire, il faut partir, le voyage en train s'est bien passé. En sortant de la gare, j'ai vu immédiatement l'autocar de Boisseuil. Je commence à trouver que je me débrouille vraiment bien, quand tout à coup ...Pouf ! Gling, gling ....Sctrouff !! Le car s'arrête .Que se passe-t-il ?

Hélas ! C'est une panne nous explique le conducteur, nous sommes à Lussignoles. Il y a un hôtel où vous pourrez passer la nuit. On repartira demain matin vers neuf heures.

Alors je prends ma valise et je monte en courant jusqu'à l'hôtel. La porte de l'hôtel est fermée. Je sonne, je sonne. Enfin, une jeune fille de mon âge vient ouvrir.

- Chambre, s'il vous plait !

La jeune fille me donne une chambre très confortable.

Seule dans la chambre, je me félicite moi-même. Pour ma première expérience, ce n'est pas si mal !

D'après Jean –Luc Dubart
« Rendez-vous des mots »

1 – Colorie la bonne réponse.

- Danielle est une jeune fille audacieuse.
- Les parents de Danielle veulent que leur fille parte en voyage toute seule.
- La jeune fille est partie à Boisseuil pour étudier.

2 – a) Remplace ce qui est souligné par un verbe du texte ayant le même sens.

- Danielle commence à se démerder vraiment bien.
- Danielle commence à ... ... vraiment bien.

Comp. globale
0
0,5 → 2,5
3
3,5 → 4,5

C2

www.najahni.tn

matière : Production écrite niveau : 6ème année	Examen du 2ème semestre N°2	nom : ..... prénom : ..... 6ème : .....

Enoncé : Sur le chemin du retour à la maison , Nadia achète un sandwich chez un marchand ambulant . La nuit , elle a ressenti des douleurs atroces au ventre.

Raconte ce qui s'est passé et intègre quatre répliques au moins et un passage descriptif dans ton récit.

.....

.....

.....

.....

.....

.....

.....

.....

.....

.....

.....

.....

.....

.....

.....

.....

.....

.....

.....

Adéquation

-	0
+	De 0,5 à 1,5
++	2
+++	De 2,5 à 3

Lisibilité

-	0
+	0,5
++	1
+++	1,5

Cohérence

-	0
+	De 0,5 à 1,5
++	2
+++	De 2,5 à 3

Richesse du vocabulaire

-	De 0 à 1,5
+	
++	
+++	

Présentation C7

-	De 0 à 1
+	
++	
+++	

www.najahni.tn

2 - Transforme.

Passé composé	Futur
Est-ce que tu es allée à Gabès ?	.....
.....	Nous ferons plaisir à nos parents.
.....	J'irai me balader dans les rues d'Istambul.

C3

Correction linguistique	
-	0
+	De 0,25 à 2,75
++	3
+++	De 3,25 à 4,5

C3

Présentation	
-	De 0 à 1,5
+	
++	
+++	

C7

note : ..... / 6

Le pas de notation : 0,25

[redacted]

Comment être en bonne santé ?

..... d'être en bonne et parfaite santé , vous devez avoir une alimentation ..... , saine et bénéfique pour votre corps . Vous devez également pratiquer quelques activités physiques car le sport présente de ..... bienfaits non seulement pour le corps mais aussi pour l'esprit .

Dormez ..... , gérez votre stress et ..... d'être satisfaits de votre vie car si vous n'êtes pas heureux , vous n'êtes pas ..... en bonne santé !

Correction linguistique	
-	0
+	De 0,5 à 1,5
++	2
+++	De 2,5 à 3

C4

Présentation	
-	De 0 à 1
+	
++	
+++	

C7

note : ..... / 4

Le pas de notation : 0,5

www.najahni.tn

matière : Langue – Dictée niveau : 6ème année	Examen du 2ème semestre N°2	nom : ..... prénom : ..... 6ème : .....

1 - Complète les phrases suivantes par un C.O.D ou par un C.O.I

- Alex mange..... avec sa petite sœur .
- J'ai donné de la nourriture .....
- Il a créé ..... pour aider les enfants malades .

C3

2 - Entoure le complément de lieu dans les phrases suivantes.

- Nous passerons les vacances à Djerba .
- Dans la forêt , monsieur Clément ramasse des champignons .
- Les plongeurs cherchent les diamants au fond de la mer .

C3

3 - Indique pour chaque complément souligné , s'il s'agit d'un C.C.L , un C.C.T ou un C.C.M

- En Mai , la famille Clément s'installera dans son nouvel appartement. .....)
- A cause de son état de santé , on lui parle avec douceur . (...)
- Le petit hérisson vit au fond du jardin . (..)

C3

Conjugue les Verbes de la marge au temps qui convient :

Aller	- J' ..... au restaurant demain soir.
Faire	- Hier, nous tout pour connaître la vérité.
Mettre	- Dans une heure, tu . ..... le téléphone sur le bureau.
Prendre	- La semaine dernière, les filles .....des photos d'une magnifique réserve naturelle.
Finir	- Les travaux .....dans trois jours.
Aller	- Vous ..... manger les framboises dans le jardin quand le soleil sera revenu.

C3

www.najahni.tn

1 – Mets une croix devant chaque phrase juste.

• L'auteur compare le corps humain à une machine.	
• Tout le monde a besoin de la même quantité de sommeil.	
• Les sorties de classe sont nécessaires pour les enfants des villes.	

Comp. globale

0
0,5 → 2,5
3
3,5 → 4,5

C2

2 – a) Remplace l'adjectif souligné par un autre de même sens.

- Si une personne est lasse , elle se fâche pour des riens.
- Si une personne est ..... elle se fâche pour des riens.

b) Donne le synonyme du verbe souligné.

- Pour maintenir notre corps en bon état ....
- Pour ..... notre corps en bon état ....

c) Ecris l'antonyme de l'adjectif souligné.

- Comme nous sommes laids quand nous sommes sales !
- Comme nous sommes ..... quand nous sommes propres !

Comp. du voc

0
0,5 → 1,5
2
2,5 → 3

C3

3 – Relie chaque expression par son explication.

User •	• Les déchets .
Les débris •	• Matière blanche et dure qui recouvre les dents.
L'émail •	• Détériorer peu à peu .

4 – Le sommeil est le facteur le plus important pour que le corps humain se répare .Relève la phrase qui le dit.

.....

.....

Justification d'une réponse

0
0,5 → 2,5
3
3,5 → 4,5

C4

5 – Pour vérifier notre corps , que devons-nous faire ? Ecris une phrase justificative.

.....

.....

6 – L'hygiène corporelle est indispensable pour aider le corps à être en bon état. Relève du texte un détail qui le montre.

.....

.....

Dépassement du texte

0 → 3

C6

7 – Que faut-il faire encore pour que notre corps se réconcilie avec lui-même?

.....

.....

www.najahni.tn

matière : Lecture – compréhension niveau : 6ème année	Examen du 2ème semestre N°2	nom : ..... prénom : ..... 6ème : .....

Pour garder une bonne santé

Comme nous sommes tristes quand nous sommes malades ! Comme c'est pénible ! C'est pourquoi nous voulons tous rester en bonne santé.

Pour maintenir notre corps en bon état de marche, il nous faut beaucoup d'air pur à respirer. Les enfants de la campagne ou des bords de mer le trouvent chez eux. Pour les enfants des villes, il a fallu créer des colonies de vacances, des classes de mer, des classes de campagne ou classes vertes, des classes de neige. Ils peuvent donc aller respirer l'air pur.

Pour garder une bonne santé, il nous faut encore beaucoup d'eau pure à boire et des aliments bien choisis. Depuis quelques années, les hommes luttent contre la pollution des eaux. La pollution est un mot que vous connaissez bien aujourd'hui.

Mais tout cela n'est pas encore suffisant. Quand nous travaillons, quand nous jouons, nous fatiguons notre corps et nous l'usons. Si une personne est lasse, elle se fâche pour des riens; elle ne peut pas rassembler vite ses idées; elle risque de prendre froid. Il faut donc se reposer. C'est ainsi que le corps se répare lui-même.

Les enfants ont besoin de plus de repos que les grandes personnes. En effet, leur corps doit non seulement se réparer, mais aussi grandir. C'est le sommeil qui est le meilleur repos.

La propreté est un autre moyen d'aider notre corps à rester en bon état et à fonctionner sans maladie. Un regard dans la glace suffit à nous montrer comme nous sommes laids quand nous sommes sales. Un bain ou une douche par jour et nous gardons une peau bien claire et bien nette qui nous protège bien. Il faut aussi prendre soin de bien nous brosser les dents. Si nous laissons des débris de nourriture entre elles, la carie attaque l'émail.

Tous ceux qui ont une automobile savent qu'il faut la faire réviser de temps en temps. Le mécanicien regarde les pneus, les freins, le moteur. Il faut aussi vérifier notre corps à nous. Pour cela, nous allons voir le médecin et le dentiste. Ils savent ce qu'il faut faire pour remettre la machine en bon état de marche.

Il faut donc travailler, jouer en plein air, se reposer, rester propre et se faire soigner pour garder une bonne santé.

D'après PARKER

www.najahni.tn

Examens Jisr El Najeh

matière : Production - écrite niveau : 6ème année	**Examen du 2ème semestre** **N°1**	**nom :** ..... **prénom :** ..... **6ème :** .....

Enoncé : Des marins ont trouvé le corps d'une baleine échouée au bord de la plage .
Tu te dépêches d'aller voir cet animal géant .Raconte et décris la baleine.

Rapporte le dialogue qui s'est déroulé entre toi et l'un des pêcheurs.

.....
.....
.....
.....
.....
.....
.....
.....
.....
.....
.....
.....
.....
.....
.....
.....
.....
.....
.....
.....

Adéquation

-	0
+	De 0,5 à 1,5
++	2
+++	De 2,5 à 3

Lisibilité

-	0
+	0,5
++	1
+++	1,5

Cohérence

-	0
+	De 0,5 à 1,5
++	2
+++	De 2,5 à 3

Richesse du vocabulaire

-	De 0 à 1,5
+	
++	
+++	

Présentation C7

-	De 0 à 1
+	
++	
+++	

www.najahni.tn

2- Conjugue les verbes pronominaux entre parenthèses au temps qui convient .

- Cette dame (se déplacer) .....souvent avec sa voiture personnelle.
- Hier , je (se prendre) ..... les pieds dans le tapis et suis tombée.
- Dorénavant , tu (se méfier) ..... des gens que tu ne connais pas.

C3

3- Entoure la forme correcte .

- Je ne (veut - veux) pas éteindre l'ordinateur .
- Le professeur (veut - veux) un peu de silence .
- Vous (pouvez - pouvons) ouvrir les livres .

C3

Correction linguistique	
-	0
+	De 0,25 à 2,75
++	3
+++	De 3,25 à 4,5

C3

Présentation	
-	De 0 à 1,5
+	
++	
+++	

C7

note : ..... / 6

Le pas de notation : 0,25

[redacted]

Protégeons l'environnement !

Vous devez prendre conscience et faire prendre conscience à ..... de ..... de protéger l'environnement. Car protéger l'environnement, c'est protéger l'humanité et permettre qu'elle survive. L'homme ne vit pas tout seul et ..... Il vit dans un environnement dont il est totalement dépendant .

Vivre dans des villes, entourées de technologie, nous le fait souvent oublier. Mais si nous ..... notre environnement, celui-ci nous rappellera vite notre dépendance à son égard.

Pour assurer ..... et donc l'avenir de l'humanité, il est ..... de protéger l'environnement aujourd'hui.

Correction linguistique	
-	0
+	De 0,5 à 1,5
++	2
+++	De 2,5 à 3

C4

Présentation	
-	De 0 à 1
+	
++	
+++	

C7

note : ..... / 4

Le pas de notation : 0,5

www.najahni.tn

matière : Langue – Dictée niveau : 6ème année	Examen du 2ème semestre N°1	nom : ..... prénom : ..... 6ème : .....

Grammaire

1 - Entoure le complément essentiel dans les phrases suivantes.

- La semaine prochaine , nous passerons les examens .
- Tous les jours , maman prépare le souper avec amour .
- Dans son lit , Julien lit une partie de son livre .

C3

2 - Réécris les phrases en déplaçant les compléments non essentiels.

- Le chien de mon voisin montre ses crocs au facteur avec fureur .

→ ....

- Dans la cour , les enfants préparent un spectacle .

→ .....

- Les visiteurs regardent les tableaux avec curiosité.

→ .....

C3

3 - Encadre le complément de lieu dans les phrases suivantes.

- Jacques accroche un beau tableau au dessus de son lit.
- Sur le quai, les voyageurs attendent le train.
- La mère interdit à ses enfants de jouer loin de la maison.

C3

Conjugaison

1 - Complète par les verbes de la marge au temps convenable.

Mettre (passé composé)	-Cette viande. ..... beaucoup de temps à cuire.
Apprendre (Futur)	- Les élèves ..... à conjuguer les verbes pronominaux.
Faire (Impératif)	-Soyez prudents et . .....attention !

C3

www.najahni.tn

2 – a) Remplace l' adjectif souligné par un autre de même sens.

- L'allée est gardée par un chasseur embusqué.
- L'allée est gardée par un chasseur ..... .

b) Ecris le synonyme du mot souligné .

- Le vieux perdreau s'envola sans crainte.
- Le vieux perdreau s'envola sans ..... .

c) Cherche dans le texte l'antonyme du verbe souligné.

- Les coups de fusil s'approchent.
- Les coups de fusil ..... .

Comp. du voc

0
0,5 → 1,5
2
2,5 → 3

C3

3 – Relie par une flèche chaque expression par son explication.

Un perdreau	•	•	Petite nappe d'eau stagnante.
Un gaillard	•	•	Oiseau au corps massif , à la queue courte.
Une mare	•	•	Personne pleine de vigueur et de santé.

4 – Relève dans le texte le passage décrivant la peur des animaux le jour de l'ouverture de la chasse.

.....

.....

Justification d'une réponse

0
0,5 → 2,5
3
3,5 → 4,5

C4

5 – Trouve dans le texte une phrase montrant le courage et la bravoure du vieux perdreau.

.....

.....

6 – Rouget est très ému, en voyant le chevreuil blessé. Dégage la phrase justificative.

.....

.....

7 – Que peut-il se passer lorsqu'on chasse les animaux intensivement ?

.....

.....

.....

.....

.....

Dépassement du texte

0 → 3

C6

www.najahni.tn

matière : Lecture – compréhension niveau : 6ème année	Examen du 2ème semestre N°1	nom : ..... prénom : ..... 6ème : .....

Les émotions d'un jeune perdreau

C'est un jeune perdreau nommé Rouget qui raconte ses émotions le jour de l'ouverture de la chasse. Heureusement, un vieux perdreau très malin l'a pris sous sa protection ….

Oh ! Le premier coup de feu en forêt, je ne l'oublierai jamais. Un lapin détala au travers du chemin. Un écureuil dégringola du châtaigner. Quand les aboiements et les coups de feu se rapprochaient, le vieux perdreau, sans perdre son calme, me faisait signe. Alors, nous allions un peu plus loin, hors de la portée des chiens.

Une fois pourtant, je crus que nous étions perdus. L'allée que nous devions traverser était gardée, à chaque bout, par un chasseur embusqué. D'un côté, un grand gaillard faisait sonner toute une ferraille à chacun de mes mouvements : couteau de chasse, cartouchière, boite à poudre ; à l'autre bout, un chasseur âgé fumait tranquillement sa pipe.

…Et sans crainte, les ailes toutes grandes, le vieux perdreau s'envola presque dans les jambes du terrible chasseur. Le grand gaillard était si surpris que, lorsqu'il épaula son fusil, nous étions déjà hors de sa portée.

Nous avancions, nous avancions toujours. Je n'avais rien de mieux à faire qu'à suivre mon vieux compagnon. Il y avait, au milieu d'une mare, un îlot dans lequel nous nous réfugiâmes. Nous y étions depuis un moment, lorsqu'un chevreuil arriva, se traînant sur trois pattes, et laissant une trace rouge derrière lui.

C'était si triste à voir que je cachai ma tête sous les feuilles, mais j'entendais le blessé boire dans la mare en soufflant. Le jour tombait. Les coups de fusil s'éloignaient, devenaient plus rares. Puis tout s'éteignit … C'était fini. Alors nous revînmes doucement vers la plaine …

D'après Alphonse Daudet
« Les émotions d'un perdreau rouge »

1 – Coche la bonne réponse.

		Comp. globale
• Le vieux perdreau est très malin et très expérimenté.		0
• Les deux oiseaux se réfugient sur un arbre .		0,5 → 2,5
• Les deux perdreaux reviennent vers la plaine , le soir.		3
		3,5 → 4,5
		C2

www.najahni.tn

www.najahni.tn

جسر النجاح

السّداسي الثّاني

6 أساسي

إصلاح الامتحانات

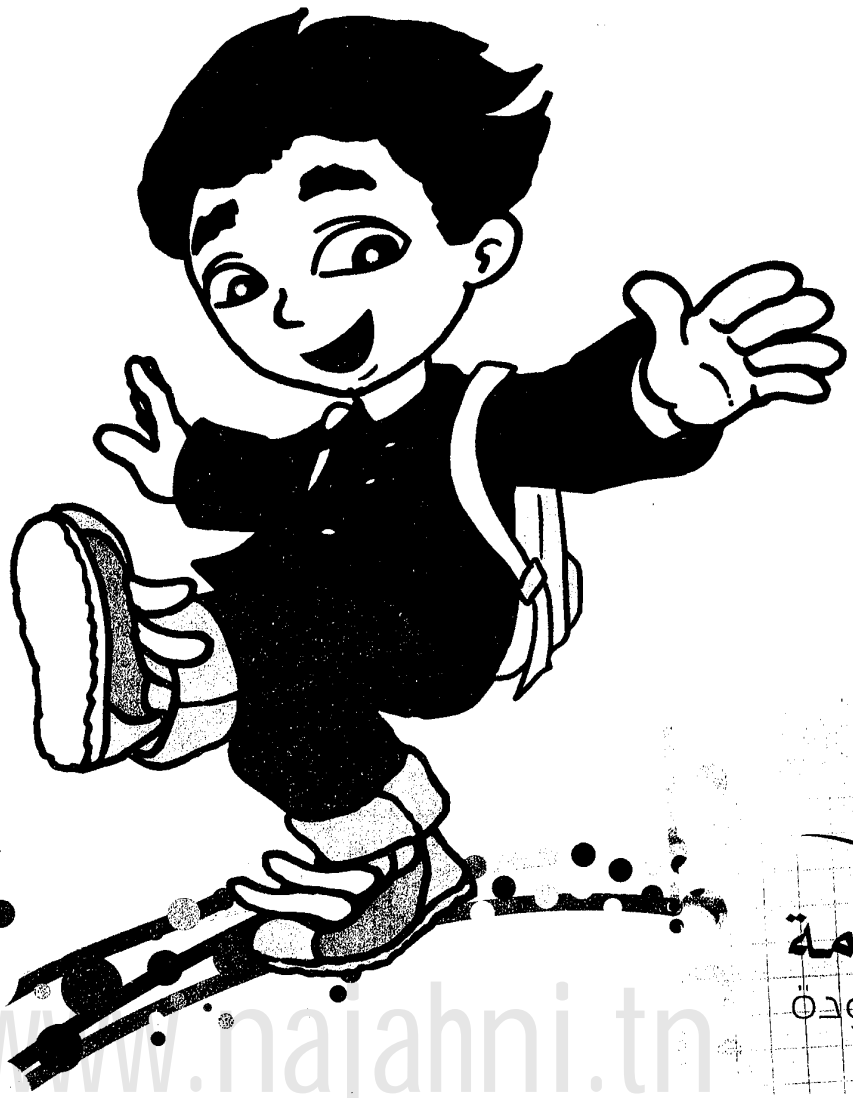

رياضيات + حساب ذهني

إيقاظ علمي

تاريخ وجغرافيا

تربية إسلامية + تربية مدنية

Français + Anglais

دار اليمامة
ضمان الجودة

www.najahni.tn

4/3/2

- **المَقْطَعُ الأَوَّلُ:** « عَلَيْكَ أَنْ تَضَعَ فِيهَا قَلِيلًا مِنْ مَصْرُوفِكَ فَإِذَا امْتَلَأَتْ أَصْبَحْتَ تَمْلِكُ مَالًا كَثِيرًا.»
- **المَقْطَعُ الثَّانِي:** « لَا تَمُدَّ يَدَكَ يَا وَلَدِي سَتَجْرَحُ أَصَابِعَكَ»
- **المَقْطَعُ الثَّالِثُ:** « اِشْتَرِ قَمِيصًا جَدِيدًا لَكَ»

- **الغَايَةُ الأُولَى:** تَعْلِيمُ الحَفِيدِ الادِّخَارَ.
- **الغَايَةُ الثَّانِيَةُ:** تَعْوِيدُ الحَفِيدِ عَلَى تَحَمُّلِ المَسْؤُولِيَّةِ.

- **القَرِينَةُ الأُولَى:** «- إِنَّهَا تُعَلِّمُكَ الإِدِّخَارَ... وَهُوَ يَا بُنَيَّ أَسَاسُ الحَيَاةِ النَّاجِحَةِ...»
- **القَرِينَةُ الثَّانِيَةُ:** «وَجَدَّتِي تُرَاقِبُنِي، وَتَحُثُّنِي، وَتُشَجِّعُنِي حَتَّى امْتَلَأَتِ الحَصَّالَةُ قِطَعًا نَقْدِيَّةً.»
- **القَرِينَةُ الثَّالِثَةُ:** « أُرِيدُ أَنْ أَجْعَلَ مِنْكَ رَجُلًا يَتَحَمَّلُ المَسْؤُولِيَّةَ وَأَنْتَ تُصِرُّ عَلَى أَنْ تَظَلَّ طِفْلًا.»

- يُعِينُكَ عَلَى شِرَاءِ مَا تَصْبُو إِلَيْهِ : تَبْتَغِي / تُرِيدُ / تَشْتَهِي / تَطْمَحُ...
- دَقَّتِ الحَصَّالَةَ بِخَشَبَةٍ غَلِيظَةٍ فَتَصَدَّعَتْ جَوَانِبُهَا : اِنْشَقَّتْ / تَشَقَّقَتْ
- فَسَارَعْتُ مُهْتَاجَ النَّفْسِ : ثَائِرَ

- **الإِجَابَةُ :**
  - اِمْتِلَاكُ الكَثِيرِ مِنَ المَالِ.
  - شِرَاءُ مَا يَرْغَبُ فِيهِ.
- **الإِجَابَةُ :**
  - شِرَاءُ اللُّعَبِ.
  - شِرَاءُ الحَلْوَى.
- حُسْنُ التَّصَرُّفِ [x] - الإِدِّخَارُ [x]
- **الرَّأْيُ:** أُوَافِقُ الجَدَّةَ.
- **التَّعْلِيلُ:** لِأَنَّهُ يَظْهَرُ مِنْ خِلَالِ النَّصِّ أَنَّ الطِّفْلَ مَازَالَ لَا يُحْسِنُ التَّصَرُّفَ. لِذَلِكَ عَلَيْهِ أَوَّلًا أَنْ يَتَدَرَّبَ عَلَى تَحَمُّلِ المَسْؤُولِيَّةِ وَيَتَدَرَّبَ عَلَى التَّصَرُّفِ السَّلِيمِ فِي الأَمْوَالِ.

إِخْتِبَارٌ فِي الإِنْتَاجِ الكِتَابِي عَدَدُ 1 / ص8/7

الإِنْتَاجُ :

كَسَرَ أَخِي حَصَّالَتَهُ، وَجَمَعَ مَالَهُ، فَتَحَصَّلَ عَلَى مَبْلَغٍ لَا يُسْتَهَانُ بِهِ، فَرِحَ وَفِي الْيَوْمِ الْمُوَالِي صاحب أَبِي إِلَى بَائِعِ الدَّرَّاجَاتِ، وَاخْتَارَ دَرَّاجَةً جَمِيلَةً وَاشْتَرَاهَا لِيَسْتَعْمِلَهَا فِي الذَّهَابِ إِلَى الْمَدْرَسَةِ. قُلْتُ فِي نَفْسِي لِمَ لَا أُجَرِّبُ مِثْلَهُ، وَأَقُومُ بِتَحْصِيلِ بَعْضِ الْمَالِ أَشْتَرِي بِهِ مَا أُرِيدُ ؟

فَاتَحْتُ أُمِّي فِي الْمَوْضُوعِ، فَفَرِحَتْ، وَاشْتَرَتْ لِي حَصَّالَةً، وَشَجَّعَتْنِي عَلَى الادِّخَارِ. مَضَتِ الأُمُورُ عَلَى خَيْرِ وَجْهٍ، أَضَعُ كُلَّ يَوْمٍ نَصِيبًا مِنَ الْمَالِ أَقْتَطِعُهُ مِنْ مَصْرُوفِي الْيَوْمِي، ثُمَّ أُمْسِكُ بِحَصَّالَتِي أَهُزُّهَا هَزَّاتٍ مُتَتَالِيَةً أَرَى إِنْ امْتَلَأَتْ أَمْ لَا ؟ كُنْتُ أَتَشَوَّقُ لِذَلِكَ الْيَوْمِ الَّذِي أَرَاهَا فِيهِ مُمْتَلِئَةً بِالْقِطَعِ النَّقْدِيَّةِ الْبَيْضَاءِ وَالصَّفْرَاءِ اللَّامِعَةِ.

مَرَّتِ الأَيَّامُ، وَبَدَأَ صَبْرِي يَنْفَدُ، غَيْرَ أَنَّ صَوْتَهَا الَّذِي كَانَ يَتَغَيَّرُ يَوْمًا بَعْدَ يَوْمٍ أَلْهَمَنِي التَّرَيُّثَ إِلَى أَنْ أَصْبَحَ أَجَمًّا كَتِيمًا، يَوْمَهَا أَمْسَكَتْهَا أُمِّي، وَدَقَّتْهَا بِلُطْفٍ بِخَشَبَةٍ غَلِيظَةٍ فَتَصَدَّعَتْ جَوَانِبُهَا وَسُرْعَانَ مَا انْهَارَتْ مُقَاوَمَتُهَا، وَاسْتَحَالَتْ أَنْقَاضًا مُتَنَاثِرَةً، شَرَعْتُ مَعَ أُمِّي نَلْتَقِطُ الْقِطَعَ النَّقْدِيَّةَ قِطْعَةً قِطْعَةً مِنْ بَيْنِ الأَنْقَاضِ حَتَّى جَمَعْنَاهَا وَتَحَصَّلْتُ عَلَى مَبْلَغٍ لَا يُسْتَهَانُ بِهِ، فَقُلْتُ مَزْهُوًّا :

- سَأَشْتَرِي كُرَةً.

نَظَرَتْ إِلَيَّ أُمِّي مُسْتَنْكِرَةً، وَقَالَتْ :

- اِشْتَرِ حِذَاءً جَدِيدًا، تَذْهَبُ بِهِ إِلَى الْمَدْرَسَةِ.

فَسَارَعْتُ مُهْتَاجَ النَّفْسِ، وَضَرَبْتُ الأَرْضَ بِرِجْلِي وَأَنَا أَقُولُ :

- لَا أُرِيدُ مَنْ يَتَدَخَّلُ فِي شُؤُونِي... إِنَّهَا أَمْوَالِي.

رَدَّتْ أُمِّي فِي غَضَبٍ :

- أَلَمْ تُصْبِحْ كَبِيرًا ؟ أَتَحْسَبُ نَفْسَكَ مَازِلْتَ طِفْلًا صَغِيرًا ؟ تَعَلَّمْ أَنْ تَشْتَرِيَ لِنَفْسِكَ شَيْئًا يَنْفَعُكَ.

ثُمَّ أَخَذَتِ الْمَالَ بَيْنَ رَاحَتَيْهَا، وَدَخَلَتْ غُرْفَتَهَا، وَتَرَكَتْنِي أَنْدُبُ حَظِّي الْعَاثِرَ.

اِتَّخَذْتُ رُكْنًا فِي غُرْفَتِي، وَرَاجَعْتُ نَفْسِي مُتَمَعِّنًا فِي كَلَامِ أُمِّي، فَعَرَفْتُ أَنَّهَا عَلَى حَقٍّ، وَاقْتَرَبْتُ مِنْ غُرْفَتِهَا وَطَرَقْتُ الْبَابَ، وَتَأَسَّفْتُ لَهَا.

مِنَ الْغَدِ، صَاحَبْتُهَا إِلَى الْمَغَازَةِ وَاشْتَرَيْتُ حِذَاءً فَاخِرًا بِهِ أَصْدِقَائِي.

إِخْتِبَارٌ فِي القَوَاعِدِ اللُّغَةِ عَدَدُ 1 / ص 6/5

- جُمْلَةٌ تَتَضَمَّنُ مُرَكَّبًا مَوْصُولِيًّا : لَا أُرِيدُ مَنْ يَتَدَخَّلُ فِي شُؤُونِي. / تَسْتَطِيعُ شِرَاءَ مَا تَصْبُو إِلَيْهِ.
- جُمْلَةٌ تَتَضَمَّنُ مَفْعُولًا مُطْلَقًا : هَزَّتْهَا هَزَّاتٍ مُتَتَالِيَةً. / دَقَّتِ الحَصَّالَةَ بِخَشَبَةٍ غَلِيظَةٍ دَقًّا خَفِيفًا / رَبَطَتْهَا رَبْطًا مُحْكَمًا.
- جُمْلَةٌ تَتَضَمَّنُ مُرَكَّبًا تَمْيِيزِيًّا : عَلَيْكَ أَنْ تَضَعَ فِيهَا قَلِيلًا مِنْ مَصْرُوفِكَ. / أَضَعُ كُلَّ يَوْمٍ نَصِيبًا مِنَ الْمَالِ.

- لَا أُرِيدُ مَنْ يَتَدَخَّلُ فِي شُؤُونِي. ← النَّوْعُ : مُرَكَّبٌ مَوْصُولِيٌّ / الْوَظِيفَةُ : مَفْعُولٌ بِهِ
- عَلَيْكَ أَنْ تَضَعَ فِيهَا قَلِيلًا مِنْ مَصْرُوفِكَ. ← النَّوْعُ : مُرَكَّبٌ تَمْيِيزِيٌّ / الْوَظِيفَةُ : مَفْعُولٌ بِهِ
- فَسَارَعْتُ مُهْتَاجَ النَّفْسِ. ← النَّوْعُ: مُرَكَّبٌ إِضَافِيٌّ / الْوَظِيفَةُ : حَالٌ

- مُرَكَّبًا مَوْصُولِيًّا وَظِيفَتُهُ فَاعِلٌ : تَسَلَّمَ مَنْ تَحَصَّلَ عَلَى الْمَرْتَبَةِ الأُولَى جَائِزَتَهُ.
- مُرَكَّبًا مَوْصُولِيًّا وَظِيفَتُهُ مَفْعُولٌ بِهِ : اِسْتَعْمَلْتُ النَّمْلَةَ مَا ادَّخَرَتْهُ فِي الشِّتَاءِ.
- مُرَكَّبًا مَوْصُولِيًّا وَظِيفَتُهُ مُبْتَدَأٌ : الَّذِي تَوَكَّلَ عَلَى اللَّهِ لَا يَخْسَرُ أَبَدًا. / مَنْ يَغْرِسُ الشَّوْكَ يَجْنِي الْجِرَاحَ.

- إِنَّهَا تُرِيدُ أَنْ تَشْتَرِيَ بِهِ لُعَبًا وَحَلْوَى وَكُلَّ مَا تَشْتَهِي.
- إِنَّكِ تُرِيدِينَ أَنْ تَشْتَرِي بِهِ لُعَبًا وَحَلْوَى وَكُلَّ مَا تَشْتَهِينَ.
- إِنَّكُنَّ تُرِدْنَ أَنْ تَشْتَرِينَ بِهِ لُعَبًا وَحَلْوَى وَكُلَّ مَا تَشْتَهِينَ.

اِسْمُ المَفْعُولِ نَكِرَةٌ مَرْفُوعٌ	المَصْدَرُ نَكِرَةٌ مَرْفُوعٌ
مُتَنَوِّعٌ	تَنَوُّعٌ
مُحَطَّمٌ	تَحْطِيمٌ
مُتَنَاثِرٌ	تَنَاثُرٌ

الإِمْلَاءُ :

- دَخَلَ التَّلَامِيذُ الْوَرْشَةَ فَإِذَا أَدَوَاتٌ وَوَسَائِلُ تَعْلِيمِيَّةٌ مُلْقَاةٌ عَلَى الطَّاوِلَاتِ، فَرَتَّبُوهَا، ثُمَّ فَتَحَ الْمُعَلِّمُ الْخِزَانَةَ فَإِذَا هِيَ مَمْلُوءَةٌ بِأَطْبَاقٍ بَيْضَاءَ مُتَحَجِّرَةٍ، أَخَذَهَا وَأَعْطَى كُلَّ تِلْمِيذٍ طَبَقًا. تَسَلَّمْنَاهَا وَاتَّجَهَ كُلُّ وَاحِدٍ نَحْوَ طَاوِلَةٍ، وَتَنَاوَلَ مِنْحَاتًا وَمِطْرَقَةً، فَتَوَجَّهَ الْمُعَلِّمُ إِلَيْنَا بِالْكَلَامِ :

[illegible] : « يَجِبُ عَلَى كُلِّ مِنْكُمْ أَنْ يَشُدَّ الْمِنْقَاشَ مَائِلًا عَلَى سَطْحِ الطَّبَقِ لَا عَمُودِيًّا، وَأَنْ لَا يَطْرِبَ بِشِدَّةٍ فَإِنَّ الْجِبْسَ لَا يَتَحَمَّلُ ذَلِكَ.»

إِخْتِبَارٌ فِي القِرَاءَةِ عَدَدُ 2 / ص 10/9

1. - عُنْوَانُ الْفِقْرَةِ الأُولَى : وَجَدَ نَفْسَهُ عَاطِلًا
   - عُنْوَانُ الْفِقْرَةِ الثَّانِيَةِ : الإِصْرَارُ عَلَى الْهِجْرَةِ
   - عُنْوَانُ الْفِقْرَةِ الثَّالِثَةِ : تَبَخُّرُ الْحُلْمِ
2. - **الإِجَابَةُ:** فَكَّرَ أَحْمَدُ فِي الْهِجْرَةِ السِّرِّيَّةِ لَمَّا أُصِيبَتِ الأَرْضُ بِالْجَفَافِ وَلِأَنَّهُ صَارَ عَاطِلًا عَنِ الْعَمَلِ وَأَغْلَبُ شَبَابِ الْقَرْيَةِ هَجَرَهَا.
   - **الْقَرِينَةُ :** « أُصِيبَتِ الأَرْضُ بِالْجَفَافِ فَأَصَابَتْهُمُ الْبِطَالَةُ، فَهَجَرَهَا مُعْظَمُهُمْ.»
3. - بَاحَ لَهُ بِرَغْبَتِهِ : صَارَحَهُ - أَعْلَمَهُ
   - يُرِيدُ أَنْ يُثْنِيَهُ عَنْ فِكْرَتِهِ : يُغَيِّرُ رَأْيَهُ - يُبَدِّلُ - يَعْدِلُ
   - يَرْسُمُ بِكَلِمَاتٍ صُوَرًا بَشِعَةً : مَشَاهِدَ قَاتِمَةً - أَحْدَاثًا مُخِيفَةً
4. - **الْمَوْقِفُ الأَوَّلُ :** رَافِضٌ لِفِكْرَةِ الْهِجْرَةِ السِّرِّيَّةِ / مُعَارِضٌ / غَيْرُ مُنَاصِرٍ لِلْهِجْرَةِ
   - **الْقَرِينَةُ:** « اِنْدَفَعَ أَبُو الطَّيِّبِ يَشْرَحُ لَهُ مَصَاعِبَ الْهِجْرَةِ، وَمُعَانَاةِ الْمُهَاجِرِينَ مِنَ الْمَخَاطِرِ».
   - **الْمَوْقِفُ الثَّانِي:** مُسَاعِدٌ عَلَى الْهِجْرَةِ / سَهَّلَ لَهُ الْهِجْرَةَ.
   - **الْقَرِينَةُ:** «سَهَّلَ لَهُ أَبُو الطَّيِّبِ عَمَلِيَّةَ الْهِجْرَةِ عَلَى مَتْنِ الْبَاخِرَةِ الَّتِي يَعْمَلُ بِهَا.»
5. **مِنَ الْحُلُولِ :** - تَشْجِيعُ الْفَلَّاحِينَ الصِّغَارِ بِقُرُوضٍ فِلَاحِيَّةٍ.
   - حَفْرُ آبَارٍ عَمِيقَةٍ لِتَوْفِيرِ الْمَاءِ لِلرَّيِّ.
   - جَلْبُ الْمَاءِ مِنَ السُّدُودِ لِلأَرَاضِي الْفِلَاحِيَّةِ.
   - تَوْفِيرُ الْبُحَيْرَاتِ الاصْطِنَاعِيَّةِ لِلْمُحَافَظَةِ عَلَى مِيَاهِ الأَمْطَارِ.
   - تَسْمِيدُ الأَرْضِ.
6. قَدِيمًا كَانَ الْمُتَجَوِّلُ فِي الْقَرْيَةِ يَنْبَهِرُ بِشُمُوخِ الطَّبِيعَةِ وَبِمَشَاهِدِهَا الْمُتَنَاغِمَةِ، فَمَا يَكَادُ يَقْطَعُ بَعْضَ الْخُطُوَاتِ حَتَّى تَشُدَّهُ الْمَزْرُوعَاتُ وَالْمَغْرُوسَاتُ وَهِيَ تَحْنُو عَلَى بَعْضِهَا. لَكِنَّ سَنَوَاتِ الْجَفَافِ الأَخِيرَةَ جَعَلَتْ ذَلِكَ السِّحْرَ يَزُولُ شَيْئًا فَشَيْئًا وَبَدَأَ الشَّبَابُ الْعَامِلُ فِي الْحُقُولِ يُعَانِي مِنْ شَبَحِ الْبِطَالَةِ الْمُخِيفِ وَأَخَذَتْ هَوَاجِسُ الْعَوْزِ وَالاحْتِيَاجِ تَمْلَأُ قُلُوبَهُمْ. فَبَدَأَتْ فِكْرَةُ هَجْرِ الْقَرْيَةِ نَحْوَ الْمُدُنِ تُرَاوِدُهُمْ آمِلِينَ فِي الْحُصُولِ عَلَى عَمَلٍ يُمَكِّنُهُمْ مِنْ تَجَاوُزِ مَخَاوِفِهِمْ وَاسْتِعَادَةِ الأَمَلِ فِي الْحَيَاةِ.

www.naiadm.com

اختبار في الإنتاج الكتابي عدد 1 / ص 12/11

- عمِلَ أَحْمَدُ مَعَ وَالِدِهِ فِي فَلْحِ الْأَرْضِ. (مُضَافٌ إِلَيْهِ)
- بَنَى فِي مُخَيِّلَتِهِ مَشْهَدًا يَلِيقُ بِمَقَامِهِ. (حَالٌ)
- رَأَى الْمَشْهَدَ الْمُؤْلِمَ كُلُّ نَاظِرٍ إِلَى الشُّرْطِيِّ. (فَاعِلٌ)

■ أ- أَبُو الطَّيِّبِ يَعْمَلُ فِي الْبَاخِرَةِ : عَلَامَةُ إِعْرَابِ «أَبُو» حَرْفُ الْوَاوِ لِأَنَّهُ مِنَ الْأَسْمَاءِ الْخَمْسَةِ.

ب- إِنَّ أَبِيَا الطَّيِّبِ يَعْمَلُ فِي الْبَاخِرَةِ.

■ أَلْقَى الشُّرْطِيُّ الْقَبْضَ عَلَى الْمُهَاجِرِ.

الضَّمَائِرُ	الْمُضَارِعُ الْمَجْزُومُ بِـ«لَمْ»	الْأَمْر
أَنْتَ	لَمْ تُلْقِ	أَلْقِ
أَنْتُمَا	لَمْ تُلْقِيَا	أَلْقِيَا
أَنْتُنَّ	لَمْ تُلْقِينَ	أَلْقِينَ

4

الْفِعْلُ	اِسْمُ الْمَفْعُولِ	الْمَصْدَرُ (نَكِرَةٌ-مَنْصُوبٌ)	اِسْمُ الْفَاعِلِ فِي الْجَمْعِ الْمُذَكَّرِ
أَقَامَ	مُقَامٌ	إِقَامَةٌ	مُقِيمُونَ

5 - الْإِمْلَاءُ

حَدِيقَةُ قَرْيَتِي

فِي الْقَرْيَةِ الَّتِي أَسْكُنُهَا حَدِيقَةٌ جَمِيلَةٌ زَيَّنَهَا صَاحِبُهَا بِجَمِيعِ أَنْوَاعِ الْفَاكِهَةِ وَالْخُضْرَةِ وَالْأَزْهَارِ فَفِي الْفُصُولِ تَبْدُو لِلزَّائِرِ الَّذِي يَرَاهَا لِأَوَّلِ مَرَّةٍ كَأَنَّهَا رَوْضَةٌ مِنْ رِيَاضِ الْجَنَّةِ، وَالرَّوْنَقُ وَالْبَهَاءُ اللَّذَانِ تَتَجَلَّى بِهِمَا هَذِهِ الْحَدِيقَةُ نَادِرًا لِلْوُجُودِ : فَالْمِيَاهُ الْمُتَلَأْلِئَةُ الْمُتَدَفِّقَةُ تَدُورُ حَوْلَ الْأَشْجَارِ أَشْبَهُ بِالْقَلَائِدِ ثُمَّ تَتَلَوَّى فِي سَيْرِهَا كَالْأَفْعَى تَارِكَةً وَرَاءَهَا بِرَكًا صَغِيرَةً تَبْدُو إِذَا مَا انْعَكَسَتْ عَلَيْهَا أَشِعَّةُ الشَّمْسِ كَالْمَرَايَا الصَّافِيَاتِ.

اختبار في الإنتاج الكتابي عدد 2 / ص 14/13

الْمَطْلُوبُ مِنَ الْمُتَعَلِّمِ فِي

مَقَامِ الْبِدَايَةِ : - ذِكْرُ سَبَبِ الْإِقْدَامِ عَلَى الْهِجْرَةِ.
- ذِكْرُ الْإِطَارِ الزَّمَانِيِّ.
- وَصْفُ الْاسْتِعْدَادِ لِيَوْمِ السَّفَرِ.

سِيَاقُ التَّحَوُّلِ : - الْوُصُولُ إِلَى الْمَطَارِ.
- وَصْفُ الْمَطَارِ مِنَ الْخَارِجِ وَالدَّاخِلِ.
- حَالَةُ الْمُسَافِرِينَ وَالْمُوَدِّعِينَ.
- وَصْفُ الْأَحَاسِيسِ لَحْظَةَ الْوَدَاعِ، وَصُعُوبَةُ تِلْكَ اللَّحْظَةِ.

مَقَامُ النِّهَايَةِ : - الرُّجُوعُ إِلَى الْمَنْزِلِ بَعْدَ إِقْلَاعِ الطَّائِرَةِ.
- رَأْيُ التِّلْمِيذِ حَوْلَ الْهِجْرَةِ.

الْإِنْتَاجُ :

كُنَّا نَعِيشُ حَيَاةً بَسِيطَةً، هَادِئَةً يَلُفُّهَا رِدَاءُ الْأُلْفَةِ وَالتَّعَاوُنِ، وَكَانَ وَالِدِي طَمُوحٌ يَسْعَى لِيُلَبِّيَ طَلَبَاتِنَا فَتَرَاهُ يَعْمَلُ لَيْلًا نَهَارًا لِتَوْفِيرِ مُتَطَلَّبَاتِ الْحَيَاةِ.

... وَنَمَتْ فِكْرَةُ الْهِجْرَةِ فِي ذِهْنِ أَبِي... وَأُرْسِلَ فِي بِعْثَةٍ إِلَى إِحْدَى الدُّوَلِ الْعَرَبِيَّةِ لِلْعَمَلِ هُنَاكَ... وَفِي الْيَوْمِ الْمَوْعُودِ لِلسَّفَرِ، جَهَّزَ أَبِي حَقِيبَتَهُ، وَنَاوَلَتْهُ أُمِّي أَوْرَاقَهُ وَجَوَازَ سَفَرِهِ... كَانَ الْجَوُّ خَانِقًا كَدِرًا فِي الْمَنْزِلِ... وَصَلْنَا الْمَطَارَ وَلِأَوَّلِ مَرَّةٍ أَدْخُلُهُ.. إِنَّهُ بِنَايَةٌ شَامِخَةٌ كَبِيرَةٌ فَخْمَةٌ، تَتَلَأْلَأُ بِالْأَنْوَارِ... الْحَرَكَةُ دَائِبَةٌ أَمَامَهُ... رِجَالُ الشُّرْطَةِ يَضْرِبُونَ حِصَارًا أَمَامَ كُلِّ مَدْخَلٍ رَئِيسِيٍّ، دَلَفْنَا بَهْوَ الْمَطَارِ فَإِذَا بِهِ وَاسِعٌ فَسِيحٌ نَظِيفٌ، يَعُجُّ بِالنَّاسِ بَيْنَ مُسَافِرِينَ وَمُوَدِّعِينَ... بُنُوكٌ وَمَغَازَاتٌ تَعْرِضُ سِلَعًا مُتَنَوِّعَةً فَخْمَةً، مَقْهًى وَمَطْعَمٌ... لَوْحَاتٌ إِلِكْتِرُونِيَّةٌ مُعَلَّقَةٌ تُعْلِنُ عَنْ مَوْعِدِ قُدُومِ الرِّحَلَاتِ وَوَقْتِ إِقْلَاعِ الطَّائِرَاتِ.

سَمِعَ أَبِي صَوْتًا نِسَائِيًّا رَقِيقًا يُعْلِمُ الْمُسَافِرِينَ عَنْ مَوْعِدِ اقْتِرَابِ إِقْلَاعِ الطَّائِرَةِ فَانْتَفَضَ أَبِي... وَتَغَيَّرَتْ مَلَامِحُ وَجْهِهِ، وَدَّعَ أُمِّي، وَأُخْتِي، وَضَمَّنِي إِلَيْهِ بِحَرَارَةٍ كَمَا لَمْ يَضُمَّنِي مِنْ قَبْلُ، أَحْسَسْتُ بِلَهِيبِ أَنْفَاسِهِ... وَشَعَرْتُ بِأَلَمٍ يَقْبِضُ قَلْبِي... وَتَرَقْرَقَتْ عَيْنَايَ دُمُوعًا... وَسَالَتْ دَمْعَةٌ حَارَّةٌ عَلَى خَدِّي كَالْجَمْرِ... يَا لَلَوْعَةِ الْفِرَاقِ ! مَا أَقْسَى هَذِهِ اللَّحْظَةَ !؟ لِمَاذَا يُهَاجِرُ أَبْنَاءُ الْوَطَنِ ؟ لِمَاذَا نَهْجُرُ أَوْكَارَنَا!؟ وَكَأَنَّ أَبِي تَفَطَّنَ لِمَا يَدُورُ بِخَاطِرِي، فَشَجَّعَنِي وَلَاطَفَنِي :« هَوِّنْ عَلَى نَفْسِكَ كُلُّهَا أَيَّامٌ وَسَأَعُودُ... لَا تُفَرِّطْ فِي دُرُوسِكَ... أَنْتَ سَنَدُ الدَّارِ...» وَدَّعَنَا... وَدَخَلَ قَاعَةَ الْانْتِظَارِ. إِنِّي أَكْرَهُ الْهِجْرَةَ.. أَكْرَهُ الْغُرْبَةَ... أَكْرَهُ الطَّائِرَةَ الَّتِي فَارَقَتْ بَيْنِي وَبَيْنَ وَالِدِي.

اختبار في القراءة عدد 3 / ص 17/16/15

القسم الأوّل :

1 أ - أُمٌّ غَيْرُ مَسْؤُولَةٍ / لَيْتَهَا تَفْتَحُ لَهَا قَلْبَهَا / الْبِنْتُ الْمُعَذَّبَةُ...

ب - يَنْتَهِي النَّصُّ بِمَقْطَعِ : تَوْجِيهِيّ (x)

ج - دَعْوَةُ الْأُمِّ إِلَى أَنْ تَرْحَمَ ابْنَتَهَا وَتَرْأَفَ بِهَا.

2 - هِيَ امْرَأَةٌ شَابَّةٌ ذَاتُ مَلَامِحَ قَاسِيَةٍ.

3 - كَانَتِ الْمَرْأَةُ مُنْشَغِلَةً بِالتَّحْدِيقِ فِي شَاشَةِ هَاتِفِهَا الْجَوَّالِ.

4 أ- تَعَامَلَتِ الْأُمُّ مَعَ طَلَبِ ابْنَتِهَا فِي الْبِدَايَةِ بِلَا مُبَالَاةٍ وَبُرُودٍ شَدِيدٍ سُرْعَانَ مَا تَحَوَّلَ إِلَى قَسْوَةٍ وَشِدَّةٍ.

ب- **الْقَرِينَةُ 1:** «كَانَتِ الْأُمُّ تَصُدُّهَا غَيْرَ مُبَالِيَةٍ.»

الْقَرِينَةُ 2: «مَشَتْ بِهَا خُطُوَاتٍ عَصَبِيَّةً سَرِيعَةً وَرَمَتْ بِهَا فِي رُكْنٍ قَصِيٍّ مُنْزَوٍ».

5 رَمَتْ بِهَا فِي رُكْنٍ قَصِيٍّ = بَعِيدٍ

وَاصَلَتِ التَّحْدِيقَ فِي شَاشَتِهَا = إِمْعَانَ النَّظَرِ = التَّأَمُّلَ مِلِيًّا

لَمْ تَحْفَلْ بِهَا = لَمْ تَهْتَمَّ = لَمْ تَعْتَنِ بِهَا

6 - **الْإِجَابَةُ :** الْبِنْتُ مُتَعَوِّدَةٌ عَلَى تَلَقِّي مِثْلِ هَذَا الْعِقَابِ.

- **الْقَرِينَةُ :** «يَبْدُو أَنَّ الطِّفْلَةَ قَدْ تَعَوَّدَتْ عَلَى هَذَا النَّوْعِ مِنَ الْعُقُوبَاتِ، فَقَدْ قَضَّتْ مُدَّةً فِي سِجْنِهَا الْانْفِرَادِي ثُمَّ عَادَتْ وَتَسَلَّقَتْ رُكْبَةَ أُمِّهَا.»

7 أ - مَا جَعَلَ الرَّاوِي يَفْقِدُ صَوَابَهُ هُوَ اسْتِمْرَارُ الْأُمِّ فِي سُلُوكِ اللَّامُبَالَاةِ وَحِرْمَانِ ابْنَتِهَا مِنْ لَمْسَةِ عَطْفٍ وَحَنَانٍ طَالَ انْتِظَارُهَا.

ب - قَدَّمَ لَهَا جُمْلَةً مِنَ التَّوْجِيهَاتِ الَّتِي تُفِيدُهَا فِي تَحْسِينِ مُعَامَلَتِهَا لِابْنَتِهَا وَتَجْعَلُهَا تُنْصِتُ إِلَى حَاجِيَاتِهَا وَتُغْدِقُ عَلَيْهَا فَيْضَ حَنَانِهَا.

8 - هَذَا السُّلُوكُ مُشِينٌ وَغَيْرُ مَسْؤُولٍ.

التَّعْلِيلُ :

- لِأَنَّهُ سَبَبُ إِهْمَالِ الْأُمِّ لِحَاجِيَاتِ ابْنَتِهَا وَسَلَبَهَا عَقْلَهَا وَشَغَلَهَا عَنْ دَوْرِهَا كَأُمٍّ مِنْ وَاجِبِهَا أَنْ تَتَوَاصَلَ مَعَ صَغِيرَتِهَا وَأَنْ تُلَبِّيَ لَهَا رَغَبَاتِهَا.
- مَظَاهِرُ هَذَا السُّلُوكِ فِي مُجْتَمَعِنَا مُتَعَدِّدَةٌ فَمِنْهُمْ مَنْ يَشْغَلُهُ هَاتِفُهُ الْجَوَّالُ عَنِ الْمُحِيطِينَ بِهِ وَحَتَّى عَنْ دِرَاسَتِهِ وَمِنْهُمْ مَنْ تَعَلَّقَ بِشَاشَةِ الْهَاتِفِ وَصَارَ يُضَيِّعُ وَقْتَهُ دُونَ جَدْوَى.

اختبار في قواعد اللغة عدد 3 / ص 19/18

1 أ - كَانَ الْمُسَافِرَانِ الْجَالِسَانِ قِبَالَتِي مُنْشَغِلَانِ بِأَمْرِ الْفَتَاةِ.

ب - انْحَدَرَتْ عَلَى وَجْنَتَيِ الْفَتَاةِ دَمْعَتَانِ حَزِينَتَانِ.

ج - لَامَتِ الْفَتَاةُ أَخَاهَا الْمُنْشَغِلَ عَنْ دِرَاسَتِهِ.

د - أَزْعَجَنِي بُرُودُ الْأُمِّ الَّذِي أَثَارَ مَشَاعِرِي.

أَزْعَجَنِي بُرُودُ الْأُمِّ الْمُثِيرُ لِمَشَاعِرِي.

2 أُحَدِّدُ نَوْعَ كُلِّ مُرَكَّبٍ مُسَطَّرٍ وَوَظِيفَتَهُ :

أَقْرَأُ الْجُمَلَ	نَوْعُ الْمُرَكَّبِ الْمُسَطَّرِ	الْوَظِيفَةُ
كَانَتْ أُمُّهَا قَاسِيَةَ الْقَلْبِ.	مُرَكَّبٌ إِضَافِيٌّ	اِسْمُ النَّاسِخِ كَانَ
نَالَتِ الْفَتَاةُ مَا تُرِيدُ.	مُرَكَّبٌ مَوْصُولِيٌّ	مَفْعُولٌ بِهِ
كَانَ حَاتِمٌ أَكْثَرَ النَّاسِ جُودًا.	مُرَكَّبٌ تَمْيِيزِيٌّ	خَبَرُ النَّاسِخِ كَانَ

3 أ- فِي الْمَاضِي الْمُسْنَدِ إِلَى الْغَائِبَيْنِ : مَشَوْا نَحْوَ الْمَمَرِّ.

نَفْيُ الْفِعْلِ بِـ«لَمْ» مَعَ الْمُتَكَلِّمِ الْمُفْرَدِ : لَمْ أَمْشِ نَحْوَ الْمَمَرِّ.

ب - مَا رَمَيْنَ بِهَا فِي رُكْنٍ مُنْزَوٍ وَمَا سَعَيْنَ إِلَى مَقَاعِدِهِنَّ مُطْمَئِنَّاتٍ.

- لَنْ تَرْمِيَا بِهَا فِي رُكْنٍ مُنْزَوٍ وَلَنْ تَسْعَيَا إِلَى مَقْعَدَيْكُمَا مُطْمَئِنَّتَيْنِ.

4

الْفِعْلُ الْمَاضِي مُسْنَدٌ إِلَى الْغَائِبِ	اِسْمُ الْفَاعِلِ مَرْفُوعٌ	اِسْمُ الْمَفْعُولِ مَرْفُوعٌ	الْمَصْدَرُ مَرْفُوعٌ
حَدَّقَ	مُحَدِّقٌ	مُحَدَّقٌ فِيهِ	تَحْدِيقٌ

الْإِمْلَاءُ :

كَثُرَ التَّذَمُّرُ وَاشْتَكَى مُتَسَاكِنُو الْأَحْيَاءِ الْقَرِيبَةِ مِنَ السَّبْخَةِ مِنْ لَدَغَاتِ الْبَعُوضِ وَالْحَشَرَاتِ السَّامَّةِ، عِنْدَئِذٍ تَبَادَرَتْ إِلَى ذِهْنِي تَسَاؤُلَاتٌ مُعَلِّمِنَا حِينَ خَاطَبَ صَدِيقَنَا فُؤَادًا قَائِلًا :« حَسَبَ رَأْيِكَ مَنْ أَعْدَى أَعْدَاءِ الْإِنْسَانِ ؟» فَقَالَ: «الْفَأْرُ». وَقَالَ آخَرُ :« الذِّئْبُ يَا سَيِّدِي». عِنْدَهَا تَدَخَّلَ مُعَلِّمُنَا وَقَالَ :« لَا يَا أَطْفَالِي بَلْ هِيَ مَخْلُوقَاتٌ ضَئِيلَةُ الْحَجْمِ مُحْتَقَرَةٌ جِدًّا وَلَكِنَّهَا مُؤْذِيَةٌ وَتَحْمِلُ أَمْرَاضًا وَبَائِيَّةً خَطِيرَةً لِلْإِنْسَانِ.

الإنتاج الكتابي عدد 3 /ص 21/20

الْإِنْتَاجُ :

مَازَالَتْ أَحْدَاثُ ذَلِكَ الْيَوْمِ الْمَشْحُونِ بِالْمُفَاجَآتِ عَالِقَةً بِخَيَالِي، أَتَذَكَّرُهَا فَتَجِيشُ نَفْسِي بِمَشَاعِرِ الْانْقِبَاضِ. فَفِي ذَلِكَ الْيَوْمِ، رَأَيْتُ أَبِي يَعُودُ إِلَى الْمَنْزِلِ عَلَى عَجَلٍ، كَانَ شَاحِبَ الْوَجْهِ، مُقَطَّبَ الْجَبِينِ، يَحْمِلُ فِي نَفْسِهِ حُزْنًا عَمِيقًا، عَرَفْتُ مِنْ خِلَالِ تِلْكَ الْمَلَامِحِ أَنَّ أَمْرًا مَا قَدْ طَرَأَ، وَرُبَّمَا سَيُفْسِدُ عَلَيْنَا بَرْنَامَجَ رِحْلَتِنَا إِلَى الْجَنُوبِ التُّونِسِيِّ فِي أُولَى أَيَّامِ عُطْلَةِ الشِّتَاءِ.

وَمَا هِيَ إِلَّا لَحَظَاتٌ، حَتَّى رَأَيْتُهُ يُغَادِرُ صُحْبَةَ أُمِّي الَّتِي أَعْلَمَتْنِي فِي لَوْعَةٍ أَنَّ مَرَضًا مُفَاجِئًا أَلَمَّ بِجَدِّي، وَأَوْصَتْنِي خَيْرًا بِأَخِي الصَّغِيرِ، ثُمَّ وَدَّعَتْنِي قَائِلَةً :« أَوْكَلْتُ إِلَيْكَ أَمْرَ تَصْرِيفِ شُؤُونِ الْبَيْتِ. اِعْتَنِ جَيِّدًا بِأَخِيكَ وَلَا تَغْفَلْ عَنْهُ لَحْظَةً وَاحِدَةً. اِلْزَمِ الْبَيْتَ وَلَا تُغَادِرْهُ.»

لَمْ يَكُنِ الْأَمْرُ جَدِيدًا، فَقَدْ أَلِفْتُ الْبَقَاءَ بِمُفْرَدِي فِي الْمَنْزِلِ

www.hatami.tn

أَتَلَهّى بِـمُلَاعَبَةِ أَخِي الصَّغِيرِ وَتَزْوِيدِهِ بِكُلِّ مَا يَحْتَاجُ إِلَيْهِ مِنْ رَضَاعَةٍ وَتَغْيِيرٍ لِلْحَفَّاظَاتِ. كَانَ أَخِي نَائِـمًا فِي سَرِيرِهِ مُسْتَغْرِقًا فِي أَلَذِّ الْأَحْلَامِ وَكُنْتُ أَنَا أُتَابِعُ بَرْنَامَجًا مُسَلِّيًا عَلَى شَاشَةِ التِّلْفَازِ. وَفَجْأَةً ارْتَفَعَ صَوْتُهُ بِالْبُكَاءِ فَهَرَعْتُ إِلَيْهِ وَحَمَلْتُهُ بَيْنَ ذِرَاعَيَّ إِلَى قَاعَةِ الْجُلُوسِ ثُمَّ قَدَّمْتُ لَهُ الرَّضَاعَةَ وَتَرَكْتُهُ مُضْطَجِعًا يَـمْتَصُّ حَلِيبَهُ، وَتَوَجَّهْتُ إِلَى الْمَطْبَخِ لِأَتَنَاوَلَ فَطُورِي. فِي تِلْكَ الْأَثْنَاءِ، نَهَضَ أَخِي وَحَاوَلَ الْمَشْيَ لِيَلْحَقَ بِي، فَسَقَطَتْ مِنْهُ الرَّضَاعَةُ وَتَهَشَّمَتْ، فَانْكَبَّ عَلَى قِطَعِ الزُّجَاجِ يَتَحَسَّسُهَا، وَأُصِيبَ بِجُرْحٍ عَمِيقٍ فِي يَدِهِ وَأَجْهَشَ بِالْبُكَاءِ. عُدْتُ إِلَيْهِ، وَمَا كِدْتُ أُلِجُ الْقَاعَةَ حَتَّى وَقَفْتُ مُتَسَمِّرًا فِي مَكَانِي أُعَايِنُ هَوْلَ الْمُصِيبَةِ فِي ذُهُولٍ، وَقَدِ ارْتَعَدَتْ فَرَائِصِي، وَعَقَلَ الْخَوْفُ لِسَانِي، الدِّمَاءُ تَكْسُو يَدَهُ وَتُلَطِّخُ مَلَابِسَهُ، وَصَرَخَاتُ التَّأَلُّمِ تَـمْلَأُ الْمَكَانَ.

وَلَمْ أَدْرِ كَيْفَ تَحَامَلْتُ عَلَى نَفْسِي لَمَّا اسْتَجْمَعْتُ صَوَابِي فَأَسْرَعْتُ بِأَخِي إِلَى بَيْتِ الْاسْتِحْمَامِ وَبَقِيتُ أُكَفْكِفُ الدَّمَ الْمُتَدَفِّقَ مِنْ بَيْنِ أَصَابِعِهِ وَهُوَ يَبْكِي وَيَضْرِبُ الْأَرْضَ بِقَدَمَيْهِ. خَامَرَنِي ذُعْرٌ شَدِيدٌ وَأَحْسَسْتُ قُشَعْرِيرَةً تَسْرِي فِي بَدَنِي مِنَ الْهَلَعِ، ثُمَّ قُلْتُ فِي اضْطِرَابٍ :« الْأَمْرُ خَطِيرٌ يَسْتَدْعِي التَّعْجِيلَ بِالْإِسْعَافَاتِ الضَّرُورِيَّةِ، مَا بِالْيَدِ حِيلَةٌ ! سَأُهَاتِفُ أُمِّي وَأُعْلِمُهَا بِـمَا حَدَثَ.»

تَلَقَّتْ أُمِّي النَّبَأَ بِكَثِيرٍ مِنَ الْانْزِعَاجِ وَدَعَتْنِي إِلَى تَقْدِيمِ مَا أَمْكَنَ مِنْ إِسْعَافَاتٍ رَيْثَمَا يَلْتَحِقُ بِي وَالِدِي فَقَالَتْ :

- اِفْتَحْ صُنْدُوقَ الْإِسْعَافِ الْمُعَلَّقِ فِي الْبَهْوِ، وَخُذْ مِنْهُ الْكُحُولَ وَالدَّاكَانَ وَشَاشًا وَقُطْنًا...

- نَظِّفِ الْجُرْحَ بِقُطْنٍ مُعَقَّمٍ وَأَزِحْ كُلَّ مَا عَلِقَ بِهِ مِنْ زُجَاجٍ وَشَوَائِبَ.

- طَهِّرِ الْجُرْحَ بِالدَّاكَانِ.

- أَحِطْ مَكَانَ الْإِصَابَةِ بِضَمِيدَةٍ لِعَزْلِهَا عَنِ الْمُحِيطِ الْخَارِجِيِّ، وَلِوِقَايَتِهَا مِنَ الْجَرَاثِيمِ.

- تَـمَاسَكْ يَا وَلَدِي وَعَالِجِ الْأَمْرَ بِصَبْرٍ، قَرِيبًا سَيَلْتَحِقُ بِكَ أَبُوكَ لِيَأْخُذَهُ إِلَى الْمُسْتَشْفَى.

نَفَّذْتُ أَوَامِرَ أُمِّي، وَمِنْ حُسْنِ حَظِّي أَنَّ أَبِي لَمْ يَتَأَخَّرْ كَثِيرًا، سَمِعْتُهُ يُرَدِّدُ عَلَى مَسْمَعِي بَعْضَ عِبَارَاتِ اللَّوْمِ، تَحَمَّلْتُهَا بِصَدْرٍ رَحْبٍ ثُمَّ أَسْرَعْنَا بِأَخِي إِلَى الْمُسْتَشْفَى.

اِخْتِبَارٌ فِي الْقِرَاءَةِ عَدَدُ 4 / ص 24/23/22

1

وَضْعُ الْبِدَايَةِ	سِيَاقُ التَّحَوُّلِ	وَضْعُ النِّهَايَةِ
تَأَثُّرُ الْكَاتِبُ بِأَحَادِيثِ النَّاسِ حَوْلَ الْمَدِينَةِ.	بَحْثُ الرَّاوِي عَنْ عَمَلٍ وَمَكَانٍ لِلسُّكْنَى وَعَدَمِ تَوَفُّقِهِ فِي ذَلِكَ	عَزْمُ الْكَاتِبُ عَلَى الرُّجُوعِ إِلَى الْقَرْيَةِ.

2 **السَّبَبُ الْأَوَّلُ :** تَوَفُّرُ الْعَمَلِ بِالْمَدِينَةِ.
السَّبَبُ الثَّانِي : تَوَفُّرُ الْمَالِ بِالْمَدِينَةِ / سُهُولَةُ التَّحَصُّلِ عَلَى مَا يَتَمَنَّاهُ الْإِنْسَانُ.
السَّبَبُ الثَّالِثُ : تَوَفُّرُ كُلِّ مَا يَتَمَنَّاهُ الْإِنْسَانُ / تَوَفُّرُ الرَّاحَةِ
الْقَرِينَةُ الْأُولَى : «فَهَذَا الْأُسْبُوعُ الثَّانِي جَادٌ عَلَى وُجُودِي هُنَا دُونَ أَنْ أَتَوَفَّقَ لِعَمَلٍ.»
الْقَرِينَةُ الثَّانِيَةُ : « الْمَضْرُوفُ تَبَخَّرَ شَيْئًا فَشَيْئًا.»
الْقَرِينَةُ الثَّالِثَةُ : « مُنْذُ عَشَرَةِ أَيَّامٍ وَأَنَا جَادٌّ فِي الْبَحْثِ عَنْ عَمَلٍ فِي هَذِهِ الْمَدِينَةِ الصَّاخِبَةِ، وَأُفَتِّشُ عَنْ غُرْفَةٍ صَغِيرَةٍ أَسْكُنُهَا تَفْتِيشًا مُتَوَاصِلًا، وَلَكِنْ دُونَ جَدْوَى.»

4 - أَبْحَثُ عَنْ عَمَلٍ فِي هَذِهِ الْمَدِينَةِ الصَّاخِبَةِ : كَثِيرَةُ الْجَلَبَةِ وَالْحَرَكَةِ وَالضَّوْضَاءِ.
- ثُمَّ وَلَجْتُهُ وَتَلَفَّتُّ حَوْلِي أَبْحَثُ عَنْ صَاحِبِهِ : دَخَلْتُهُ / نَفَذْتُ إِلَيْهِ
- سَأَبْقَى هُنَاكَ قَانِعًا بِقِسْمَتِي فِي الْعَيْشِ : رَاضِيًا / قَابِلًا

5 **الْإِجَابَةُ :** لَمْ يُشَغِّلْ صَاحِبُ الْمَخْبَزِ عَبْدَ الرَّحْمَانِ لِأَنَّ هَيْأَةَ عَبْدِ الرَّحْمَانِ لَمْ تُعْجِبْهُ.

6 **الْإِجَابَةُ :** قَرَّرَ عَبْدُ الرَّحْمَانِ الْعَوْدَةَ إِلَى الْقَرْيَةِ لِأَنَّهُ لَمْ يَجِدْ عَمَلًا وَلِأَنَّ مَالَهُ بَدَأَ يَنْفَدُ.

7 النُّزُوحُ(x)

8 **الرَّأْيُ :** أُوَافِقُ عَبْدَ الرَّحْمَانِ الرَّأْيَ.
التَّعْلِيلُ : لِأَنَّهُ يَـمْلِكُ عَمَلًا فِي قَرْيَتِهِ يَسْتَطِيعُ بِهِ الْإِنْفَاقَ عَلَى عَائِلَتِهِ، بَيْنَمَا فِي الْمَدِينَةِ تَقِلُّ الْأَعْمَالُ وَتَكْثُرُ الْبِطَالَةُ وَحَتَّى إِنْ وُجِدَتْ الْأَعْمَالُ فَإِنَّ الْمَصَارِيفَ كَثِيرَةٌ.

اِخْتِبَارٌ فِي قَوَاعِدِ اللُّغَةِ عَدَدُ 4/ ص 26/25

1 - جُمْلَةٌ تَتَضَمَّنُ اِسْمَ فَاعِلٍ مِنَ الْمُضَاعَفِ : وَأَنَا جَادٌّ فِي الْبَحْثِ عَنْ عَمَلٍ.
- جُمْلَةٌ تَتَضَمَّنُ مَفْعُولًا مُطْلَقًا : وَأُفَتِّشُ عَنْ غُرْفَةٍ تَفْتِيشًا مُتَوَاصِلًا / أَخَذَ مِنِّي كُلَّ مَأْخَذٍ.
- جُمْلَةٌ اِسْمِيَّةٌ تَقَدَّمَ فِيهَا الْخَبَرُ عَلَى الْمُبْتَدَإِ : وَفِي نَفْسِي حَسْرَةٌ.

2 - الْكُلُّ فِيهَا مُرْتَاحُونَ ← الْوَظِيفَةُ : خَبَرٌ
عَلَامَةُ الْإِعْرَابِ : مَرْفُوعٌ بِالْوَاوِ
- كُلُّ الْفَتَيَاتِ فِيهَا **مُرْتَاحَاتٌ**.
- الطِّفْلَانِ فِيهَا **مُرْتَاحَانِ**.

3 - يُفِيدُ التَّأْكِيدَ : طَرَقْتُ الْبَابَ طَرْقًا.
- يُبَيِّنُ النَّوْعَ : طَرَقْتُ الْبَابَ طَرْقًا عَنِيفًا.
- يُبَيِّنُ الْعَدَدَ : طَرَقْتُ الْبَابَ طَرْقَتَيْنِ / ثَلَاثَ طَرَقَاتٍ...

4 - أَخَذَ مِنِّي الْعَطَشُ وَالْإِعْيَاءُ كُلَّ مَأْخَذٍ. ← مَفْعُولٌ مُطْلَقٌ
- نَعَمْ أَحْصُلُ عَلَى قَلِيلٍ مِنَ الْمَالِ. ← تَـمْيِيزٌ

5 - وَأَنْتَ **تُـمَنِّي** نَفْسَكَ بِأَنْ لَا **تُلَاقِيَ** نَفْسَ الْجَوَابِ.
- وَأَنْتِ **تُـمَنِّينَ** نَفْسَكِ بِأَنْ لَا **تُلَاقِي** نَفْسَ الْجَوَابِ.
- وَأَنْتُنَّ **تُـمَنِّينَ** أَنْفُسَكُنَّ بِأَنْ لَا **تُلَاقِينَ** نَفْسَ الْجَوَابِ.

6

الْفِعْلُ فِي صِيغَةِ الْمَاضِي	الْمَصْدَرُ نَكِرَةٌ مَرْفُوعٌ
فَتَّشَ	**تَفْتِيشٌ**
قَابَلَ	مُقَابَلَةٌ
تَبَخَّرَ	**تَبَخُّرٌ**

إِمْلَاءٌ :
كَانَ يَـمْضِي الْيَوْمَ كُلَّهُ مُتَنَقِّلًا فِي الْحَقْلِ، يَتَفَقَّدُ مَأْوَى الْبَهَائِمِ تَارَةً وَيُرَاقِبُ الْفَلَّاحِينَ وَيَحُثُّهُمْ عَلَى مَزِيدِ الْعَمَلِ وَعَدَمِ التَّلَكُّؤِ طَوْرًا، وَيَجْمَعُ الْأَدَوَاتِ الْمُلْقَاةِ هُنَا وَهُنَاكَ وَيُـمْسِكُ بِـالْفَأْسِ يَضْرِبُ بِهَا الْأَرْضَ فِي قُوَّةٍ وَعَزْمٍ، ثُمَّ يَرْفَعُ رَأْسَهُ إِلَى السَّمَاءِ وَيَتَسَاءَلُ فِي رَجَاءٍ عَنْ مَوْعِدِ مُرُورِ السُّحُبِ الْمَلِيئَةِ بِالْأَمْطَارِ بِأَرْضِهِ.

الْإِنْشَاءُ الْكِتَابِيُّ عَدَدُ 4 / ص 28/27

اِسْتَيْقَظْتُ فِي الصَّبَاحِ مُتَأَخِّرًا، فَارْتَدَيْتُ ثِيَابِي عَجِلًا وَانْطَلَقْتُ أُهَرْوِلُ إِلَى الْمَدْرَسَةِ مُشَتَّتَ الذِّهْنِ، شَارِدَ الْفِكْرِ، فَقَدْ سَهِرْتُ الْبَارِحَةَ إِلَى وَقْتٍ مُتَأَخِّرٍ أَنْسُخُ الدُّرُوسَ مِنْ كُرَّاسِ صَدِيقِي لِأَعْرِضَهَا عَلَى الْمُعَلِّمِ.

عِنْدَمَا أَبْصَرْتُ الْمَدْرَسَةَ، تَرَدَّدْتُ لَحْظَةً. لَقَدْ نَسِيتُ الْكُرَّاسَتَيْنِ عَلَى الطَّاوِلَةِ، رَاوَدَنِي خَاطِرٌ بِالرُّجُوعِ إِلَى الْمَنْزِلِ، لَكِنَّ الْوَقْتَ لَا يَكْفِي لِذَلِكَ مَاذَا سَأَفْعَلُ ؟ هَلْ أَتَغَيَّبُ عَنِ الدَّرْسِ ؟ وَمَاذَا سَأَقُولُ لِأُمِّي ؟ أَخَذْتُ أُحَاوِرُ نَفْسِي فِي اسْتِغْرَابٍ، وَحَيْرَةٍ وَقَلَقٍ. لَمْ أَعْثُرْ عَلَى جَوَابٍ يُخَلِّصُنِي مِمَّا أَنَا فِيهِ... فَأَيُّ حَلٍّ أَخْتَارُ، وَأَيُّ عَمَلٍ أَقُومُ بِهِ ؟

فِي الْأَخِيرِ، قَرَّرْتُ الْمُوَاصَلَةَ، فَهَرْوَلْتُ وَدَخَلْتُ السَّاحَةَ لَاهِثًا وَتَوَقَّفْتُ أَسْتَرِدُّ أَنْفَاسِي ثُمَّ طَرَقْتُ بَابَ الْفَصْلِ فِي خَوْفٍ، وَبَقِيتُ وَاقِفًا عَلَى عَتَبَةِ الْبَابِ، غَيْرَ أَنَّ الْمُعَلِّمَ نَظَرَ إِلَيَّ وَقَالَ بِهُدُوءٍ :

- سَارِعْ إِلَى مَقْعَدِكَ يَا صَغِيرِي. كُنَّا سَنَبْدَأُ بِدُونِكَ

شَرَعْنَا فِي الْعَمَلِ، وَمَا هِيَ إِلَّا لَحَظَاتٌ مَعْدُودَاتٌ حَتَّى أَخَذَ الْمُعَلِّمُ يَدُورُ بَيْنَ الصُّفُوفِ يُرَاقِبُ الْوَاجِبَاتِ، فَأَشَارَ لِي صَدِيقِي مِنْ بَعِيدٍ يُرِيدُ كُرَّاسَهُ، أَجَبْتُهُ بِأَنِّي نَسِيتُهَا، فَتَوَعَّدَنِي بِأَنْ يَشِيَ بِي.

كَانَ الْمُعَلِّمُ يَقْتَرِبُ شَيْئًا فَشَيْئًا مِنْ صَدِيقِي وَكَانَتْ دَقَّاتُ قَلْبِي تَزْدَادُ اضْطِرَابًا مَعَ اقْتِرَابِهِ، أَحْسَسْتُ بِالْحَيْرَةِ تَخْتَنِقُنِي، تُحَاصِرُنِي مِنْ كُلِّ الْجِهَاتِ وَلَمْ أُفِقْ مِنْ غَفْوَتِي إِلَّا عَلَى صَوْتِ الْمُعَلِّمِ وَهُوَ يُخَاطِبُنِي :

- أَيْنَ كُرَّاسُ صَدِيقِكَ ؟

تَلَعْثَمْتُ، وَقَدِ احْتَقَنَ وَجْهِي خَجَلًا وَخَوْفًا، فَأَرْدَفَ قَائِلًا :

- أَلَا تَعْلَمُ أَنَّهُ عَلَيْكَ الْوَفَاءُ بِوَعْدِكَ ! أَنَسِيتَ قَوْلَ الرَّسُولِ صَلَّى اللَّهُ عَلَيْهِ وَسَلَّمَ : « لَا تَعِدْهُ مَوْعِدًا فَتُخْلِفُهُ. » لَنْ أُعَاتِبَكَ الْيَوْمَ يَا بُنَيَّ وَأَرْجُو أَنْ تَفْهَمَ أَنَّكَ لَمْ تُحْسِنْ صُنْعًا.

كَفَّ الْمُعَلِّمُ عَنْ اسْتِجْوَابِي، وَوَاصَلَ مُرَاقَبَةَ الْكُرَّاسَاتِ، أَمَّا أَنَا فَلَا أَعْرِفُ كَيْفَ جَلَسْتُ وَبَقِيتُ أَقْرَعُ سِنَّ النَّدَمِ، فَقَدْ أَحْسَسْتُ أَنَّهُ انْتَزَعَ مِنِّي تَاجَ الثِّقَةِ انْتِزَاعًا وَهُوَ الَّذِي طَالَمَا أَشَادَ بِي أَمَامَ أَصْدِقَائِي.

مِنَ الْغَدِ أَخَذْتُ كُرَّاسَ صَدِيقِي، وَقَدَّمْتُهُ لَهُ مُتَأَسِّفًا مُعْتَذِرًا وَأَنَا أُرَدِّدُ : « لَا خَيْرَ فِي قَوْلٍ بِلَا فِعْلٍ وَلَا فِي صَدِيقٍ بِلَا وَفَاءٍ.»

اِخْتِبَارٌ فِي الْقِرَاءَةِ عَدَدُ 5 /ص 30/29

1 **الْعُنْوَانُ الْمُنَاسِبُ لِلنَّصِّ:** وَرَجَعَتْ الْمِيَاهُ إِلَى مَجَارِيهَا / تَأْثِيرُ الْابْتِسَامَةِ / هَيْفَاءُ بِنْتُ حَنُونٌ (قَبُولُ كُلِّ عُنْوَانٍ يُنَاسِبُ النَّصَّ)

2 **الْإِجَابَةُ :** سَبَبُ الْخِلَافِ بَيْنَ الزَّوْجَيْنِ حَسَبَ رَأْيِي هُوَ الرُّجُوعُ إِلَى الْمَنْزِلِ وَكُلُّ وَاحِدٍ مِنْهُمَا مُرْهَقٌ مِنَ الْعَمَلِ، وَالْأَعْصَابُ مُتَشَنِّجَةٌ / ضَغْطُ الْعَمَلِ.
الْقَرِينَةُ : « وَمَا ذَنْبُ مَامَا... ؟ فَهِيَ تَتْعَبُ كُلَّ يَوْمٍ مِثْلَكَ ... وَتَعْمَلُ كَذَلِكَ خَارِجَ الْبَيْتِ...»
« بَابَا كُنْ هَادِئًا فِي الْعَمَلِ حَتَّى لَا تَعُودَ إِلَى الْمَنْزِلِ فِي الْمَسَاءِ وَأَنْتَ مُتَوَتِّرُ الْأَعْصَابِ.»

3 **الشَّرْحُ :**
- هَمَسَتْ : «بَابَا... بَابَا» : **تَكَلَّمَتْ بِصَوْتٍ خَافِتٍ** - الصَّوْتُ الْخَفِيُّ.
- إِنَّهُ عِتَابٌ خَفِيفٌ : **لَوْمٌ**
- كُنْتُ مُتَوَتِّرَ الْأَعْصَابِ : **مُتَشَنِّجٌ**

www.najahni.tn

الإجابة :
- مَوْقِفُ الأَبِ فِي بِدَايَةِ النَّصِّ : كَانَ قَاسِيًا مَعَ زَوْجَتِهِ / عَامَلَهَا بِشِدَّةٍ / كَانَ عَنِيفًا / لَمْ يُكَلِّمْهَا بِلِينٍ
القَرِينَةُ : «أَحَسَّ أَنَّهُ بِالْفِعْلِ كَانَ قَاسِيًا مَعَ زَوْجَتِهِ.»
- مَوْقِفُ الأَبِ فِي آخِرِ النَّصِّ : الاعْتِرَافُ بِخَطَئِهِ / اللِّينُ، عَادَ إِلَى طَبِيعَتِهِ.
القَرِينَةُ : «عِنْدَهَا قَامَ الأَبُ مُبْتَسِمًا، وَفِي هُدُوءٍ اتَّجَهَ إِلَى الْغُرْفَةِ الْمُجَاوِرَةِ. »
«لَمْ أَعْرِفْ كَيْفَ ارْتَفَعَ صَوْتِي...»

المَسْؤُولِيَّاتُ المُلْقَاةُ عَلَى عَاتِقِ كُلٍّ مِنَ الأَبِ وَالأُمِّ مِنْ خِلَالِ النَّصِّ.
الإِجَابَةُ: الأَبُ : العَمَلُ خَارِجَ المَنْزِلِ.
الأُمُّ : مَسْؤُولِيَّةُ المَنْزِلِ كَالطَّبْخِ وَالتَّنْظِيفِ...
وَالعَمَلُ خَارِجَ المَنْزِلِ.
أَرَى أَنَّ مَسْؤُولِيَّاتِ الأُمِّ أَكْثَرُ مِنَ الأَبِ إِذْ هِيَ تَعْمَلُ دَاخِلَ المَنْزِلِ وَخَارِجَهُ، فَتَشْعُرُ بِالإِرْهَاقِ وَالتَّعَبِ أَكْثَرَ.

6 عَاتَبَ الزَّوْجُ زَوْجَتَهُ، فَأَصْلَحَتِ البِنْتُ هَيْفَاءُ بَيْنَهُمَا، وَأَسْدَتْهُمَا نَصَائِحَ لِلابْتِعَادِ عَنِ التَّوَتُّرِ وَالتَّشَنُّجِ.

قَوَاعِدُ اللُّغَةِ عَدَدُ 5 / ص 32/31

1 - اقْتَرَبَتْ هَيْفَاءُ مِنْ أَبِيهَا الَّذِي كَانَ نَائِمًا : خَبَرُ النَّاسِخِ كَانَ
- إِنَّهُ عِتَابٌ خَفِيفٌ : نَعْتٌ
- لَمْ أَعْرِفْ كَيْفَ ارْتَفَعَ صَوْتِي : فَاعِلٌ

2 - قَامَ الأَبُ مُبْتَسِمًا / قَامَ الأَبَوَانِ مُبْتَسِمَيْنِ.
- قَامَ أَبُو هَيْفَاءَ مُبْتَسِمًا / قَامَتِ الأُمَّهَاتُ مُبْتَسِمَاتٍ.

3 - لَا بُدَّ أَنَّكَ لَمْ تَقْسُ عَلَيْهَا.
- لَا بُدَّ أَنَّكَ لَنْ تَقْسُوَ عَلَيْهَا.
- لَا بُدَّ أَنَّكِ لَمْ تَقْسِي عَلَيْهَا.
- لَا بُدَّ أَنَّكُمَا قَسَوْتُمَا عَلَيْهَا.
- لَا بُدَّ أَنَّكُنَّ لَنْ تَقْسُونَ عَلَيْهَا.

4 - كُنْتَ تَتَحَاوَرُ مَعَ مَامَا: حَ - وَ - رَ

5

الفِعْلُ	اِسْمُ الْفَاعِلِ	الْمَصْدَرُ مَنْصُوبٌ	اِسْمُ الْمَفْعُولِ
عَاتَبَ	مُعَاتِبٌ	عِتَابًا	مُعَاتَبٌ
تَمَطَّى	مُتَمَطٍّ	تَمَطِّيًا	مُتَمَطًّى

إِمْلَاءٌ :

المُعَلِّمُونَ

المُعَلِّمُونَ مَنَاهِلُ المَعْرِفَةِ، يَرِدُهَا الأَغْنِيَاءُ وَالفُقَرَاءُ غِذَاءً لِلعُقُولِ. إِنَّهُمْ حَامِلُو العُلُومِ، يَهْتَدِي بِنُورِهِمْ كُلُّ تَائِهٍ وَضَوؤُهُمْ قَبَسٌ لِكُلِّ طِفْلٍ.
تُودَعُ بِأَيْدِيهِمُ الوَدَائِعُ البَرِيئَةُ ، فَإِذَا هُمْ يُؤَدُّونَهَا بِشَرَفٍ لِأَنَّهُمْ مُؤْمِنُونَ بِرِسَالَتِهِمْ.
إِنَّ أَقَلَّ مَا يَجِبُ عَلَيْنَا إِزَاءَهُمْ أَنْ نَنْتَفِعَ بِعِلْمِهِمْ وَنَحْتَرِمَهُمْ وَنَسْتَأْنِسَ بِنَصَائِحِهِمْ.

الإِنْتَاجُ الكِتَابِيُّ عَدَدُ 5/ص34/33

مَقَامُ البِدَايَةِ :
- الرُّجُوعُ إِلَى المَنْزِلِ مِنْ أَيْنَ ؟ وَمَتَى ؟
- كَيْفَ وَجَدَتِ الأُمُّ ؟ وَالحَيْرَةُ ؟ تَسَاؤُلَاتٌ.
سِيَاقُ التَّحَوُّلِ :
- الاقْتِرَابُ مِنَ الأُمِّ ؟ الاسْتِفْسَارُ عَنْ سَبَبِ غَضَبِهَا، وَصْفُهَا، مُلَاطَفَتُهَا ، التَّخْفِيفُ عَنْهَا، مُدَاعَبَتُهَا، إِحْسَاسُكَ نَحْوَهَا، مُسَاعَدَتُهَا عَلَى حَلِّ الوَضْعِيَّةِ الَّتِي هِيَ عَلَيْهَا ، وَصْفُهَا بَعْدَ الانْشِرَاحِ.
مَقَامُ النِّهَايَةِ :
- خَاتِمَةٌ قَصِيرَةٌ حَوْلَ الأُمِّ ، الاسْتِشْهَادُ بِقَوْلَةٍ / حَدِيثٍ
الإِنْتَاجُ :
الأُمُّ نَبْعٌ لَا يَنْضَبُ مِنَ الحَنَانِ، هِيَ حَيَاةُ المَنْزِلِ وَدَعَامَتُهُ.
ذَهَبْتُ يَوْمًا إِلَى مَنْزِلِنَا لِأَطْمَئِنَّ عَلَى وَالِدِي قَبْلَ الرُّجُوعِ إِلَى دَارِي... دَلَفْتُ قَاعَةَ الجُلُوسِ فَإِذَا البَيْتُ لَا حَرَكَةَ فِيهِ. نَادَيْتُ :«أُمِّي ! أَيْنَ أَنْتِ ؟» أَجَابَتْنِي بِصَوْتٍ خَافِتٍ رَقِيقٍ حَزِينٍ... فَفَهِمْتُ وَقُلْتُ أَنَّ فِي الأَمْرِ سِرًّا.
اِقْتَرَبْتُ مِنْهَا، فَإِذَا هِيَ مُنْطَوِيَةٌ عَلَى نَفْسِهَا، مِسْحَةٌ مِنَ الحُزْنِ تُغَطِّي وَجْهَهَا وَلَاحَظْتُ احْمِرَارًا فِي عَيْنَيْهَا العَسَلِيَّتَيْنِ... لَا شَكَّ أَنَّهَا كَانَتْ تَبْكِي ! دَنَوْتُ مِنْهَا أَكْثَرَ وَطَبَعْتُ عَلَى جَبِينِهَا قُبْلَةً وَسَأَلْتُهَا بِلُطْفٍ :«أُمَّاهُ مَالِي أَرَاكِ عَلَى غَيْرِ عَادَتِكِ ؟ أَأَنْتِ غَاضِبَةٌ عَنِّي!» أَجَابَتْ بِإِشَارَةٍ بِرَأْسِهَا بِالنَّفْيِ... حَاوَلْتُ مَعْرِفَةَ سَبَبِ حُزْنِهَا لَعَلَّهَا مَرِيضَةٌ !... لَكِنَّهَا تَمَنَّعَتْ وَأَرَادَتْ أَنْ تُخْفِيَ سَبَبَ تَوَتُّرِهَا. وَلَكِنْ أَمَامَ إِلْحَاحِي صَارَحَتْنِي بِأَنَّ وَالِدِي كَانَ قَاسِيًا مَعَهَا وَخَاطَبَهَا بِلَهْجَةٍ فِيهَا حِدَّةٌ... فَلَمْ تَقْبَلْ مِنْهُ ذَلِكَ وَأَحَسَّتْ بِالضُّعْفِ... اِبْتَسَمْتُ... وَقُلْتُ لَهَا :
- أَهَذِهِ مُشْكِلَةٌ ! لَعَلَّهُ عَادَ تَعِبًا مِنَ العَمَلِ ! لَا عَلَيْكِ. سَتَرْجِعُ المِيَاهُ إِلَى مَجَارِيهَا. لَاطَفْتُهَا، وَسَرَدْتُ لَهَا حِكَايَاتٍ طَرِيفَةً... وَخَفَّفْتُ عَنْهَا حَتَّى عَادَتْ لَهَا نَظَارَتُهَا، وَإِشْرَاقَةُ وَجْهِهَا، وَابْتِسَامَتُهَا الحُلْوَةُ... عِنْدَهَا أَحْسَسْتُ بِرَاحَةٍ وَعَطْفٍ نَحْوَهَا.
رِفْقًا بِالأُمَّهَاتِ، فَالأُمُّ زَوْجَةٌ وَأُخْتٌ وَبِنْتٌ، الأُمُّ مَدْرَسَةٌ، وَالمَنْزِلُ بِدُونِهَا ظَلَامٌ حَالِكٌ... الأُمُّ مَنٌّ وَرَحْمَةٌ وَعَطَاءٌ وَجُودٌ بِلَا مُقَابِلٍ.
عَامِلُوا الأُمَّهَاتِ بِأَحْسَنِ مَا تَكُونُ المُعَامَلَةُ، وَلَا تَرْفَعُوا أَصْوَاتَكُمْ أَمَامَهَا، عَامِلُوهَا بِلُطْفٍ تَكُنْ لَكُمْ سَنَدًا، وَلَا تَنْسَوْا مَا قِيلَ فِي الأُمِّ فَالجَنَّةُ تَحْتَ أَقْدَامِ الأُمَّهَاتِ.

القِرَاءَةُ عَدَدُ 6 / ص 37/36/35

1

وَضْعُ البِدَايَةِ	سِيَاقُ التَّحَوُّلِ	وَضْعُ النِّهَايَةِ
تَضْحِيَةُ الأَبِ فِي سَبِيلِ إِسْعَادِ عَائِلَتِهِ.	تَحَمُّلُ الفَتَى مَسْؤُولِيَّةَ مُسَاعَدَةِ وَالِدِهِ.	اِكْتِشَافُ الأَبِ سَبَبَ الإِرْهَاقِ الَّذِي أَصَابَ ابْنَهُ.

2 - غَلَبَ عَلَى النَّصِّ : السَّرْدُ

3 أ - ظُرُوفُ عَيْشِ هَذِهِ العَائِلَةِ عَسِيرَةٌ وَصَعْبَةٌ تَسْتَدْعِي كَثِيرًا مِنَ التَّضْحِيَاتِ.
ب- القَرِينَةُ : «لِمُجَابَهَةِ مَصَارِيفِ عَائِلَتِهِ اضْطُرَّ إِلَى القِيَامِ بِأَعْمَالٍ لَيْلِيَّةٍ إِضَافِيَّةٍ، تَحَمَّلَ أَعْبَاءَهَا بِرَغْمِ مَا تُسَبِّبُ لَهُ مِنَ اعْتِلَالٍ فِي صِحَّتِهِ وَضُعْفٍ فِي بَصَرِهِ.»

4 أ- لَمْ يَتَحَصَّلْ أَنِيسٌ عَلَى مُوَافَقَةِ أَبِيهِ لِيُسَاعِدَهُ عَلَى أَعْمَالِهِ اللَّيْلِيَّةِ الإِضَافِيَّةِ .
ب- الدَّلِيل : «يَظَلُّ مُسْتَيْقِظًا إِلَى أَنْ يَتَيَقَّنَ أَنَّ أَبَاهُ قَدْ اسْتَغْرَقَ فِي نَوْمِهِ، فَيَتَسَلَّلُ إِلَى الحُجْرَةِ.»
«وَكَانَ يَكْتُبُ فِي سُرُورٍ وَعَجَلَةٍ يَشُوبُهُمَا خَوْفٌ مِنْ أَنْ يَتَفَطَّنَ إِلَيْهِ أَحَدُ أَفْرَادِ العَائِلَةِ.»

5 -التَّغَيُّرُ الَّذِي طَرَأَ عَلَى الأَبِ : صَارَ يَشْعُرُ بِنَشَاطٍ غَيْرِ عَادِيٍّ.
التَّغَيُّرُ الَّذِي طَرَأَ عَلَى الابْنِ : صَارَ يَقُومُ فِي الصَّبَاحِ مَنْهُوكَ القُوَى.

6 حِينَ اكْتَشَفَ الأَبُ حَقِيقَةَ السِّرِّ الَّذِي أَخْفَاهُ عَنْهُ ابْنُهُ تَرَقْرَقَتْ عَيْنَاهُ دُمُوعًا وَانْكَبَّ عَلَى ابْنِهِ يَحْضُنُهُ فِي حُنُوٍّ.

7 أ - نَعَمْ، اسْتَحَقَّ أَنِيسٌ مِثْلَ تِلْكَ المُعَامَلَةِ مِنْ وَالِدِهِ .
ب - **عَلَّلْ إِجَابَتَكَ :** فَهُوَ طِفْلٌ بَارٌّ يَحْنُو عَلَى وَالِدِهِ وَضَحَّى بِرَاحَتِهِ وَصِحَّتِهِ لِأَجْلِ التَّخْفِيفِ مِنْ أَعْبَاءِ أَعْمَالِهِ اللَّيْلِيَّةِ الإِضَافِيَّةِ.
* قَبُولُ كُلِّ إِجَابَةٍ مَنْطِقِيَّةٍ تَسْتَنِدُ إِلَى تَعْلِيلٍ وَاضِحٍ.

8 - قَالَ أَنِيسٌ مُعْتَذِرًا :
- أَنَا آسِفٌ يَا أَبَتِي، كُنْتُ أَوَدُّ اسْتِشَارَتَكَ قَبْلَ أَنْ أَفْتَحَ دَفَاتِرَكَ لَكِنَّ حَالَكَ آلَمَنِي وَرَأَيْتُ مِنْ وَاجِبِي أَنْ أُسَاعِدَكَ
- أَنَا حَقًّا فَخُورٌ بِكَ يَا وَلَدِي وَمُعْجَبٌ بِمَشَاعِرِكَ النَّبِيلَةِ لَكِنَّنِي لَا أُرِيدُكَ أَنْ تَنْشَغِلَ عَنْ دِرَاسَتِكَ بِأَيِّ عَمَلٍ.

9 أ - يَتَأَكَّدُ = يَتَيَقَّنُ
ب- كَانَ يَكْتُبُ فِي سُرُورٍ يَشُوبُهُ الخَوْفُ = يُخَالِطُهُ = يَمْتَزِجُ بِالخَوْفِ
اِرْتَابَ أَبُوهُ فِي أَمْرِهِ : شَكَّ

10 لَوْ كُنْتُ مَكَانَ أَنِيسٍ لَمَا تَدَخَّلْتُ لِمُسَاعَدَةِ أَبِي خِلْسَةً بَلْ أُعَبِّرُ لَهُ عَنْ تَعَاطُفِي مَعَ وَضْعِيَّتِهِ الصَّعْبَةِ وَأَعْرِضُ عَلَيْهِ خَدَمَاتِي دُونَ وَجَلٍ أَوْ خَوْفٍ عَلَى أَنْ أَتَوَلَّى تِلْكَ الأَعْمَالَ فِي أَوْقَاتِ فَرَاغِي حَتَّى لَا تُؤَثِّرَ عَلَى دِرَاسَتِي.

قَوَاعِدُ اللُّغَةِ عَدَدُ 6 /ص 39/38

1 أُعَيِّنُ وَظَائِفَ العِبَارَاتِ المُسَطَّرَةِ فِي النَّصِّ وَعَلَامَاتِ إِعْرَابِهَا :

العِبَارَاتُ المُسَطَّرَةُ	وَظَائِفُهَا	عَلَامَاتُ إِعْرَابِهَا
عَيْنَيْهَا	مَجْرُورٌ	اليَاءُ السَّاكِنَةُ
أَخَاهَا	مَفْعُولٌ بِهِ	مَنْصُوبٌ بِالأَلِفِ
المُحَذِّرُونَ	فَاعِلٌ	مَرْفُوعٌ بِالوَاوِ

2 كَانَ **الطِّفْلَانِ مُصَابَيْنِ** بِحُمَّى شَدِيدَةٍ وَكَانَا **مُرْهَقَيْنِ**.

3 كَانَ أَخُوهُ ذَا فَضْلٍ عَظِيمٍ عَلَى أَبِيهِ.

4

المُرَكَّبَاتُ	نَوْعُ كُلِّ مُرَكَّبٍ	وَظَائِفُهَا
اِقْتِحَامُ الأَبْطَالِ	مُرَكَّبٌ إِضَافِيٌّ	مَفْعُولٌ مُطْلَقٌ
خَمْسَةَ عَشَرَ مِيلًا	مُرَكَّبٌ تَمْيِيزِيٌّ	مَفْعُولٌ بِهِ
مَا أَصَابَهَا	مُرَكَّبٌ مَوْصُولِيٌّ	اِسْمُ النَّاسِخِ

5 - اِسْمُ فَاعِلٍ مِنَ المَزِيدِ : مُنْهَلٌ / المُحَذِّرُونَ
- اِسْمُ فَاعِلٍ مِنَ النَّاقِصِ المُجَرَّدِ : الشَّافِي
- اِسْمُ مَفْعُولٍ مِنَ المَزِيدِ : مُصَابٌ

6

الفِعْلُ	اِسْمُ الفَاعِلِ مَرْفُوعٌ	اِسْمُ المَفْعُولِ مَرْفُوعٌ	المَصْدَرُ مَنْصُوبٌ
أَدْرَكَ	مُدْرِكٌ	مُدْرَكٌ	إِدْرَاكًا
اِقْتَحَمَ	مُقْتَحِمٌ	مُقْتَحَمٌ	اِقْتِحَامًا

7 طَافَتْ رَيْحَانَةُ فِي الغَابَةِ، غَيْرَ مُهْتَمَّةٍ بِالمَتَاعِبِ وَالأَخْطَارِ، وَسَارَتْ مُتَأَمِّلَةً بَيْنَ الصُّخُورِ وَالأَشْجَارِ بَاحِثَةً عَنْ خَلِيَّةٍ مُعَلَّقَةٍ عَامِرَةٍ بِالعَسَلِ الطَّبِيعِيِّ المُصَفَّى.

8 فِي ذَاتِ يَوْمٍ رَبِيعِيٍّ مُشْرِقٍ خَرَجْتُ صُحْبَةَ جَمْعٍ مِنْ أَصْدِقَائِي إِلَى الحُقُولِ المُجَاوِرَةِ لِنَجْمَعَ مَا تَجُودُ بِهِ الطَّبِيعَةُ الخَلَّابَةُ مِنْ نَبَاتَاتٍ مُفِيدَةٍ لِصِحَّةِ الإِنْسَانِ وَلِنُغْنِيَ بِهَا مِلَفَّ مَشَارِيعِنَا العِلْمِيَّةِ. اِنْتَشَرْنَا فِي أَرْجَاءِ البُسَاتِينِ المَكْسُوَّةِ بِرِدَاءٍ مِنَ الخُضْرَةِ وَالأَلْوَانِ الزَّاهِيَةِ نَمْلَأُ أَكْيَاسَنَا

www.najah.tn

الصَّغِيرَةَ أَعْشَابًا وَأَزْهَارًا وَلَمْ نَتَفَطَّنْ إِلَى خَلِيَّةِ نَحْلٍ مُعَلَّقَةٍ بِغُصْنٍ مُزْهِرٍ مَرَرْنَا بِجَانِبِهَا فَانْدَفَعَتْ نَحْوَنَا النَّحْلَاتُ مُهْتَاجَةً تَلْسَعُ مَنْ يَعْتَرِضُ سَبِيلَهَا لَقَدْ أَشْبَعَتْ أَجْسَادَنَا لَسْعًا وَمَلَأَتْ قُلُوبَنَا ذُعْرًا وَرَأَيْتُ رِفَاقِي الَّذِينَ فَاجَأَتْهُمُ الْهَجْمَةُ يَرْكُضُونَ فِي كُلِّ الِاتِّجَاهَاتِ مُرَوَّعِينَ.

الْإِمْلَاءُ :

فُوجِئْتُ ذَاتَ يَوْمٍ بِطَلْقَةٍ نَارِيَّةٍ مِنْ بُنْدُقِيَّةٍ وَكَانَتْ الْإِصَابَةُ **مُؤْلِمَةً** كَسَرَتْ جَنَاحِي ... تَحَامَلْتُ عَلَى نَفْسِي وَلَجَأْتُ إِلَى عُشٍّ قَدِيمٍ وَبَقِيتُ أُدَاوِي جُرْحِي. تَمَسَّكْتُ بِالْأَمَلِ وَلَمْ **أَيْأَسْ** إِلَى أَنْ الْتَأَمَ الْجُرْحُ وَصِرْتُ أُدَرِّبُ جَنَاحِي عَلَى الْحَرَكَةِ **وَمَلَأَنِي** شُعُورٍ أَكِيدٍ بِالْفَوْزِ، وَأَحْسَسْتُ ذَاتَ يَوْمٍ بِأَشِعَّةِ الشَّمْسِ تُطِلُّ عَلَيَّ **مُتَلَأْلِئَةً** ثُمَّ **تَشْرَئِبُّ** فِي حُنُوٍّ بِطَلْعَتِهَا الْبَهِيَّةِ وَتَقُولُ لِي مُبْتَسِمَةً :« تَعَالَ يَا طَيْرَ الْأَمَلِ سَآخُذُكَ عَلَى جَنَاحِ النَّسِيمِ إِلَى الْمَنَاطِقِ **الدَّافِئَةِ** حَيْثُ لَنْ تَلْحَقَكَ أَيَّةُ مُعَامَلَةٍ **مُؤْذِيَةٍ**.

اخْتِبَارٌ فِي الْإِنْتَاجِ الْكِتَابِيِّ عَدَدُ 6 / ص 41/40

الْإِنْتَاجُ :

كَانَ أَفْرَادُ أُسْرَتِي يَعِيشُونَ فِي وِئَامٍ وَسَعَادَةٍ، وَكَانَتْ أُمِّي تَرْعَانَا وَتُغْدِقُ عَلَيْنَا مِنْ فَيْضِ حَنَانِهَا وَكُلُّهَا أَمَلٌ فِي أَنْ نُحَقِّقَ لَهَا أَحْلَامَهَا، وَكَانَ أَبِي يَبْنِي آمَالًا كَبِيرَةً عَلَى نَجَاحِنَا فَلَا يَنْفَكُّ عَنْ إِسْدَاءِ النُّصْحِ وَكُلُّهُ حِرْصٌ عَلَى تَلْبِيَةِ حَاجِيَاتِنَا فَيَحُثُّنَا بِاسْتِمْرَارٍ عَلَى الْعِنَايَةِ بِدِرَاسَتِنَا لِنَعْبُرَ بِسَلَامٍ إِلَى ضِفَّةٍ مُسْتَقْبَلِنَا الْمُشْرِقِ.

بِمُرُورِ الْأَيَّامِ تَزَايَدَتْ الطَّلَبَاتُ وَكَثُرَتْ الِاحْتِيَاجَاتُ الَّتِي تَحَوَّلَتْ إِلَى عِبْءٍ يُثْقِلُ كَاهِلَ وَالِدِي الَّذِي ظَلَّ بِكِبْرِيَائِهِ الْمَعْهُودِ يَأْبَى إِظْهَارَ عَجْزِهِ أَمَامَ الطَّلَبَاتِ الْمُشِطَّةِ بَلْ يَعْمَلُ عَلَى تَدَبُّرِ الْأُمُورِ حَتَّى لَا يَرُدَّ أَحَدًا مِنْ أَفْرَادِ الْأُسْرَةِ عَلَى أَعْقَابِهِ خَائِبًا، وَاضْطُرَّ الْمِسْكِينُ إِلَى الْقِيَامِ بِأَعْمَالٍ لَيْلِيَّةٍ إِضَافِيَّةٍ بِالْمَصْنَعِ الَّذِي يَشْتَغِلُ فِيهِ، كَلَّفَتْهُ سَهَرَ اللَّيَالِي وَتَحَمُّلَ الْمَشَاقِ وَصِرْنَا لَا نَلْتَقِي بِهِ إِلَّا لِفَتَرَاتٍ قَصِيرَةٍ فَلَا نَنْعَمُ بِقُرْبِهِ وَأَحَادِيثِهِ الشَّيِّقَةِ. وَتَتَالَتْ الْأَيَّامُ وَلَاحَظْنَا تَغَيُّرًا فِي تَصَرُّفَاتِ أَبِي الَّذِي تَعَكَّرَ مِزَاجُهُ وَاعْتَلَّتْ صِحَّتُهُ وَصَارَ لَا يُرِيحُ نَفْسَهُ بَلْ يُقَضِّي جُلَّ أَوْقَاتِهِ فِي الْعَمَلِ.

خَلَّفَ هَذَا التَّحَوُّلُ الْمُفَاجِئُ أَثَرًا عَمِيقًا فِي نُفُوسِنَا جَمِيعًا وَاتَّخَذْتُ قَرَارَ الْجُلُوسِ مَعَ أُمِّي وَإِخْوَتِي لِمُعَالَجَةِ الْأَمْرِ وَقُلْتُ لَهُمْ بِمَرَارَةٍ :

- أَلَا تَرَوْنَ أَنَّنَا جَمِيعًا مُقَصِّرُونَ فِي حَقِّ وَالِدِنَا ؟ أَلَيْسَ مِنْ وَاجِبِنَا أَنْ نَمُدَّ لَهُ يَدَ الْمُسَاعَدَةِ حَتَّى لَا نَتْرُكَهُ يُصَارِعُ الْمَصَاعِبَ بِمُفْرَدِهِ ؟

أَجَابَتْ أُمِّي وَفِي نَبَرَاتِ صَوْتِهَا كَثِيرٌ مِنَ التَّأَثُّرِ :

- أَصَبْتَ يَا بُنَيَّ، أَنْتُمْ تَعْلَمُونَ أَنَّ ظُرُوفَ الْحَيَاةِ قَدْ تَغَيَّرَتْ وَالْمَصَارِيفُ الْعَائِلِيَّةُ قَدْ تَعَدَّدَتْ وَتَضَاعَفَتْ وَالْأُجْرَةُ الزَّهِيدَةُ صَارَتْ لَا تُلَبِّي الْحَاجِيَاتِ.

انْخَرَطَ أَخَوَايَ عَاطِفُ وَرَسْلَانُ وَأُخْتِي مَلَاكُ فِي الْحَدِيثِ وَقَالُوا :

- سَنَتَعَاوَنُ مَعًا لِأَجْلِ أَنْ تُشْرِقَ الِابْتِسَامَةُ الْعَذْبَةُ عَلَى وَجْهِ أَبِينَا، فَبِفَضْلِ تَآزُرِنَا سَنُخَلِّصُهُ مِنْ مِحْنَتِهِ وَسَنُجَنِّبُهُ عَنَاءَ الْعَمَلِ الْإِضَافِيِّ.

حَدَّثَتْنَا أُمُّنَا بِابْتِسَامَةٍ انْحَبَسَتْ مَلَامِحُهَا طِيلَةَ الْأَشْهُرِ الْفَارِطَةِ وَقَالَتْ فِي فَخْرٍ وَاعْتِزَازٍ :

- نِعْمَ الْأَطْفَالُ أَنْتُمْ، لَسْتُ أَدْرِي كَيْفَ أُكَافِئُكُمْ، وَلَكِنْ لَدَيَّ بَعْضُ الْمُدَّخَرَاتِ الْمَالِيَّةِ، سَأَسْحَبُهَا وَأَقْتَنِي آلَةَ خِيَاطَةٍ، أُجَهِّزُ بِهَا مَلَابِسَ النِّسَاءِ وَأَبِيعُهَا.

حِينَهَا تَذَكَّرْتُ حَصَّالَتِي فَانْطَلَقْتُ صَوْبَ غُرْفَتِي فَأَحْضَرْتُهَا وَعَدَّدْتُ مَا حَوَتْهُ مِنْ نُقُودٍ فَإِذَا هُوَ مَبْلَغٌ مُحْتَرَمٌ، سَلَّمْتُهُ لِأُمِّي وَأَنَا أُرَدِّدُ :

- لَمْ أَعُدْ أُفَكِّرُ فِي شِرَاءِ دَرَّاجَةٍ، خُذِي الْمَالَ وَاشْتَرِي بِهِ حَاجَتَكِ وَأَنْتُمْ يَا إِخْوَتِي الْأَعِزَّاءُ خَفِّضُوا مِنَ الطَّلَبَاتِ وَالْمَصَارِيفِ وَاكْبَحُوا جِمَاحَ شَهَوَاتِكُمْ وَلَا تَكُونُوا مِنَ الْمُسْرِفِينَ. حَافِظُوا عَلَى أَدَوَاتِكُمُ الْمَدْرَسِيَّةِ وَاحْفَظُوا مَلَابِسَكُمْ وَأَحْذِيَتَكُمْ مِنَ التَّلَفِ.

- إِيَّاكُمْ مِنَ التَّبْذِيرِ وَتَرَشَّدُوا فِي اسْتِهْلَاكِ الْمَاءِ وَالْكَهْرَبَاءِ...

هَلَّلَ الْجَمِيعُ اسْتِحْسَانًا لِلْمَشْرُوعِ وَتَعَاهَدْنَا عَلَى التَّعَاوُنِ وَحُسْنِ التَّدْبِيرِ، وَمَا هِيَ إِلَّا بِضْعَةُ أَسَابِيعَ حَتَّى صَارَتْ أُمِّي خَيَّاطَةً مَاهِرَةً تَتَرَدَّدُ عَلَى وَرْشَتِهَا الصَّغِيرَةِ نِسَاءُ الْحَيِّ وَخَفَّ الْحِمْلُ الثَّقِيلُ الَّذِي كَانَ يُرْهِقُ كَاهِلَ أَبِي فَعَادَتْ إِلَيْهِ ابْتِسَامَتُهُ الْمَعْهُودَةُ وَصِرْنَا نَنْعَمُ بِقُرْبِهِ وَعَطْفِهِ الْمَعْهُودِ..

الرِّيَاضِيَّات عَدَدُ 1 /ص 45/44/43/42

التَّمْرِينُ 1 :

ع/ ر	إِجَابَةُ التِّلْمِيذِ(ة)
1	56
2	2
3	140 آر
4	1700 كغ
5	195 دق
6	$\frac{2}{7}$
7	12
8	127,5

التَّمْرِينُ 2 :

السَّنَدُ 1 :

قَيْسُ مُحِيطِ الْحَدِيقَةِ : (20م x 3,14) + 24م = 86,8 م

قَيْسُ مُحِيطِ الدَّائِرَةِ : 20م x 3,14 = 62,8 م

قَيْسُ مُحِيطِ الْحَدِيقَةِ : 62,8 م + 24م = 86,8 م

السَّنَدُ 2 :

التَّعْلِيمَةُ :

تَوْحِيدُ الْمَقَامَاتِ : $\frac{5}{15} = \frac{5x1}{5x3}$ / $\frac{6}{15} = \frac{3x2}{3x5}$

الْعَدَدُ الْكَسْرِيُّ الَّذِي يُمَثِّلُ الْقِسْطَ الثَّالِثَ : =

$\frac{4}{15} = (\frac{6}{15} + \frac{5}{15}) - \frac{15}{15}$

ثَمَنُ شِرَاءِ السِّيَاجِ : 520800 د x $\frac{15}{4}$ = 1953 دِينَارًا

ثَمَنُ شِرَاءِ الْمِتْرِ الْوَاحِدِ مِنَ السِّيَاجِ :

1953م : 86,8 = 22500 دِينَارًا

التَّمْرِينُ 3 :

السَّنَد 1 :

كُتْلَةُ الزَّيْتِ الْمُتَحَصَّلِ عَلَيْهِ: 3240 كغ x $\frac{2}{5}$ = 1296 كغ

كَمِيَّةُ الزَّيْتِ الْمُتَحَصَّلِ عَلَيْهَا: 1296 كغ : 0,9 كغ = 1440 ل

السَّنَدُ 2 :

عَدَدُ الدِّنَانِ الَّتِي اسْتَعْمَلَهَا الْفَلَّاحُ :

1440 ل : 20 ل = 72

الزَّمَنُ الْمُسْتَغْرَقُ فِي مَلْءِ الدِّنَانِ :

2دق x 72 = 144 دق = 2 س و 24 دق

سَاعَةُ بِدَايَةِ عَمَلِيَّةِ مَلْءِ الدِّنَانِ :

س 13 و 5 دق - 2 س و 24 دق = س10 و41 دق

الْمَسْأَلَةُ : السَّنَدُ 1 :

قَيْسُ مِسَاحَةِ قِطْعَةِ الْأَرْضِ بِالْهِكْتَارِ :

$\frac{150 x 240}{2}$ = 18000 م² = 1,8 هآ

السَّنَدُ 2 :

ثَمَنُ شِرَاءِ الْأَرْضِ : 262440 x $\frac{100}{108}$ = 243000 د

ثَمَنُ شِرَاءِ الْمِتْرِ الْمُرَبَّعِ الْوَاحِدِ مِنَ الْأَرْضِ :

243000 د : 18000 = 13500 د

السَّنَدُ 3 :

كُلْفَةُ شِرَاءِ أَدَوَاتِ الرَّيِّ : 27900 د x $\frac{5}{9}$ = 15500 د

كُلْفَةُ حَفْرِ الْبِئْرِ وَشِرَاءِ الْأَرْضِ وَتَجْهِيزِهَا بِلَوَازِمِ الرَّيِّ :

262440 د + 27900 د + 15500 د = 305840 د

السَّنَدُ 4 : التَّعْلِيمَةُ 1 :

الْعَدَدُ الْكَسْرِيُّ الَّذِي يُمَثِّلُ كُلْفَةَ حَفْرِ الْبِئْرِ وَشِرَاءِ الْأَرْضِ وَلَوَازِمِ الرَّيِّ : $\frac{3}{3} - \frac{1}{3} = \frac{2}{3}$

قِيمَةُ الْمَبْلَغِ الَّذِي عَادَ بِهِ مِنَ الْخَارِجِ :

305840 x $\frac{3}{2}$ = 458760 د

التَّعْلِيمَةُ 2 :

التَّحْوِيلُ : 240 م = 24000 صم/ 150 م = 15000صم

قَيْسُ الْقَاعِدَةِ عَلَى التَّصْمِيمِ: 24000صم x $\frac{1}{3000}$ = 8 صم

قَيْسُ الْارْتِفَاعِ عَلَى التَّصْمِيمِ: 15000صم x $\frac{1}{3000}$ = 5صم

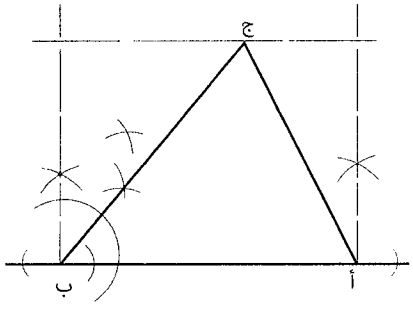

الرَّسْمُ

www.rafani.tn

الرِّيَاضِيَات عَدَدُ 2 / ص 49/48/47/46

التَّمْرِينُ 1 :

ع/ر	إِجَابَةُ التِّلْمِيذِ(ة)
1	15
2	15260
3	صِفْرٌ
4	240
5	$\frac{15}{20} < 1,35$
6	1,5 آر
7	350
8	$2 > \frac{8}{7} > 1$

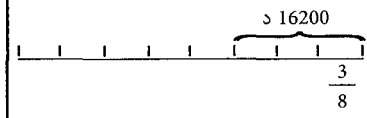

التَّمْرِينُ 2 : السَّنَدُ 1 : التَّعْلِيمَةُ 1 :

الْمُخَطَّطُ :

التَّعْلِيمَةُ 2 :

الثَّمَنُ الْجُمْلِيُّ لِلْأَرْضِ بِالدّ : $\frac{8 \times 16200}{3}$ = 43200 د

أَوْ قِيمَةُ الْجُزْءِ الْوَاحِدِ : 16200 : 3 = 5400 د

الثَّمَنُ الْجُمْلِيُّ لِلْأَرْضِ : 5400 x 8 = 43200 د

السَّنَدُ 2 :

قِيمَةُ الْمَبْلَغِ الْمُقْتَرَضِ مِنَ الْبَنْكِ بِالدّ :

43200 - 16200 = 27000 د

أَوْ: $\frac{5 \times 16200}{3}$ = 27000 د

السَّنَدُ 3 : التَّعْلِيمَةُ 1 :

قِيمَةُ الْفَائِضِ بِالدّ : 27000 x $\frac{6}{100}$ = 1620 د

الْمَبْلَغُ الَّذِي سَيُرْجِعُهُ بِالدّ : 27000 + 1620 = 28620 د

قِيمَةُ الْقِسْطِ الْوَاحِدِ بِالدّ : 28620 : 60 = 477 د

التَّعْلِيمَةُ 2 :

مُسَاهَمَةُ الزَّوْجِ فِي الْقِسْطِ الْأَوَّلِ بِالدّ : 16200 - 6500 = 9700 د

مُسَاهَمَةُ الزَّوْجِ لِشِرَاءِ الْأَرْضِ بِالدّ : 9700 + 28620 = 38320 د

أَوْ (43200 - 6500) + 1620 د = 38320 د

أَوْ (43200 + 1620) - 6500 = 38320 .

التَّمْرِينُ 3 : التَّعْلِيمَةُ 1 :

طَرِيقَة 1 :

أَخْتَزِلُ : $\frac{3 : 3}{3 : 18} = \frac{1}{6}$

كَمِّيَةُ الْمَاءِ بِالنَّافُورَةِ : 1200 x 5 = 6000 ل

طَرِيقَة 2 :

أُوَحِّدُ الْمَقَامَاتِ : $\frac{3}{18}$ ، $\frac{5}{6} = \frac{15}{18}$

سِعَةُ الْجُزْءِ الْوَاحِدِ : 1200 : 3 = 400 ل

كَمِّيَةُ الْمَاءِ بِالنَّافُورَةِ : 400 x 15 = 6000 ل

طَرِيقَة 3 :

سِعَةُ كَامِلِ الْحَوْضِ : $\frac{18 \times 1200}{3}$ = 7200 ل

سِعَةُ $\frac{5}{6}$ الْحَوْضِ : 7200 x $\frac{5}{6}$ = 6000 ل

التَّعْلِيمَةُ 2 :

أُحَوِّلُ 30 هل = 3000 ل

التَّخْطِيطُ 60 ل ⟵ 1 دق

3000 ل ⟵ دق

الْوَقْتُ الْمُسْتَغْرَقُ لِضَخِّ 30 هل مِنَ الْمَاءِ : 3000 : 60 = 50 دق

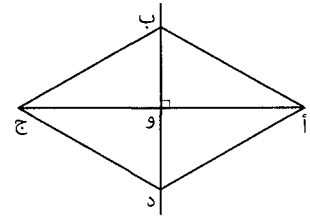

التَّعْلِيمَةُ 3 :

مَرَاحِلُ الرَّسْمِ :

- رَسْمُ الْقُطْرِ [أ ب] 6 صم
- تَعْيِينُ النُّقْطَةِ «و» مُنْتَصَفَ الْقُطْرِ [أ ب]
- رَسْمُ الْقُطْرِ [ب د] مِنْ مُنْتَصَفِ [أ ب] عَمُودِيًّا وَطُولُهُ 3 صم.
- تَعْيِينُ النُّقَاطِ (أ ب ج د)
- رَبْطُ الْأَضْلَاعِ الْأَرْبَعَةِ.
- اِعْتِبَارُ دِقَّةِ الْقَيْسِ وَالتَّعَامُدِ.

الرِّيَاضِيَات عَدَدُ 3 / ص 53/52/51/50

التَّمْرِينُ عَدَدُ 1 :

ع/ر	إِجَابَةُ التِّلْمِيذِ(ة)
1	2
2	7,02
3	0,4
4	$\frac{5}{4} > \frac{5}{7}$
5	6642
6	30 د
7	$\frac{7}{10}$ م
8	0,65

التَّمْرِينُ عَدَدُ 2 : السَّنَدُ 1 :

التَّعْلِيمَةُ 1 :

قَيْسُ الطُّولِ الْحَقِيقِيِّ لِلْقَاعِدَةِ الْكُبْرَى بِالْم :

0,08 x 2500 = 200 م

قَيْسُ الطُّولِ الْحَقِيقِيِّ لِلْقَاعِدَةِ الصُّغْرَى بِالْم :

0,06 x 2500 = 150 م

قَيْسُ الْارْتِفَاعِ الْحَقِيقِيِّ بِالْم : 0,048 x 2500 = 120 م

قَيْسُ مِسَاحَةِ قِطْعَةِ الْأَرْضِ بِالْم² :

$\frac{120 \times (150 + 200)}{2}$ = 21000 م²

ثَـمَنُ شِرَاءِ الْأَرْضِ بِالدّ :

أُحَوِّلُ : = 21000 م² = 210 آر

12000 x 210 = 2520000 د

التَّعْلِيمَةُ 2 :

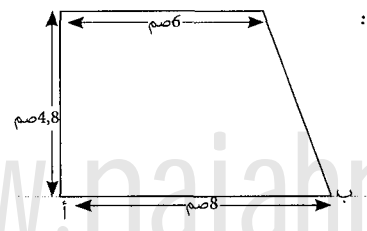

السَّنَدُ 2 :

التَّعْلِيمَةُ 1 :

قَيْسُ الْمِسَاحَةِ الْمُخَصَّصَةِ لِإِقَامَةِ مَشَارِيعَ اقْتِصَادِيَّةٍ وَثَقَافِيَّةٍ بِالْم² : $\frac{30 \times 21000}{100}$ = 6300 م²

قَيْسُ الْمِسَاحَةِ الْمُخَصَّصَةِ لِبِنَاءِ مَسَاكِنَ : أُحَوِّلُ :

54 آرًا وَنِصْفًا = 5450 م²

21000 - (5450 + 6300) = 9250 م²

عَدَدُ الْمَقَاسِمِ الْمُخَصَّصَةِ لِبِنَاءِ الْمَسَاكِنِ : $\frac{9250}{250}$ = 37 مَقْسَمًا

التَّمْرِينُ عَدَدُ 3 : التَّعْلِيمَةُ 1 :

قَيْسُ الْمَسَافَةِ الْحَقِيقِيَّةِ لِلسِّبَاقِ بِالْكم :

0,42م x 50400 = 120000 م = 50,4 كم

الزَّمَنُ الْمُسْتَغْرَقُ فِي قَطْعِ مَسَافَةِ السِّبَاقِ :

$\frac{50,4}{36}$ = 50,4 : (36 : 60) = 84 دق = 1س وَ 24 دق

سَاعَةُ انْطِلَاقِ السِّبَاقِ : س 13 - 1 س وَ 24 دق = س11 وَ 36 دق

التَّعْلِيمَةُ 2 :

مُعَدَّلُ سُرْعَةِ الدَّرَّاجِ الثَّانِي : 1 س وَ 30 دق = 90 دق

(90 : 50,4) x 60 = 33,6 كم / س

الْمَسْأَلَةُ : السَّنَدُ 1 :

النِّسْبَةُ الْمِئَوِيَّةُ لِنَصِيبِ مَحْمُودٍ مِنَ الْمَرَابِيحِ :

$\frac{25 \times 1}{25 \times 4} = \frac{25}{100}$ = 25 %

النِّسْبَةُ الْمِئَوِيَّةُ لِنَصِيبِ مَرْوَانَ مِنَ الْمَرَابِيحِ :

100 % - (35 % + 25 %) = 40 %

نَصِيبُ مُرَادٍ مِنَ الْمَرَابِيحِ بِالدّ : $\frac{35 \times 123000}{40}$ = 107625 د

نَصِيبُ مَحْمُودٍ مِنَ الْمَرَابِيحِ بِالدّ :

$\frac{25 \times 123000}{40}$ = 76875 د أَوْ $\frac{25 \times 107625}{35}$ = 76875 د

السَّنَدُ 2 : التَّعْلِيمَةُ 1 :

ثَـمَنُ الشِّرَاءِ الْجُمْلِيِّ لِقِطْعَةِ الْأَرْضِ بِالدّ :

$\frac{60 \times 123000}{100}$ = 73800 د

قَيْسُ الْمِسَاحَةِ الْجُمْلِيَّةِ لِلْأَرْضِ بِالْآرِ ثُمَّ بِالْم² :

73800 : 18000 = 4,1 آر = 4100 م²

التَّعْلِيمَةُ 2 :

قَيْسُ الطُّولِ الْحَقِيقِيِّ لِلْقَاعِدَةِ الْكُبْرَى بِالْم :

1000 x 0,065 = 65 م

قَيْسُ الطُّولِ الْحَقِيقِيِّ لِلْقَاعِدَةِ الصُّغْرَى بِالْم :

1000 x 0,055 = 55 م

قَيْسُ الطُّولِ الْحَقِيقِيِّ لِلْارْتِفَاعِ بِالْم : 1000 x 0,035 = 35 م

قَيْسُ الْمِسَاحَةِ الْمُمَثَّلَةِ بِشِبْهِ مُنْحَرِفٍ بِالْم² :

$\frac{35 \times (65 + 55)}{2}$ = 2100 م²

التَّعْلِيمَةُ 3 :

قَيْسُ مِسَاحَةِ الْقِطْعَةِ الْمُسْتَطِيلَةِ بِالْم² :

4100 - 2100 = 2000 م²

الْمُضَاعَفُ الْمُشْتَرَكُ الْأَصْغَرُ لِـ 5 وَ 8 هُوَ 40

قَيْسُ طُولِ الْأَرْضِ الْمُسْتَطِيلَةِ بِالْم : $\frac{2000}{40}$ = 50 م²

www.najahni.tn

الرِّيَاضِيَات عَدَدُ 4 / ص 57/56/55/54

التَّمْرِينُ عَدَدُ 1 :

ع/ر	إِجَابَةُ التِّلْمِيذِ(ة)
1	$\frac{7}{5}$
2	35 > 34 > 28
3	140 م²
4	170 كغ
5	2 س وَ 12 دق
6	$\frac{12}{7}$
7	0,42
8	1,275

التَّمْرِينُ عَدَدُ 2 : السَّنَدُ 1 :

التَّعْلِيمَةُ :

الْمَبْلَغُ الَّذِي دَفَعَهُ الْأَبُ : 480 د x $\frac{3}{2}$ = 720 د

ثَـمَنُ شِرَاءِ التِّلْفَازِ : 720 د + 480 د = 1200 د

أَوْ ثَـمَنُ شِرَاءِ التِّلْفَازِ : 480 د x $\frac{5}{2}$ = 1200 د

السَّنَدُ 2 : التَّعْلِيمَةُ 1 :

النِّسْبَةُ الْمِائَوِيَّةُ لِلتَّخْفِيضِ : $\frac{216\text{ د}}{1200\text{ د}}$ x 100 = 18 %

التَّعْلِيمَةُ 2 :

ثَـمَنُ الْجِهَازِ اللَّاقِطِ : (216000 د - 63500 د) = 76250 د

ثَـمَنُ شِرَاءِ الطَّاوِلَةِ : 216000 د - 76250 د = 139750 د

أَوْ (216000 د - 63500 د) : 2 = 139750 د

أَوْ 76250 د + 63500 د = 139750 د

ثَـمَنُ الطَّاوِلَةِ : (216000 د + 63500 د) : 2 = 139750 د

أَوْ ثَـمَنُ شِرَاءِ الْجِهَازِ اللَّاقِطِ : 216000 د - 139750 د = 76250 د

أَوْ (216000 د - 63500 د) : 2 = 76250 د

أَوْ 139750 د - 63500 د = 76250 د

التَّمْرِينُ عَدَدُ 3 : السَّنَدُ 1 :

التَّعْلِيمَةُ :

الزَّمَنُ الْمُسْتَغْرَقُ فِي الذَّهَابِ :

س 13 وَ 10 دق - س 10 و 45 دق = 2 س و 25 دق

الزَّمَنُ الْمُسْتَغْرَقُ فِي السَّيْرِ فَقَطْ :

2 س وَ 25 دق - 15 دق = 2 س و 10 دق = 130 دق

الْمَسَافَةُ الْمَقْطُوعَةُ : $\frac{72\text{كم x } 130}{60}$ = 156 كم

الزَّمَنُ الْمُسْتَغْرَقُ فِي السَّيْرِ فَقَطْ :

س 13 وَ 10 دق -(10 س و 45 دق + 15 دق) = 2س و 10 دق = 130 دق

السَّنَدُ 2 :

ثَـمَنُ شِرَاءِ الْقِصَصِ : 1350 د x 12 = 16200 د

ثَـمَنُ شِرَاءِ الْكِتَابِ الْعِلْمِيِّ : 16200 د x $\frac{5}{3}$ = 27000 د

مِقْدَارُ الْمَبْلَغِ الْمَدْفُوعِ : 16200 د x $\frac{8}{3}$ = 43200 د

ثَـمَنُ شِرَاءِ الْكِتَابِ الْعِلْمِيِّ : 43200 د - 16200 د = 27000 د

الْمَسْأَلَةُ : السَّنَدُ 1 :

قَيْسُ مِسَاحَةِ الْأَرْضِ : $\frac{(84\text{ م} + 48\text{ م}) \text{ x } 60\text{ م}}{2}$ = 3960 م²

ثَـمَنُ شِرَاءِ الْأَرْضِ : 3960 x 10500 = 41580 دِينَارًا

كُلْفَةُ كَامِلِ الْمَشْرُوعِ : 41580 د x $\frac{100}{40}$ = 103950 دِينَارًا

السَّنَدُ 2 : التَّعْلِيمَةُ1:

كُلْفَةُ شِرَاءِ الْأَبْقَارِ وَبِنَاءُ الْإِسْطَبْلِ : 103950د - 41580 = 62370 د

أَوْ 103950 x $\frac{60}{100}$ = 62370 دِينَارًا

ثَـمَنُ شِرَاءِ الْأَبْقَارِ : 62370 د x $\frac{1}{5}$ = 12474 دِينَارًا

ثَـمَنُ شِرَاءِ الْبَقَرَةِ الْوَاحِدَةِ : 12474 د : 7 ≃ 1782 دِينَارًا

التَّعْلِيمَةُ2 :

التَّحْوِيلُ :

84 م = 8400 صم / 48 م = 4800 صم / 60 م = 6000 صم

قَيْسُ الْقَاعِدَةِ الْكُبْرَى عَلَى التَّصْمِيمِ :

8400 صم x $\frac{1}{1200}$ = 7 صم

قَيْسُ الْقَاعِدَةِ الصُّغْرَى عَلَى التَّصْمِيمِ :

4800 صم x $\frac{1}{1200}$ = 4 صم

قَيْسُ الْارْتِفَاعِ عَلَى التَّصْمِيمِ : 6000 صم x $\frac{1}{1200}$ = 5 صم

الرَّسْمُ:

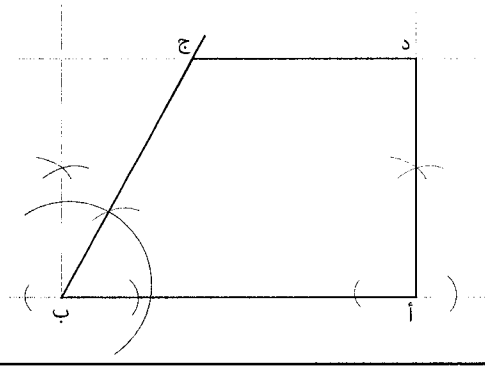

الرِّيَاضِيَات عَدَدُ 5 / ص 61/60/59/58

التَّمْرِينُ عَدَدُ 1:

ع/ر	إِجَابَةُ التِّلْمِيذِ(ة)
1	7500 = 100 x7,5
2	3,61 > 3,60 > 3,59
3	2400 = 0,01 : 24
4	$\frac{1}{5}$كم = 200 م
5	1 = 7x$\frac{3}{21}$
6	20 كم
7	5416 م² = 0,5416 هآ
8	144 = 19 + 125

التَّمْرِينُ عَدَدُ 2 : السَّنَدُ 1 :

التَّحْوِيلُ إِلَى الْم : 5,1 دكم = 51 م

قَيْسُ طُولِ الْارْتِفَاعِ بِالْم = 51 x $\frac{1}{3}$ = 17 م

قَيْسُ مِسَاحَةِ الْأَرْضِ بِالْم² = 51 x 17 = 867 م²

السَّنَدُ 2 : التَّعْلِيمَةُ 1 :

التَّخْطِيطُ :

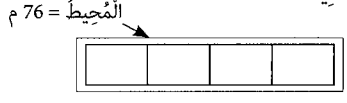

طُولُ نِصْفِ الْمُحِيطِ :76م : 2 = 38 / طُولُ الْقَاعَاتِ : 38 - 6 = 32 م

مِسَاحَةُ الْقَاعَاتِ الْأَرْبَعِ بِالْم² : 32 x 6 = 192 م²

أَوْ طُولُ الْقَاعَةِ الْوَاحِدَةِ : 32 : 4 = 8 م

مِسَاحَاتُ الْقَاعَاتِ : (6x8) x 4 = 192 م²
48

www.najahni.tn

التَّعْلِيمَةُ 2 :

التَّحْوِيلُ : 1,05 دكم² = 105 م²

الْمِسَاحَةُ الْمُخَصَّصَةُ لِلسَّاحَةِ بِالْم² : 867 - (105 + 192 + 40) = 530 م²

التَّعْلِيمَةُ 3 :

الْمُخَطَّطُ

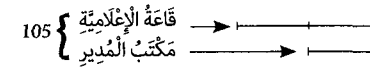

مِسَاحَةُ قَاعَةِ الْإِعْلَامِيَّةِ : $\frac{2 \times 105}{3}$ = 70 م²

أَوْ : مِسَاحَةُ مَكْتَبِ الْمُدِيرِ : 105 : 3 = 35 م²

مِسَاحَةُ قَاعَةِ الْإِعْلَامِيَّةِ : 35 x 2 = 70 م²

السَّنَدُ 3 : التَّعْلِيمَةُ 1:

الْوَقْتُ الْمُسْتَغْرَقِ فِي السَّيْرِ :

$\frac{60 \times 150}{72}$ = 125دق. أَيْ 2 س وَ 5دق

السَّنَدُ 4 : التَّعْلِيمَةُ 1 :

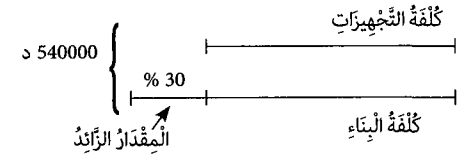

التَّعْلِيمَةُ 2 : الطَّرِيقَةُ الْأُولَى :

الْمَبْلَغُ الزَّائِدُ عَنْ كُلْفَةِ التَّجْهِيزَاتِ : $\frac{30 \times 540000}{100}$ = 162000د أَوْ قِيمَةِ 30 %

كُلْفَةُ التَّجْهِيزَاتِ بِالدّ : $\frac{540000 - 162000}{2}$ = 189000 د

كُلْفَةُ الْبِنَاءِ بِالدّ: 540000 - 189000 = 351000 د

أَوْ : $\frac{540000 + 162000}{2}$ = 351000 د

أَوْ : 189000 + 162000 = 351000 د

الطَّرِيقَةُ الثَّانِيَةُ :

كُلْفَةُ التَّجْهِيزَاتِ بِالنِّسْبَةِ الْمَائَوِيَّةِ : (100 % - 30 %) : 2 = 35 %

% 70

كُلْفَةُ الْبِنَاءِ بِالنِّسْبَةِ الْمَائَوِيَّةِ : 35 % + 30 % = 65 %

كُلْفَةُ التَّجْهِيزَاتِ بِالدّ : $\frac{35}{100}$ x 540000 = 189000 د

كُلْفَةُ الْبِنَاءِ بِالدّ : $\frac{65}{100}$ x 540000 = 351000 د

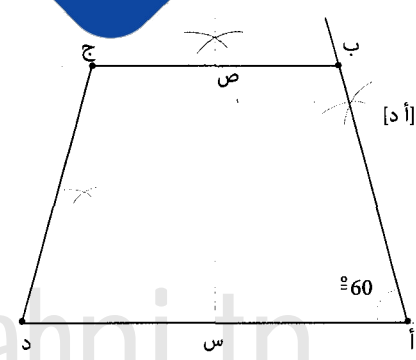

التَّمْرِينُ عَدَدُ 3 :

مَرَاحِلُ الْبِنَاءِ

بِنَاءُ زَاوِيَةِ ب أ د = 60 °

قَيْسُ [أ د] = 6 صم

الْارْتِفَاعُ [س ص] = 2,5 صم

[ب ج] = 3 صم وَيَكُونُ مُوَازِيًا لِـ [أ د]

رَبْطُ النُّقْطَةِ «د» بِالنُّقْطَةِ «ج»

الرِّيَاضِيَات عَدَدُ 6 / ص 65/64/63/62

التَّمْرِينُ عَدَدُ 1 :

ع/ر	إِجَابَةُ التِّلْمِيذِ(ة)
1	176
2	4
3	2
4	52,09
5	$3 > \frac{9}{4} > 2$
6	0,55
7	$\frac{4}{6} = \frac{2}{3}$
8	45

التَّمْرِينُ عَدَدُ 2 : السَّنَدُ 1 : التَّعْلِيمَةُ 1 :

الزَّمَنُ الَّذِي اسْتَغْرَقَتْهُ الْمَرْحَلَةُ الْأُولَى : $\frac{84}{72}$ = 84 : (72 : 60) = 70 دق = 1 س وَ 10 دق

سَاعَةُ مُغَادَرَةِ الْحَافِلَةِ لِلْمِنْطَقَةِ الْأَثَرِيَّةِ : 7 س وَ15 ق + 1 س وَ10 دق + 2 س وَ30 دق = س10 وَ55 دق

السَّنَدُ 2 :

الْمَسَافَةُ الْمَقْطُوعَةُ خِلَالَ الْمَرْحَلَةِ الثَّانِيَةِ بِالْكم : $\frac{7}{7} - \frac{3}{7} = \frac{4}{7}$

$\frac{4 \times 84}{3}$ = 112 كم

الزَّمَنُ الْمُسْتَغْرَقُ فِي قَطْعِ الْمَرْحَلَةِ الثَّانِيَةِ : $\frac{112}{84}$ = 112 : (84 : 60) = 80 دق = 1 س وَ 20 دق

سَاعَةُ وُصُولِ الْحَافِلَةِ إِلَى الْقَيْرَوَانِ : س 10 وَ 55 دق + 1 س وَ 20 دق = س 12وَ 15 دق

التَّمْرِينُ عَدَدُ 3 : السَّنَدُ 1 :

قِيمَةُ الزِّيَادَةِ الْمُوَظَّفَةِ عَلَى ثَـمَنِ الدَّرَّاجَةِ بِالدّ : $\frac{2,5 \times 2500}{100}$ = 62,500 د

الثَّمَنُ الْجَدِيدُ لِلدَّرَّاجَةِ النَّارِيَّةِ بِالدّ : 2500 + 62,500 = 2562,500 د

السَّنَدُ 2 :

قِيمَةُ مُدَّخَرَاتِ الْمُوَظَّفِ بِالدّ : (5 : 2562,500) x 3 = 1537,500 د

قِيمَةُ الْمَبْلَغِ النَّاقِصِ بِالدّ : 2562500-1537,500 = 1025 د

الْفَائِضُ الْمُوَظَّفُ عَلَى الْمَبْلَغِ الْمَدْفُوعِ أَقْسَاطًا شَهْرِيَّةً : 1148 - 1025 = 123 د

النِّسْبَةُ الْمَائَوِيَّةُ لِلْفَائِضِ : $\frac{100 \times 123}{1025}$ = 12 %

الْمَسْأَلَةُ :

التَّعْلِيمَةُ 1 :

قَيْسُ نِصْفِ مُحِيطِ الْأَرْضِ بِالْم : $\frac{320}{2}$ = 160 م

رَسْمٌ بَيَانِيٌّ يُـمَثِّلُ الْبُعْدَيْنِ : الْعَرْضُ: الطُّولُ: 160 م

قَيْسُ الطُّولِ بِالْم : $\frac{160}{8}$ x 5 = 100 م

قَيْسُ الْعَرْضِ بِالْم : $\frac{160}{8}$ x 3 = 160 - 100 = 60 م

قَيْسُ مِسَاحَةِ الْأَرْضِ بِالْم² : 100 x 60 = 6000 م²

التَّعْلِيمَةُ 2 :

ثَـمَنُ شِرَاءِ الْأَرْضِ بِالدّ : أُحَوِّلُ : 6000 = 60 آر / 4000 x 60 = 240 000 د

السَّنَدُ 2 : التَّعْلِيمَةُ 1 :

الطَّرِيقَةُ الْأُولَى

الْكُلْفَةُ الْجُمْلِيَّةُ لِلْمَشْرُوعِ بِالدّ : $\frac{240000 \times 100}{16}$ = 1500 000 د

قِيمَةُ تَكَالِيفِ الْبِنَاءَاتِ وَالتَّجْهِيزَاتِ : 1500000 - 240000 = 1260000 د

الطَّرِيقَةُ الثَّانِيَةُ :

النِّسْبَةُ الْمَائَوِيَّةُ الْمُمَثِّلَةُ لِتَكَالِيفِ الْبِنَاءَاتِ وَالتَّجْهِيزَاتِ :

100 % - 16 % = 84 %

قِيمَةُ تَكَالِيفِ الْبِنَاءَاتِ وَالتَّجْهِيزَاتِ بِالدّ : $\frac{240000 \times 84}{16}$ = 1260000 د

نجّحني
www.najahni.tn

التَّعْلِيمَةُ 2 : الطَّرِيقَةُ الْأُولَى

الرَّسْمُ الْبَيَانِيُّ :

الْبِنَاءَاتُ : $\frac{3}{10}$ =

التَّجْهِيزَاتُ : $\frac{7}{10}$ =

تَكْلُفَةُ الْبِنَاءَاتِ بِالدّ : $\frac{3 \times 1260000}{10}$ = 378000 د

تَكْلُفَةُ التَّجْهِيزَاتِ بِالدّ : 1260000 - 378000 = 882000 د

الطَّرِيقَةُ الثَّانِيَةُ

تَكْلُفَةُ التَّجْهِيزَاتِ بِالدّ : $\frac{7 \times 1260000}{10}$ = 882000 د

تَكْلُفَةُ الْبِنَاءَاتِ بِالدّ : $\frac{3 \times 1260000}{10}$

أَوْ 1260000 - 882000 = 378000 د

السَّنَدُ 3 أ :

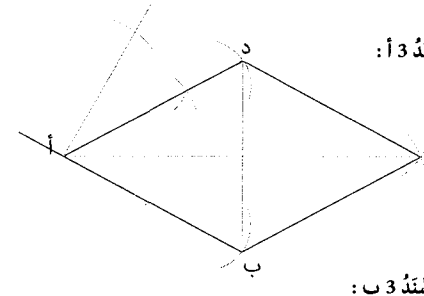

السَّنَدُ 3 ب :

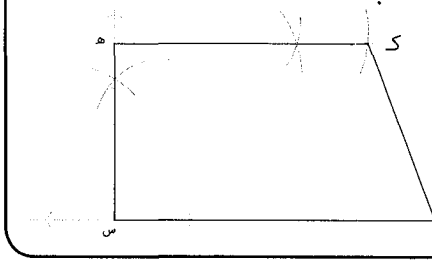

اِخْتِبَارٌ فِي الْإِيقَاظِ الْعِلْمِيِّ عَدَدُ 1 / ص 68/67/66

التَّعْلِيمَةُ 1 :

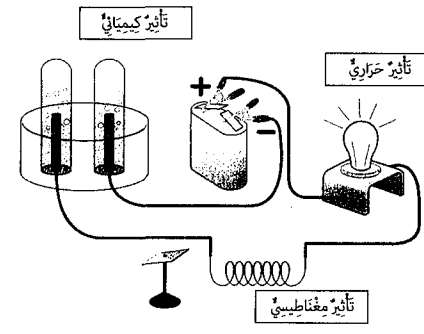

التَّعْلِيمَةُ 2 :

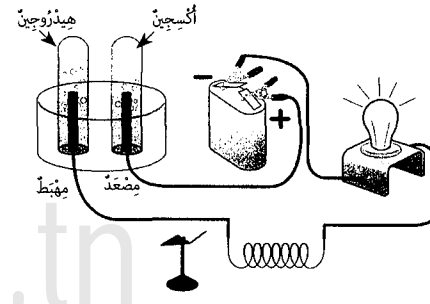

الْجَوَابُ :

• الْفَانُوسُ (يُضِيءُ / لَا يُضِيءُ) لِأَنَّهُ مَوْصُولٌ بِقُطْبَيْ الْبَطَّارِيَّةِ وَالدَّارَةُ مُغْلَقَةٌ.

• الْبَوْصَلَةُ (يَتَغَيَّرُ اتِّجَاهُهَا / لَا يَتَغَيَّرُ اتِّجَاهُهَا) لِأَنَّ الْمُعَلِّمَ غَيَّرَ قُطْبَيْ الْبَطَّارِيَّةِ وَبِذَلِكَ يَتَغَيَّرُ قُطْبَا الْوَشِيعَةِ فَيَتَغَيَّرُ اتِّجَاهُ الْبَوْصَلَةِ.

التَّعْلِيمَةُ 3 : الْجَوَابُ :

الصُّورَةُ الْأُولَى: لَا يَتَغَيَّرُ أَيُّ شَيْءٍ لِأَنَّ كُتْلَةَ الْجِسْمِ لَا تَتَغَيَّرُ بِتَغَيُّرِ الْمَكَانِ فَكُتْلَةُ الْمِشْمِشِ سَتَبْقَى نَفْسُهَا وَكُتْلَةُ الْعِيَارِ سَتَبْقَى نَفْسُهَا.

الصُّورَةُ الثَّانِيَةُ: يَتَغَيَّرُ وَزْنُ التُّفَّاحِ فِي الصُّورَةِ الثَّانِيَةِ إِذْ أَنَّ جَاذِبِيَّةَ الْقَمَرِ تُمَثِّلُ $\frac{1}{6}$ جَاذِبِيَّةِ الْأَرْضِ وَبِذَلِكَ سَيُشِيرُ الْمُؤَشِّرُ إِلَى 1 كغ.

التَّعْلِيمَةُ 4 :

• هَذِهِ الْمَجْمُوعَةُ الْغِذَائِيَّةُ تُوَفِّرُ لِلْجِسْمِ عَنَاصِرَ غِذَائِيَّةً تَتَمَثَّلُ فِي الزُّلَالِيَّاتِ وَتُسَاعِدُ هَذِهِ الْعَنَاصِرُ الْغِذَائِيَّةُ عَلَى تَوْفِيرِ السَّلَامَةِ لِجِسْمِ الْإِنْسَانِ لِأَنَّهَا تُسَاعِدُهُ عَلَى تَجْدِيدِ خَلَايَاهُ وَعَلَى نُمُوِّهِ.

• هَذِهِ الْمَجْمُوعَةُ الْغِذَائِيَّةُ تُوَفِّرُ لِلْجِسْمِ عَنَاصِرَ غِذَائِيَّةً تَتَمَثَّلُ فِي النَّشَوِيَّاتِ وَتُسَاعِدُ هَذِهِ الْعَنَاصِرُ الْغِذَائِيَّةُ عَلَى تَوْفِيرِ السَّلَامَةِ لِجِسْمِ الْإِنْسَانِ لِأَنَّهَا تُوَفِّرُ لَهُ الطَّاقَةَ.

التَّعْلِيمَةُ 5 :

الْجَوَابُ : وَاصَلَتْ الْأُمُّ كَلَامَهَا قَائِلَةً أَنَّ الَّذِي لَا يَتَنَاوَلُ الْأَغْذِيَةَ الْغَنِيَّةَ بِالْحَدِيدِ يُصَابُ بِفَقْرِ الدَّمِ.

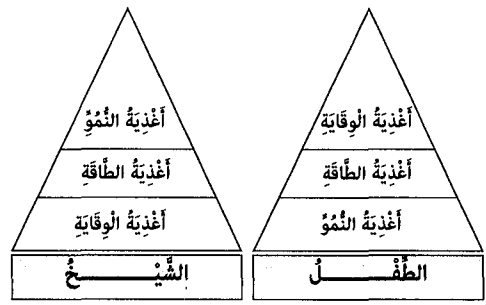

التَّعْلِيمَةُ 6 :

اِخْتِبَارٌ فِي الْإِيقَاظِ الْعِلْمِيِّ عَدَدُ 2 / ص 71/70/69

التَّعْلِيمَةُ 1 :

- الْغَابَةُ وَسَطٌ بِيئِيٌّ تَتَوَفَّرُ بِهِ عَنَاصِرُ حَيَّةٌ لَا غَيْرُ. خَطَأٌ
- يَتَكَوَّنُ الْوَسَطُ الْبِيئِيُّ مِنْ عَنَاصِرَ حَيَّةٍ وَأُخْرَى غَيْرُ حَيَّةٍ. صَوَابٌ
- النَّبَاتُ هُوَ مَصْنَعُ الْغِذَاءِ فِي النِّظَامِ الْبِيئِيِّ. صَوَابٌ

التَّعْلِيمَةُ 2 :

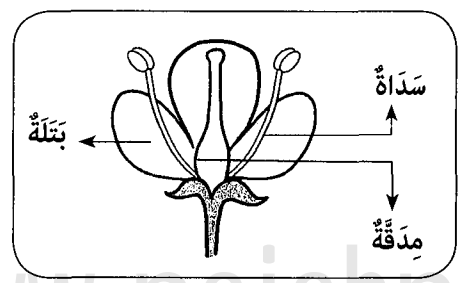

التَّعْلِيمَةُ 3 :

تُوجَدُ الْبُوَيْضَاتُ فِي الْمِدَقَّةِ وَتَنْمُو بَعْدَ التَّلْقِيحِ لِتَتَحَوَّلَ إِلَى بُذُورٍ.

التَّعْلِيمَةُ 4 :

أَضَعُ الْعَلَامَةَ (x) فِي الْخَانَةِ الْمُنَاسِبَةِ وَأُعَلِّلُ.

مِنْ عَنَاصِرِ الْوَسَطِ الْبِيئِيِّ	أَحْيَاءٌ مُنْتِجَةٌ	مُسْتَهْلِكٌ مِنَ الدَّرَجَةِ الْأُولَى	مُسْتَهْلِكٌ مِنَ الدَّرَجَةِ الثَّانِيَةِ	التَّعْلِيلُ
نَبَاتٌ	x			مَصْدر غِذَاءِ الْحَيَوَانَاتِ الْآكِلَةِ لِلْعُشْبِ.
دُودَةٌ		x		تَتَغَذَّى عَلَى النَّبَاتِ.
ضِفْدَعَةٌ			x	تَتَغَذَّى عَلَى الْحَشَرَاتِ الَّتِي تَتَغَذَّى بِدُودِهَا عَلَى النَّبَاتِ.

التَّعْلِيمَةُ 5 :

- مُجَفِّفُ الشَّعْرِ : تَأْثِيرٌ حَرَارِيٌّ
- الْجَرَسُ : تَأْثِيرٌ مِغْنَاطِيسِيٌّ
- طِلَاءُ الْمَعَادِنِ : تَأْثِيرٌ كِيمِيَائِيٌّ

التَّعْلِيمَةُ 6 :

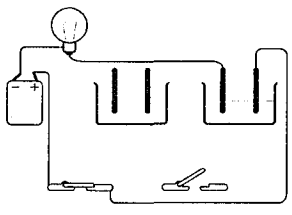

التَّعْلِيمَةُ 7 :

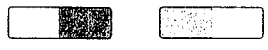

يَتَنَافَرَانِ لِأَنَّ الْقُطْبَيْنِ مُتَمَاثِلَانِ.

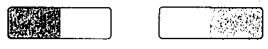

يَتَنَافَرَانِ لِأَنَّ الْقُطْبَيْنِ مُتَمَاثِلَانِ.

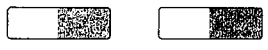

يَتَجَاذَبَانِ لِأَنَّ الْقُطْبَيْنِ غَيْرُ مُتَمَاثِلَيْنِ فَأَحَدُهُمَا مُوجِبٌ وَالْآخَرُ سَالِبٌ.

التَّعْلِيمَةُ 8 :

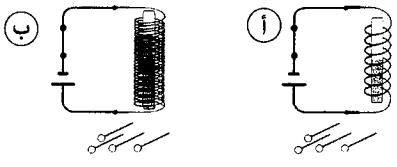

الْكَهْرُمِغْنَاطِيسِ الْأَشَدُّ جَذْبًا لِلدَّبَابِيسِ هُوَ «ب» لِأَنَّ عَدَدَ لَفَّاتِ سِلْكِ الْكَهْرَبَاءِ فِي الْوَشِيعَةِ «ب» أَكْثَرُ مِنْ عَدَدِ لَفَّاتِ سِلْكِ الْكَهْرَبَاءِ بِالْوَشِيعَةِ «أ».

www.najahni.tn

اِخْتِبَارٌ فِي الْإِيقَاظِ الْعِلْمِيِّ عَدَدُ 3 / ص 74/73/72

السَّنَدُ 1 :

التَّعْلِيمَةُ 1 :

الْأَعْرَاضُ الْمَرَضِيَّةُ	اِسْمُ الْمَرَضِ
• الشُّعُورُ بِآلَامٍ حَادَّةٍ فِي الظَّهْرِ يَصْحَبُهَا إِسْهَالٌ وَتَقَيُّؤٌ وَجَفَافُ الْجِلْدِ.	الْكُولِيرَا
• الْإِحْسَاسُ بِصُدَاعٍ وَحُمَّى وَآلَامٍ شَدِيدَةٍ فِي الْأَمْعَاءِ وَإِسْهَالٍ.	الْحُمَّى التِّيفِيَّةُ
• اِرْتِفَاعٌ فُجْئِيٌّ لِحَرَارَةِ الْجِسْمِ وَفِقْدَانِ شَهِيَّةِ الْأَكْلِ وَآلَامٍ فِي الْمَفَاصِلِ وَاصْفِرَارِ بَيَاضِ الْعَيْنَيْنِ.	الْبُوصُفِّيرْ

التَّعْلِيمَةُ 2 :

- الْحِرْصُ عَلَى النَّظَافَةِ وَحِفْظِ الْأَغْذِيَةِ.
- تَوْفِيرُ مِيَاهِ الشُّرْبِ الصِّحِّيَّةِ.
- غَسْلُ الْخُضْرَوَاتِ وَالْغِلَالِ الطَّازَجَةِ قَبْلَ أَكْلِهَا.

السَّنَدُ 2 :

التَّعْلِيمَةُ 1 :

مَا يَبْعَثُ عَلَى التَّفَاؤُلِ بِصَابَةٍ وَفِيرَةٍ هُوَ مَظْهَرُ الْأَشْجَارِ الْعَامِرَةِ بِالْأَزْهَارِ وَكَثْرَةِ الْحَشَرَاتِ الَّتِي تُؤَمِّنُ عَمَلِيَّةَ التَّأْبِيرِ.

التَّعْلِيمَةُ 2 :

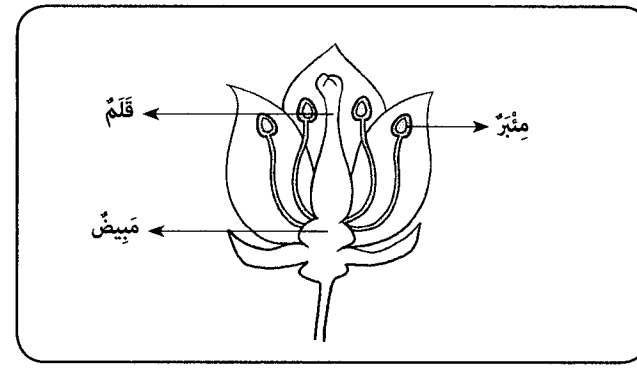

التَّعْلِيمَةُ 3 :

- التَّأْبِيرُ هُوَ عَمَلِيَّةُ انْتِقَالِ حُبُوبِ الطَّلْعِ مِنْ مِئْبَرِ زَهْرَةٍ نَاضِجَةٍ إِلَى مَيْسَمِ زَهْرَةٍ مِنْ نَفْسِ النَّوْعِ.
- الْمِدَقَّةُ هِيَ الْعُضْوُ الْأُنْثَوِيُّ فِي الزَّهْرَةِ.
- تَتَحَوَّلُ كُلُّ بُوَيْضَةٍ مُخَصَّبَةٍ إِلَى بَذْرَةٍ وَيَتَحَوَّلُ الْمَبِيضُ إِلَى ثَمَرَةٍ.

التَّعْلِيمَةُ 4 :

تُوتٌ ← عُصْفُورٌ ← عُقَابٌ ← بَكْتِيرِيَا

التَّعْلِيمَةُ 5 :

أُعَلِّلُ إِجَابَتِي : النَّبَاتُ كَالتُّوتِ هُوَ مُنْتِجٌ لِغِذَائِهِ وَيَكُونُ غِذَاءً لِحَيَوَانٍ عَاشِبٍ أَيْ مُسْتَهْلِكٍ مِنَ الدَّرَجَةِ الْأُولَى وَالْعُصْفُورُ بِدَوْرِهِ غِذَاءٌ لِمُسْتَهْلِكٍ مِنَ الدَّرَجَةِ الثَّانِيَةِ وَتَقُومُ الْبَكْتِيرِيَا بِتَحْلِيلِ الْجُثَثِ.

السَّنَدُ 3 : التَّعْلِيمَةُ 1 :

- وَجْبَةٌ غِذَائِيَّةٌ مُتَوَازِنَةٌ = حَسَاءٌ - سَمَكٌ - تُفَّاحَةٌ
- يُسَبِّبُ نَقْصُ الْفِيتَامِينِ «ج» الْإِصَابَةَ بِمَرَضِ الْاِسْقَرْبُوطِ
- الْكُسَاحُ وَتَسَوُّسُ الْأَسْنَانِ مِنَ الْأَمْرَاضِ النَّاتِجَةِ عَنْ نَقْصِ الْفِيتَامِينِ «د» فِي الْجِسْمِ

التَّعْلِيمَةُ 2 :

- وَجْبَةٌ غِذَائِيَّةٌ مُتَوَازِنَةٌ غَنِيَّةٌ بِالنَّشْوِيَّاتِ وَالدُّهْنِيَّاتِ وَالسُّكَّرِيَّاتِ • ← • كِبَارُ السِّنِّ
- وَجْبَةٌ غِذَائِيَّةٌ مُتَوَازِنَةٌ غَنِيَّةٌ بِالْخُضْرَوَاتِ وَالْغِلَالِ • ← • طِفْلٌ صَغِيرٌ
- وَجْبَةٌ غِذَائِيَّةٌ مُتَوَازِنَةٌ غَنِيَّةٌ بِالزُّلَالِيَّاتِ • ← • عَامِلٌ بِالسَّاعِدِ.

السَّنَدُ 4 :

التَّعْلِيمَةُ 1 : و 3

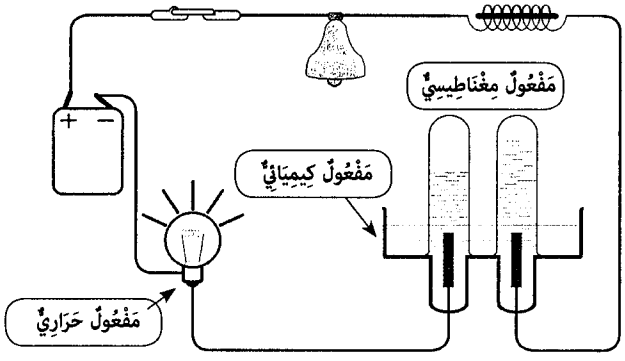

التَّعْلِيمَةُ 2 :

يَنْتُجُ عَنْ تَفَاعُلِ الْكَهْرَبَاءِ وَمَحْلُولِ الصُّودَا مَفْعُولٌ كِيمِيَائِيٌّ يُحَلِّلُ الْمَاءَ إِلَى عُنْصُرَيْنِ وَهُمَا حَجْمَانِ مِنَ الْهِيدْرُوجِينِ حَوْلَ الْمِهْبَطِ وَحَجْمٌ مِنَ الْأُكْسِجِينِ حَوْلَ الْمِصْعَدِ.

التَّعْلِيمَةُ 4 :

- وَضَعَ خَلِيلٌ مَحْلُولَ الصُّودَا فِي حَوْضِ الْاِخْتِبَارِ فَانْطَلَقَ مِنَ الْمِصْعَدِ غَازُ الْأُكْسِجِينِ وَانْطَلَقَ مِنَ الْمِهْبَطِ غَازُ الْهِيدْرُوجِينِ.
- يَقْوَى التَّأْثِيرُ الْمِغْنَاطِيسِيُّ لِلتَّيَّارِ الْكَهْرَبَائِيِّ كُلَّمَا زِدْنَا فِي عَدَدِ لَفَّاتِ الْوَشِيعَةِ.
- الْوَزْنُ مُتَغَيِّرٌ حَسَبَ الْمَوْقِعِ مِنَ الْأَرْضِ وَالْكُتْلَةُ ثَابِتَةٌ.

اِخْتِبَارٌ فِي الْإِيقَاظِ الْعِلْمِيِّ عَدَدُ 4/ ص 77/76/75

التَّعْلِيمَةُ 1 :

لَا يَسْتَطِيعُ فَادِي تَحْدِيدَ الْاِتِّجَاهَاتِ وَهُوَ دَاخِلَ السَّيَّارَةِ .

التَّعْلِيمَةُ 2 :

لِأَنَّ الْبَوْصَلَةَ تَتَأَثَّرُ بِالْحَدِيدِ الْمَوْجُودِ فِي هَيْكَلِ السَّيَّارَةِ.

التَّعْلِيمَةُ 3 :

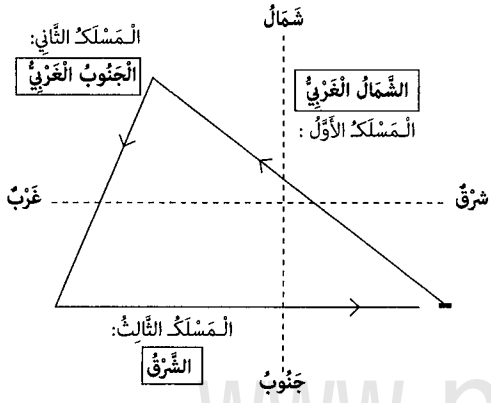

www.najahni.tn

التَّعْلِيمَةُ 4: الْجَوابُ: تَقُومُ الْحَشَرَاتُ بِتَلْقِيحِ أَزْهَارِ النَّبَاتَاتِ.
التَّعْلِيلُ: تَنْتَقِلُ الْحَشَرَاتُ مِنْ زَهْرَةٍ إِلَى أُخْرَى فَتَلْتَصِقُ حَبَّاتُ الطَّلْعِ بِجِسْمِهَا ثُمَّ تَنْتَقِلُ إِلَى مَيْسَمِ زَهْرَةٍ أُخْرَى مِنْ نَفْسِ النَّوْعِ فَيَحْصُلُ التَّلْقِيحُ.

التَّعْلِيمَةُ 5: لِتَتِمَّ عَمَلِيَّةُ التَّلْقِيحِ فِي الزَّهْرَةِ تَنْتَقِلُ حَبَّاتُ الطَّلْعِ مِنَ الْمَيْسَمِ إِلَى الْمِئْبَرِ، وَلِتَتِمَّ عَمَلِيَّةُ التَّلْقِيحِ تَتَّحِدُ حَبَّةُ الْإِخْصَابِ مَعَ الْبُوَيْضَةِ.

التَّعْلِيمَةُ 6:

- يُصَابُ الْإِنْسَانُ بِمَرَضِ الْاسْقَرْبُوطِ لِأَنَّ طَعَامَهُ يَنْقُصُهُ الْفِيتَامِينُ «ج» الْمُتَوَفِّرُ فِي الْقَوَارِصِ وَالْبَطَاطَا وَالْقَرْنَبِيطِ وَالْفُلْفُلِ وَالْفَرَاوِلَةِ...	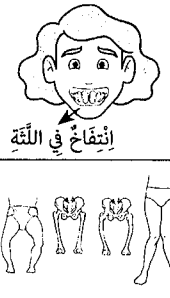
- يُصَابُ الْإِنْسَانُ بِمَرَضِ الْكُسَاحِ لِأَنَّ طَعَامَهُ يَنْقُصُهُ الْفِيتَامِينُ «د» الْمُتَوَفِّرُ فِي الْحَلِيبِ وَالسَّرْدِينَةِ وَالتُّنِّ وَالْكَبِدِ وَمُحِّ الْبَيْضِ.	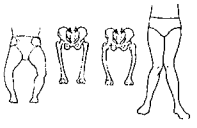
- يُصَابُ الْإِنْسَانُ بِمَرَضِ الْهُزَالِ لِأَنَّ طَعَامَهُ يَنْقُصُهُ الْفِيتَامِينُ «ب» الْمُتَوَفِّرُ فِي اللُّحُومِ وَالْحَلِيبِ وَمُشْتَقَّاتِهِ وَفِي الْغِلَافِ الْخَارِجِيِّ لِلْحُبُوبِ.	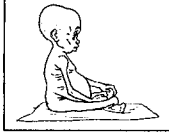

التَّعْلِيمَةُ 7:
أَتَأَمَّلُ مُكَوِّنَاتِ الْبَوْصَلَةِ التَّالِيَةَ وَأُكَمِّلُ بِاسْمِ الْجُزْءِ النَّاقِصِ
مُرْتَكَزٌ - عُلْبَةٌ - مِينَاءٌ - زُجَاجَةٌ - إِبْرَةٌ مُمَغْنَطَةٌ

التَّعْلِيمَةُ 8 :
تُشِيرُ الْبَوْصَلَةُ دَائِمًا إِلَى جِهَةِ الشَّمَالِ وَبِذَلِكَ أَتَمَكَّنُ مِنْ تَحْدِيدِ بَقِيَّةِ الْاتِّجَاهَاتِ.

التَّعْلِيمَةُ 9 :

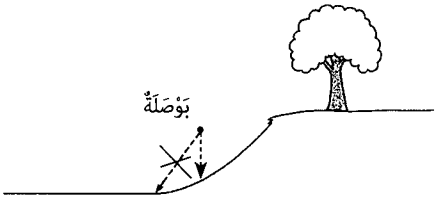

اِخْتِبَارٌ فِي الْإِيقَاظِ الْعِلْمِيِّ عَدَدُ 5 / ص 79/78

التَّعْلِيمَةُ 1 :
الْإِزْهَارُ 3 بَذْرَةٌ 1 نَبْتَةٌ 2 الْإِثْمَارُ 4

التَّعْلِيمَةُ 2 :
يَتَغَذَّى جَنِينُ الْبَذْرَةِ عِنْدَ الْإِنْبَاتِ مِنَ الْمُدَّخَرَاتِ الْغِذَائِيَّةِ بِالْفَلْقَتَيْنِ.

التَّعْلِيمَةُ 3 :
- كُتْلَةُ الْجِسْمِ ثَابِتَةٌ لَا تَتَغَيَّرُ بِتَغَيُّرِ مَكَانِهَا. [نَعَمْ]
- وَزْنُ الْجِسْمِ يَتَأَثَّرُ بِقُوَّةِ الْجَاذِبِيَّةِ. [نَعَمْ]
- وِحْدَةُ وَزْنِ الْجِسْمِ الْأَسَاسِيَّةِ هِيَ الْكغ. [لَا]

التَّعْلِيمَةُ 4 :
- **الْوَزْنُ** عَامِلٌ خَارِجِيٌّ مُسَلَّطٌ مِنَ الْأَرْضِ عَلَى الْجِسْمِ.

التَّعْلِيمَةُ 5 :

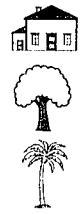

- يَقَعُ فِي جِهَةِ الشَّرْقِ.
- تَقَعُ فِي جِهَةِ الْغَرْبِ.
- تَقَعُ فِي جِهَةِ الْجَنُوبِ الشَّرْقِيِّ.

التَّعْلِيمَةُ 6 :
- مِينَاءُ الْبَوْصَلَةِ مُقَسَّمٌ إِلَى 360 ° .
- عِنْدَ تَحْرِيكِ الْبَوْصَلَةِ فِي مُخْتَلَفِ الْاتِّجَاهَاتِ تُشِيرُ الْإِبْرَةُ دَائِمًا لِجِهَةِ الشَّمَالِ.

التَّعْلِيمَةُ 7 :

مِنْ أَغْذِيَةِ الطَّاقَةِ	مِنْ أَغْذِيَةِ النُّمُو	مِنْ أَغْذِيَةِ الْوِقَايَةِ
خُبْزٌ - زَيْتٌ	بَيْضٌ - سَمَكٌ	بُرْتُقَالٌ - تُفَّاحٌ

التَّعْلِيمَةُ 8 :
- الْإِفْرَاطُ فِي اسْتِهْلَاكِ الدُّهْنِيَّاتِ يُؤَدِّي إِلَى ارْتِفَاعِ نِسْبَةِ الشُّحُومِ فِي الدَّمِ /تَصَلُّبِ الشَّرَايِينِ / السِّمْنَةِ.
- يَتَسَبَّبُ عَدَمُ تَوَفُّرِ أَمْلَاحِ الْحَدِيدِ فِي الْأَغْذِيَةِ فِي لُيُونَةِ الْعِظَامِ وَمَرَضِ الْكُسَاحِ.
- مِنْ أَعْرَاضِهِ انْتِفَاخُ اللِّثَةِ وَنَزْفُ الدَّمِ: مَرَضُ الْاسْقَرْبُوطِ.

اِخْتِبَارٌ فِي الْإِيقَاظِ الْعِلْمِيِّ عَدَدُ 6 / ص 82/81/80

السَّنَدُ 1 :
التَّعْلِيمَةُ 1 : بَوْصَلَةُ التَّجْرِبَةِ 2

	التَّجْرِبَةُ 1	التَّجْرِبَةُ 2
الدَّارَةُ	مَفْتُوحَةٌ	مُغْلَقَةٌ
الْإِبْرَةُ الْمِغْنَاطِيسِيَّةُ	لَا تَنْحَرِفُ	تَنْحَرِفُ
مَحْلُولُ الصُّودَا	لَا أَثَرَ لِمَفْعُولٍ كِيمِيَائِيٍّ	يَتَحَلَّلُ إِلَى غَازَيْنِ

التَّعْلِيمَةُ 2 :
- تَشْغِيلُ جَرَسِ الْمَنْزِلِ ← مَفْعُولٌ كِيمِيَائِيٌّ
- الْحُصُولُ عَلَى مَاءِ الْجَافَالِ ← مَفْعُولٌ مِغْنَاطِيسِيٌّ
- طِلَاءُ بَعْضِ الْمَعَادِنِ ← مَفْعُولٌ كِيمِيَائِيٌّ

السَّنَدُ 2 :
التَّعْلِيمَةُ 1 :
- يُحْدِثُ مُرُورُ التَّيَّارِ الْكَهْرَبَائِيِّ فِي الْوَشِيعَةِ مَفْعُولًا مِغْنَاطِيسِيًّا.
- الْمِغْنَطُ الْكَهْرَبَائِيُّ مُكَوَّنٌ مِنْ وَشِيعَةٍ وَقَضِيبٍ حَدِيدِيٍّ.
- الْغَازُ الْمُتَجَمِّعُ فِي الْأُنْبُوبِ الْمُنَكَّسِ عَلَى الْمِصْعَدِ يُسَاوِي نِصْفَ حَجْمِ الْغَازِ فِي الْأُنْبُوبِ الْمُنَكَّسِ عَلَى الْمِهْبَطِ وَيُسَمَّى الْأُكْسِجِينُ.
أَوْ - الْغَازُ الْمُتَجَمِّعُ فِي الْأُنْبُوبِ الْمُنَكَّسِ عَلَى الْمِهْبَطِ يُسَاوِي ضِعْفَ حَجْمِ الْغَازِ فِي الْأُنْبُوبِ الْمُنَكَّسِ عَلَى الْمِصْعَدِ وَيُسَمَّى الْهِيدْرُوجِينُ.

التَّعْلِيمَةُ 2 :

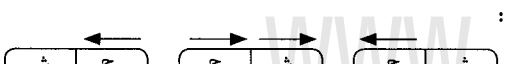

www.rajahni.tn

السَّنَدُ 3 :

التَّعْلِيمَةُ 1 :

تَقَلُّصُ الْغِطَاءِ النَّبَاتِيِّ يُؤَدِّي إِلَى مَوْتِ عَدَدٍ مِنَ الْحَيَوَانَاتِ الْعَاشِبَةِ وَيُؤَثِّرُ ذَلِكَ عَلَى جَمِيعِ مُكَوِّنَاتِ السِّلْسِلَةِ الْغِذَائِيَّةِ الَّتِي تَتَغَذَّى أَحْيَاؤُهَا عَلَى بَعْضِهَا .

التَّعْلِيمَةُ 2 :

أَزْهَارٌ	نَحْلَةٌ	عُصْفُورٌ	صَقْرٌ

التَّعْلِيمَةُ 3 :

① الْحُمَّى التِّيفِيَّةُ ② الْبُوصُفَّيرُ / الْكُولِيرَا

السَّنَدُ 4 :

التَّعْلِيمَةُ 1 :

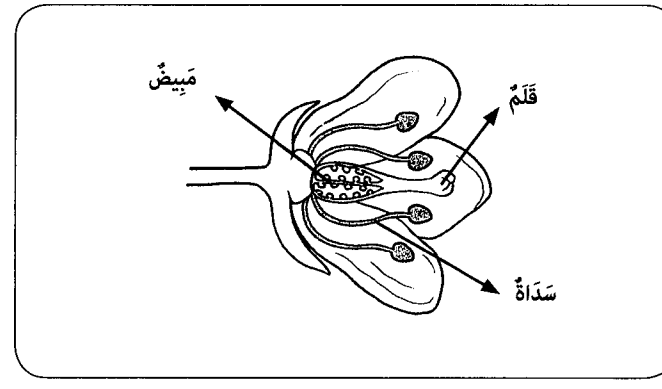

التَّعْلِيمَةُ 2 :

يَحْصُلُ تَأْبِيرُ زَهْرَةِ الْجُلْبَانِ ذَاتِيًّا لِتَوَفُّرِهَا عَلَى عَضْوٍ تَكَاثُرٍ ذَكَرِيٍّ يَتَمَثَّلُ فِي الْمِئْبَرِ وَعُضْوٍ تَكَاثُرٍ أُنْثَوِيٍّ هُوَ الْمَيْسَمُ وَإِثْرَ هَذِهِ الْعَمَلِيَّةِ يَتَحَوَّلُ الْمَبِيضُ إِلَى ثَمْرَةٍ.

السَّنَدُ 5 :

التَّعْلِيمَةُ2 :

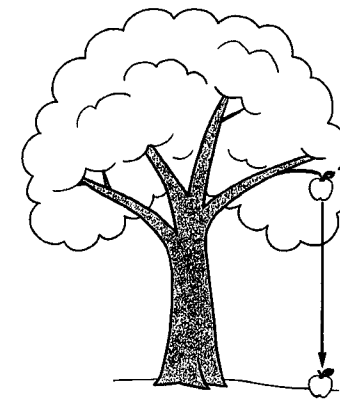

• تُسَلِّطُ الْأَرْضُ عَلَى الْأَجْسَامِ الْمَوْجُودَةِ بِجِوَارِهَا قُوَّةَ جَذْبٍ تُسَمَّى وَزْنُ الْجِسْمِ، وَالْوَزْنُ هُوَ قُوَّةٌ ذَاتُ مَنْحًى شَاقُولِيٍّ وَذَاتُ اتِّجَاهٍ مِنْ أَعْلَى إِلَى أَسْفَلٍ.

التَّعْلِيمَةُ 3 :

وَزْنُ الْجِسْمِ مُتَغَيِّرٌ، يَتَغَيَّرُ بِتَغَيُّرِ الْمَكَانِ بَيْنَمَا الْكُتْلَةُ ثَابِتَةٌ وَتُقَاسُ بِالْكغ وَأَجْزَائِهِ وَمُضَاعَفَاتِهِ.

أَوْ : الْكُتْلَةُ ثَابِتَةٌ لَا تَتَغَيَّرُ بِتَغَيُّرِ الْمَكَانِ بَيْنَمَا الْوَزْنُ مُتَغَيِّرٌ وَيُقَاسُ بِـمِقْيَاسِ الْقُوَّةِ (الدِّينَامُومِتْر) وَوِحْدَةُ الْوَزْنِ النِّيُوتِنْ..

اِخْتِبَارٌ فِي التَّارِيخِ عَدَدُ 1/ ص 84/83

التَّعْلِيمَةُ 1 :

• فِرَنْسَا • أَلْمَانِيَا • إِيطَالِيَا

التَّعْلِيمَةُ 2 :

مُعَاهَدَةُ بَارْدُو • • 12 مَايْ 1881
• مُحَمَّدُ الصَّادِقُ بَايْ
مُعَاهَدَةُ الْمَرْسَى • • 8 جُوَان 1883
• عَلِي بَايْ

التَّعْلِيمَةُ 3 : اِسْتَغَلَّتْ فِرَنْسَا بَعْضَ الْمُنَاوَشَاتِ عَلَى الْحُدُودِ الْجَزَائِرِيَّةِ وَاتَّخَذَتْهَا ذَرِيعَةً لِلتَّدَخُّلِ الْعَسْكَرِيِّ فِي تُونِسَ. وَالْحَقِيقَةُ أَنَّ ذَلِكَ التَّدَخُّلَ لَمْ يَكُنْ لِحِمَايَةِ بِلَادِنَا بَلْ لِاحْتِلَالِهَا وَإِخْضَاعِ شَعْبِهَا وَاسْتِغْلَالِ ثَرَوَاتِهَا.

التَّعْلِيمَةُ 4 :

	الْإِدَارَةُ التُّونِسِيَّةُ	إِدَارَةُ نِظَامِ الْحِمَايَةِ
الْإِدَارَةُ الْمَرْكَزِيَّةُ	الْبَايْ	الْكَاتِبُ الْعَامُّ لِلْحُكُومَةِ / الْمُقِيمُ الْعَامُّ
الْإِدَارَةُ الْجِهَوِيَّةُ	الْخَلِيفَةُ / الشَّيْخُ	الْمُرَاقِبُ الْمَدَنِيُّ

التَّعْلِيمَةُ 5 :

الْحِزْبُ الْحُرُّ الدُّسْتُورِيُّ • • 1907
الْحِزْبُ الدُّسْتُورِيُّ الْجَدِيدُ • • 1920
حَرَكَةُ الشَّبَابِ التُّونِسِيِّ • • 1934

التَّعْلِيمَةُ 6 :

أَسَّسَتْ مَجْمُوعَةٌ مِنَ التُّونِسِيِّينَ الْمُثَقَّفِينَ الْعَائِدِينَ مِنْ فِرَنْسَا الْحِزْبَ الْحُرَّ الدُّسْتُورِيَّ التُّونِسِيَّ الْجَدِيدَ وَذَلِكَ بَعْدَ أَنْ انْشَقُّوا عَنِ الْحِزْبِ الْقَدِيمِ سَنَةَ 1934 وَقَدْ اعْتَمَدَ طَرِيقَةَ الْاتِّصَالِ الْمُبَاشِرِ بِالشَّعْبِ فِي مُقَاوَمَةِ الْمُسْتَعْمِرِ وَقَدْ سَاهَمَتْ تِلْكَ الطَّرِيقَةُ فِي بَثِّ الْوَعْيِ فِي صُفُوفِ الشَّعْبِ التُّونِسِيِّ.

التَّعْلِيمَةُ 7 :

أَسَّسَ فَرْحَات حَشَّاد الْاِتِّحَادَ الْعَامَّ التُّونِسِيَّ لِلشُّغْلِ فِي 20 جَانْفِي 1946 وَلَمْ تَكْتَفِ هَذِهِ الْمُنَظَّمَةُ بِالدِّفَاعِ عَنْ حُقُوقِ الْعُمَّالِ بَلْ انْخَرَطَتْ فِي الْحَرَكَةِ الْوَطَنِيَّةِ وَسَاهَمَتْ فِي مُقَاوَمَةِ الْاِسْتِعْمَارِ.

التَّعْلِيمَةُ 8 :

• الْأَمْنُ : تَوْنَسَةُ الْأَمْنِ الْوَطَنِيِّ.

• الصِّحَّةُ : تَكْوِينُ الْأَطِبَّاءِ وَالْمُمَرِّضِينَ وَبِنَاءُ الْمُسْتَشْفَيَاتِ.

• التَّعْلِيمُ : تَكْوِينُ الْمُدَرِّسِينَ وَبِنَاءُ الْمَدَارِسِ وَالْمَعَاهِدِ وَالْجَامِعَاتِ.

اِخْتِبَارٌ فِي التَّارِيخِ عَدَدُ 2 / ص 87/86/85

التَّعْلِيمَةُ 1 :

• اِنْطَلَقَتْ الْمُقَاوَمَةُ الشَّعْبِيَّةُ لِلِاحْتِلَالِ الْفِرَنْسِيِّ (قَبْلَ) ~~بَعْدَ~~ إِمْضَاءِ اِتِّفَاقِيَّةِ الْمَرْسَى.

• تَأَسَّسَتْ حَرَكَةُ الشَّبَابِ التُّونِسِيِّ سَنَةَ ~~1907~~ (1907).

• أَمْضَى (مُحَمَّدُ الصَّادِقِ بَايْ) ~~عَلِي بَايْ~~ مَعَ فِرَنْسَا اِتِّفَاقِيَّةَ بَارْدُو.

www.najahni.tn

التَّعْلِيمَةُ 2 :

إِنْدَلَعَتْ أَحْدَاثُ الزَّلَّاجِ فِي أَوَاخِرِ 1911 حِينَ أَرَادَتْ السُّلْطَاتُ الْفِرَنْسِيَّةُ الْاسْتِحْوَاذَ عَلَى مَقْبَرَةِ الزَّلَّاجِ لَكِنَّ الشَّعْبَ التُّونِسِيَّ تَصَدَّى لِذَلِكَ وَخَرَجَ فِي مَسِيرَاتٍ غَاضِبَةٍ عَبَّرَتْ عَنْ وَعْيِهِ وَتَشَبُّثِهِ بِهُوِيَّتِهِ رَغْمَ سُقُوطِ عَدَدٍ مِنَ الشُّهَدَاءِ فِي تِلْكَ الْأَحْدَاثِ.

التَّعْلِيمَةُ 3 :

- حَرَكَةُ الشَّبَابِ التُّونِسِيِّ ← عَبْدُ الْعَزِيزِ الثَّعَالِبِي
- الْحِزْبُ الْحُرُّ الدُّسْتُورِيُّ التُّونِسِيُّ ← الْحَبِيبُ بُورْقِيبَة
- الْحِزْبُ الْحُرُّ الدُّسْتُورِيُّ التُّونِسِيُّ الْجَدِيدُ ← عَلِي بَاشْ حَانْبَة

التَّعْلِيمَةُ 4 :

اِعْتَمَدَ الْحِزْبُ الْحُرُّ الدُّسْتُورِيُّ التُّونِسِيُّ عَلَى سِيَاسَةِ إِرْسَالِ الْوُفُودِ الَّتِي لَمْ تُحَقِّقْ نَتَائِجَ مَلْمُوسَةً. أَمَّا الْحِزْبُ الْحُرُّ الدُّسْتُورِيُّ التُّونِسِيُّ الْجَدِيدُ فَقَدْ اعْتَمَدَ عَلَى طَرِيقَةِ الْاتِّصَالِ الْمُبَاشِرِ بِالشَّعْبِ وَهُوَ مَا سَاهَمَ فِي بَثِّ الْوَعْيِ الْوَطَنِيِّ فِي صُفُوفِهِ وَاسْتِرْجَاعِ سِيَادَتِهِ تَدْرِيجِيًّا وَمَرْحَلِيًّا.

التَّعْلِيمَةُ 5 :

اِعْتَقَلَتْ السُّلْطَاتُ الْفِرَنْسِيَّةُ الزَّعِيمَ الْمُنَاضِلَ عَلِي الْبَلْهَوَانِ فَانْدَلَعَتْ أَحْدَاثُ 9 أَفْرِيل 1938 الدَّامِيَةُ. طَالَبَ فِيهَا الْمُتَظَاهِرُونَ بِبَرْلَمَانٍ تُونِسِيٍّ، لَكِنَّ السُّلْطَاتِ الْفِرَنْسِيَّةَ وَاجَهَتْ الْمُتَظَاهِرِينَ بِالْقَمْعِ فَاسْتَشْهَدَ الْعَدِيدُ مِنْهُمْ وَسُجِنَتْ قِيَادَاتُ الْحِزْبِ الْحُرِّ الدُّسْتُورِيِّ التُّونِسِيِّ الْجَدِيدِ.

التَّعْلِيمَةُ 6 :

- مَنِ الْقَاتِلُ ؟ : ← فَرْحَات حَشَّاد
- مَتَى وُلِدَ ؟ ← سَنَةَ 1914 بِقَرْقَنَة
- مَاذَا أَسَّسَ ؟ ← الْاتِّحَادَ الْعَامَّ التُّونِسِيَّ لِلشُّغْلِ
- مَتَى كَانَ ذَلِكَ ؟ ← 20 جَانْفِي 1946
- مَا هِيَ أَهَمُّ أَهْدَافِ تِلْكَ الْمُنَظَّمَةِ ؟ ← الدِّفَاعُ عَنِ الْعُمَّالِ وَمُقَاوَمَةُ الْاسْتِعْمَارِ.
- مَتَى تَمَّ اغْتِيَالُ الزَّعِيمِ الْمُؤَسِّسِ ؟ ← 5 دِيسَمْبَر 1952

التَّعْلِيمَةُ 7 :

- 2 مَارِس 1934 بِقَصْرِ هِلَال : تَأْسِيسُ الْحِزْبِ الْحُرِّ الدُّسْتُورِيِّ التُّونِسِيِّ الْجَدِيدِ
- 3 جُوَان 1955 : الْحُصُولُ عَلَى الْاسْتِقْلَالِ الدَّاخِلِيِّ
- 20 مَارِس 1956 : الْاسْتِقْلَالُ التَّامُّ لِتُونِسَ

التَّعْلِيمَةُ 8 :

الْحَدَثُ	تَارِيخُ وُقُوعِهِ
جَلَاءُ آخِرِ جُنْدِيٍّ فِرَنْسِيٍّ عَنِ التُّرَابِ التُّونِسِيِّ.	15 أُكْتُوبَر 1963
صُدُورُ مَجَلَّةِ الْأَحْوَالِ الشَّخْصِيَّةِ.	13 أُوت 1956
تَوْنَسَةُ الْأَمْنِ الْوَطَنِيِّ.	18 أَفْرِيل 1956

اِخْتِبَارٌ فِي التَّارِيخِ عَدَدُ 3 / ص 89/88

التَّعْلِيمَةُ 1 :

- اِدَّعَتْ فِرَنْسَا أَنَّ تُونِس فِي حَاجَةٍ لِلْحِمَايَةِ.
- خَضَعَ الْبَايُ لِلْاحْتِلَالِ الْفِرَنْسِيِّ وَرَضِيَ بِهِ.
- رَفَضَتْ الْقَبَائِلُ التُّونِسِيَّةُ الْاحْتِلَالَ الْفِرَنْسِيَّ وَقَاوَمَتْهُ.

التَّعْلِيمَةُ 2 :

- بِنْزَرْت ← 1882/5/9
- صَفَاقِس ← 1881/5/7
- تَطَاوِين ← 1881/7/17

التَّعْلِيمَةُ 3 :

- الْحِزْبُ الْحُرُّ الدُّسْتُورِيُّ التُّونِسِيُّ ← الْمُؤَسِّسُ : عَبْدُ الْعَزِيزِ الثَّعَالِبِي / تَارِيخُ التَّأْسِيسِ : 1920
- حَرَكَةُ الشَّبَابِ التُّونِسِيِّ ← الْمُؤَسِّسُ : عَلِي بَاشْ حَانْبَة / تَارِيخُ التَّأْسِيسِ : 1907
- الْاتِّحَادُ الْعَامُّ التُّونِسِيُّ لِلشُّغْلِ ← الْمُؤَسِّسُ : فَرْحَات حَشَّاد / تَارِيخُ التَّأْسِيسِ : 20 جَانْفِي 1946

التَّعْلِيمَةُ 4 :

- مَحْمُود الْمَاطِرِي : رَئِيس.
- الْحَبِيب بُورْقِيبَة : كَاتِبٌ عَامٌّ.
- الطَّاهِر صْفَر : كَاتِبٌ عَامٌّ مُسَاعِدٌ.

التَّعْلِيمَةُ 5 :

- الْحَبِيب بُورْقِيبَة ← وُلِدَ بِقَرْقَنَة سَنَةَ 1914. / وُلِدَ بِالْمُنَسْتِيرِ سَنَةَ 1903. / أَسَّسَ الْاتِّحَادَ الْعَامَّ التُّونِسِيَّ لِلشُّغْلِ سَنَةَ 1946.
- فَرْحَات حَشَّاد ← أَسَّسَ الْحِزْبَ الْحُرَّ الدُّسْتُورِيَّ التُّونِسِيَّ الْجَدِيدَ سَنَةَ 1934. / تَوَلَّى رِئَاسَةَ الْجُمْهُورِيَّةِ التُّونِسِيَّةِ مِنْ 1956 إِلَى 1987. / تَمَّ اغْتِيَالُهُ يَوْمَ 5 دِيسَمْبَرَ 1952.

التَّعْلِيمَةُ 6 :

فَشَلَ الْعَمَلُ السِّيَاسِيُّ التَّفَاوُضِيُّ مَعَ الْمُسْتَعْمِرِ فَانْدَلَعَ الْكِفَاحُ الْمُسَلَّحُ ضِدَّهُ فِي 18 جَانْفِي 1952 وَانْتَشَرَتْ الْأَعْمَالُ النِّضَالِيَّةُ الْمُسَلَّحَةُ فِي مُخْتَلِفِ أَنْحَاءِ الْبِلَادِ وَهُوَ مَا أَظْهَرَ مَرَّةً أُخْرَى تَشَبُّثَ الشَّعْبِ التُّونِسِيِّ بِحُرِّيَّتِهِ الَّتِي اسْتَرْجَعَهَا بَعْدَ كِفَاحٍ طَوِيلٍ.

التَّعْلِيمَةُ 7 :

أَلْغَى الْمَجْلِسُ الْقَوْمِيُّ التَّأْسِيسِيُّ النِّظَامَ الْمَلَكِيَّ وَأَقَرَّ النِّظَامَ الْجُمْهُورِيَّ يَوْمَ 25 جُوِيلِيَة 1957. وَهُوَ حَدَثٌ تَارِيخِيٌّ وَأَصْبَحَ بِإِمْكَانِ الشَّعْبِ التُّونِسِيِّ اخْتِيَارُ حُكَّامِهِ وَقَادَتِهِ.

التَّعْلِيمَةُ 8 :

مَجَلَّةُ الْأَحْوَالِ الشَّخْصِيَّةِ هِيَ مَجْمُوعَةٌ مِنَ الْقَوَانِينِ الْمُنَظِّمَةِ لِلْأُسْرَةِ التُّونِسِيَّةِ صَدَرَتْ فِي 13 أُوت 1956 وَتُعْتَبَرُ مِنَ الْمَكَاسِبِ الْهَامَّةِ الَّتِي تَحَصَّلَتْ عَلَيْهَا الْمَرْأَةُ التُّونِسِيَّةُ.

اِخْتِبَارٌ فِي التَّارِيخِ عَدَدُ 4 / ص 91/90

التَّعْلِيمَةُ 1 :

- تَارِيخُ إِمْضَاءِ مُعَاهَدَةِ بَارْدُو : 12مَاي 1881
- الْبَايُ الَّذِي أَمْضَى الْمُعَاهَدَةَ : مُحَمَّد الصَّادِق بَايْ
- بِمُقْتَضَى مُعَاهَدَةِ بَارْدُو أَصْبَحَتْ سُلْطَةُ الْبَايِ شَكْلِيَّةً وَفَقَدَتْ تُونِس سِيَادَتَهَا الدَّاخِلِيَّةَ وَالْخَارِجِيَّةَ.

التَّعْلِيمَةُ 2 :

- رَضِيَتْ الْقَبَائِلُ التُّونِسِيَّةُ بِإِمْضَاءِ مُعَاهَدَةِ بَارْدُو. ← خَطَأٌ
- قَاوَمَتْ الْقَبَائِلُ التُّونِسِيَّةُ الْمُسْتَعْمَرَ الْفِرَنْسِيَّ. ← صَوَابٌ
- رَضِيَتْ الْقَبَائِلُ التُّونِسِيَّةُ بِمَوْقِفِ الْبَايِ مِنَ الْمُسْتَعْمِرِ الْفِرَنْسِيِّ. ← خَطَأٌ

www.najahni.tn

التَّعْلِيمَةُ 3 :

رَضِيَ الْبَايُ بِالاحْتِلَالِ الْفِرَنْسِيِّ وَخَضَعَ لَهُ لَكِنَّ الْقَبَائِلَ التُّونِسِيَّةَ اتَّخَذَتْ مَوْقِفًا مُنَاقِضًا فَرَفَضَتْ الْهَيْمَنَةَ الْفِرَنْسِيَّةَ وَقَاوَمَتْ السُّلْطَاتِ الْفِرَنْسِيَّةَ مُظْهِرَةً قَدْرًا كَبِيرًا مِنَ الْوَطَنِيَّةِ وَالشَّجَاعَةِ وَالاسْتِعْدَادِ لِلتَّضْحِيَةِ مِنْ أَجْلِ الْوَطَنِ.

التَّعْلِيمَةُ 4 :

مَجَالُ الإِدَارَةِ	مَجَالُ التَّعْلِيمِ	مَجَالُ الثَّرَوَاتِ الطَّبِيعِيَّةِ
إِسْنَادُ الْوَظَائِفِ لِلْفِرَنْسِيِّينَ وَحِرْمَانُ التُّونِسِيِّينَ مِنْهَا.	فَتْحُ أَبْوَابِ الدِّرَاسَةِ وَالتَّعَلُّمِ لِلأَجَانِبِ وَالْفِرَنْسِيِّينَ وَحِرْمَانُ التُّونِسِيِّينَ مِنْ ذَلِكَ الْحَقِّ.	إِسْتِغْلَالُ الثَّرَوَاتِ الْمَنْجَمِيَّةِ.

التَّعْلِيمَةُ 5 :

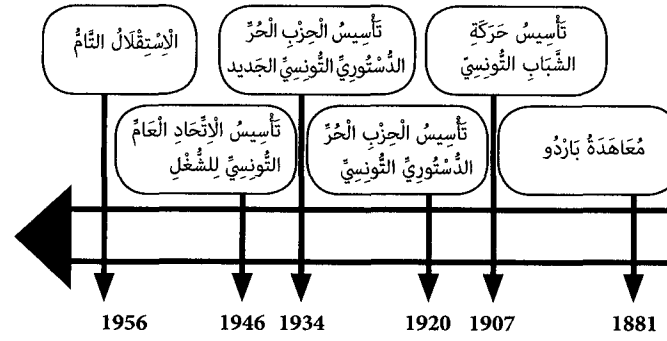

التَّعْلِيمَةُ 6 :

- اِنْدَلَعَتْ أَحْدَاثُ 9 أَفْرِيل 1938 مُبَاشَرَةً بَعْدَ سَجْنِهِ. ← عَلِي الْبَلْهَوَان
- تَمَّ اغْتِيَالُهُ يَوْمَ 13 سِبْتَمْبَرَ 1953. ← الْهَادِي شَاكِر
- أَوَّلُ رَئِيسٍ لِلْجُمْهُورِيَّةِ التُّونِسِيَّةِ. ← الْحَبِيب بُورْقِيبَة

التَّعْلِيمَةُ 7 :

لَمْ يَكْتَفِ الاتِّحَادُ الْعَامُّ التُّونِسِيُّ لِلشُّغْلِ بِالدِّفَاعِ عَنْ حُقُوقِ الْعُمَّالِ بَلْ قَاوَمَ الْمُسْتَعْمِرَ وَسَاهَمَ فِي تَحْرِيرِ الْبِلَادِ وَقَدَّمَ مُؤَسِّسُهُ فَرْحَات حَشَّاد شَهِيدًا لِلْوَطَنِ.

التَّعْلِيمَةُ 8 :

بَعْدَ الاسْتِقْلَالِ وَفِي 13 أُوت 1956 تَمَّ صُدُورُ مَجَلَّةِ الأَحْوَالِ الشَّخْصِيَّةِ وَتَمَّ إِلْغَاءُ النِّظَامِ الْمَلَكِيِّ يَوْمَ 25 جُوِيلِيَة 1957 أَمَّا الأَرَاضِي الْفِلَاحِيَّةُ فَقَدْ اسْتَرْجَعَتْهَا الدَّوْلَةُ يَوْمَ 12 مَايْ 1964 مِنَ الْمُعَمِّرِينَ الْفِرَنْسِيِّينَ.

اِخْتِبَارٌ فِي الْجُغْرَافِيَا عَدَدُ 1 / ص 93/92

التَّعْلِيمَةُ 1 :

- عَدَدُ سُكَّانِ الْبِلَادِ التُّونِسِيَّةِ (فِي تَطَوُّرٍ) ~~فِي اسْتِقْرَارٍ~~.
- التَّوَزُّعُ الْجُغْرَافِيُّ لِلسُّكَّانِ فِي الْبِلَادِ التُّونِسِيَّةِ (غَيْرُ مُتَوَازِنٍ) ~~مُتَوَازِنٌ~~.
- الْكَثَافَةُ السُّكَّانِيَّةُ فِي الْمَنَاطِقِ الدَّاخِلِيَّةِ ~~مُرْتَفِعَةٌ~~ (مُنْخَفِضَةٌ).

التَّعْلِيمَةُ 2 :

- ثُونِسُ الْكُبْرَى • ← حَصِيلَةٌ هِجْرِيَّةٌ سَلْبِيَّةٌ.
- الشَّمَالُ الْغَرْبِيُّ • ← حَصِيلَةٌ هِجْرِيَّةٌ إِيجَابِيَّةٌ.
- الْوَسَطُ الشَّرْقِيُّ • ← حَصِيلَةٌ هِجْرِيَّةٌ سَلْبِيَّةٌ.

التَّعْلِيمَةُ 3 :

- الشَّرِيطُ السَّاحِلِيُّ • ← تَرْبِيَةُ الْمَاشِيَةِ
- الْوَطَنُ الْقِبْلِيُّ • ← النَّخِيلُ
- وَاحَاتُ الْجَنُوبِ • ← الزَّيْتُونُ
- الشَّمَالُ وَالْوَسَطُ • ← الْحُبُوبُ
- الْوَسَطُ الشَّرْقِيُّ • ← الْقَوَارِصُ
- سُهُولُ الشَّمَالِ الْغَرْبِيِّ • ← صَيْدُ السَّمَكِ

التَّعْلِيمَةُ 4 :

يُعَانِي الْقِطَاعُ الْفِلَاحِيُّ مِنْ تَشَتُّتِ مِلْكِيَّةِ الأَرْضِ. وَارْتِبَاطِهِ بِالْعَوَامِلِ الطَّبِيعِيَّةِ وَقِلَّةِ الْيَدِ الْعَامِلَةِ فِي بَعْضِ الاخْتِصَاصَاتِ وَالارْتِفَاعِ الْمُتَزَايِدِ بِكُلْفَةِ الإِنْتَاجِ.

التَّعْلِيمَةُ 5 :

- نَسِيجٌ
- وَرَقٌ
- تَكْرِيرُ النِّفْطِ

التَّعْلِيمَةُ 6 :

تَوَزُّعُ الأَنْشِطَةِ الصِّنَاعِيَّةِ فِي الْبِلَادِ التُّونِسِيَّةِ غَيْرُ مُتَوَازِنٍ، حَيْثُ تَتَمَرْكَزُ تِلْكَ الأَنْشِطَةُ فِي الْمَنَاطِقِ السَّاحِلِيَّةِ وَتَقِلُّ فِي الْمَنَاطِقِ الدَّاخِلِيَّةِ وَهُوَ مَا يَتَسَبَّبُ فِي تَنْمِيَةٍ اقْتِصَادِيَّةٍ غَيْرِ مُتَوَازِنَةٍ بَيْنَ جِهَاتِ الْبِلَادِ.

التَّعْلِيمَةُ 7 :

- سُوسَة - **الْمُنَسْتِير - الْمَهْدِيَّة**
- **جِرْبَة - جِرْجِيس**
- الْحَمَّامَات - **نَابِل**
- تُوزَرْ - **قَبِلِّي**

التَّعْلِيمَةُ 8 :

يَعُودُ عَجْزُ الْمِيزَانِ التِّجَارِيِّ التُّونِسِيِّ إِلَى ارْتِفَاعِ نِسْبَةِ الْوَارِدَاتِ وَانْخِفَاضِ نِسْبَةِ الصَّادِرَاتِ. وَلَا بُدَّ مِنَ التَّخَلِّي عَنْ تَوْرِيدِ الْمَوَادِّ غَيْرِ الضَّرُورِيَّةِ مَعَ فَتْحِ أَسْوَاقٍ جَدِيدَةٍ لِتَصْدِيرِ الْمَنْتُوجَاتِ التُّونِسِيَّةِ.

اِخْتِبَارٌ فِي الْجُغْرَافِيَا عَدَدُ 2 / ص 95/94

التَّعْلِيمَةُ 1 :

مِنَ الْعَوَامِلِ الطَّبِيعِيَّةِ	مِنَ الْعَوَامِلِ التَّارِيخِيَّةِ	مِنَ الْعَوَامِلِ التَّنْمَوِيَّةِ
سُهُولَةُ التَّضَارِيسِ وَاعْتِدَالُ الْمُنَاخِ	تَمَرْكُزُ أَغْلَبِ الْحَضَارَاتِ بِالْمَنَاطِقِ السَّاحِلِيَّةِ.	تَوَفُّرُ الشُّغْلِ وَالأَنْشِطَةِ الاقْتِصَادِيَّةِ فِي الْمَنَاطِقِ السَّاحِلِيَّةِ.

التَّعْلِيمَةُ 2 :

اِرْتَفَعَ أَمَلُ الْحَيَاةِ عِنْدَ الْوِلَادَةِ مِنْ 51 سَنَةٍ فِي سَنَةِ 1966 إِلَى 73 سَنَةٍ فِي سَنَةِ 2002. وَمِنْ أَسْبَابِ ذَلِكَ تَحَسُّنُ الْخَدَمَاتِ الصِّحِّيَّةِ وَارْتِفَاعُ مُسْتَوَى عَيْشِ الْمُوَاطِنِينَ.

www.najahni.tn

التَّعْلِيمَةُ 3 :

الْمِنْطَقَةُ أَوْ الْإِقْلِيمُ	أَهَمُّ الْغِرَاسَاتِ
السَّاحِلُ	الزَّيَاتِينُ
وَاحَاتُ الْجَنُوبِ	النَّخِيلُ
الْوَطَنُ الْقِبْلِيُّ	الْكُرُومُ وَالْقَوَارِصُ

التَّعْلِيمَةُ 4 :

الْإِنْتَاجُ الْوَطَنِيُّ مِنَ الْحُبُوبِ لَا يُغَطِّي حَاجَاتِ السُّكَّانِ وَهُوَ مَا يَدْفَعُ الدَّوْلَةَ إِلَى تَوْرِيدِ كَمِّيَاتٍ إِضَافِيَّةٍ، مِمَّا يَجْعَلُهَا فِي تَبَعِيَّةٍ غِذَائِيَّةٍ لِلْخَارِجِ وَلَا بُدَّ مِنْ اسْتِصْلَاحِ أَرَاضٍ جَدِيدَةٍ وَتَحْسِينِ تَقْنِيَّاتِ الْعَمَلِ وَكَذَلِكَ الْبُذُورُ الْمَزْرُوعَةُ.

التَّعْلِيمَةُ 5 :

الثَّرَوَاتُ الْمَنْجَمِيَّةُ فِي الْبِلَادِ التُّونِسِيَّةِ مُتَنَوِّعَةٌ لَكِنَّ كَمِّيَّاتِهَا مَحْدُودَةٌ. ← صَوَابٌ
تُنْتِجُ تُونِسُ الْغَازَ الطَّبِيعِيَّ وَالنَّفْطَ بِكَمِّيَّاتٍ كَافِيَةٍ. ← خَطَأٌ
يُوجَدُ الْفُسْفَاطُ بِكَمِّيَّاتٍ كَبِيرَةٍ فِي جِهَةِ قَفْصَةَ. ← صَوَابٌ

التَّعْلِيمَةُ 6 :

- تَزَايُدُ عَدَدِ السُّكَّانِ
- اِرْتِفَاعُ مُسْتَوَى عَيْشِ السُّكَّانِ
- نُمُوُّ الْقِطَاعِ الصِّنَاعِيِّ

التَّعْلِيمَةُ 7 :

الْمَنَاطِقُ وَالْأَقَالِيمُ	أَهَمُّ الصِّنَاعَاتِ
بِنْزَرْت وَمَنْزِل بُورْقِيبَة	تَكْرِيرُ النَّفْطِ وَالصِّنَاعَاتُ التَّعْدِينِيَّةُ.
الْوَطَنُ الْقِبْلِيّ	صِنَاعَاتٌ غِذَائِيَّةٌ
قَابِس	صِنَاعَاتٌ كِيمِيَائِيَّةٌ
السَّاحِل	نَسِيجٌ وَمَوَادُّ بِنَاءٍ
تُونِسُ الْكُبْرَى	صِنَاعَاتٌ مُتَنَوِّعَةٌ
صَفَاقُس	مَوَادُّ بِنَاءٍ وَصِنَاعَاتٌ غِذَائِيَّةٌ وَصِنَاعَاتٌ أُخْرَى مُتَنَوِّعَةٌ.

التَّعْلِيمَةُ 8 :

← اِسْتِعْمَالُ الطَّاقَاتِ الْبَدِيلَةِ (الطَّاقَةُ الشَّمْسِيَّةُ، الْهَوَائِيَّةُ...)
← النُّهُوضُ بِالْقِطَاعِ الْفِلَاحِيِّ وَرَفْعُ إِنْتَاجِهِ.
← تَنْوِيعُ الْخَدَمَاتِ السِّيَاحِيَّةِ وَتَجْوِيدُهَا وَفَتْحُ أَسْوَاقٍ جَدِيدَةٍ.
← تَطْوِيرُ الْمَبَادَلَاتِ التِّجَارِيَّةِ مَعَ بُلْدَانِ الْمَغْرِبِ الْعَرَبِيِّ وَإِفْرِيقِيَا.

اِخْتِبَارٌ فِي الْجُغْرَافِيَا عَدَدُ 3 / ص 97/96

التَّعْلِيمَةُ 1 :

- التَّوَزُّعُ الْجُغْرَافِيُّ لِلسُّكَّانِ فِي تُونِسَ مُتَوَازِنٌ. ← خَطَأٌ
- مِنْطَقَةُ تُونِسَ الْكُبْرَى ذَاتُ كَثَافَةٍ سُكَّانِيَّةٍ مُتَوَسِّطَةٍ. ← خَطَأٌ
- الْمَنَاطِقُ السَّاحِلِيَّةُ الشَّرْقِيَّةُ جَاذِبَةٌ لِلسُّكَّانِ. ← صَوَابٌ

التَّعْلِيمَةُ 2 :

	نَابِل	سِيدِي بُوزِيد	تُونِسُ الْكُبْرَى	قَبِلِّي	سُوسَة	تَطَاوِين
كَثَافَةٌ سُكَّانِيَّةٌ مُرْتَفِعَةٌ جِدًّا			x			
كَثَافَةٌ سُكَّانِيَّةٌ مُرْتَفِعَةٌ	x			x	x	
كَثَافَةٌ سُكَّانِيَّةٌ ضَعِيفَةٌ		x				
كَثَافَةٌ سُكَّانِيَّةٌ ضَعِيفَةٌ جِدًّا						x

التَّعْلِيمَةُ 3 :

- الْأَرَاضِي الْمَزْرُوعَةُ ← 43 %
- الْأَرَاضِي الْمَرْوِيَّةُ ← 7,80 %
- الْمَرَاعِي وَالْأَحْرَاشُ ← 34,30 %

التَّعْلِيمَةُ 4 :

الْإِنْتَاجُ الْفِلَاحِيُّ مُرْتَبِطٌ بِالْعَوَامِلِ الطَّبِيعِيَّةِ فَفِي السَّنَوَاتِ الْمُمْطِرَةِ تَرْتَفِعُ كَمِّيَاتُ الْإِنْتَاجِ وَيَحْدُثُ الْعَكْسُ فِي سَنَوَاتِ الْجَفَافِ، وَلَا بُدَّ مِنْ اعْتِمَادِ طُرُقِ الرَّيِّ التَّكْمِيلِيِّ وَتَحْسِينِ نَوْعِيَّةِ الْبُذُورِ الْمَزْرُوعَةِ لِتَتَكَيَّفَ أَكْثَرَ مَعَ مُنَاخِ الْبِلَادِ التُّونِسِيَّةِ.

التَّعْلِيمَةُ 5 :

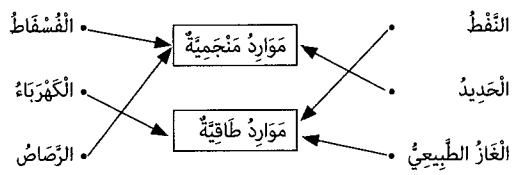

التَّعْلِيمَةُ 6 :

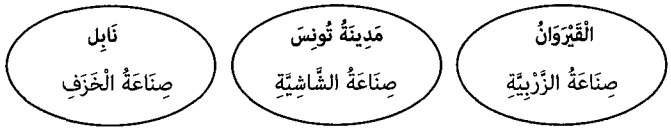

التَّعْلِيمَةُ 7 :

← تَوْفِيرُ عَائِدَاتٍ مِنَ الْعُمْلَةِ الصَّعْبَةِ.
← تَنْشِيطُ قِطَاعِ النَّقْلِ الْبَرِّيِّ وَالْبَحْرِيِّ وَالْجَوِّيِّ.
← تَزَايُدُ الْاسْتِهْلَاكِ وَتَنْشِيطُ هَذَا الْقِطَاعِ مِنَ الصِّنَاعَاتِ.

التَّعْلِيمَةُ 8 :

← تَحْسِينُ الْبُذُورِ وَطُرُقِ الرَّيِّ.
← مَزِيدُ تَوْفِيرِ مَوَاطِنِ الشُّغْلِ وَالْخَدَمَاتِ بِالْمَنَاطِقِ الدَّاخِلِيَّةِ لِلتَّشْجِيعِ عَلَى الْاسْتِقْرَارِ بِهَا.

اِخْتِبَارٌ فِي الْجُغْرَافِيَا عَدَدُ 4 / ص 99/98

التَّعْلِيمَةُ 1 :

عَدَدُ سُكَّانِ الْبِلَادِ التُّونِسِيَّةِ فِي تَزَايُدٍ وَتَوَزُّعُهُمُ الْجُغْرَافِيُّ غَيْرُ مُتَوَازِنٍ لَكِنَّ عَدِيدَ الْمُؤَشِّرَاتِ الدِّيمُغْرَافِيَّةِ فِي تَحَسُّنٍ مِنْهَا أَمَلُ الْحَيَاةِ عِنْدَ الْوِلَادَةِ الَّذِي بَلَغَ 73 سَنَةً فِي عَامِ 2004 .

التَّعْلِيمَةُ 2 :

مَنَاطِقُ ذَاتُ حَصِيلَةٍ هِجْرِيَّةٍ سَلْبِيَّةٍ	مَنَاطِقُ ذَاتُ حَصِيلَةٍ هِجْرِيَّةٍ إِيجَابِيَّةٍ
أَقْصَى الْجَنُوبِ التُّونِسِيِّ الشَّمَالُ الْغَرْبِيُّ	السَّاحِلُ - قَبِلِّي وَتُوزر تُونِسُ الْكُبْرَى - الْوَطَنُ الْقِبْلِيُّ

التَّعْلِيمَةُ 4 :

هَذِهِ الظَّاهِرَةُ نَاتِجَةٌ عَنِ الْهِجْرَةِ الدَّاخِلِيَّةِ نَحْوَ الْمَنَاطِقِ السَّاحِلِيَّةِ وَلَا بُدَّ مِنْ تَنْشِيطِ الْحَيَاةِ الْاقْتِصَادِيَّةِ بِالْمَنَاطِقِ الدَّاخِلِيَّةِ وَمَزِيدِ تَحْسِينِ الْخَدَمَاتِ بِهَا وَتَقْرِيبِهَا مِنَ الْمُوَاطِنِ.

التَّعْلِيمَةُ 5 :

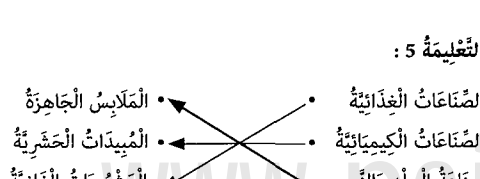

www.najahni.tn

التّعليمة 6 :

مِنَ الْوَارِدَاتِ التُّونِسِيَّةِ	مِنَ الصَّادِرَاتِ التُّونِسِيَّةِ
نَفْطٌ	فُسْفَاطٌ
تَجْهِيزَاتٌ إِلِكْتْرُونِيَّةٌ	مَلَابِسُ
سَيَّارَاتٌ	تُمُورٌ

التّعليمة 7 :

- النّشاطُ الفِلاحِيُّ مُرْتَبِطٌ بِالْعَوَامِلِ الطَّبِيعِيَّةِ. صَوَابٌ
- تَتَرَكَّزُ الْأَنْشِطَةُ السِّيَاحِيَّةُ فِي الْمَنَاطِقِ السَّاحِلِيَّةِ فَقَطْ. خَطَأٌ
- الْجَزَائِرُ هِيَ الشَّرِيكُ التِّجَارِيُّ الْأَوَّلُ لِلْبِلَادِ التُّونِسِيَّةِ. خَطَأٌ

التّعليمة 8:

1 - اِعْتِمَادُ طَرِيقَةِ الرَّيِّ التَّكْمِيلِيِّ فِي سَنَوَاتِ الْجَفَافِ.
2 - حُسْنُ نَوْعِيَّةِ الْبُذُورِ الْمُسْتَعْمَلَةِ (الْمَزْرُوعَةِ).

اِخْتِبَارٌ فِي التَّرْبِيَةِ الْمَدَنِيَّةِ عَدَدُ 1 / ص 101/100

التّعليمة 1 :

ضَمَانُ اسْتِقْلَالِ الْبِلَادِ	الْمُسَاهَمَةُ فِي رَسْمِ السِّيَاسَةِ الْخَارِجِيَّةِ لِلْبِلَادِ
- الْقِيَادَةُ الْعُلْيَا لِلْقُوَاتِ الْمُسَلَّحَةِ.	- يَتَوَلَّى رَئِيسُ الْجُمْهُورِيَّةِ تَمْثِيلَ الدَّوْلَةِ وَيَخْتَصُّ بِضَبْطِ السِّيَاسَاتِ الْعَامَّةِ فِي مَجَالَاتِ الدِّفَاعِ وَالْعَلَاقَاتِ الْخَارِجِيَّةِ.
- إِعْلَانُ الْحَرْبِ وَإِبْرَامُ السِّلْمِ بَعْدَ مُوَافَقَةِ مَجْلِسِ نُوَابِ الشَّعْبِ بِأَغْلَبِيَّةِ ثَلَاثَةِ أَخْمَاسِ أَعْضَائِهِ.	

التّعليمة 2 :

السِّنُّ	الدِّينُ	الْجِنْسِيَّةُ
23 سَنَةً عَلَى الْأَقَلِّ عِنْدَ تَقْدِيمِ تَرَشُّحِهِ	غَيْرُ مُحَدَّدٍ	تُونِسِيَّةٌ عَلَى الْأَقَلِّ مُنْذُ عَشْرِ سَنَوَاتٍ

التّعليمة 3 :

الْانْتِخَابَاتُ مَعْنَاهَا الْاخْتِيَارُ وَالْانْتِقَاءُ وَهُوَ إِجْرَاءٌ قَانُونِيٌّ يَسْمَحُ لِلْمُوَاطِنِ أَنْ يَخْتَارَ مَنْ يَنُوبُهُ فِي تَسْيِيرِ شُؤُونِ الْبِلَادِ قَصْدَ تَطْوِيرِهَا لِأَنَّهُ يَتَعَذَّرُ عَلَيْهِ أَنْ يُبَاشِرَ تِلْكَ الْمَهَامَّ بِنَفْسِهِ.

التّعليمة 4 :

الْانْتِخَابُ عَامٌّ : لِكُلِّ التُّونِسِيِّينَ ذُكُورًا وَإِنَاثًا مِنْ كَامِلِ تُرَابِ الْجُمْهُورِيَّةِ الَّذِينَ تَتَوَفَّرُ فِيهِمْ الشُّرُوطُ الْقَانُونِيَّةُ.

الْانْتِخَابُ حُرٌّ : بِحَيْثُ يَخْتَارُ النَّاخِبُ مَنْ يَشَاءُ بِحُرِّيَّةٍ دُونَ ضُغُوطَاتٍ.

الْانْتِخَابُ مُبَاشِرٌ : الْمُوَاطِنُ يَقُومُ بِالْانْتِخَابِ بِنَفْسِهِ، لَيْسَ لَهُ الْحَقُّ أَنْ يُنِيبَ عَنْ نَفْسِهِ فَرْدًا آخَرَ لِيُصَوِّتَ عِوَضًا عَنْهُ.

التّعليمة 5 :

الْوَضْعِيَّةُ الْحِوَارِيَّةُ	أُوَافِقُ	لَا أُوَافِقُ	التَّعْلِيلُ
قَالَ الْأَوَّلُ : يُمْكِنُ لِلنَّاخِبِ أَنْ يُكَلِّفَ ابْنَهُ بِالْانْتِخَابِ عِوَضًا عَنْهُ إِنْ كَانَ مَرِيضًا.		x	- لِأَنَّ الْابْنَ يُمْكِنُ أَنْ يَخْتَارَ مَنْ يُرِيدُ أَنْ يَنُوبَهُ هُوَ وَلَيْسَ مَنْ يَنُوبُ أَبَاهُ.
قَالَ الثَّانِي : - أَمَّا أَنَا فَسَمِعْتُ أَنَّهُ مِنَ الْوَاجِبِ عَلَى النَّاخِبِ أَنْ يَدْخُلَ الْخُلْوَةَ بَعِيدًا عَنِ الْأَنْظَارِ.	x		- لِأَنَّ النَّاخِبَ يَجِبُ أَنْ يُمَارِسَ الْانْتِخَابَ بَعِيدًا عَنِ الْأَنْظَارِ بِكُلِّ حُرِّيَّةٍ.
أَضَافَ الْأَوَّلُ : - سَمِعْتُ أَيْضًا أَنَّهُ يُمْكِنُ لِلنَّاخِبِ أَنْ يَصْطَحِبَ مَعَهُ مَنْ يُسَاعِدُهُ فِي اخْتِيَارِ الْمُتَرَشِّحِينَ.		x	- لِأَنَّهُ مَهْمَا كَانَ الشَّخْصُ الْمُصْطَحَبُ فَإِنَّهُ سَيُؤَثِّرُ عَلَيْهِ عِنْدَ الْانْتِخَابِ.

التّعليمة 6 :

الْجَوَابُ : الْانْتِخَابُ وَاجِبٌ بِفَرْضِهِ الْتِزَامَ الْمُوَاطِنِ بِالْمُسَاهَمَةِ فِي تَسْيِيرِ شُؤُونِ بِلَادِهِ.
الْانْتِخَابُ حَقٌّ يَمْنَحُهُ الْقَانُونُ لِلْمُوَاطِنِ وَيُمَكِّنُهُ مِنْ حُرِّيَّةِ اخْتِيَارِ مَنْ يَنُوبُهُ فِي تَسْيِيرِ الْبِلَادِ.
الْانْتِخَابُ وَاجِبٌ عَلَى الْمُوَاطِنِ تَقْتَضِيهِ ضَرُورَةُ الْمُسَاهَمَةِ فِي تَطْوِيرِ الْبِلَادِ.

اِخْتِبَارٌ فِي التَّرْبِيَةِ الْمَدَنِيَّةِ عَدَدُ 2 / ص 103/102

التّعليمة 1 :

السِّنُّ	الدِّينُ	الْجِنْسِيَّةُ
35 سَنَةً عَلَى الْأَقَلِّ عِنْدَ تَقْدِيمِ تَرَشُّحِهِ	الْإِسْلَامُ	تُونِسِيَّةٌ مُنْذُ الْوِلَادَةِ وَالتَّخَلِّي عَنِ الْجِنْسِيَّاتِ الْأُخْرَى

التّعليمة 2 :

- عَدَمُ السَّمَاحِ لِلدُّوَلِ الْأَجْنَبِيَّةِ بِالتَّدَخُّلِ فِي الشُّؤُونِ الْخَارِجِيَّةِ لِلْبِلَادِ. x
- الْمُحَافَظَةُ عَلَى تُرَابِ الْبِلَادِ مِنَ التَّدَخُّلِ الْعَسْكَرِيِّ الْخَارِجِيِّ. x
- رَسْمُ السِّيَاسَةِ الْخَارِجِيَّةِ لِلْبِلَادِ دُونَ أَيِّ تَدَخُّلٍ خَارِجِيٍّ. x

التّعليمة 3 :

- يَنْفَرِدُ رَئِيسُ الْجُمْهُورِيَّةِ بِالْقِيَادَةِ الْعُلْيَا لِلْقُوَاتِ الْمُسَلَّحَةِ وَذَلِكَ لِتَوْحِيدِ صَفِّ الْجَيْشِ الْوَطَنِيِّ وَتَجَنُّبِ تَعَدُّدِ الْآرَاءِ وَاخْتِلَافِهَا وَلِحُسْنِ تَنْسِيقِ تَدَخُّلَاتِهِ فِي مُجَابَهَةِ الْكَوَارِثِ الطَّبِيعِيَّةِ، وَنَجَاعَةِ دِفَاعِهِ عَنْ حُرِّيَّةِ الْبِلَادِ.

التّعليمة 4 :

الْمُتَرَشِّحُ لِعُضْوِيَّةِ مَجْلِسِ نُوَابِ الشَّعْبِ
- يَبْلُغُ مِنَ الْعُمُرِ عَلَى الْأَقَلِّ 23 سَنَةً.
- لَهُ جِنْسِيَّةٌ تُونِسِيَّةٌ مُنْذُ عَشْرِ سَنَوَاتٍ عَلَى الْأَقَلِّ.
- لَهُ حُرِّيَّةُ الدِّيَانَةِ.

التّعليمة 5 :

رَئِيسُ الْحُكُومَةِ
- يَضْبِطُ السِّيَاسَةَ الْعَامَّةَ لِلدَّوْلَةِ.
- يَقْتَرِحُ مُحَافِظَ الْبَنْكِ الْمَرْكَزِيِّ.
- يُحْدِثُ وَيُعَدِّلُ وَيَحْذِفُ الْوِزَارَاتِ.

التّعليمة 6 :

الْانْتِخَابُ حُرٌّ : أُوَافِقُ لِأَنَّ الْمُوَاطِنَ يَجِدُ نَفْسَهُ حُرًّا يَخْتَارُ مَنْ يَشَاءُ دُونَ ضُغُوطَاتٍ.
الْانْتِخَابُ مُبَاشِرٌ : أُوَافِقُ لِأَنَّ عَلَى الْمُوَاطِنِ أَنْ يَخْتَارَ بِنَفْسِهِ مَنْ يَنُوبُهُ فِي تَسْيِيرِ شُؤُونِ الْبِلَادِ لَا أَنْ يَخْتَارُوا لَهُ.
الْانْتِخَابُ سِرِّيٌّ : أُوَافِقُ لِأَنَّ الْمُوَاطِنَ يَجِدُ نَفْسَهُ بَعِيدًا عَنِ الْأَنْظَارِ الَّتِي رُبَّمَا تُمَثِّلُ ضُغُوطَاتٍ عَلَى عَمَلِيَّةِ انْتِخَابِهِ.

اِخْتِبَارٌ فِي التَّرْبِيَةِ الْمَدَنِيَّةِ عَدَدُ 3 / ص 105/104

السَّنَدُ 1 :التَّعْلِيمَةُ 1 :

لَا يُمْكِنُنِي أَنْ أَنْتَخِبَ عِوَضًا عَنْكَ لِأَنَّ سِنِّي لَا يُخَوِّلُ لِي ذَلِكَ وَلِأَنَّ الْانْتِخَابَ مُبَاشِرٌ وَلَا يُمْكِنُ إِنَابَةُ شَخْصٍ آخَرَ لِلْقِيَامِ بِهِ.

- **الْانْتِخَابَاتُ :** الرِّئَاسِيَّةُ
- **الْانْتِخَابَاتُ :** الْبَرْلَمَانِيَّةُ (مَجْلِسُ نُوَابِ الشَّعْبِ) / الْبَلَدِيَّةُ...

التّعليمة 2 :

- الْانْتِخَابُ مِنْ حَقِّ كُلِّ التُّونِسِيِّينَ الْمُقِيمِينَ مِنَ الْجِنْسَيْنِ وَالَّذِينَ تَتَوَفَّرُ فِيهِمْ الشُّرُوطُ الْقَانُونِيَّةُ : الْانْتِخَابُ عَامٌّ
- النَّاخِبُ يَخْتَارُ مَنْ يَشَاءُ دُونَ ضُغُوطَاتٍ : الْانْتِخَابُ حُرٌّ
- لَا يَحِقُّ لِلنَّاخِبِ إِنَابَةُ فَرْدٍ آخَرَ لِيُصَوِّتَ عِوَضًا عَنْهُ : الْانْتِخَابُ مُبَاشِرٌ
- يَتَوَلَّى النَّاخِبُ التَّصْوِيتَ دَاخِلَ خُلْوَةٍ بَعِيدًا عَنِ الْأَنْظَارِ : الْانْتِخَابُ سِرِّيٌّ

السَّنَدُ 2 :التَّعْلِيمَةُ 1 :

أ - مَوَانِعُ مِهَنِيَّةٌ وَمِنْهُمُ الْعَسْكَرِيُّونَ وَالْمَدَنِيُّونَ مُدَّةَ قِيَامِهِمْ بِوَاجِبِهِمُ الْعَسْكَرِيِّ.
ب- مَوَانِعُ أَخْلَاقِيَّةٌ كَالْأَشْخَاصِ الْمَحْكُومِ عَلَيْهِمْ مِنْ أَجْلِ جِنَايَةٍ أَوْ جُنْحَةٍ.
ج - مَوَانِعُ عَقْلِيَّةٌ كَالَّذِينَ يُعَانُونَ نَقْصًا فِي مَدَارِكِهِمُ الْعَقْلِيَّةِ وَالْمَحْجُورِ عَلَيْهِمْ.

التّعليمة 2 : يَتَمَتَّعُ بِحَقِّ انْتِخَابِ رَئِيسِ الْجُمْهُورِيَّةِ :

- عَوْنُ أَمْنٍ مُتَقَاعِدٍ x
- جَمِيعُ التُّونِسِيِّينَ الْبَالِغِينَ مِنَ الْعُمُرِ 18 سَنَةً وَالْمُتَمَتِّعِينَ بِحُقُوقِهِمُ الْمَدَنِيَّةِ. x
- تُونِسِيٌّ مُقِيمٌ بِأَلْمَانِيَا. x
- أَجْنَبِيٌّ نَالَ الْجِنْسِيَّةَ التُّونِسِيَّةَ مُنْذُ ثَلَاثَةِ أَعْوَامٍ. x

السَّنَدُ 3 : التَّعْلِيمَةُ 1 :

يَلْتَزِمُ رَئِيسُ الْجُمْهُورِيَّةِ بِـ
- الْمُحَافَظَةِ عَلَى اسْتِقْلَالِ الْوَطَنِ وَسَلَامَةِ تُرَابِهِ.
- حِمَايَةِ مَصَالِحِ الْوَطَنِ وَضَمَانِ قِيَامِ دَوْلَةِ الْحَقِّ وَالْمُؤَسَّسَاتِ.

التّعليمة 2 :

- حَتْمُ وَنَشْرُ الْقَوَانِينِ الَّتِي يُصْدِرُهَا مَجْلِسُ النُّوَابِ
- رَسْمُ السِّيَاسَةِ الْخَارِجِيَّةِ لِلدَّوْلَةِ
- إِشْهَارُ الْحَرْبِ وَإِعْلَانُ السِّلْمِ

- مَهَامُّ يَخْتَصُّ بِهَا رَئِيسُ الْجُمْهُورِيَّةِ
- مَهَامُّ تُنْجَزُ بِالتَّشَاوُرِ مَعَ رَئِيسِ الْحُكُومَةِ

www.najahnet.tn

التَّعْلِيمَةُ 3 :

- إِصْدَارُ الْأَوَامِرِ ذَاتِ الصِّبْغَةِ التَّرْبِيَوِيَّةِ وَدَعْوَةِ الْوُزَرَاءِ إِلَى تَنْفِيذِ الْقَوَانِينِ الصَّادِرَةِ عَنْ مَجْلِسِ النُّوَّابِ.
- إِسْنَادُ الْوَظَائِفِ الْمَدَنِيَّةِ الْعُلْيَا بِالتَّشَاوُرِ مَعَ الْوَزِيرِ الْمَعْنِيِّ وَمَعَ الْحُكُومَةِ.
- إِحْدَاثُ وَتَعْدِيلُ وَحَذْفُ الْوِزَارَاتِ وَكِتَابَاتِ الدَّوْلَةِ وَضَبْطُ اخْتِصَاصَاتِهَا وَصَلَاحِيَّاتِهَا.

السَّنَدُ 4 : التَّعْلِيمَةُ 1 :

يَنْبَغِي لِحُكُومَتِنَا أَنْ تَفِيَ بِتَعَهُّدَاتِهَا نَحْوَ الشَّعْبِ الَّذِي مَنَحَنَا ثِقَتَهُ وَانْتَخَبَنَا لِنُوَفِّرَ لِأَفْرَادِهِ ظُرُوفَ الْعَيْشِ الْكَرِيمِ وَالتَّفْكِيرَ فِي حُلُولٍ لِمُشْكِلَةِ الْبِطَالَةِ...

التَّعْلِيمَةُ 2 :

تَمَّ تَشْخِيصُ الْوَضْعِ الْعَامِّ وَشَعَرَ أَعْضَاءُ الْحُكُومَةِ بِمَسْؤُولِيَّاتِهِمْ وَبِضَرُورَةِ التَّنْسِيقِ بَيْنَ الْوِزَارَاتِ لِتَطْوِيقِ مُشْكِلَةِ الْبِطَالَةِ الَّتِي يُعَانِي مِنْهَا أَصْحَابُ الشَّهَائِدِ الْعُلْيَا فَتَكَفَّلَ وَزِيرُ التَّشْغِيلِ بِإِيجَادِ حُلُولٍ عَاجِلَةٍ تُمَكِّنُ مِنْ تَمْوِيلِ بَعْضِ الْمَشَارِيعِ الْخَاصَّةِ وَتُشَجِّعُ عَلَى بَعْثِ الْمُؤَسَّسَاتِ الصُّغْرَى وَالْمُتَوَسِّطَةِ وَتَكَفَّلَتْ وِزَارَةُ الْمَالِيَّةِ بِتَوْفِيرِ الْمَوَارِدِ وَالتَّمْوِيلَاتِ الضَّرُورِيَّةِ وَتَعَهَّدَ جَمِيعُ الْوُزَرَاءِ بِمَزِيدِ التَّشَاوُرِ وَالتَّنْسِيقِ لِدَفْعِ نَسَقِ التَّنْمِيَةِ وَخَلْقِ فُرَصِ التَّشْغِيلِ.

اِخْتِبَارٌ فِي التَّرْبِيَةِ الْإِسْلَامِيَّةِ عَدَدُ 1 / ص 107/106

التَّعْلِيمَةُ 1 :

صَلَاةُ الْجُمُعَةِ
- تُعَوِّضُ صَلَاةَ الظُّهْرِ.
- فَرْضٌ عَلَى الرِّجَالِ الْعُقَلَاءِ الْأَصِحَّاءِ الْمُقِيمِينَ.

التَّعْلِيمَةُ 2 :

قَالَ اللَّهُ تَعَالَى : « **يَا أَيُّهَا الَّذِينَ آمَنُوا إِذَا نُودِيَ لِلصَّلَاةِ مِنْ يَوْمِ الْجُمُعَةِ فَاسْعَوْا إِلَى ذِكْرِ اللَّهِ وَذَرُوا الْبَيْعَ ذَلِكُمْ خَيْرٌ لَكُمْ إِنْ كُنْتُمْ تَعْلَمُونَ** » سُورَةُ الْجُمُعَةِ[9-10]

التَّعْلِيمَةُ 3 :

- لِي صَدِيقٌ لَا أَتَعَامَلُ مَعَهُ لِأَنَّهُ يَنْتَمِي إِلَى عَائِلَةٍ مَسِيحِيَّةٍ.

لَا أُوَافِقُ

- تَقْطُنُ حَيَّنَا بَعْضُ الْعَائِلَاتِ الْأَجْنَبِيَّةِ، يَتَعَامَلُونَ مَعَنَا وَنَتَعَامَلُ مَعَهُمْ مُعَامَلَةً حَسَنَةً.

أُوَافِقُ

- فِي حَيِّنَا تَاجِرُ أَغْذِيَةٍ يَهُودِيٌّ لَا نَشْتَرِي مِنْ عِنْدِهِ، وَدَائِمًا نُشَاكِسُهُ.

لَا أُوَافِقُ

التَّعْلِيمَةُ 4 :

قَالَ اللَّهُ تَعَالَى : « **وَلَا تُجَادِلُوا أَهْلَ الْكِتَابِ إِلَّا بِالَّتِي هِيَ أَحْسَنُ إِلَّا الَّذِينَ ظَلَمُوا مِنْهُمْ وَقُولُوا آمَنَّا بِالَّذِي أُنْزِلَ إِلَيْنَا وَأُنْزِلَ إِلَيْكُمْ وَإِلَاهُنَا وَإِلَاهُكُمْ وَاحِدٌ وَنَحْنُ لَهُ مُسْلِمُونَ**» (الْعَنْكَبُوت 46).

التَّعْلِيمَةُ 5 :

قَالَ رَسُولُ اللَّهِ صَلَّى اللَّهُ عَلَيْهِ وَسَلَّمَ :« **لَا تَعِدْهُ مَوْعِدًا فَتُخْلِفَهُ** .»

التَّعْلِيمَةُ 6 :

أَكَّدَ الْإِسْلَامُ عَلَى الْمُحَافَظَةِ عَلَى الْوَعْدِ لِمَا لَهُ مِنْ قِيمَةٍ فِي حَيَاتِنَا وَمَنْفَعَةٍ لِكُلِّ النَّاسِ لِذَلِكَ فَإِنَّ الْإِنْسَانَ الَّذِي لَا يُحَافِظُ عَلَى الْوَعْدِ هُوَ إِنْسَانٌ مُنَافِقٌ غَدَّارٌ كَذَّابٌ لَا يَجِبُ أَنْ نَثِقَ بِهِ أَوْ أَنْ نَتَعَامَلَ مَعَهُ.

التَّعْلِيمَةُ 7 :

- الْإِحْرَامُ
- الْوُقُوفُ بِعَرَفَةٍ
- الطَّوَافُ
- السَّعْيُ

التَّعْلِيمَةُ 8 :

- لِلطَّاغِينَ مَآبًا [x]
- إِنَّ جَهَنَّمَ كَانَتْ مِرْصَادًا [x]
- لَابِثِينَ فِيهَا أَحْقَابًا. [x]

قَالَ اللَّهُ تَعَالَى : «**إِنَّ جَهَنَّمَ كَانَتْ مِرْصَادًا لِلطَّاغِينَ مَآبًا لَابِثِينَ فِيهَا أَحْقَابًا** »

اِخْتِبَارٌ فِي التَّرْبِيَةِ الْإِسْلَامِيَّةِ عَدَدُ 2 / ص 109/108

التَّعْلِيمَةُ 1 :

- تَتَوَطَّدُ عَلَاقَةُ الْمُسْلِمِ بِرَبِّهِ.
- اِجْتِمَاعُ الْمُسْلِمِينَ عَلَى اخْتِلَافِ جِنْسِيَّاتِهِمْ وَطَبَقَاتِهِمْ لِيَتَعَارَفُوا وَيَتَعَاوَنُوا.
- تَدْرِيبُ النَّفْسِ عَلَى الصَّبْرِ عَلَى الشَّدَائِدِ وَالتَّحَكُّمِ فِي أَهْوَائِهَا.

التَّعْلِيمَةُ 2 :

أَرْكَانُ الْحَجِّ
وَاجِبَاتُ الْحَجِّ
- الطَّوَافُ بِالْكَعْبَةِ.
- نَحْرُ الْهَدْيِ.
- رَمْيُ الْجَمَرَاتِ.
- الْإِحْرَامُ.
- الْوُقُوفُ بِعَرَفَةَ.
- الْمَبِيتُ بِمِنَى

التَّعْلِيمَةُ 3 :

- **الْمُنَاسَبَةُ :** الْكَوَارِثُ الطَّبِيعِيَّةُ كَالزَّلَازِلِ وَالْفَيَضَانَاتِ.
- **الْفَوَائِدُ :** تَتَّحِدُ الشُّعُوبُ مِنْ أَجْلِ إِنْقَاذِ الْمَنْكُوبِينَ وَمُسَاعَدَتِهِمْ.

التَّعْلِيمَةُ 4 :

قَالَ اللَّهُ تَعَالَى :« **كَانَ النَّاسُ أُمَّةً وَاحِدَةً فَبَعَثَ اللَّهُ النَّبِيِّينَ مُبَشِّرِينَ وَمُنْذِرِينَ وَأَنْزَلَ مَعَهُمُ الْكِتَابَ بِالْحَقِّ لِيَحْكُمَ بَيْنَ النَّاسِ فِيمَا اخْتَلَفُوا فِيهِ**» صَدَقَ اللَّهُ الْعَظِيمُ.

التَّعْلِيمَةُ 5 :

- تَتَكَوَّنُ صَلَاةُ الْجُمُعَةِ مِنْ خُطْبَتَيْنِ وَرَكْعَتَيْنِ. [صَوَابٌ]
- تَسْبِقُ خُطْبَةَ صَلَاةِ الْعِيدِ بِرَكْعَتَيْنِ. [صَوَابٌ]
- صَلَاةُ الْجُمُعَةِ سُنَّةٌ مُؤَكَّدَةٌ. [خَطَأٌ]

التَّعْلِيمَةُ 6 :

تَقْوِيَةُ الْإِيمَانِ وَتَوْطِيدُ الْعَلَاقَاتِ بَيْنَ الْمُسْلِمِينَ وَتَشْجِيعُ التَّعَاوُنِ وَالتَّحَابُبِ وَالتَّآخِي.

التَّعْلِيمَةُ 7 :

- خُطْبَتَانِ قَصِيرَتَانِ مُنْفَصِلَتَانِ. (6)
- تَكْبِيرَةُ الْقِيَامِ لِلرَّكْعَةِ الثَّانِيَةِ مَتْبُوعَةٌ بِخَمْسِ تَكْبِيرَاتٍ. (4)
- تَكْبِيرَةُ الْإِحْرَامِ وَسِتُّ تَكْبِيرَاتِ زَوَائِدٍ. (2)
- تِلَاوَةُ الْفَاتِحَةِ وَسُورَةٍ فِي بِدَايَةِ الرَّكْعَةِ الثَّانِيَةِ. (5)
- تِلَاوَةُ الْفَاتِحَةِ وَسُورَةٍ يُسَنُّ أَنْ تَكُونَ سُورَةُ الْأَعْلَى فِي الرَّكْعَةِ الْأُولَى. (3)
- النِّيَّةُ لِلصَّلَاةِ. (1)

التَّعْلِيمَةُ 8 :

- هَذَا الرَّاعِي أَمِينٌ وَصَادِقٌ.

التَّعْلِيلُ : لِأَنَّهُ رَفَضَ بَيْعَ شَاةٍ هِيَ مُلْكٌ لِمُؤَجِّرِهِ الَّذِي ائْتَمَنَهُ عَلَى رِزْقِهِ.

- الْأَمَانَةُ صِفَةٌ جَلِيلَةٌ تَرْفَعُ شَأْنَ مَنْ يَتَّصِفُ بِهَا وَهِيَ تُشِيعُ الثِّقَةَ بَيْنَ النَّاسِ وَتُمَتِّنُ عَلَاقَاتِهِمْ.

التَّعْلِيمَةُ 9 :

«**لَا إِيمَانَ لِمَنْ لَا أَمَانَةَ لَهُ وَلَا دِينَ لِمَنْ لَا عَهْدَ لَهُ** »

(رواه ابن حبّان)

التَّعْلِيمَةُ 10 :

سُلُوكُ هَذَا التَّاجِرِ دَنِيءٌ وَغَيْرُ أَخْلَاقِيٍّ إِذْ يَتَعَارَضُ مَعَ تَعَالِيمِ دِينِنَا الَّذِي نَهَى عَنِ الْغِشِّ.

التَّعْلِيمَةُ 11 :

التَّحَيُّلُ يُضْعِفُ مَشَاعِرَ الثِّقَةِ بَيْنَ النَّاسِ وَيُسَاهِمُ فِي نَشْرِ الْبَغْضَاءِ فَيَزُولُ الْأَمَانُ وَتَتَغَيَّرُ الْعَلَاقَاتُ.

التَّعْلِيمَةُ 12 :

قَالَ صَلَّى اللَّهُ عَلَيْهِ وَسَلَّمَ : « **مَنْ بَاعَ عَيْبًا لَمْ يُبَيِّنْهُ لَمْ يَزَلْ فِي مَقْتِ اللَّهِ.**» (ابْنُ مَاجَةَ)

اِخْتِبَارٌ فِي التَّرْبِيَةِ الْإِسْلَامِيَّةِ عَدَدُ 3 / ص 111/110

التَّعْلِيمَةُ 1 :

الصَّلَاةُ	عَدَدُ رَكَعَاتِهَا	وَقْتُ أَدَائِهَا
الْفَجْرُ	2	قَبْلَ صَلَاةِ الصُّبْحِ
الشَّفْعُ	2	بَعْدَ صَلَاةِ الْعِشَاءِ
الْوَتْرِ	1	بَعْدَ صَلَاةِ الشَّفْعِ

التَّعْلِيمَةُ 2:

قَالَ الرَّسُولُ صَلَّى اللَّهُ عَلَيْهِ وَسَلَّمَ :

- «**لَا تَعِدْهُ مَوْعِدًا فَتُخْلِفَهُ.**»
- « **الْمُسْلِمُ مَنْ سَلِمَ النَّاسُ مِنْ لِسَانِهِ وَيَدِهِ.**»
- « **وَلَا تَعْتَدُوا إِنَّ اللَّهَ لَا يُحِبُّ الْمُعْتَدِينَ.**»

التَّعْلِيمَةُ 3 :

إِنَّ الْأَمَانَةَ كَمَا تَكُونُ فِي الْعِبَادَاتِ وَالْأَمْوَالِ. فَإِنَّهَا تَكُونُ أَيْضًا فِي قِيَامِ الْعَامِلِ بِوَاجِبَاتِهِ نَحْوَ عَمَلِهِ أَوْ وَظِيفَتِهِ الَّتِي يَشْغَلُهَا وَيَكُونُ ذَلِكَ بِمُحَافَظَتِهِ عَلَى الْحُضُورِ وَالْانْصِرَافِ فِي الْوَقْتِ الْمُحَدَّدِ وَالْإِتْقَانِ وَعَدَمِ التَّقَاعُسِ فِي الْقِيَامِ بِالْعَمَلِ لِأَنَّ التَّقَاعُسَ يَنْجَرُّ عَنْهُ تَأْخِيرُ أَعْمَالِ النَّاسِ وَهَدْرِ أَوْقَاتِهِمْ وَالْإِضْرَارِ بِاقْتِصَادِ الْبِلَادِ...

التَّعْلِيمَةُ 4 :

سُورَةُ (النَّبَإِ)
- وَخَلَقْنَاكُمْ أَزْوَاجًا.
- لِنُخْرِجَ بِهِ حَبًّا وَنَبَاتًا.
- كَلَّا سَيَعْلَمُونَ.

التَّعْلِيمَةُ 5 : سُورَةُ «النَّازِعَاتِ».

(4) وَالْأَرْضَ بَعْدَ ذَلِكَ دَحَاهَا (3) وَأَغْطَشَ لَيْلَهَا وَأَخْرَجَ ضُحَاهَا

(6) وَالْجِبَالَ أَرْسَاهَا (5) أَخْرَجَ مِنْهَا مَاءَهَا وَمَرْعَاهَا

(1) أَأَنْتُمْ أَشَدُّ خَلْقًا أَمِ السَّمَاءُ بَنَاهَا (2) رَفَعَ سَمْكَهَا فَسَوَّاهَا

www.najahi.tn

2) - Hier, j'**ai écrit** une lettre à ma cousine à Venise.
- Lucie **dira** dans sa prochaine lettre à son amie Isabelle qu'elle est en bonne santé.
- Bruno passera un examen de français.
Avant d'aller à l'école sa maman lui fait la recommandation
suivante : **Lis -** bien l'énoncé de l'épreuve.

3) - Je **me lève** tard quand il fait froid en hiver.
- Nous **nous amusons** avec nos neveux.
- Mes parents **se promènent** dans la forêt.

Dictée:

déjà / important / les lieux / les cultures / longtemps / voyagent.

Production écrite : Français 25

Beaucoup de personnes pensent que le désert du Sahara est une région sans vie. Et bien, non ! La preuve, aujourd'hui, et en navigant sur le Net, j'ai pu voir un documentaire très intéressant sur la vie des touaregs et leur mode de vie.
Les touaregs est un peuple du désert. Ce sont des nomades qui se déplacent sans cesse selon les saisons. Leur condition de vie est très difficile car il y a une pénurie d'eau dans les montagnes et cela engendre l'apparition de nombreuses maladies.
Ils ont le visage entièrement recouvert d'un voile, ils portent une cape appelée «Gandoura», les hommes bleus se déplacent sur des dromadaires en portant un sabre. Ils vivent sous des tentes, mangent «la Taguelle», le pain du désert cuit sous la cendre et boivent beaucoup de thé. Ces berbères ont été considérés longtemps comme les pillards du Sahara.
J'ai oublié de vous dire que dans le désert, il y a des endroits très agréables : appelés les «gueltas». Ce sont des points d'eau, comme des petits lacs, entourés par des fleurs, des libellules, et quelquefois par des palmiers-dattiers.
Après ce documentaire, j'ai pu compredre que ce peuple est libre, modeste et amoureux du désert et j'ai apprécié son attachement à son milieu naturel !

Test 1 — Anglais 1/2

1) a - pupil √
b -three school subjects √
2) a- different
b- sneakers
3) NO , NO

LANGUAGE
1) pets / afternoon / can't
2) Every - to sell
3) 1 d / 2 c / 3 b

WRITING
1) months / February / August
2) -1 c / 2 d / 3 a

Test 2 — Anglais 3/4

1) a- towns √
b- make snowballs √
2) NO / NO
3) a- Amine wants to see snow there.
b- snow

LANGUAGE
1) goes / lessons / next
2) takes / their
3) 1 c / 2 b / 3 d

WRITING
1) carpet / candle / rabbit
2) Today is January 25
- Are you having a party?
- like birthday parties.

Test 3 — Anglais 5/6

1) a-five √
b-ice-cream √
2) NO / NO
3) parents / meat

LANGUAGE
1) can / colouring / cartoon
2) big / new
3) 1 c / 2 a / 3 d

WRITING
1) has / shapes / squares
2) - the south of Tunisia.
- What's the weather like there?
- Happy holiday, then!

Test 4 — Anglais 7/8

1) a- two √
b- girls √
2) yes / yes
3) 'Duolingo' / favourite

LANGUAGE
1) red / fly / closed
2) on / the / is
3) 1 c / 2 b

WRITING
1) bread / sneakers / football
2) a- Mum combs my sister's hair before she goes to school.
b-The nice little girl is wearing a black coat.
c- She likes painting and listening to French songs.

www.najanni.tn

Production écrite : Français 20

Aujourd'hui, je rentre de l'école épuisé alors je me dirige vers le salon,
je m'installe confortablement sur le canapé et j'ouvre la télé. En zappant d'une chaîne à une autre, mon regard se pose sur un documentaire parlant du Sénégal et du mode de vie de ses habitants. Puisque ce sujet est en rapport avec notre thème de français «Cultures etdécouverte du monde», je reste concentré et je le suis jusqu'au bout.
En classe, mes camarades n'ont jamais parlé de ce pays, alors une idée géniale me vient à l'esprit : je vais présenter un exposé parlant du Sénégal en utilisant mon PC portable et le vidéoprojecteur.
Le lendemain, en classe, je prends la permission de mon maître et je commence à présenter mes informations tout en montrant les cartes géographiques, les images et les statistiques à mes camarades qui m'écoutent attentivement. Je leur dis que le Sénégal est un petit pays de l'Afrique de l'ouest essentiellement agricole qui s'ouvre sur l'océan Atlantique. Sa capitale est Dakar mais il y a d'autres villes importantes comme Saint Louis et Thiès. Le drapeau de ce pays est formé verticalement de trois couleurs : vert, jaune et rouge avec une étoile verte au milieu. Comme la majorité des africains, les sénégalais ont le teint noir, les cheveux crépus et le nez aplati mais ils sont forts et robustes. Leur langue officielle est le fançais et la plupart d'eux sont des musulmans comme nous. Ils habitent des maisons modestes.
Ils mangent beaucoup de poissons, des frites de banane, la manioc, l'ananas et la confiture de mangue.
Le sénégal est un pays qui possède une nature très variée: le sahara, la savane et les fôrets de baobabs (des arbres géants). Ces fôrêts sont réputées par leur faune sauvage - notament les lions sénégalais. Parmis les endroits les plus visités par les touristes on trouve le célèbre musée de la mer et la maison des esclaves qui se trouvent sur l'ile de Goréx.
A la fin de cet exposé, ma classe et mon maitre m'ont félicité et m'ont applaudi très fort.

Examen 5

Lecture - Compréhension — Français 21/22

1) - Les Chinois mangent le riz et les légumes avec des baguettes.
- Les Chinois mangent de façon très rapide, en un temps très court.

2) a- La petite maison de Moui-Lou est **sombre.**
b - La table placée au milieu de la maisonnette est **très basse.**
c - Les chinois utilisent les baguettes avec **habileté.**

3)

Uner malle	• Appareil de chauffage.
Un poêle	• Tissu fait de paille.
Une natte	• Un coffre dans lequel on place nos affaires.

4) Il n'y avait qu'une petite fenêtre où, à la place de la vitre habituelle, il y avait une feuille de papier blanc transparent. En Chine, on ne voit de vitres que dans les maisons riches.

5) Dans un autre coin se trouvait une grande malle en bois où les vêtements de Moui-Lou étaient rangés. / Au milieu... en bois.

6) Tenant entre les doigts de la main droite... avec une grande habileté.

7) Ce mode de vie est très simple et très modeste.
a/ Non, car je ne peux pas m'acclimater avec leur façon de vivre.
b/ Oui, pourquoi pas, j'aimerai découvrir un autre mode de vie différent du nôtre.

Langue - Grammaire : Français 23/24

1) • Amélie est partie **en voiture** voir son amie.
• **Avec impatience**, nous attendons les vacances d'été.
• Sébastien aime vivre comme un prince **dans un beau palais.**

2) • Emmanuel récite son poème d'une façon ~~expressive~~.
• Maman prépare ~~dans la cuisine~~ un bon gaufre au chocolat.
• ~~Dans les contes~~, les fées possèdent des pouvoirs magiques.

3)

C.O.I.	C. de manière	C.O.D
à mon avenir	sérieusement	me

Conjugaison :

1) - Les enfants ne **peuvent** pas travailler dans ce bruit.
- Ces joueurs **veulent** gagner le match.
- Nous **voulons** faire ce voyage.

www.najahni.tn

Production écrite :

Français 15

Rio le 20 Février 2017

Cher Souleymène,
Je t'écris cette lettre de Rio, la plus belle ville Brésilienne où je passe actuellement mes vacances. Tu sais bien que j'ai tellement rêvé de visiter ce pays Sud américain et voilà enfin que mon rêve est exaucé. Juste à mon arrivée, j'ai pu assister et par coïncidence au plus grand et célèbre carnaval du monde: le carnaval de Rio. C'est une fête extraordinaire qui est très importante pour tous les brésiliens qui passent des mois à mettre au point leurs danses et leurs costumes.
Les brésiliens admirent aussi la mer et le foot-ball. Avec eux, j'ai fait une belle baignade et j'ai joué sur la plus jolie et la plus vaste plage du monde : la Coppa cabana.
Ce pays est vraiment vaste et mystérieux avec son fleuve «l'Amazone» qui contient beaucoup de reptiles mais les alligators sont les plus dangereux. Lors de ma balade dans la forêt, j'ai pu voir des maisons rustiques bâtis sur pilotis !
J'ai pu aussi déguster le café brésilien et j'ai pu manger quelques spécialités culinaires brésiliennes.
Les gens ici sont gentils et modestes mais je n'ai pas pu bien communiquer avec eux car ils parlent le portugais.
Mon voyage va bientôt se terminer mais je compte visiter d'autres villes comme Brasilia et Saô-Paulo.
Je te serre fraternellement la main.

A bientôt
Ton ami Khalil

Examen 4

Lecture - Compréhension

Français 16/17

1) •La famille de Tiouka vit dans un village Indien de la Guyane. Oui
•Tiouka et son frère sont passionnés de pêche. Oui
•La pimentade Guyanaise est une recette à base de piment et de poisson. Oui

2) a- Mon père m'a donné **un bâton / une perche / une rame / un aviron**... qu'il a taillée lui-même.
b- A la Guyane, les pêcheurs font **boucaner** le poisson.
c- Cette famille indienne vit sur **le rivage** du fleuve Mana.

3)

L'abattis •	• Une sauce à base de piment.
Le manioc •	• Terrain cultivé de façon traditionnelle.
Une Pimentade •	• Plante tropicale dont la racine est utilisée pur faire une farine.

4) Mes parents travaillent à l'abattis où ils cultivent du manioc, du maïs, des ignames et des patates douces.

5) -Ma mère file le coton et ma petite sœur l'aide comme elle peut.
- Avec ce coton, elle tissera des hamacs / Elle sait faire des poteries, des carafes, des bols, des jarres et sculpter aussi toutes sorte d'animaux.

6) Quand nous rentrons de la pêche, maman prépare vite une pimentade assaisonnée au cachiripio. Nous aimons beaucoup ce plat.

7) Oui, j'aimerai bien visiter un pays tropical afin d'explorer son climat, sa faune et sa flore et le mode de vie de ses habitants.

Langue - Grammaire :

Français 18

1) • Asma à répondu à toute vitesse. (il n'y a pas)
• J'ai entendu des bruits étranges dans le grenier.
• Dans la jungle vivent de nombreux animaux.

2) La pluie tombe **sans cesse** depuis une heure.
L'élève a posé son cahier **sur le bureau.**
Sans bruit / Doucement le félin s'approche de sa proie.

3)

C.O.I.	C. de temps	C.O.D
à ma femme	le jour de son anniversaire	un collier de diamants

Conjugaison :

1) • Les chasseurs ne **peuvent** pas tuer le gibier toute l'année.
• **Veux**-tu offrir un voyage à tes parents ?
• Le directeur **veut** emmener ses élèves en excursion.

2) • **Aie** un peu de pitié pour les animaux !
• Ne **dites** jamais de bêtises !
• **Ecrivons** avec soin nos productions écrites !

3) - Nous ne **pouvons** pas porter cette valise.
- **Voulez**-vous visiter l'amphithéâtre d'El Jem ?
- Eric et Michel **peuvent** mettre **leurs** portables au mode silencieux.

Dictée:

Français 19

se réunissent / organisées / traditionnelle
un igloo / s'est terminée.

www.najahni.tn

jamais les règles de l'hygiène alimentaire.
Dès la tombée de la nuit, elle commence à ressentir des douleurs atroces au ventre. La pauvre a beaucoup changé : elle devient comme une rose fanée, son teint devient pale, ses yeux manquent d'éclat et ses joues perdent leur couleur. Elle respire difficilement. La pauvre fillette pleure amèrement. Sa mère remarque la situation critique de sa fille alors elle intervient :
« Qu'as -tu Nadia ? Pourquoi pleures-tu ?»
- Maman, je ne peux plus supporter les douleurs, répond la pauvre gamine d'un ton faible.
- Dis - moi la vérité ! exige la mère, tu as mangé quelque chose en dehors de la maison ?
- Oui, maman, j'ai acheté un sandwich chez un marchand ambulant, avoue Nadia.
- Je t'ai portant averti, mais tu as la tête dure comme toujours, reproche la mère.
- Je te promettrai d'appliquer tes conseils.
Actuellement, la maman emmène rapidement Nadia à la clinique vu qu'elle a eu une intoxication. Au service des urgences, le médecin de garde l'ausculte, lui fait un lavage d'estomac, lui prescrit une ordonnance médicale et lui conseille d'appliquer les règles d'une bonne hygiène alimentaire.

Examen 3

Lecture - Compréhension

Français 11/12

1) Les parents de Danielle veulent que leur fille parte en voyage toute seule.

2) a- Danielle commence à se débrouiller vraiment bien.
b- Le voyage est un peu facile - simple - aisé...
c- La chambre de l'hôtel est confortable.

3)

Une expérience	• Tout de suite.
Immédiatement	• Etre satisfait d'avoir fait telle chose.
Se féliciter	• Une action d'essayer quelque chose.

4) « A ton âge, il faut que tu apprennes à voyager toute seule !»
5) Le car s'arrête. Que se passe-t-il ?
Hélas ! C'est une panne nous explique le conducteur.
6) Seule dans la chambre, je me félicite moi-même. Pour ma première expérience, ce n'est pas si mal !
7) C'est très important de faire des voyages, car voyager est une opportunité pour se frotter à d'autres cultures de près et d'élargir notre vision du monde et de la vie.
Le voyage nous permet également de découvrir des sites incroyables, des paysages d'un autre monde et des lieux fabuleux.

Langue - Grammaire :

Français 13

1) Nous recevons une lettre demain matin. (C.O.D.)
Toutes les semaines, vous jouez au rugby. (C.O.I.)
Karl pense toujours à son ami. (C.O.I.)

2) - L'enfant dort **paisiblement** dans sa poussette.
- Sous l'arbre, des brebis broutent de l'herbe.
- Les souris sortent de leur cachette **la nuit**.

3)

C.O.D.	C. de lieu	C. de temps
∅	dans un pays lointain	Il y a bien longtemps

Conjugaison :

1)Tu **prendras** ta valise et tu te dirigeras vers le taxi qui t'attendra.
La mère dit : « Alex, Antoine, la pluie tombe, **mettez** vos impreméables !»
Hier, **j'ai appris** mon auto-dictée.
Demain, nous **ferons** des gaufres pour le goûter.
L'été dernier, les fillettes **sont allées** au festival de Carthage.
Dès le premier jour des vacances, mon frère **ira** à la patinoire.

2) L'été prochain, nous irons à la piscine. Nous mettrons nos maillots et nous ferons des plongeons.

Dictée:

Français 14

parfois / façon / familiaux / reconnaître régulièrement / détends-toi.

www.najahni.tn

cinquante tonnes. Elle mange le Krill qui est une crevette minuscule et délicieuse. Son petit s'appelle le baleineau. Elle appartient à la famille des mammifères et ne peut vivre que dans les océans, m'explique-t-il.
- En quoi elle est utile ? demandé-je.
- L'homme chasse la baleine intensivement pour sa chair, sa graisse et sa viande, réplique le bonhomme.
- Monsieur, je n'ai pas bien compris.
- Avec la graisse de la baleine, on peut fabriquer de l'encre, du vernis, des bougies, de la peinture, du savon, de la margarine et même des produits cosmétiques...
- Vous voulez dire que cet animal est au bord de l'extinction !
- Oui, tout à fait, affirme le pêcheur.
Après une longue conversation, je décide d'adhérer à une association écologique puisque je suis un partisan de la défense de la nature. Je ferai tout mon possible pour sauvegarder la faune et la flore.

Examen 2

Lecture - Compréhension

Français 7

1) L'auteur compare le corps humain à une machine. X

2) a- Si une personne est épuisée - exténuée - fatiguée elle se fâche pour des riens.

b- Pour entretenir - protéger - préserver - conserver notre corps en bon état...

c- Comme nous sommes beaux - jolis - exquis - gracieux - charmants - admirables... quand nous sommes propres !

3)

User	• Les déchets
Les débris	• Matière blanche et dure qui recouvre les dents.
L'émail	• Détériorer peu à peu.

4) «C'est le sommeil qui est le meilleur repos.»

5) Ils (Le médecin et le dentiste) savent ce qu'il faut faire pour remettre la machine en bon état de marche.

6) La propreté est un autre moyen d'aider notre corps à rester en bon état et à fonctionner sans maladie. (exemple)
7) On peut exercer des activités physiques, voyager et tout simplement être heureux de notre vie.
En effet, il ne faut jamais le maltraiter.

Langue - Grammaire :

Français 8

1) Alex mange **une tarte - un gâteau** avec sa petite sœur.
J'ai donné de la nourriture **aux misérables.**
Il a créé **une association** pour aider les enfants malades.

2) Nous passerons les vacances à Djerba.
Dans la forêt, monsieur Clément ramasse des champignons.
Les plongeurs cherchent les diamants au fond de la mer.

3) En Mai **(C.C.T.)**
Avec douceur **(C.C.M.)**
Au fond du jardin **(C.C.L.)**

Conjugaison :

1) - J'irai au restaurant demain soir.
- Hier, nous **avons fait** tout pour connaître la vérité.
- Dans une heure, tu **mettras** le téléphone sur le bureau.
- La semaine dernière, les filles **ont pris** des photos d'une magnifique réserve naturelle.
- Les travaux **finiront** dans trois jours.
- Vous **irez** manger les framboises dans le jardin quand le soleil sera revenu.

2) - Est-ce que tu iras à Gabès ? / Iras-tu à Gabès ?
- Nous avons fait plaisir à nos parents.
- Je suis allé (e) me balader dans les rues d'Istanboul.

Dictée:

Français 9

Afin / équilibrée / nombreux / suffisamment essayez / vraiment.

Production écrite :

Français 10

Nadia est une merveilleuse fille qui a tellement de qualités. Son seul défaut, c'est qu'elle est gourmande. Aujourd'hui, après les cours, elle s'arrête devant un marchand ambulant et achète un sandwich malgré les conseils de sa mère qui sait bien que ces marchands ne respectent

www.najahni.tn

Examen 1

Lecture - Compréhension

Français 1/2

1)
Le vieux perdreau est très malin et très expérimenté. [X]
Les deux perdreaux reviennent vers la plaine, le soir. [X]

2)
a) L'allée est gardée par un chasseur caché - planqué - camouflé - aposté - blotti...
b) Le vieux perdreau s'envola sans peur - terreur - anxiété - tourment - inquiétude - trac ...
c) Les coups de fusil s'éloignent.

3)

Un perdreau •	• Petite nappe d'eau stagnante.
Un gaillard •	• Oiseau au corps massif, à la queue courte.
Une mare •	• Personne pleine de vigueur et de santé.

4) Oh ! Le premier coup de feu en forêt, je ne l'oublierai jamais. Un lapin détala au travers du chemin.
Un écureuil dégringola du châtaigner.

5)... Et sans crainte, les ailes toutes grandes, le vieux perdreau s'envola presque dans les jambes du terrible chasseur.

6) C'était si triste à voir que je cachai ma tête sous les feuilles.

7) L'homme de nos jours surexploite les ressources de la planète. En effet, il récolte, pêche et chasse et cela mène à la disparition pure et simple d'espèces végétales et animales. Ce qui provoque un mauvais impact sur la biodiversité !

Langue - Grammaire:

Français 3/4

1) La semaine prochaine, nous passerons (les examens).
- Tous les jours, maman prépare (le souper) avec amour.
- Dans son lit, Julien lit (une partie de son livre).

2) - **Avec fureur**, le chien de mon voisin montre ses crocs au facteur.
- Les enfants préparent **dans la cour** un spectacle.
- Les visiteur regardent **avec curiosité** les tableaux.

3) - Jacques accroche un beau tableau [au dessus de son lit.]
- [Sur le quai] les voyageurs attendent le train.
- La mère interdit à ses enfants de jouer [loin de la maison.]

Conjugaison :

1) Cette viande **a mis** beaucoup de temps à cuire.
Les élèves **apprendront** à conjuguer les verbes pronominaux.
Soyez prudents et **faites** attention !

2) Cette dame **se déplace** souvent.
Hier, **je me suis pris** les pieds dans le tapis et suis tombée.
Dorénavant, **tu te méfieras** des gens que tu ne connais pas.

3) Je ne **veux** pas éteindre l'ordinateur.
Le professeur **veut** un peu de silence.
Vous **pouvez** ouvrir les livres.

Dictée:

chacun / l'importance / isolé / détériorons / la survie / indispensable.

Production écrite :

Français 5

En naviguant sur le Face-book, j'ai vu qu'une énorme baleine bleue a échouée sur notre littoral. Flairant le vent, je me suis dirigé vers la plage afin de découvrir cet animal. Une fois arrivée, j'ai trouvé une foule pacifique de gens qui veulent eux aussi voir cet animal de façon directe.
La surprise m'a coupé la parole et j'ai resté une bonne minute pour se rendre compte de ce que j'ai vu... car c'est la première fois que je me suis trouvé face à un animal gigantesque de cette taille.
Je me suis approché d'un marin en disant :
« Monsieur, pouvez-vous me parler de la baleine?»
- Volontiers, la baleine bleue est l'animal le plus géant de cette planète. Elle mesure presque trente mètres de la tête à la queue et pèse cent

www.najahnet.tn

السّداسي الثّاني

يسعدنا أن نقدّم لكم هذه السّلسلة من كتب الإمتحانات السّداسيّة الّتي اشترك في إعدادها فريق متكامل من ذوي الكفاءة العالية والتّجربة الثّريّة في مجال التّقييم بالمرحلة الأولى من التّعليم الأساسي.

وبذلك تتيح دار اليمامة فرصة ثمينةلتدريب أبنائنا المتعلّمين على توظيف مكتسباتهم وتقييم قدراتهم استعدادا لاجتياز كلّ الإمتحانات بامتياز. والله وليّ التّوفيق.

النّاشر

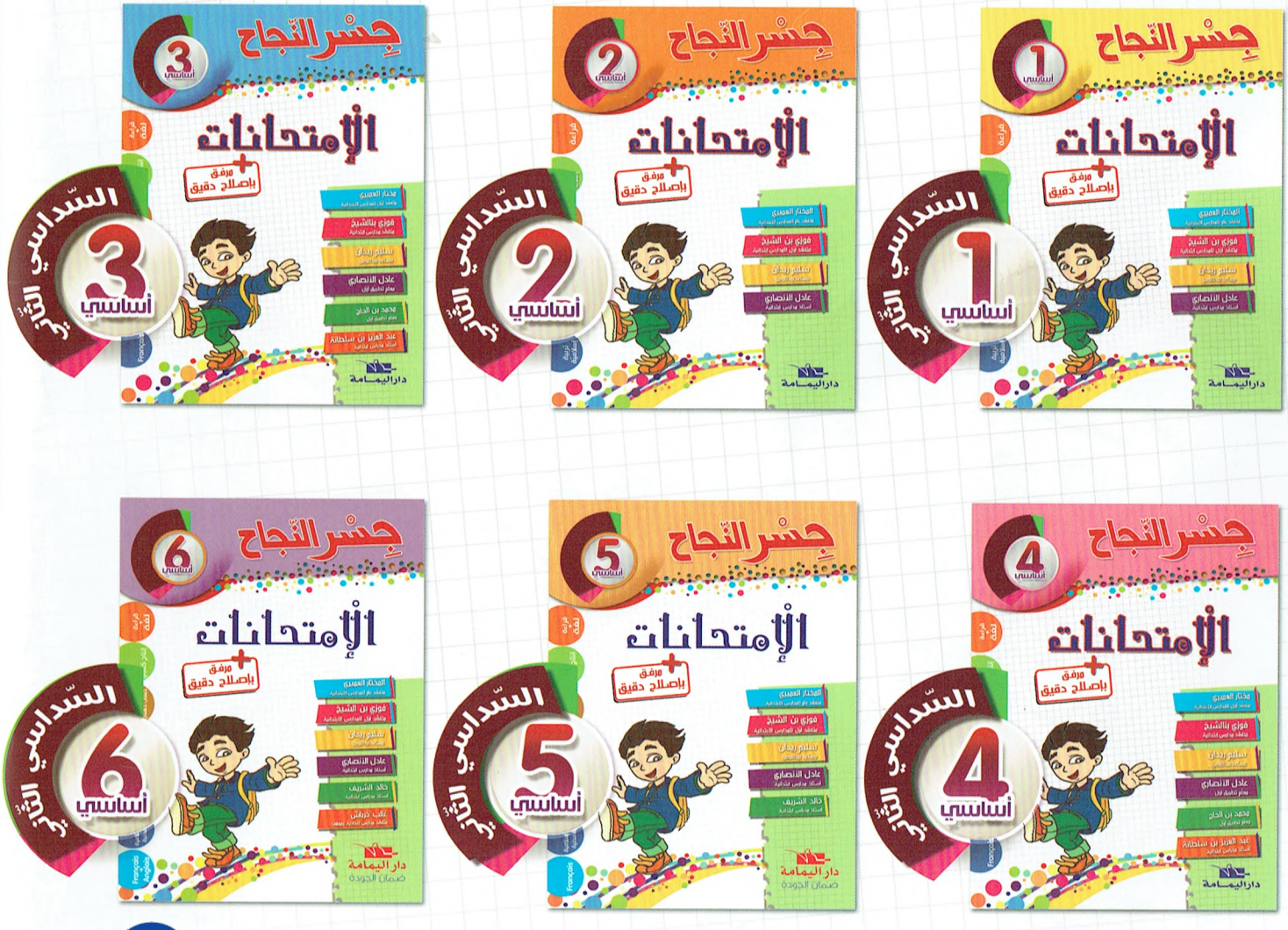

ISBN : 978-9938-08-287-6

6 194036 425440

الثمن: 6.500 د.ت

نجّحني

www.najahni.tn