Lycée de cebbala – Sidi Bouzid Prof : Barhoumi Ezzeddine	Devoir de synthèse n°1 Matière : Sciences Physiques	Classes : $1S_{2-3}$ Durée : 1h
Nom de l'élève ..... Classe		

CHIMIE {8 points}

Exercice n°1 : {4 points}

On prépare une solution (S_1) en dissolvant **0,48L** de chlorure d'hydrogène (**HCℓ**) gazeux dans l'eau.

Données : le volume molaire gazeux est : $V_M = 24\ L.mol^{-1}$.

1/ Préciser le solvant et le soluté dans la solution (S_1). {1pt}

.....

2/ La température de l'eau, avant la dissolution, est T_1=20°C, et, après dissolution du chlorure d'hydrogène, la température devient T_2=28°C. Quel est l'effet thermique de la dissolution ? Justifier la réponse. {0,5pt}

.....

3/ Calculer la quantité de matière n_1 de chlorure d'hydrogène contenue dans la solution (S_1). {0,5pt}

.....

4/ Le volume de la solution (S_1) préparée est V_1=100 mL. Calculer la concentration molaire C_1 de (S_1). {0,5pt}

.....

5/ A la solution (S_1) de volume V_1 et de concentration molaire C_1, on ajoute une solution (S_2) de chlorure d'hydrogène de concentration molaire $C_2 = 0,4\ mol.L^{-1}$ et de volume $V_2 = 300$ mL. On obtient une solution aqueuse (S_3) de chlorure d'hydrogène de concentration molaire C_3.

a- Montrer que : $C_3 = \frac{C_1+3C_2}{4}$. {1pt}

.....

.....

b- Calculer C_3. {0,5pt}

.....

Exercice n°2 : {4 points}

On considère les tableaux suivants :

Température (°C)	20	60
Solubilité du nitrate de sodium dans l'eau $NaNO_3$ en ($g.L^{-1}$)	900	1250

1/ a- Définir la solubilité d'un soluté. {0,5pt}

.....

.....

b- Comment varie la solubilité du nitrate de sodium dans l'eau avec la température ? {0,5pt}

.....

2/ On prépare, à 20°C, une solution aqueuse du nitrate de sodium de concentration molaire C_n=5,3mol.L^{-1} et de volume V=100mL. On donne : M(Na) = 23 $g.mol^{-1}$; M(N) = 14 $g.mol^{-1}$; M(O) = 16 $g.mol^{-1}$.

a- Calculer la concentration massique C_m de cette solution. {1pt}

.....

.....

b- Préciser, en justifiant, si cette solution est saturée ou non. {1pt}

.....

c- Déterminer la masse m de nitrate de sodium dissoute dans cette solution. {1pt}

.....

www.najahni.tn

PHYSIQUE {12 points}

Exercice n°1 : {5 points}

La masse volumique de l'eau : $\rho_{eau} = 1000\ Kg.m^{-3}$,

La masse volumique d'un solide (A) : $\rho_A = 920\ Kg.m^{-3}$,

1/ Calculer le volume V (en m^3) du solide (A) sachant que sa masse **m=46g.** {1pt}

.....

2/ a- Définir la densité d'une substance solide ou liquide par rapport à l'eau. {1pt}

.....

.....

b- Calculer la densité d_A du solide (A) par rapport à l'eau. {1pt}

.....

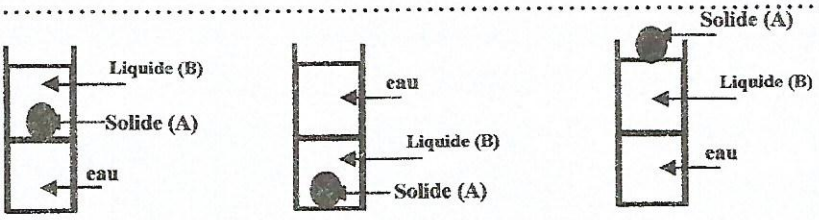

Figure-1 Figure-2 Figure-3

Exercice n°2 : {7 points}

3/ Un liquide (B) densité $d_B = 0,78$ et non miscible à l'eau. On verse le liquide (B) et l'eau dans une éprouvette, puis on introduit le solide (A) dans la même éprouvette.

Laquelle des figures 1, 2 et 3 est correcte ? Justifier. {2pt}

.....

.....

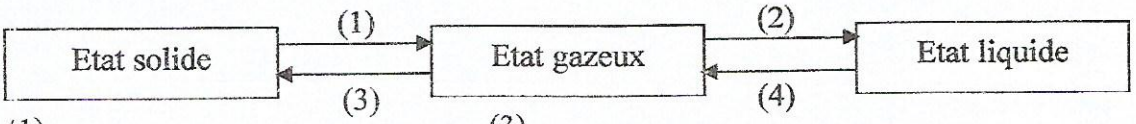

I/ Nommer les changements d'états physiques suivantes : (1), (2), (3) et (4). {2pt}

(1) ..... (3) .....

(2) ..... (4) .....

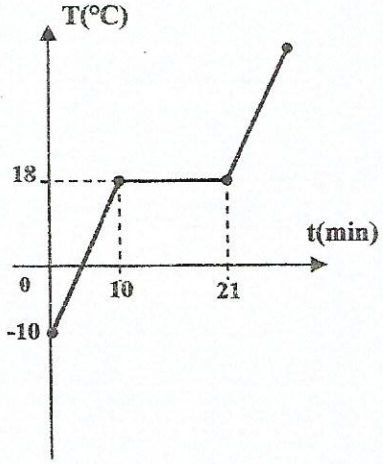

II/ La courbe ci-dessous représente la variation de la température en fonction du temps d'un corps pur se trouvant à l'état solide au début de l'expérience.

1/ Préciser l'état physique de ce corps lorsque $t \geq 21$ minutes. {1pt}

.....

2/ a- Nommer le changement d'état physique qui se produit. {1pt}

.....

b- Quelle est la durée de ce changement d'état physique ? {1pt}

.....

c- Déterminer la température de fusion de ce corps. {1pt}

.....

3/ Réécrire la proposition suivante en corrigeant la faute :

À l'instant $t_1 = 5$ **min**, le corps se trouve à l'état liquide. {1pt}

.....

www.najahni.tn

Lycée de cebbala – Sidi Bouzid Prof : Barhoumi Ezzeddine	Devoir de synthèse n°1 Matière : Sciences Physiques	Classes : $1S_{2-3}$ Durée : 1h

Nom de l'élève .....Correction du devoir..... Classe .....

CHIMIE {8 points}

Exercice n°1 : {4 points}

On prépare une solution (S_1) en dissolvant **0,48L** de chlorure d'hydrogène (**HCℓ**) gazeux dans l'eau.

Données : le volume molaire gazeux est : $V_M = 24\ L.mol^{-1}$.

1/ Préciser le solvant et le soluté dans la solution (S_1). {1pt}

le solvant est l'eau, le soluté est le chlorure d'hydrogène

2/ La température de l'eau, avant la dissolution, est T_1=20°C, et, après dissolution du chlorure d'hydrogène, la température devient T_2=28°C. Quel est l'effet thermique de la dissolution ? Justifier la réponse. {0,5pt}

La dissolution est exothermique car la température augmente

3/ Calculer la quantité de matière n_1 de chlorure d'hydrogène contenue dans la solution (S_1). {0,5pt}

$n_1 = \frac{V}{V_M} = \frac{0,48}{24} = 0,02\ mol$

4/ Le volume de la solution (S_1) préparée est V_1=100 mL. Calculer la concentration molaire C_1 de (S_1). {0,5pt}

$C_1 = \frac{n_1}{V_1} = \frac{0,02}{0,1} = 0,2\ mol.l^{-1}$

5/ A la solution (S_1) de volume V_1 et de concentration molaire C_1, on ajoute une solution (S_2) de chlorure d'hydrogène de concentration molaire $C_2 = 0,4\ mol.L^{-1}$ et de volume $V_2 = 300$ mL. On obtient une solution aqueuse (S_3) de chlorure d'hydrogène de concentration molaire C_3.

a- Montrer que : $C_3 = \frac{C_1+3C_2}{4}$. {1pt}

$C_3 = \frac{n_1+n_2}{V_1+V_2} = \frac{C_1V_1 + C_2V_2}{V_1+V_2} = \frac{C_1 \times 0,1 + C_2 \times 0,3}{0,1+0,3} = \frac{C_1 + 3C_2}{4}$

on multiplie par 10 en haut et en bas

b- Calculer C_3. {0,5pt}

$C_3 = \frac{0,2 + 3 \times 0,4}{4} = 0,35\ mol.l^{-1}$

Exercice n°2 : {4 points}

On considère les tableaux suivants :

Température (°C)	20	60
Solubilité du nitrate de sodium dans l'eau $NaNO_3$ en ($g.L^{-1}$)	900	1250

1/ a- Définir la solubilité d'un soluté. {0,5pt}

La solubilité d'un soluté est la concentration d'une solution saturée de ce soluté.

b- Comment varie la solubilité du nitrate de sodium dans l'eau avec la température ? {0,5pt}

D'après le tableau précédent, la solubilité augmente avec la température

2/ On prépare, à 20°C, une solution aqueuse du nitrate de sodium de concentration molaire C_n=5,3$mol.L^{-1}$ et de volume V=100mL. On donne : M(Na) = 23 $g.mol^{-1}$; M(N) = 14 $g.mol^{-1}$; M(O) = 16 $g.mol^{-1}$.

a- Calculer la concentration massique C_m de cette solution. {1pt}

$C_m = M \times C_n = (23 + 14 + (16 \times 3)) \times 5,3$

$= 85 \times 5,3 = 450\ g.l^{-1}$

b- Préciser, en justifiant, si cette solution est saturée ou non. {1pt}

$C_m < 900\ g.l^{-1} \Rightarrow$ la solution est non saturée

c- Déterminer la masse m de nitrate de sodium dissoute dans cette solution. {1pt}

$m = C_m \times V = 450 \times 0,1 = 45\ g$

www.najahni.tn

PHYSIQUE {12 points}

Exercice n°1 : {5 points}

La masse volumique de l'eau : $\rho_{eau} = 1000\ Kg.m^{-3}$,

La masse volumique d'un solide (A) : $\rho_A = 920\ Kg.m^{-3}$,

1/ Calculer le volume V (en m^3) du solide (A) sachant que sa masse m=46g. {1pt}

$V = \frac{m}{\rho_A} = \frac{0,046}{920} = 0,00005\ m^3 = 5.10^{-5}\ m^3$

2/ a- Définir la densité d'une substance solide ou liquide par rapport à l'eau. {1pt}

La densité est egale au quotient de la masse volumique de la substance par la masse volumique de l'eau

b- Calculer la densité d_A du solide (A) par rapport à l'eau. {1pt}

$d_A = \rho_A / \rho_{eau} = 920/1000 = 0,92$

3/ Un liquide (B) densité $d_B = 0,78$ et non miscible à l'eau. On verse le liquide (B) et l'eau dans une éprouvette, puis on introduit le solide (A) dans la même éprouvette.

Laquelle des figures 1, 2 et 3 est correcte ? Justifier. {2pt}

$d_{eau} > d_A > d_B$; $\rho_{eau} > \rho_A > \rho_B$ $\Rightarrow$ La figure-1 est la figure correcte

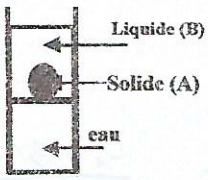

Figure-1

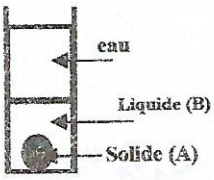

Figure-2

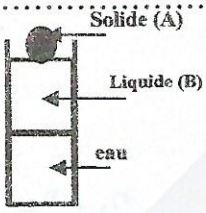

Figure-3

Exercice n°2 : {7 points}

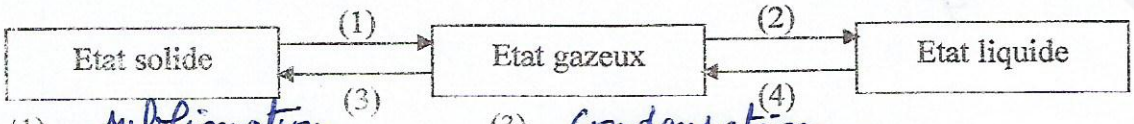

I/ Nommer les changements d'états physiques suivantes : (1), (2), (3) et (4). {2pt}

(1) sublimation (3) Condensation

(2) liquifaction (4) vaporisation

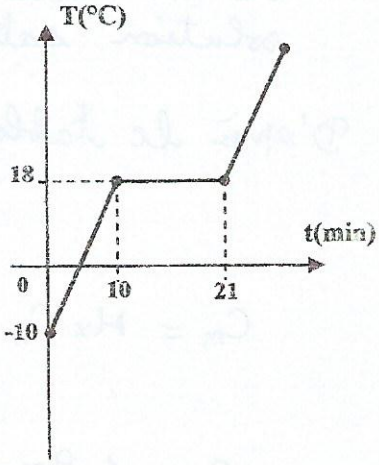

II/ La courbe ci-dessous représente la variation de la température en fonction du temps d'un corps pur se trouvant à l'état solide au début de l'expérience.

1/ Préciser l'état physique de ce corps lorsque t ≥ 21 minutes. {1pt}

etat liquide

2/ a- Nommer le changement d'état physique qui se produit. {1pt}

fusion

b- Quelle est la durée de ce changement d'état physique ? {1pt}

21 - 10 = 11 minutes

c- Déterminer la température de fusion de ce corps. {1pt}

T = 18 °C

3/ Réécrire la proposition suivante en corrigeant la faute :

À l'instant t_1 = 5 min, le corps se trouve à l'état liquide. {1pt}

A l'instant t_1 = 5 min, le corps se trouve à l'état solide

ou A l'instant t > 21 min, le corps se trouve à l'état liquide

www.najahni.tn