الإسم:..... اللّقب:.....	تقييم إشهاديّ في نهاية الثّلاثي الثّاني الدّرجة الثانية/ السّنة الرّابعة مجال اللّغات: النّشاط:قراءة1	العدد:

الكفاية المستهدفة:	- يقرأ النّصّ و يحدّد العلاقات بين الأحداث و الشّخصيات

النّصّ :

عِبْرَةُ نَمْلَةٍ

خَسَرَ أَحَدُ ٱلْقُوَّادِ ٱلْعِظَامِ فِي بَعْضِ حُرُوبِهِ مَعْرَكَةً فَدَاخَلَهُ ٱلْقُنُوطُ فَتَخَلَّفَ عَنِ ٱلصُّفُوفِ وَلَجَأَ إِلَى مَكَانٍ مَهْجُورٍ حَزِينًا كَسِيرَ ٱلْفُؤَادِ. وَبَيْنَمَا هُوَ عَلَى تِلْكَ ٱلْحَالِ إِذْ وَقَعَ بَصَرُهُ عَلَى نَمْلَةٍ تَجُرُّ حَبَّةَ شَعِيرٍ، فَرَآهَا سَاعِيَةً فِي حَمْلِهَا إِلَى مُرْتَفَعٍ لَكِنْ أَعْجَزَهَا ٱلْأَمْرُ فَتَدَحْرَجَتْ مِنْهَا ٱلْحَبَّةُ فَلَمْ تَتَخَلَّ عَنْهَا وَعَادَتْ إِلَى ٱلصُّعُودِ وَتُكَرِّرُ ٱلْعَمَلَ مِرَارًا عَدِيدَةً فَلَمْ تَفْتُرْ هِمَّتُهَا وَكَانَ ٱلْقَائِدُ قَدْ مَالَ بِكُلِّيَّتِهِ إِلَى هَذَا ٱلْمَشْهَدِ كَأَنَّهُ نَسِيَ مَا بِهِ وَلَمْ تَزَلِ ٱلنَّمْلَةُ فِي صُعُودٍ وَهُبُوطٍ وَعَنَاءٍ مُتَوَاصِلٍ حَتَّى ٱسْتَجْمَعَتْ قُوَاهَا فَجَرَّتِ ٱلْحَبَّةَ إِلَى ٱلْمَكَانِ ٱلْمَقْصُودِ.

اِعْتَبَرَ ٱلْقَائِدُ مِنْ ثَبَاتِ ٱلنَّمْلَةِ وَقَالَ فِي نَفْسِهِ:" مِثْلُ هَذَا ٱلْحَيَوَانِ ٱلصَّغِيرِ لاَ يَفْشَلُ وَلاَ يَتَخَلَّى عَنْ حَبَّةِ ٱلشَّعِيرِ وَأَنَا ٱلْقَائِدُ ٱلْعَظِيمُ أَفْشَلُ وَأَتَخَلَّى عَنِ ٱلْكِفَاحِ ! " قَالَ هَذَا وَنَهَضَ بِهِمَّةٍ وَنَشَاطٍ وَرَجَعَ إِلَى سَاحَةِ ٱلْقِتَالِ وَجَمَعَ رِجَالَهُ وَنَفَخَ فِيهِمْ مِنْ رُوحِهِ ٱلشَّجَاعَةَ وَٱلْبُطُولَةَ وَخَاضَ وَإِيَّاهُمْ غَمَرَاتِ ٱلْحَرْبِ فَكَانَ ٱلنَّصْرُ حَلِيفَهُمْ.

الرياض الجزء الرابع بتصرف

التعليمة 1: أَذْكُرُ ثَلاَثَ مُنَاسَبَاتٍ شَعُرَ فِيهَا ٱلْقَائِدُ بِالضُّعْفِ.

ٱلْمُنَاسَبَةُ ٱلأُولَى:.....

ٱلْمُنَاسَبَةُ ٱلثَّانِيَةُ:.....

ٱلْمُنَاسَبَةُ ٱلثَّالِثَةُ:.....

معـ1أ

معـ1ب

معـ1ج

معـ2أ

www.najahni.tn

التعليمة 2: عَلَّمَتِ ٱلنَّمْلَةُ ٱلْقَائِدَ خِصْلَةً مَا هِيَ ؟

.....

.....

معـ3أ

التعليمة 3: أُكْمِلُ تَعْمِيرَ ٱلْجَدْوَلِ:

ٱلشَّخْصِيَّةُ	ٱلْحَدَثُ	ٱلزَّمَانُ	ٱلْمَكَانُ
.....	* ٱلإِعْجَابُ بِتَصَرُّفَاتِ ٱلنَّمْلَةِ	.....	.....
.....	* ٱلْمُدَاوَمَةُ وَإِعَادَةُ ٱلْمُحَاوَلَةِ	.....	.....

معـ2ب

التعليمة 4: أُرَتِّبُ هَذِهِ ٱلأَحْدَاثِ حَسَبَ وُرُودِهَا فِي ٱلنَّصِّ بِكِتَابَةِ ٱلأَرْقَامِ مِنْ 2 إِلَى 4

- اِعْتِبَارُ ٱلْقَائِدِ مِنْ تَصَرُّفِ ٱلنَّمْلَةِ. [ ]
- اِسْتِجْمَاعُ ٱلْقَائِدِ لِقُوَّاه وَخَوْضُ ٱلْمَعْرَكَةْ. [ ]
- هَلَعُ ٱلْقَائِدِ وَفِرَارُهُ هَارِبًا. [1]
- مُتَابَعَةُ ٱلْقَائِدِ مُغَامَرَةِ ٱلنَّمْلَةِ. [ ]

معـ2ج

التعليمة 5: أَشْطُبُ ٱلْمَعْنَى ٱلَّذِي لاَ أَسْتَنْتِجُهُ مِنَ ٱلْجُمْلَةِ ٱلتَّالِيَةِ:

نَفَخَ مِنْ رُوحِهِ ٱلشَّجَاعَةَ وَٱلبُطُولَةَ:

- حَثَّهُمْ عَلَى خَوْضِ غِمَارِ ٱلْحَرْبِ
- أَفْشَلَ عَزَائِمَهُمْ وَأَدْخَلَ ٱلْيَأْسَ فِي نُفُوسِهِمْ.
- شَجَّعَهُمْ وَزَرَعَ فِيهِمْ رُوحُ ٱلْقِتَالِ.

معـ2د

التعليمة 6: أَضَعُ عَلاَمَةَ(×) أَمَامَ ٱلْمَعْنَى ٱلصَّحِيحْ:"كَسِيرَ ٱلْفُؤَادِ:

خَائِفٌ		مَهْزُومٌ		مُنْتَصِرٌ	

التّعليمة7: أَرْبِطُ بِالْمَعْنَى ٱلْمُنَاسِبِ:

❖ مَخَاطِرُ ٱلْحَرْبِ

❖ غَمَرَاتِ ٱلْحَرْبِ ❖ جِهَادُ ٱلْحَرْبِ

❖ مَعَارِكُ ٱلْحَرْبِ

معـ2هـ

www.najahni.tn

الكفاية المستهدفة:	- ينتج نصّا يتضمّن وصفا أو حوارا

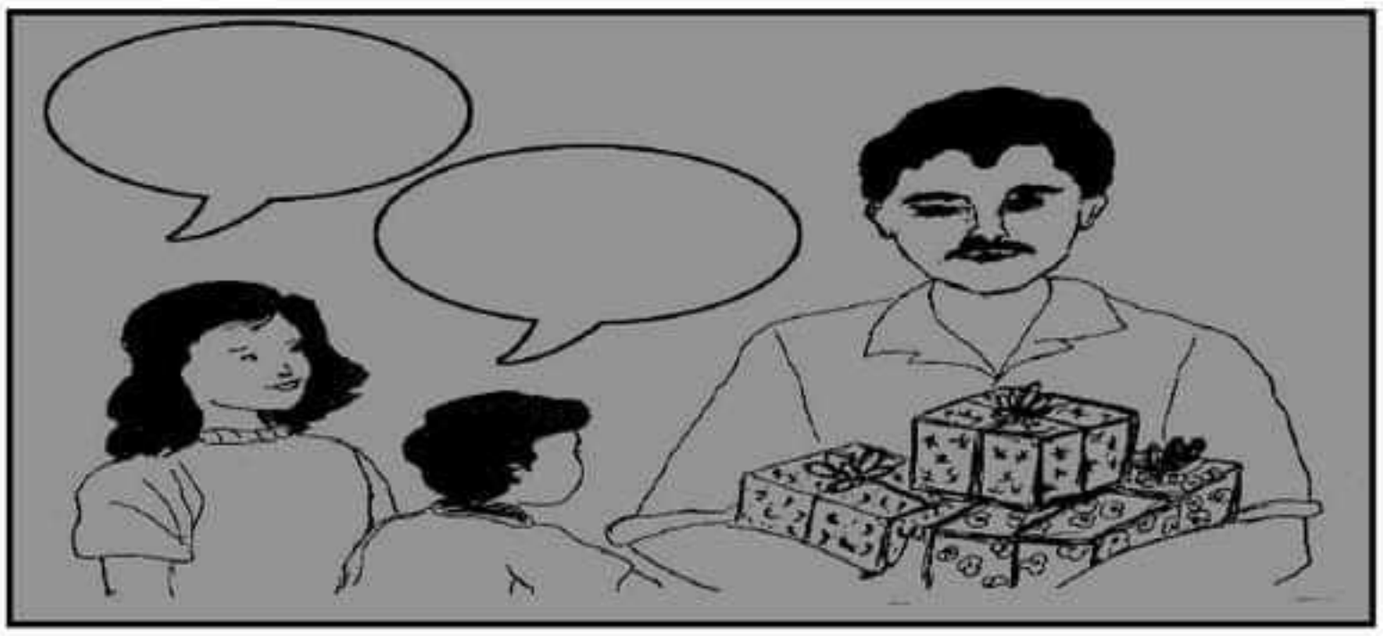

أَتَأَمَّلُ ٱلْمَشْهَدَ وَ أُنْتِجُ نَصًّا أُغْنِيهِ بِحِوَارٍ بَيْنَ ٱلشَّخْصِيَاتِ

معـ1 ☐☐☐

معـ2أ ☐☐☐

معـ2ب

.....

.....

.....

.....

.....

.....

.....

.....

.....

معـ3 ☐☐☐

☐☐☐

☐☐☐

مستويات التّملّك	معايير الحدّ الأدنى				معيار التّميّز
	معـ1	معـ2أ	معـ2ب	معـ3	معـ4
---	0	0	0	0	1 2 3 4
--+	0.5	1	1.5	1	
-++	3	2	3	2	
+++	4.5	3	4.5	3	5

www.najahni.tn

الإسم:..... اللَقب:.....	تقييم إشهاديّ في نهاية الثّلاثي الثّاني الدّرجة الثانية/ السّنة الرّابعة مجال اللغة العربيّة: النّشاط:إنتاج كتابي2	العدد:

الكفاية المستهدفة:	- ينتج نصّا يتضمّن وصفا أو حوارا

أَكْتُبُ نَصًّا يَتَضَمَّنُ أَوْصَافًا تَتَعَلَّقُ بِٱلشَّخْصِيَاتِ وَ ٱلأَعْمَالِ انْطِلاَقًا مِمَّا وَرَدَ بِٱلشَّرِيطِ(ٱلمَشَاهِدِ)مُعْتَمِدًا عَلَى:

❖ خُرُوجِ ٱلْحَافِلَةِ فِي رِحْلَةٍ/ تَعَطُّبِ ٱلْحَافِلَةِ/ ٱلتَّوَقُّفِ عَنْ السَّيْرِ/ وَصْفِ ٱلأَطْفَالِ/ وَصْفِ ٱلأَعْمَالِ.

مع1

.....
.....
.....
.....
.....
.....
.....
.....
.....

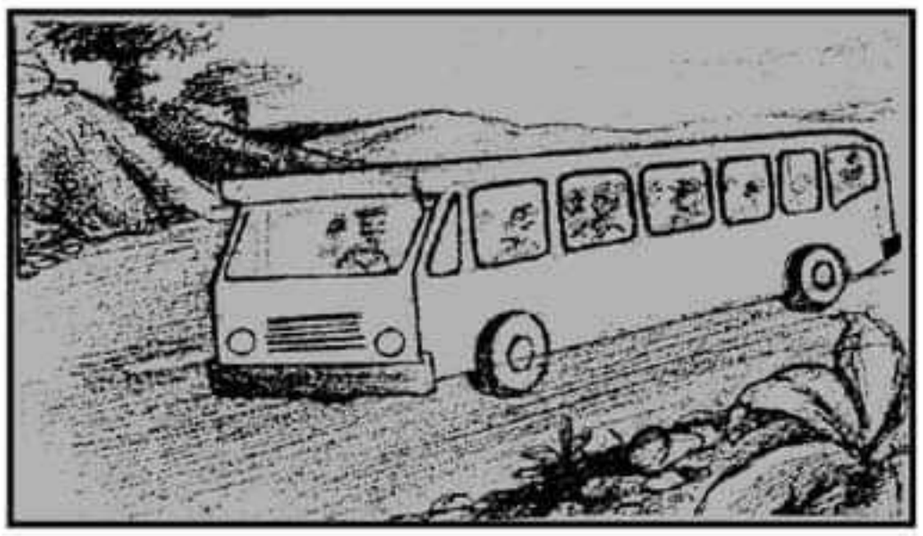

مع2أ

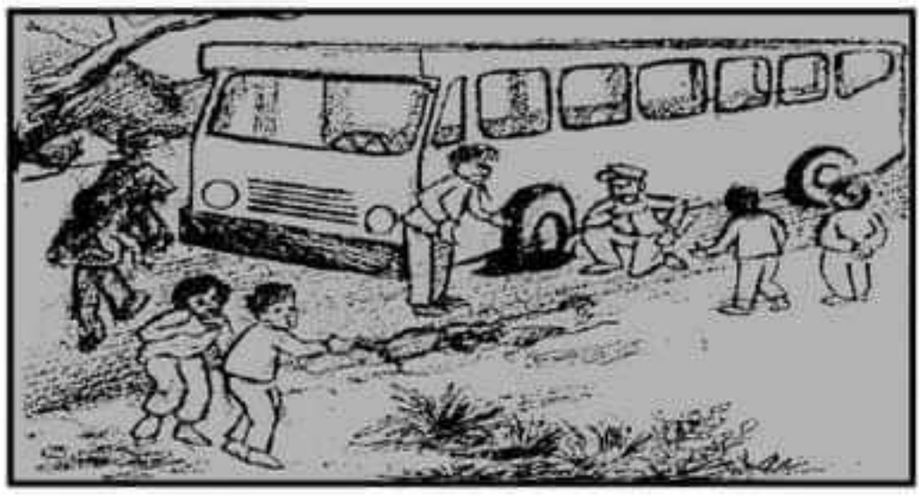

مع2ب

.....
.....
.....
.....
.....
.....
.....
.....
.....
.....
.....
.....

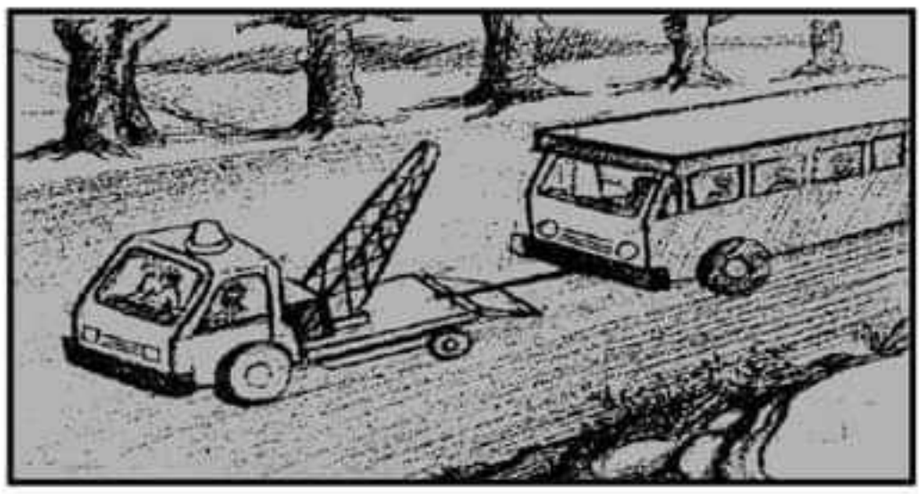

مع4

www.najahni.tn

مستويات التَملّك	معايير الحدّ الأدنى				معيار التَميّز
	مع1	مع2أ	مع2ب	مع3	مع4
–––	0	0	0	0	1
––+	0.5	1	1.5	1	2
–++	3	2	3	2	3
+++	4.5	3	4.5	3	4
					5

www.najahni.tn

الإسم:..... اللَقب:.....	تقييم إشهاديّ في نهاية الثّلاثي الثّاني الدّرجة الثانية/ السّنة الرّابعة مجال اللغة العربيّة: النّشاط:إنتاج كتابي3	العدد:

الكفاية المستهدفة:	- ينتج نصّا يتضمّن وصفا أو حوارا

أَتَأَمَّلُ ٱلْمَشَاهِدَ وَأَكْتُبُ نَصًّا أُضَمِّنُهُ أَوْصَافًا تَتَعَلَّقُ بِالشَّخْصِيَّاتِ وَالأَعْمَالِ وَالأَقْوَالِ وَالإِطَارِ الْمَكَانِيِّ.

معـ1

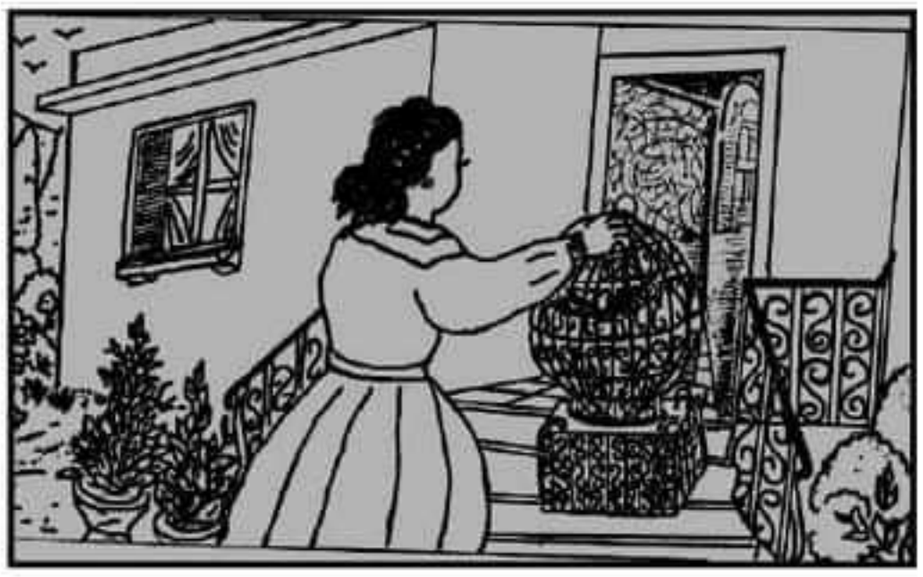

معـ2أ

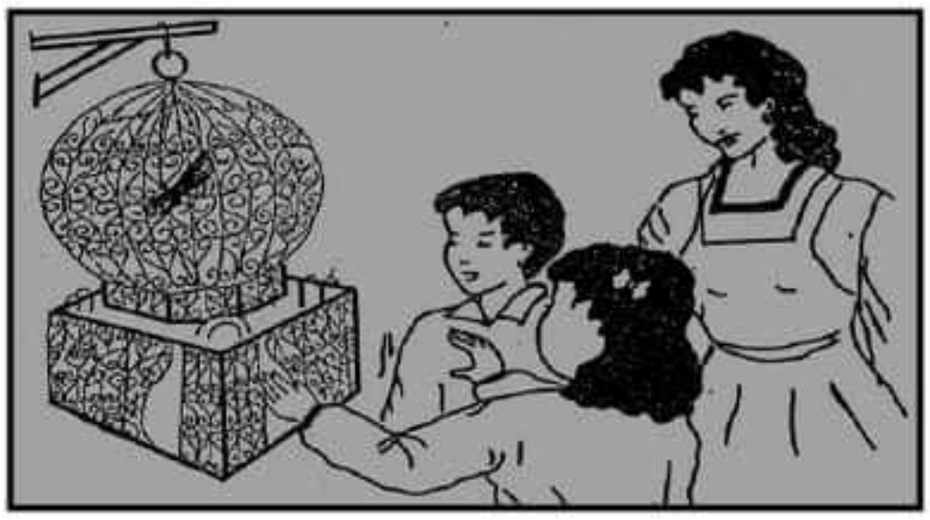

معـ2ب

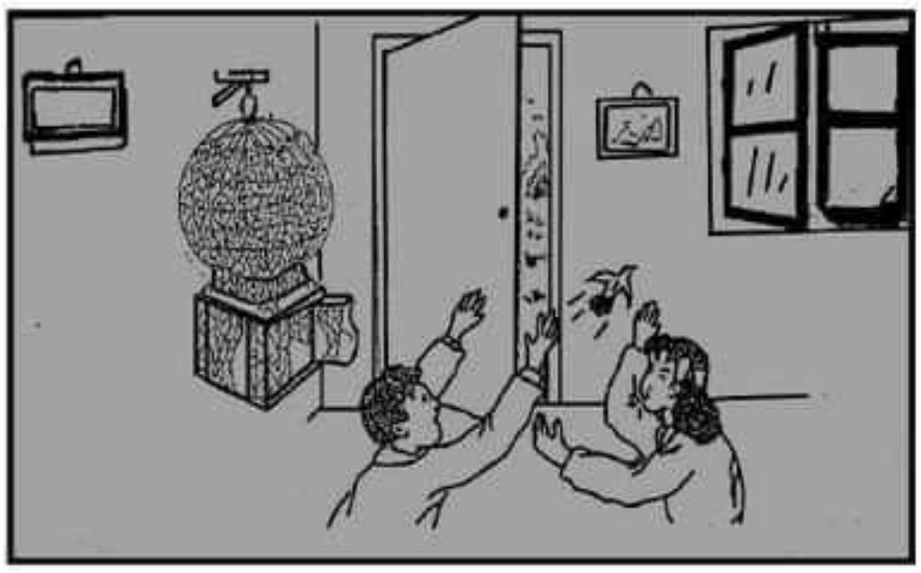

معـ4

.....
.....
.....

مستويات التَملّك	معايير الحدّ الأدنى				معيار التَميّز
	مع1	مع2أ	مع2ب	مع3	مع4
–––	0	0	0	0	1
––+	0.5	1	1.5	1	2 3
–++	3	2	3	2	4
+++	4.5	3	4.5	3	5

www.najahni.tn

الإسم:..... اللَقب:.....	**تقييم إشهاديّ في نهاية الثّلاثي الثّاني** **الدّرجة الثانية/ السّنة الرّابعة** **مجال العلوم: النّشاط:رياضيات1**	العدد:

www.najahni.tn

الكفاية المستهدفة:	يحلّ مسائل ب : – توظيف الجمع و الطّرح و الضّرب في إطار الأعداد و وحدات القيس المدروسة / رسم كل من المستطيل و المربّع

السّند 1 تَنْشُطُ مَجْمُوعَةٌ مِنَ ٱلأَوْلِيَاءِ فِي لَجْنَةِ ٱلصِّيَانَةِ بِمَدْرَسَتِنَا قَامَتْ هَذِهِ ٱللَّجْنَةُ بِجَمْعِ تَبَرُّعَاتٍ مِنَ ٱلأَوْلِيَاءِ وَمِنْ أَصْحَابِ ٱلْمُؤَسَّسَاتِ.

أُدْرِجَتِ ٱلتَّبَرُّعَاتُ فِي ٱلْجَدْوَلِ ٱلتَّالِي:

نَوْعُ ٱلوَصْلِ	عَدَدُ ٱلمُتَبَرِّعِينَ	ثَمَنُ ٱلوَصْلُ ٱلوَاحِدُ بِالمِي
صِنْفٌ خَاصٌّ بِٱلأَوْلِيَاءِ	186	1500
صِنْفٌ خَاصٌّ بِأَصْحَابِ ٱلمُؤَسَّسَاتِ	250	2500

معـ1

التّعليمة1-1: أَبْحَثُ عَنْ ٱلْمَبْلَغِ ٱلَّذِي سَاهَمَ بِهِ ٱلأَوْلِيَاءُ :

.....

التّعليمة 1-2: أَبْحَثُ عَنْ ٱلْمَبْلَغِ ٱلَّذِي تَبَرَّعَ بِهِ أَصْحَابُ ٱلْمُؤَسَّسَاتِ:

.....

التّعليمة1-3:أَبْحَثُ عَنْ جُمْلَةِ ٱلتَّبَرُّعَاتِ.

.....

السّند 2 بَدَأَتْ أَعْمَالُ ٱلصِّيَانَةِ فَٱسْتَغْرَقَتِ ٱلْمَرْحَلَةُ ٱلأُولَى وَهْيَ مَرْحَلَةُ ٱلتَّنْظِيفِ 15 يَوْمًا بِمُشَارَكَةِ 4 عُمَّالٍ يَتَقَاضَى ٱلْعَامِلُ ٱلْوَاحِدُ 8500 مِي.

معـ2ب التّعليمة2-1 : أَبْحَثُ عَنْ أُجْرَةِ ٱلْعُمَّالِ فِي ٱلْيَوْمِ ٱلْوَاحِدِ.

.....

التّعليمة2-2: أَبْحَثُ عَنْ أُجْرَةِ ٱلْعُمَّالِ فِي هَذِهِ ٱلْفَتْرَةِ.

.....

السّند 3 أَمَّا فِي ٱلْمَرْحَلَةِ ٱلثَّانِيَةِ فَقَدْ عَمِلَتْ ٱللَّجْنَةُ عَلَى تَحْسِينِ ظُرُوفِ ٱلدِّرَاسَةِ فَجَهَّزَتْ نَوَافِذَ 7 قَاعَات بِٱلْبِلَّوْرِ فَبَلَغَتْ تَكْلِفَةُ ٱلنَّافِذَةِ ٱلْوَاحِدَةِ 10500مِي، وَٱقْتَنَى أَمِينُ ٱلْمَالَ 9 عُلَبِ دِهَانٍ بِـ: 12500 ٱلعُلْبَةُ ٱلوَاحِدَةُ وَأَدَوَاتٍ وَآلاَتٍ لِلْتَنْظِيفِ فَبَلَغَتْ قِيمَةُ ٱلمُشْتَرَيَاتِ 228د.

معـ2أ

www.najahni.tn

معـ2أ

التّعليمة3-1: مَا هِيَ كُلْفَةُ بِلَّوْرِ ٱلنَّوَافِذِ بِالمي ؟

.....

التّعليمة3-2: مَا هُوَ ثَمَنُ شرَاءِ علب ٱلدّهان بٱلمِي؟

.....

التّعليمة3-3:أَبْحَثُ عَنْ كُلْفَةِ عُلَبِ ٱلدِّهَانِ وَٱلنَّوَافِذِ بٱلمي؟

.....

معـ2ب

التّعليمة 3-4:أَبْحَثُ عَنِ ٱلْمَبْلَغِ ٱلْمُتَبَقِّي بَعْدَ شِرَاءِ ٱلدِّهَانِ وَ إِصْلاَحِ بِلَّوْرِ ٱلنَّوَافِذِ؟

.....

السّند 4 لِتَزْيِينِ مَدْخَلِ ٱلمَدْرَسَةِ وَٱلأَرْوِقَةِ تَمَّ شِرَاءُ مَجْمُوعَةٍ مِنَ ٱلْمُعَلَّقَاتِ ٱلْحَائِطِيَّةِ ٱلَّتِي خُطَّتْ عَلَيْهَا بَعْضُ ٱلْمَفَاهِيمِ ٱلصِّحِّيَّةِ وَٱلْسُّلُوكِيَّةِ لِلْمُتَعَلِّمِينَ.فَكَانَتْ عَلَى شَكْلَيْ مُسْتَطِيلٍ يَقِيسُ بُعْدَاهُ 25 دسم و 2 م وَمُرَبَّعٍ قَيْسُ ضِلْعِهِ 1م و 8 دسم

التّعليمة4-1: أُحَوِّلُ إِلَى ٱلصّم:

أ)قَيْسُ طُولِ ٱلْمُسْتَطِيلِ: .....

ب)قَيْسُ عَرْضِ ٱلْمُسْتَطِيلِ: .....

ج)قَيْسُ ضِلْعِ ٱلْمُرَبَّعِ: .....

معـ3

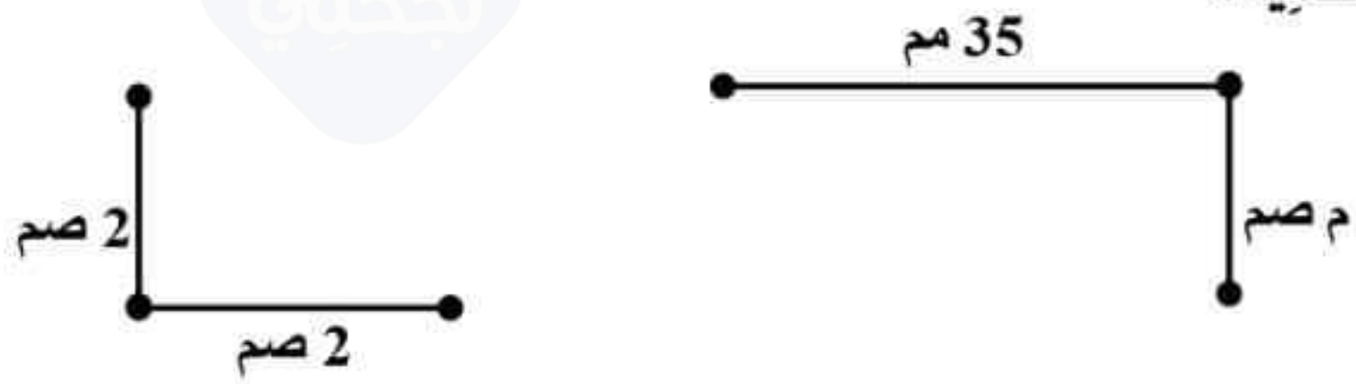

التعليمة4-2: جَهَّزَ ٱلْمَسْؤُولُ عَنِ ٱلزِّينَةِ رَسْمًا مُصَغَّرًا لِلْمُعَلَّقَاتِ لِلْحُصُولِ عَلَى أَشْكَالِهَا أَكْمِلْ ٱلرُّسُومَ ٱلتَّالِيَةَ:

التّعليمة4-3: أَرْسُمُ مُسْتَطِيلاً بُعْدَاهُ 4 صم و 3 صم

معـ4

www.najahni.tn

السّند 5 لِتَزْيِينِ أَرْضِيَّةِ ٱلْمَمَرَّاتِ وَٱلأَرْوِقَةِ اِرْتَأَتِ ٱللَّجْنَةُ شِرَاءَ **17** أَصِيصًا بـ **50** د وَمَجْمُوعَةٍ مُتَنَوِّعَةٍ مِنَ ٱلْبُذُورِ وَٱلأَزْهَارِ ثَمَنُهَا يَقِلُّ عَنِ ثَمَنِ ٱلأُصُصِ بِـ**12** د.

التعليمة 5-1: أَطْرَحُ سُؤَالاً مُنَاسِبًا لِهَذِهِ ٱلْوَضْعِيَّةِ يَتَطَلَّبُ حَلَّهُ إِنْجَازَ عَمَلِيَّتَيْنِ:

ٱلسُّؤَالْ: .....

ٱلإِجَابَة: .....

.....

.....

.....

.....

معـ5أ

معـ5ب

مستويات التَّملّك	معايير الحدّ الأدنى					معيار التَّميّز	
	معـ1	معـ2أ	معـ2ب	معـ3	معـ4	معـ5أ	معـ5ب
---	0	0	0	0	0	2	1.5
--+	1	1-0.5-1.5	1	1	1		3
-++	2	2	2	2	2		
+++	3	3-2.5	3	3	3		5

www.najahni.tn

الإسم:..... اللَقب:.....	**تقييم إشهاديّ في نهاية الثّلاثي الثّاني** **الدّرجة الثانية/ السّنة الرّابعة** **مجال العلوم: النّشاط:رياضيات2**	العدد:

www.najahni.tn

معـ2هـ

التعليمة 8: أَكْتُبُ مِنَ ٱلنَّصِّ:

➢ مَا يَدُلُّ عَلَى سُوءِ تَصَرُّفِ ٱلْقَائِدِ فِي سَاحَةِ ٱلْمَعْرَكَةِ:

.....

➢ مَا يُفِيدُ أَنَّ ٱلْقَائِدَ اِسْتَفَادَ مِنْ عِبْرَةِ ٱلنَّمْلَةِ.

.....

➢ مَا يُفِيدُ أَنَّ ٱلْقَائِدَ اِخْتَارَ ٱلْعُزْلَةَ وَ ٱلإِنْزِوَاءْ.

.....

التعليمة 10: كَيْفَ سَتَتَصَرَّفُ لَوْ كُنْتَ مَكَانَ ٱلْقَائِدِ؟

.....

.....

معـ3ب

مَا رَأْيُكَ فِي سُلُوكِ ٱلنَّمَلَةِ؟

.....

.....

مستويات التَمَلّك	معايير الحدّ الأدنى								معايير التَميّز	
	معـ1أ	معـ1ب	معـ1ج	معـ2أ	معـ2ب	معـ2ج	معـ2د	معـ2هـ	معـ3أ	معـ3ب
---	0	0	0	0	0	0	0	0		1.5
--+	0.5	0.5	0.5	0.5	-1-0.5 1.5	1	0.5	0.5	2	3
-++	1	1	1	1	2	2	1	1		
+++	1.5	1.5	1.5	1.5	3-2.5	3	1.5	1.5	5	

www.najahni.tn

الكفاية المستهدفة:	– يحلّ مسائل ب : – توظيف الجمع و الطّرح و الضّرب في إطار الأعداد و وحدات القيس المدروسة /رسم كل من المستطيل و المربّع

السّند 1 بِمُنَاسَبَةِ عِيدِ ٱلأُمَّهَاتِ اِتَّفَقَ ٱلإِخْوَةُ أَحْمَدُ وَزَيْنَبُ وَيَاسِينُ عَلَى إِقَامَةِ حَفْلٍ لأُمِّهِمْ فَقَدَّمَ كُلُّ وَاحِدٍ مُدَّخَرَاتِهِ لِشِرَاءِ هَدَايَا لِلأُمِّ.

مُدَّخَرَاتُ زَيْنَبَ	مُدَّخَرَاتُ أَحْمَدَ	مُدَّخَرَاتُ يَاسِينَ
.....مي	83500 مي	54000 مي

معـ3

التعليمة1–1: أَحْسُبُ ٱلْمَبْلَغَ ٱلَّذِي تَمْلِكُهُ زَيْنَبُ

التعليمة1–2: أُمَثِّلُ ٱلْمَبْلَغَ ٱلَّذِي يَمْلِكُهُ أَحْمَدُ بِأَقَلِّ عَدَدٍ مِنَ ٱلْقِطَعِ وَٱلأَوْرَاقِ ٱلْمَالِيَّةِ.

التعليمة1–3:أُكْمِلُ تَمْثِيلَ ٱلْمَبْلَغِ الَّذِي يَمْلِكُهُ يَاسِينْ

السّند 2 سَاهَمَتْ زَيْنَبُ بِشِرَاءِ عُلْبَتَيْ تَجْمِيلٍ بِـ 27500 د الْوَاحِدَةَ وَ أَسْوِرَةٍ بِـ 13د وَاقْتَنَى أَحْمَدُ قَارُورَتَيْ عِطْرٍ بِـ 20500 مي الوَاحِدَةَ أَمَّا يَاسِينُ فَقَدِ اخْتَارَ ثَلاَثَ لَوْحَات جَمِيلَةٍ لِتَزْيِينِ غُرْفَةِ ٱلأُمِّ ثَمَنُ ٱلْوَاحِدَةِ مِنْهَا 15500 مي.

معـ1

التعليمة2–1: أَحْسُبُ ثَمَنَ عُلْبَتَيْ ٱلتَّجْمِيلِ بالمي:

.....

التعليمة2–2: أَحْسُبُ ٱلْمَبْلَغَ ٱلْمُتَبَقِّيَ لِزَيْنَبَ:

.....

معـ2أ

www.najahni.tn

معـ2ب

التعليمة2-3: أَحْسُبُ ثَمَنَ قَارُورَتَيْ الْعِطرِ.

.....

التّعليمة2-4:أَحْسُبُ ٱلْمَبْلَغَ ٱلْمُتَبَقِّيَ لأَحْمَدَ

.....

التّعليمة2-5: أَحْسُبُ ثَمَنَ ٱللَّوْحَاتِ

.....

التّعليمة2-6:أُحْسُبُ الْمَبْلَغَ الْمُتَبَقّي لِيَاسِين.

.....

السّند3 عَلِمَ ٱلأَبُ بِمَوْضُوعِ ٱلاِحْتِفَالِ فَسَاهَمَ مَعَ أَبْنَائِهِ بِمَبْلَغٍ مِنَ ٱلْمَالِ فَاسْتَطَاعُوا بِذَلِكَ شِرَاءَ خَاتَمٍ ذَهَبِيٍّ جَمِيلٍ لِلأُمِّ بـ 250 د

معـ5أ

التعليمة3-1: أَطْرُحُ سُؤَالاً مُنَاسِبًا يَتَطَلَّبُ حَلَّهُ إِنْجَازَ عَمَلِيَتَيْنِ:

.....

التّعليمة3-2:أُجِيبُ عَنِ ٱلسُّؤَالِ الَّذِي طَرَحْتُهُ.

.....

.....

معـ5ب

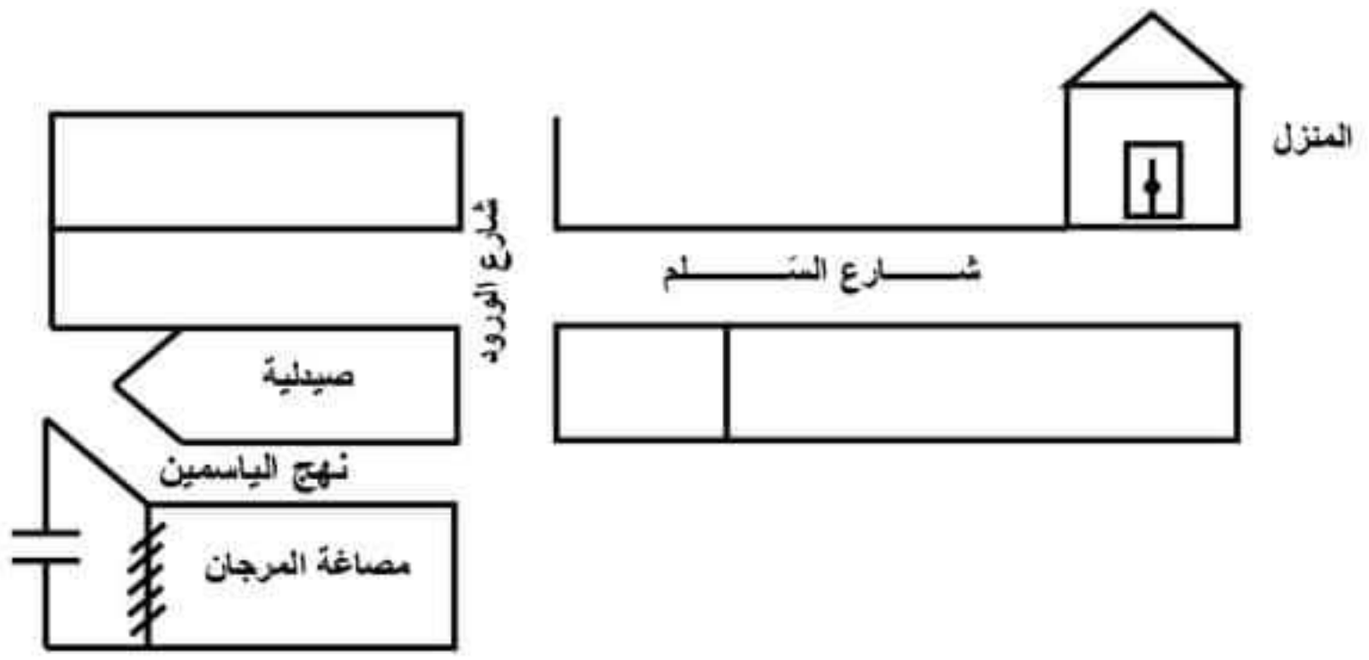

السّند4 لِلذَّهَابِ إِلَى بَائِعِ ٱلْمُجَوْهَرَاتِ سَلَكَ ٱلأَبُ وَ ٱلأَبْنَاءُ ٱلشَّوَارِعَ ٱلتَّالِيَةَ:

التّعليمة4-1:أُلَوِّنُ بِٱلأَحْمَرِ مُسْتَقِيمَيْنِ مُتَوَازِيَيْنِ.

التّعليمة4-2: أُلَوِّنُ بِٱلأَخْضَرِ مُسْتَقِيمَيْنِ مُتَعَامِدَيْنِ.

التّعليمة4-3: أُلَوِّنُ بِٱلأَزْرَقِ مُضَلَّعًا لَهُ أَرْبَعَةُ أَضْلاَعٍ مُتَقَايِسَةٌ.

السّند5: لِتَغْلِيفِ ٱلْهَدَايَا اِقْتَرَحَ عَلَيْنَا كُتُبِيٌّ وَرَقًا عَلَى شَكْلِ مُرَبَّعَاتٍ وَمُسْتَطِيلاَتٍ تُحِيطُ بِهَا سَقَائِفُ.

معـ4أ

ٱلنَّوْعُ ٱلأَوَّلُ: لِتَغْلِيفِ ٱللَّوْحَةِ عَلَى شَكْلِ مُسْتَطِيلٍ قَيْسُ طُولِهِ 60 صم وَقَيْسُ عَرْضِهِ 50 صم

www.najahni.tn

ٱلنَّوْعُ ٱلثَّانِي: لِتَغْلِيفِ قَارُورَتَيْ ٱلْعِطْرِ عَلَى شَكْلِ مُرَبَّعٍ قَيْسُ ضِلْعِهِ 40 صم

ٱلنَّوْعُ ٱلثَّالث: لِتَغْلِيفِ عُلْبَةِ تَجْمِيلٍ عَلَى شَكْلِ مُسْتَطِيلٍ قَيْسُ بُعْدَيْهِ 30 صم و 50 صم

التّعليمة5-1: أُعَوِّضُ كُلَّ 10 صم مِنَ ٱلْوَرَقِ بِـ1 صم لِـ:

1)أَرْسُمُ ٱلْوَرَقَ ٱلْخَاصَّ بِتَغْلِيفِ ٱللَّوْحَةِ

2)أَرْسُمُ ٱلْوَرَقَ ٱلْخَاصَّ بِتَغْلِيفِ قَارُورَتَيْ ٱلْعِطْرِ

3) أَرْسُمُ ٱلْوَرَقَ ٱلْخَاصَّ بِتَغْلِيفِ عُلْبَةِ ٱلتَّجْمِيلِ

مستويات التّملّك	معايير الحدّ الأدنى						معيار التّميّز	
	مع1	مع2أ	مع2ب	مع3	مع4أ	مع4ب	مع5أ	مع5ب
---	0	0	0	0	0	0		1.5
--+	1	1	1	1	0.5	0.5		
-++	2	2	2	2	1	1	2	3
+++	3	3	3	3	1.5	1.5	5	

www.najahni.tn

الإسم:..... اللَقب:.....	**تقييم إشهاديّ في نهاية الثّلاثي الثّاني** **الدّرجة الثانية/ السّنة الرّابعة** **مجال العلوم: النّشاط:رياضيات3**	العدد:

www.najahni.tn

الكفاية المستهدفة:	- يحلّ مسائل ب : – توظيف ٱلجمع و ٱلطّرح و ٱلضّرب في إطار ٱلأعداد و وحدات ٱلقيس ٱلمدروسة /رسم كل من ٱلمستطيل و ٱلمربّع
معـ2أ	السّند 1 بِمُنَاسَبَةِ ٱلِيَوْمِ ٱلْوَطَنِيِّ لِحِمَايَةِ ٱلْبِيئَةِ قَامَتْ لَجْنَةُ ٱلْحَيِّ بِتَهْيِئَةِ حَدِيقَةِ ٱلْحَيِّ فَصَرَفَتْ 210 د فِي إِعْدَادِ ٱلأَحْوَاضِ وَ تَمَّ تَرْكِيزُ مَرْصُوفَاتٍ ثَمَنُهَا يَفُوقُ كُلْفَةَ ٱلأَحْوَاضِ بِـ 54500 مِي . كَمَا نُصِبَتْ بِٱلْحَدِيقَةِ مَقَاعِدُ يَزِيدُ ثَمَنُهَا بِـ 165500 مِي عَنْ كُلْفَةِ ٱلأَحْوَاضِ وَ ٱلْمَرْصُوفَاتِ مَعًا . التّعليمة 1–1: أَبْحَثُ عَنْ ثَمَنِ ٱلْمَرْصُوفَاتِ بِٱلمِي ..... التّعليمة 1–2. أَبْحَثُ عَنْ كُلْفَةِ إِعْدَادِ ٱلأَحْوَاضِ وَ ٱلْمَرْصُوفَاتِ مَعًا ..... التّعليمة 1–3: أَبْحَثُ عَنْ ثَمَنِ ٱلْمَقَاعِدِ بِٱلمِي ..... التّعليمة 1–4: أَبْحَثُ عَنِ ٱلْفَارِقِ بَيْنَ ثَمَنِ ٱلْمَرْصُوفَاتِ وَ ٱلْمَقَاعِدِ .....
معـ2ب	السند 2 : صَمَّمَ أَحَدُ أَفْرَادِ ٱللَّجْنَةِ ٱلأَحْوَاضَ عَلَى شَكْلِ مُسْتَطِيلاَتٍ وَ مُرَبَّعَاتِ التّعليمة 2–1:أُتَمِّمُ رَسْمَ مَا يَلِي لأَحْصُلَ عَلَى مُسْتَطِيلٍ ثُمَّ عَلَى مُرَبَّعٍ **********رسم**********
معـ4	التّعليمية 2–2: أرسم ❖ ~~الْمُسْتَقِيمَ ٱلْعَمُودِيَّ عَلَى (س) وَ ٱلْمَارَّ مِنْ "ب"~~ ❖ ٱلْمُسْتَقِيمَ ٱلْمَارَّ مِنْ "أ" وَ "ب" ❖ أُحَدِّدُ نَوْعَ ٱلشَّكْلِ ٱلَّذِي تَحَصَّلْتُ عَلَيْهِ **********رسم**********

www.najahni.tn

التّعليمة 3-3: أَبْحَثُ عَنْ ثَمَنِ شِرَاءِ ٱلْحَاوِيَةِ ٱلْوَاحِدَةِ مِنَ ٱلْحَجْمِ ٱلصَّغِيرِ إِذَا كَانَ يَقِلُّ عَنْ ثَمَنِ ٱلْحَاوِيَةِ مِنَ ٱلْحَجْمِ ٱلْمُتَوَسِّطِ بِ **600** مي

معـ2ب

.....

التّعليمة 3-4: أَبْحَثُ عَنْ ثَمَنِ شِرَاءِ الْحَاوِيَاتِ مِنَ الْحَجْمِ الْكَبِيرِ

.....

معـ1أ

التّعليمة 3-5: أَبْحَثُ عَنْ ثَمَنِ شِرَاءِ ٱلْحَاوِيَاتِ مِنَ ٱلْحَجْمِ ٱلْمُتَوَسِّطِ

.....

التّعليمة 3-6: أَبْحَثُ عَنْ ثَمَنِ شِرَاءِ ٱلْحَاوِيَاتِ مِنَ ٱلْحَجْمِ ٱلصَّغِيرِ

معـ2ج

.....

السّند 4 : قَرَّرَتْ لَجْنَةُ ٱلْحَيِّ أَنْ تُعِدَّ لاَفِتَاتٍ تَوْعَوِيَّةٍ فَاتَّفَقَتْ مَعَ ٱلنَّجَّارِ عَلَى إِعْدَادِ **14** لَوْحَةً بِحِسَابِ **1800** مِي ٱلْوَاحِدَةُ وَ مَعَ ٱلْخَطَّاطِ لِكِتَابَتِهَا وَ تَزْيِينِهَا كُلْفَتُهَا بَلَغَتْ **74200** مي

التعليميّة 4-1: أَطْرَحُ سُؤَالاً يَتَطَلَّبُ حَلُّهُ إِنْجَازَ عَمَلِيَّتَيْنِ

السؤال:.....

التّعليمة 4-2: أُجِيبُ عَنِ ٱلسُّؤَالِ:

.....

.....

.....

.....

معـ5أ

مستويات ٱلتّملّك	معايير ٱلحدّ ٱلأدنى						معيار ٱلتّميّز	
	معـ1	معـ2أ	معـ ب	معـ2ج	معـ 3	معـ 4	معـ 5 أ	معـ 5 ب
---	0	0	0	0	0	0	2	1.5
+--	1	0.5	0.5	1	0.5-1 1.5	1		3
-++	2	1	1	2	2	2		
+++	3	1.5	1.5	3	3-2.5	3	5	

معـ5ب

www.najahni.tn

الإسم:..... اللَقب:.....	**تقييم إشهاديّ في نهاية الثّلاثي الثّاني** **الدّرجة الثانية/ السّنة الرّابعة** **مجال العلوم: النّشاط:إيقاظ علمي1**	العدد:

الكفاية المستهدفة:	يحلّ وضعيات تتّصل بـ: – وظيفتي التّنقّل و التّغذية / المادّة (الهواء ، قيس، الكتل)
معـ1أ	السّند1: يَالَهُ مِنْ خَبَرٍ سَارٍّ! زِيَارَةٌ إِلَى دَارِ ٱلأَيْتَامِ! نَظَرَ تَلاَمِيذُ ٱلسَّنَةِ ٱلرَّابِعَةِ(أ) إِلَى بَعْضِهِمِ ٱلْبَعْضِ مُهَنِّئِينَ لَقَدْ تَمَّ اِنْتِخَابُ ٱلْمَشْرُوعِ ٱلَّذِي صَوَّتُوا لَهُ عَدِيدَ ٱلْمَرَّاتِ، وَفِي ٱلْيَوْمِ ٱلْمَوْعُودِ وَقَفُوا أَمَامَ بَابِ ٱلْمَدْرَسَةِ يَنْتَظِرُونَ قُدُومَ ٱلْحَافِلَةِ غَيرَ عَابِئِينَ بِٱلرِّيَاحِ ٱلْقَوِيَّةِ وَلاَ بِٱلأَدْخِنَةِ ٱلَّتِي تَنْفُثُهَا وَسَائِلُ ٱلنَّقْلِ. التّعليمة1–1: أَكْتُبُ :"صَوَابْ" أَوْ" خَطَأْ" ➢ ٱلْهَوَاءُ مَوْجُودٌ فِي ٱلْجَوِّ ٱلْمُحِيطِ بِٱلأَرْضِ ➢ ٱلْهَوَاءُ غَازٌ مَرِنٌ عَدِيمُ ٱللَّوْنِ ➢ ٱلْهَوَاءُ لاَ يُوجَدُ فِي ٱلأَوَانِي ٱلْفَارِغَةِ التّعليمة1–2: أُسَطِّرُ ٱلإِفَادَةَ ٱلصَّحِيحَةَ ○ ٱلْهَوَاءُ لاَ يُسَاعِدُ عَلَى الإِحْتِرَاقِ ○ ٱلْهَوَاءُ ٱلْمُلَوَّثُ قَابِلٌ لِلاِنْضِغَاطِ ○ ٱلْهَوَاءُ ٱلْمُلَوَّثُ لاَ يَحْجُبُ جُزْءًا مِنْ أَشِعَّةِ ٱلشَّمْسِ
معـ1ب	السّند2: وَصَلَ ٱلأَطْفَالُ وَ ٱلْمُعَلِّمَةُ إِلَى دَارِ ٱلأَيْتَامِ فَرَحَّبَ بِهِمِ ٱلإِطَارُ ٱلْعَامِلُ هُنَاكَ بِحَفَاوَةٍ وَقَادَتْهُمِ ٱلْمُدِيرَةُ إِلَى فَضَاءٍ فَسِيحٍ عُلِّقَتْ عَلَى جُدُرَانِهِ لاَفِتَاتٌ عَدِيدَةٌ وَرُسُومٌ أَنْجَزَهَا ٱلأَيْتَامُ بِمَهَارَةٍ. التّعليمة2–1: أُصَنِّفُ ٱللاَّفِتَاتِ • صِيَانَةُ مُحَرِّكَاتِ وَسَائِلِ ٱلنَّقْلِ • أَدْخِنَةُ ٱلْمَصَانِعِ • حِمَايَةُ ٱلْمَنَاطِقِ ٱلْخَضْرَاءِ وَتَوْسِيعِ مِسَاحَاتِهَا

www.najahni.tn

- إِشْعَالُ ٱلنَّارِ فِي ٱلْغَابَاتِ
- تَرْكِيزُ ٱلْمَصَانِعِ بَعِيدًا عَنِ ٱلْمَنَاطِقِ ٱلسَّكَنِيَّةِ
- تَرَاكُمِ ٱلأَوْسَاخِ

مَصَادِرٌ لِلْهَوَاءِ ٱلْمَلَوَّثِ	ٱلْحُلُولْ
▪ ..... ▪ ..... ▪	▪ ..... ▪ ..... ▪ .....

معـ1ج

التّعليمة2-2: أَقْرَأُ ٱللاَّفِتَاتِ وَ أُعَلِّلُ

ٱلْحِصَانُ يَعْدُو

ٱلتَّعْلِيل: .....

ٱلْحَمَامَةُ تَطِيرُ

التّعليل: .....

معـ2أ

ٱلنَّعَامَةُ لاَ تَطِيرُ

التّعليل: .....

التّعليمة2-3: أَشْطُبُ ٱلْخَطَأَ

ٱلسَّمَكَةُ تَسْبَحُ لأَنَّ:

معـ3

لَهَا زَعَانِفٌ- لَهَا حَرَاشِفَ- شَكْلَ جِسْمِهَا مَخْرُوطِيٌّ- وَزْنَهَا خَفِيفٌ

التّعليمة2-5: هَلِ ٱلْمِيزَانُ فِي حَالَةِ تَوَازُنٍ؟ أُعَلِّلُ إِجَابَتِي

معـ2ب

أ) صُورَة مِيزَانٍ بِهِ أَوْزَانٌ **********

www.najahni.tn

ب) صُورَة مِيزَانٍ **********

السّند3: وَاصَلَ ٱلتَّلاَمِيذُ جَوْلَتَهُمْ فِي دَارِ ٱلأَيْتَامِ فَٱطَّلَعُوا عَلَى سَيْرِ ٱلْعَمَلِ بِٱلْمُؤَسَّسَةِ وَمُخْتَلَفِ ٱلأَنْشِطَةِ الَّتِي يُمَارِسُهَا ٱلْمُقِيمِونَ هُنَاكَ وَأُعْجِبُوا بِفَضَاءَاتِ ٱلتَّرْفِيهِ وَ ٱلتَّثْقِيفِ كَمَا لَفَتَتَ انْتِبَاهَهُمْ مُكَوِّنَاتُ ٱلْوَجَبَاتِ ٱلْغِذَائِيَّةِ ٱلْمُقَدَّمَةِ وَٱلنَّصَائِحِ ٱلْمُسْدَاةِ إِلَى ٱلأَطْفَالِ ٱلصِّغَارِ حَتَّى يَضْمَنُوا لَهُمُ ٱلصِحَّةَ وَٱلسَّلاَمَةَ.

<u>التعليمة3-1:</u> أَضَعُ ٱلأَسْمَاءَ فِي مَوَاقِعِهَا:

ٱلأَنْيَابِ- ٱلْقَوَاطِعِ- ٱلأَضْرَاسِ

○ يُقَطِّعُ ٱلطِّفْلُ ٱلْخُبْزَ بِـ.....وَ يُمَزِّقُ ٱللَّحْمَ بِـ.....

وَيَطْحَنُ ٱلطَّعَامَ بِـ..... .

التّعليمة3-2:بِٱلأَمْسِ تَنَاوَلَ ٱلأَطْفَالُ خُبْزًا وَلَحْمًا وَمَرَقًا وَسَلْطَةً وَبُرْتُقَالاً.

➢ هَلْ أَنَّ هَذِهِ ٱلْوَجْبَةَ مُتَوَازِنَةٌ ؟

➢ أُعَلِّلُ إِجَابَتِي

معد1

.....

.....

.....

<u>التّعليمة3-4:</u> أُصْلِحُ ٱلْخَطَأَ إِنْ وُجِدَ.

❖ ٱلْمُوَاظَبَةُ عَلَى نَظَافَةِ ٱلأَسْنَانِ تَحْمِيهَا مِنَ ٱلتَّسَوُّسِ.

➢ .....

❖ تَتَحَوَّلُ ٱلأَغْذِيَةُ أَثْنَاءَ ٱلْهَضْمِ إِلَى مَوَادَّ ذَائِبَةٍ فِي ٱلْمَاءِ

➢ .....

معد2ب

❖ يَتِمُّ ٱمْتِصَاصُ ٱلأَغْذِيَةِ ٱلذَّائِبَةِ مِنْ طَرَفِ ٱلأَوْعِيَةِ ٱلدَّمَوِيَّةِ ٱلْمَوْجُودَةِ فِي ٱلأَمْعَاءِ ٱلْغَلِيظَةِ.

➢ .....

معد3

www.najahni.tn

مستويات التَملّك	معايير الحدّ الأدنى						معيار التَميّز
	مع1أ	مع1ب	مع1ج	مع1د	مع2أ	مع2ب	مع3
---	0	0	0	0	0	0	1 2 3 4
--+	0.5	0.5	1.5-0.5	1	1	1	
-++	1	1	2	2	2	2	
+++	1.5	1.5	3-2.5	3	3	3	5

www.najahni.tn

الإسم:..... اللَقب:.....	**تقييم إشهاديّ في نهاية الثّلاثي الثّاني** **الدّرجة الثانية/ السّنة الرّابعة** **مجال اللّغات: النّشاط:قراءة2**	العدد:

الكفاية المستهدفة:	- يقرأ النّصَ و يحدّد العلاقات بين الأحداث و الشّخصيات

معـ1أ

معـ1ب

معـ1ج

معـ2أ

فرحـــــة

يَقْتَرِبُ ٱلْعِيدُ فَتَزْدَادُ هُمُومُ أَبَوَيَّ كَيْفَ يُوَفِّرَانِ لَنَا نَحْنُ ٱلصِّغَارُ خَرُوفَ ٱلْعِيدِ وَنَفَقَاتِهِ، لَقَدْ اكْتَشَفْنَا فِي ٱلأَعْيَادِ ٱلسَّابِقَةِ أَنَّ أَبِي يَسْتَدِينُ مِنْ أَصْدِقَائِهِ أَمَّا أُمِّي فَكَانَتْ تُضْطَرُّ إِلَى بَيْعِ بَعْضِ حُلِيِّهَا فِي ٱلسُّوقِ كُلُّ ذَلِكَ لِنَسْعَدَ كَبَقِيَّةِ ٱلأَطْفَالِ. كُنَّا نَشْعُرُ بِأَلَمٍ كَبِيرٍ لأَنَّ ذَلِكَ يَتَكَرَّرُ مَعَ كُلِّ عِيدٍ.

دَعَوْنَا مَجْلِسَ ٱلْعَائِلَةِ لِلإِنْعِقَادِ. قَالَ مَحْمُودٌ وَ هُوَ أَكْبَرُنَا سِنًّا:" قَدْ قَرَّرْنَا نَحْنُ أَبْنَاءُ هَذِهِ ٱلْعَائِلَةِ ٱلطَّيِّبَةِ أَنْ نُسَاهِمَ مَعَكُمْ فِي مَصَارِيفِ ٱلْعِيدِ. حَاوَلَ أَبَوَايَ ٱلإِعْتِرَاضَ غَيْرَ أَنَّنِي تَدَخَّلْتُ :" مِنْ حَقِّنَا أَنْ نُسَاهِمَ بِقِسْطِنَا فِي سَعَادَةِ هَذَا ٱلْبَيْتِ"، ثُمَّ قَالَتْ صَغِيرَتُنَا نُهَى :" اِسْتَعِدًّا لِلْمُفَاجَأَةِ". وَأَخْرَجْنَا صَنَادِيقَ ٱلتَّوْفِيرِ ٱلصَّغِيرَةَ مَرْفُوعَةً فَوْقَ ٱلأَيْدِي... وَكَمْ فَرِحْنَا عِنْدَمَا رَأَيْنَاهُمَا يَبْتَسِمَانِ؟... وَكَانَتْ بَعْضُ دُمُوعِ ٱلْفَرَحِ فَوْقَ خُدُودِنَا جَمِيعًا. عبد الإله رؤوف (بتصرف)

المزمار عـ24ـدد سنة 1979

<u>التعليمة 1:</u> أَرْبِطُ ٱلْحَدَثَ بِالشَّخْصِيَّةِ ٱلْمُنَاسِبَةِ:

❖ ٱلإِخْوَةُ	❖	❖ اِقْتِرَاحُ تَجْمِيعِ ٱلْمَالِ
❖ ٱلأَب وَٱلأُمُّ	❖	❖ ٱلإِعْتِرَاضُ عَنِ ٱلْفِكْرَةِ
❖ سَلِيمٌ	❖	❖ تَقْدِيمُ ٱلْمُدَّخَرَاتِ

www.najahni.tn

الإسم:..... اللَقب:.....	**تقييم إشهاديّ في نهاية الثّلاثي الثّاني** **الدّرجة الثانية/ السّنة الرّابعة** **مجال العلوم: النّشاط:إيقاظ علمي2**	العدد:

www.najahni.tn

الكفاية المستهدفة:	يحلّ وضعيات تتّصل بـ: – وظيفتي التّنقّل و التّغذية / المادّة (الهواء، قيس، الكتل)

السّند1: بِمُنَاسَبَةِ حُلُولِ فَصْلِ ٱلرَّبِيعِ ٱتَّفَقَ أَفْرَادُ ٱلأُسْرَةِ عَلَى قَضَاءِ يَوْمٍ مُمْتِعٍ فِي ٱلْغَابَةِ فَأَعَدَّتِ ٱلأُمُّ أَغْذِيَةً مُتَنَوِّعَةً: خُبْزًا– سَلْطَةً– سَمَكًا مَشْوِيًّا– جُبْنًا– مُرَطِّبَاتٍ– إِجَّاصًا.

التّعليمة1–1: أُصَنِّفُ ٱلأَغْذِيَةَ ٱلَّتِي أَعَدَّتْهَا ٱلأُمُّ وَأُكْمِلُ بِمِثَالٍ: معـ1أ

أَغْذِيَةٌ لِلنُّمُوِّ	أَغْذِيَةُ ٱلطَّاقَةِ	أَغْذِيَةٌ لِلْوِقَايَةِ
➢ ..... ➢	➢ ..... ➢	➢ ..... ➢ .....

التّعليمة1–2: أَثْنَاءَ ٱلْغَدَاءِ تَنَاوَلَتْ شَذَى خُبْزًا وَسَمَكًا مَشْوِيًّا وَقِطْعَةَ جُبْنٍ.

هَلِ ٱلْوَجْبَةُ ٱلَّتِي تَنَاوَلَتْهَا شَذَى مُتَوَازِنَةٌ ؟أَجْعَلُهَا مُتَوَازِنَةً إِنْ لَمْ تَكُنْ كَذَلِكَ.

.....

.....

.....

معـ2ب

السّند2: أَثْنَاءَ ٱلتَّجْوَالِ بَقِيَ مُرَادٌ يُلاَحِظُ أَرْنَبًا يَتَنَاوَلُ عُشْبًا فَسَأَلَ أُخْتَهُ عَنْ مَصِيرِ ٱلْغِذَاءِ دَاخِلَ جِسْمِ الأَرْنَبِ فَأَخَذَتْ تُعَدِّدُ لَهُ أَجْزَاءَ الأُنْبُوبِ ٱلْهَضْمِيِّ مُرَتَّبَةً.

التّعليمة2–1: أُكَمِّلُ تَرْتِيبَ أَجْزَاءِ ٱلأُنْبُوبِ ٱلْهَضْمِيِّ

شَرَجٌ– أَمْعَاءٌ دَقِيقَةٌ– مَعِدَةٌ– فَمٌ– أَمْعَاءٌ غَلِيظَةٌ– مَرِيءٌ– بُلْعُومٌ.

1) فَمٌ 2) .....3) .....4) .....5)

.....6) ..... 7) ..... .

معـ1ب

www.najahni.tn

معـ3أ

التّعليمة2-2: أُصْلِحُ ٱلْخَطَأَ:

❖ ٱلْمَرِيءُ يَأْتِي بَعْدَ ٱلْفَمِ مُبَاشَرَةً.

.....

❖ ٱلأَمْعَاءُ ٱلْغَلِيظَةُ تَمْتَصُّ ٱلْمَوَادَ ٱلنَّاتِجَةَ عَنِ ٱلْهَضْمِ وَتُمَرِّرُهَا إِلَى ٱلدَّمِ.

.....

السّند3:مَا إِنْ أَحَسَّ ٱلأَرْنَبُ بِوُجُودِ ٱلطِّفْلَيْنِ حَتَّى قَفَزَ هَارِبًا وَ بِفِرَارِهِ ذُعِرَتْ حَمَامَاتٌ كَانَتْ قَدْ حَطَّتْ بِٱلْقُرْبِ مِنْهُ فَصَفَّقَتْ بِأَجْنِحَتِهَا وَطَارَتْ.

التّعليمة3-1: أَرْبُطُ بِسَهْمٍ مَا يُنَاسِبُ كُلاًّ مِنَ ٱلأَرْنَبِ وَٱلْحَمَامَةِ لِيَتَمَكَّنَا مِنَ ٱلتَّنَقُّلِ.

- ٱلْحَمَامَةُ • • قُوَّةُ عَضَلاَتِ ٱلْفَخِذِ
- ٱلأَرْنَبُ • • قُوَّةُ عَضَلاَتِ ٱلصَّدْرِ

معـ1ج

التّعليمة3-2: لِمَاذَا لاَ تَطِيرُ ٱلنَّعَامَةُ ؟

.....

السّند4: تَمَدَّدَ أَفْرَادُ ٱلأُسْرَةِ تَحْتَ ظِلاَلِ شَجَرَةٍ كَثِيفَةِ ٱلأَوْرَاقِ لأَخْذِ نَصِيبٍ مِنَ ٱلرَّاحَةِ فَقَالَتْ رَانِيَةُ:" مَا أَزْكَى هَذِهِ ٱلرَّائِحَةَ. رَائِحَةَ زُهُورٍ عَبِقَةٍ! ".

التّعليمة4-1: مَا ٱلَّذِي سَاعَدَ عَلَى وُصُولِ رَائِحَةِ ٱلزُّهُورِ إِلَى أَنْفِ رَانِيَةَ ؟

عَمَّ يَدُلُّ ذَلِكَ ؟..... معـ2أ

.....

التّعليمة4-2: أُصْلِحُ ٱلْخَطَأَ:

❖ ٱلْهَوَاءُ جِسْمٌ غَازِيٌّ وَشَفَّافٌ لاَ تُدْرِكُهُ حَوَاسُّنَا.

.....

❖ لَيْسَ لِلْهَوَاءِ كُتْلَةٌ. معـ2أ

.....

❖ يُمْكِنُ نَقْلُ ٱلْهَوَاءِ مِنْ إِنَاءٍ إِلَى آخَرَ

.....

التّعليمة4-3: مَاهِيَ ٱلْوَسِيلَةُ ٱلَّتِي سَنَسْتَعْمِلُهَا لِقَيْسِ كُتْلَةِ ٱلْهَوَاءِ أَوْ أَيِّ جِسْمٍ؟

..... معـ3ب

معـ1ج

www.najahni.tn

التّعليمة4-4: أَكْتُبُ أَسْمَاءَ ٱلأَجْزَاءِ ٱلْمُشَارِ إِلَيْهَا بِسَهْمٍ

معد1

التّعليمة4-5: أَضَعُ ٱلْعَلاَمَةَ(×) أَمَامَ ٱلإِفَادَةِ ٱلصَّحِيحَةِ :

يَكُونُ ٱلْمِيزَانُ فِي حَالَةِ تَوَازُنٍ عِنْدَمَا:

معد1هـ

- تَكُونُ كَفَّتَاهُ فِي نَفْسِ ٱلْمُسْتَوَى
- تُشِيرُ ٱلإِبْرَةُ إِلَى ٱلصِّفْرِ
- تَكُونُ كُتْلَةُ ٱلْجِسْمِ "أ" >كُتْلَةِ ٱلْجِسْمِ"ب"

السّند5: فِي ٱلْمَسَاءِ أَخَذَ أَفْرَادُ ٱلْعَائِلَةِ يَحْزِمُونَ أَمْتِعَتَهُمْ لِلْعَوْدَةِ. فَأَسْرَعَتْ رَانِيَةُ بِٱلْفَضَلاَتِ وَهَمَّتْ بِإِلْقَائِهَا تَحْتَ شَجَرَةٍ قَرِيبَةٍ لَكِنَّ أُمَّهَا مَنَعَتْهَا مُعَاتِبَةً.

التّعليمة5-1: لِمَاذَا مَنَعَتِ ٱلأُمُّ اِبْنَتَهَا مِنْ رَمْيِ ٱلْفَضَلاَتِ فِي ٱلْغَابَةِ ؟

.....

التّعليمة5-2: أَذْكُرُ سُلُوكَيْنِ تُسَاهِمُ بِهِمَا فِي وِقَايَةِ ٱلْهَوَاءِ مِنَ ٱلتَّلَوُّثِ.

1) .....

2) .....

معد2أ

معد2ب

مستويات التّملّك	معايير الحدّ الأدنى							معيار التّميّز	
	معد1أ	معد1ب	معد1ج	معد1د	معد1هـ	معد2أ	معد2ب	معد3أ	معد3ب
---	0	0	0	0	0	0	0	1	1 2 3
--+	0.5-1-1.5	0.5-1-1.5	0.5	0.5	0.5	1	0.5	2	
-++	2	2	1	1	1	2	1		
+++	2.5-3	2.5-3	1.5	1.5	1.5	3	1.5	5	

www.najahni.tn

الإسم:..... اللَقب:.....	تقييم إشهاديّ في نهاية الثّلاثي الثّاني الدّرجة الثانية/ السّنة الرّابعة مجال العلوم: النّشاط:إيقاظ علمي3	العدد:

الكفاية المستهدفة: يحلّ وضعيات تتّصل بـ: – وظيفتي التّنقّل و التّغذية / المادّة (الهواء، قيس، الكتل)

السند1: أَبِي مُغْرَمٍ بِٱلصَّيْدِ. رَافَقْتُهُ فِي أَحَدِ ٱلْمَوَاسِمِ إِلَى ٱلْغَابَةِ. شَاهَدَ فَجْأَةً مَجْمُوعَةً مِنَ ٱلأَرَانِبِ فَصَوَّبَ نَحْوَهَا بُنْدُقِيَّتَهُ. فَفَرَّتْ هَارِبَةً

التعليمة1–1: أَرْبِطُ سَبَبَ تَنَقُّلِ ٱلأَرَانِبِ بِٱلتَّعْلِيلِ ٱلْمُنَاسِبِ:

تَنَقَّلَتِ ٱلأَرَانِبُ

لِتَرْعَى صِغَارَهَا | خَوْفًا مِنَ ٱلصَّيَادِ | لِلتَّكَاثُرِ

معـ1أ

السند 2: اِقْتَفَيْتُ آثَارَ ٱلأَرَانِبِ ٱلْفَارَّةِ وَأَخِيرًا وَجَدْتُ وَاحِدَةً جَمِيلَةً ذَاتَ فَرْوٍ أَبْيَضَ مُرَقَّطَةً قَدْ اخْتَبَأَتْ وَرَاءَ ٱلنَّبَاتَاتِ.

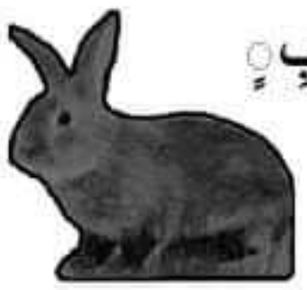

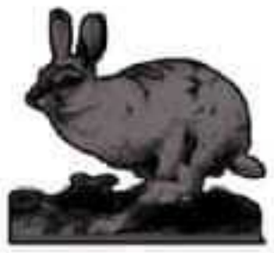

التعليمية 2–1:أَتَأَمَّلُ شَكْلَ ٱلْقَائِمَتَيْنِ ٱلْخَلْفِيَتَيْنِ لِلأَرَانِبِ وَأَكْتُبُ تَحْتَ كُلِّ وَضْعِيَّةٍ: قَفَزَ – تَوَقَّفَ

....

التعليمية2–2: شَاهَدْتُ وَأَبِي حَيَوَانَاتٍ مُخْتَلِفَةً. هَذِهِ بَعْضُهَا أُصَنِّفُهَا فِي ٱلْجَدْوَلِ بِوَضْعِ عَلاَمَةِ (×) فِي ٱلْخَانَةِ ٱلْمُنَاسِبَةِ.

معـ1ب

نَمَطُ تَنَقُّلِ / الْحَيَوَانِ	ٱلْقَفْزُ	ٱلزَّحْفُ	ٱلسِّبَاحَةُ
نِسْرٌ	.....	.....	.....
ثُعْبَانٌ	.....	.....	.....
دِلْفِينٌ	.....	.....	.....

معـ1ج

www.najahni.tn

السند 3: فِي ٱلْمَسَاءِ عُدْنَا إِلَى ٱلْبَيْتِ وَلَمْ يَكُنْ صَيدُ أَبِي وَفِيرًا. كَانَ بِٱلْجِرَابِ ٱلأَرْنَبُ ٱلْمُرَقَّطُ ٱلَّذِي وَجَدْتُهُ بَيْنَ ٱلأَعْشَابِ وَبَعْضَ طُيُورِ ٱلسَّمَّانِ.

التعليمة3-1: نَادَتْنِي أُمِّي لأُتَابِعَ عَمَلِيَّةَ تَنْظِيفِ ٱلأَرْنَبِ وَسَلْخِهَا فَسَاعَدَتْنِي عَلَى تَعَرُّفِ أَسْمَاءِ أَعْضَاءِ ٱلأُنْبُوبِ ٱلْهَضْمِيِّ لِلأَرْنَبِ.

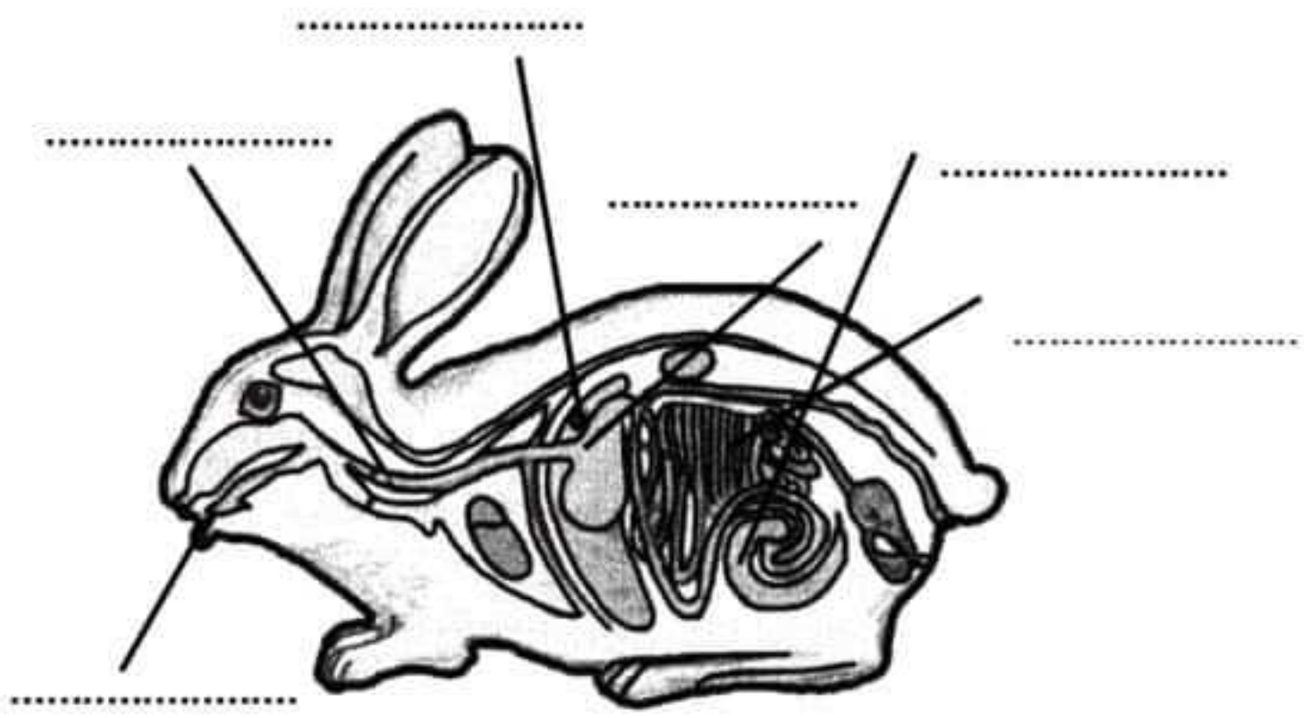

أ – أُكْمِلُ ٱلأَسْمَاءَ ٱلنَّاقِصَةَ فِي ٱلصُّورَةِ

معد1

التعليمة3-2 :

معد1هـ

رَتِّبْهَا حَسَبَ مَسَارِ ٱلْغِذَاءِ فِيهَا:

1	.....	2	.....	3	.....
4	.....	5	.....	6	.....

التعليمة3-4: أَكْتُبُ صَوَابٌ أَمْ خَطَأٌ

معد2أ

* يَقْضِمُ ٱلأَرْنَبُ غِذَاءَهُ بِقَوَاطِعَ حَادَّةٍ وَهَذِهِ ٱلْعَمَلِيَّةُ تُسَاعِدُهُ عَلَى ٱلْهَضْمِ
* فِي ٱلْمَعِدَةِ وَٱلأَمْعَاءِ ٱلدَّقِيقَةِ عُصَارَاتٌ تُسَاعِدُ فِي عَمَلِيَّةِ ٱلْهَضْمِ
* تَمُرُّ ٱلْفَضَلاَتُ إِلَى ٱلشَّرَجِ عَبْرَ ٱلأَمْعَاءِ ٱلْغَلِيظَةِ لِيَتَخَلَّصَ مِنْهَا ٱلْجِسْمُ

www.najahni.tn

السند4: خَرَجْتُ مِنَ ٱلْمَطْبَخِ فَاعْتَرَضَنِي أَبِي بِٱلْمَمَرِّ وَأَمَرَنِي بِغَسْلِ يَدَيَّ جَيِّدًا لأُسَاعِدَ أُمِّي. لِمَاذَا أَغْسِلُ يَدَيَّ؟ .....

لَقَدْ عَادَ أَبِي وَ فِي قُفَّتِهِ خُضَرٌ وَغِلاَلٌ وَ أَرُزٌّ وَبَيْضٌ وَخُبْزٌ وَسَمَكٌ.طَلَبَتْ مِنِّي ٱقْتِرَاحَ وَجْبَةِ ٱلْعَشَاءِ.

التّعليمة4-1:أُصَنِّفُ ٱلْمَوَادَ ٱلْغِذَائِيَّةَ ٱلْمَذْكُورَةَ فِي ٱلْجَدْوَلِ:

أَغْذِيَةُ نُمُوٍ	أَغْذِيَةُ طَاقَةٍ	أَغْذِيَةُ وِقَايَةٍ
.....	.....	.....
.....	.....	.....

معـ1و

التّعليمة4-2:أَقْتَرِحُ وَجْبَةً مُتَوَازِنَةً تَتَكَوَّنُ مِنْ ثَلاَثِ مُكَوِّنَاتٍ

السّند5: دَقَّ جَرَسُ ٱلْبَابِ إِنَّهُ ابْنُ عَمِّي يُرِيدُ أَنْ يَأْخُذَ مَنَابَهُمْ مِنَ ٱلسَّمَكِ طَلَبَ مِنِّي أَبِي إِحْضَارَ ٱلْمِيزَانِ لِيَزِنَ كُتْلَةَ سَمَكِ عَمِّي.

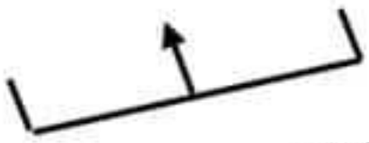

التّعليمة5-1:أَكْتُبُ فِي حَالَةِ تَوَازُنٍ/ فِي حَالَةِ عَدَمِ تَوَازُنٍ

الميزان :.....

التّعليمة 5-2: أَرْبِطُ ٱلْجِسْمَ بِٱلْوِحْدَةِ ٱلْمُنَاسِبَةِ لِقَيْسِ كُتْلَتِهِ.

- مُجَوْهَرَاتٌ ❖ ❖ بِٱلكغ
- كِيسُ سَمِيدٍ ❖ ❖ بِٱلْغرَامِ
- بُنْدُقٍ ❖ ❖ بِمُضَاعَفَاتِ ٱلْغرَام

السّند6: كُنَّا نَتَسَامَرُ فِي غُرْفَةِ ٱلْجُلُوسِ حَوْلَ ٱلتِّلْفَازِ فَشَعُرْتُ أَنَّ دَرَجَةَ ٱلْحَرَارَةِ فِيهَا أَكْثَرُ ٱرْتِفَاعًا مِنْ دَرَجَةِ ٱلْحَرَارَةِ فِي غُرْفَتِي لِمَاذَا ؟

معـ1ب

التّعليمة6-1:أَضَعُ ٱلْعَلاَمَةَ(×) أَمَامَ ٱلتَّعْلِيلِ ٱلْمُنَاسِبِ

اِرْتَفَعَتْ دَرَجَةُ ٱلْحَرَارَةِ لأَنَّ:

- ➢ ٱلْهَوَاءُ تَقَلَّصَ دَاخِلَ ٱلْغُرْفَةِ ☐
- ➢ ٱلْبَابُ مَفْتُوحٌ ☐
- ➢ حَرَارَةُ ٱلنَّارِ ٱلْمُنْبَعِثَةِ مِنْ مَوْقِدِ ٱلتَّدْفِئَةِ سَخَّنَتْ هَوَاءَ ٱلْغُرْفَةِ ☐

معـ1أ

معـ2ب

www.najahni.tn

مع3

التّعليمة6-2: أُصْلِحُ الْخَطَأَ

❖ اَلْهَوَاءُ اَلسَّاخِنُ أَثْقَلُ مِنَ اَلْهَوَاءِ اَلْبَارِدِ

.....

❖ لَيْسَ لِلْهَوَاءِ كُتْلَةٌ

.....

❖ اَلْهَوَاءُ اَلْبَارِدُ قَابِلٌ لِلإِنْتِشَارِ وَ اَلْهَوَاءُ اَلْحَارُّ غَيْرَ قَابِلٍ لِلإِنْتِشَارِ

.....

مستويات التّملّك	معايير الحدّ الأدنى								معيار التّميّز
	مع1أ	مع1ب	مع1ج	مع1د	مع1هـ	مع1و	مع2أ	مع2ب	مع3
---	0	0	0	0	0	0	0	0	1 2 3 4
--+	-0.5 -1 1.5	0.25	0.25	-0.5 1-1.5	-0.5 1-1.5	0.5	0.5	0.5	
-++	2	0.5	0.5	2	2	1	1	1	
+++	-2.5 3	0.75	0.75	2.5-3	2.5-3	1.5	1.5	1.5	5

www.najahni.tn

الإسم:..... اللَقب:.....	**تقييم إشهاديّ في نهاية الثّلاثي الثّاني** **الدّرجة الثانية/ السّنة الرّابعة** **مجال التّنشئة الإجتماعيّة: النّشاط:تربية إسلاميّة1**	العدد:

www.najahni.tn

الكفاية المستهدفة:	يتلو السّور المدروسة / يعدّد بعض مظاهر الإيمان بطاعة الرّسول / يستدلّ بآية قرآنيّة أو بحديث شريف في مواقف تتّصل بالمواضيع المدروسة

السّند 1: زَفَفْتُ خَبَرَ إِمْتِيَازِي فِي ٱلإِمْتِحَانَاتِ إِلَى أُمِّي فَبَهَرَهَا نَجَاحِي وَتَلَقَّتْنِي بَيْنَ ذِرَاعَيْهَا وَغَمَرَتْ وَجْهِي بِقُبُلاَتِهَا وَهْيَ تَقُولُ :"إِنَّ ٱلدَّرَّاجَةَ ٱلَّتِي وَعَدَكَ بِهَا أَبُوكَ شَيْءٌ صَغِيرٌ وَإِنَّكَ تَسْتَحِقُّ مَاهُوَ أَكْثَرُ مِنَ ٱلدَّرَّاجَةِ...

التّعليمة1-1: أَخْتَارُ مِمَّا يَلِي ٱلآيَةَ الَّتِي تُبَيِّنُ مَكَانَةَ ٱلْمُجْتَهِدِ فِي طَلَبِ ٱلْعِلَمِ عِنْدَ ٱللَّهِ سُبْحَانَهُ وَتَعَالَى وَأَضَعُهَا دَاخِلَ إِطَارٍ. معـ2أ

- ❖ وَقُلْ رَبِّ زِدْنِي عِلْمًا (طه 114)
- ❖ وَ ٱلْمُؤْمِنُونَ وَٱلْمُؤْمِنَاتِ بَعْضُهُمْ أَوْلِيَاءُ بَعْضٍ يَأْمُرُونَ بِٱلْمَعْرُوفِ وَيَنْهَونَ عَنِ ٱلْمُنْكَرِ(التّوبة 71)
- ❖ يَرْفَعُ ٱللَّهُ ٱلَّذِينَ آمَنُوا مِنْكُمْ وَٱلَّذِينَ أُوتُوا ٱلْعِلْمَ دَرَجَاتٍ وَ ٱللَّهُ بِمَا تَعْمَلُونَ خَبِيرُ(المجادلة 11)

التّعليمة1-2: أُسَطِّرُ ٱلسُّلُوكَ ٱلسَّلِيمَ

أُحِبُّ مَدْرَسَتِي فَـ:

- ▫ أُحَافِظُ عَلَى نَظَافَةِ ٱلْقَاعَاتِ وَ ٱلسَّاحَةِ وَٱلْحَدِيقَةِ و دَوْرَةِ ٱلْمِيَاهِ.
- ▫ خِلاَلَ ٱلرَّاحَاتِ أَتْرُكُ ٱلْحَنَفِيَّةَ مَفْتُوحَةً لِيَسْهُلَ عَلَى أَصْدِقَائِي اِسْتِعْمَالَهَا.
- ▫ عِنْدَ اِسْتِعْمَالِ ٱلْحَاسُوبِ أُحَرِّكُ ٱلْفَأْرَةَ بِصِفَةٍ عَشْوَائِيَّةٍ لأَكْتَشِفَ مَوَاقِعَ جَدِيدَةٍ.

التّعليمة1-3: أَكْتُبُ 3 سُلُوكَاتٍ أُعَبِّرُ بِهَا عَنْ مَحَبَّتِي لِمُعَلِّمَتِي. معـ1أ

.....

.....

.....

معـ2ب

www.najahni.tn

مع2ب

التعليمة 2: أضع (×) أَمَامَ ٱلْفِكْرَةِ ٱلرَّئِيسِيَّةِ لِهَذَا ٱلنَّصِّ:

- رَفْضُ ٱلأَبَوَيْنِ لِإِقْتِرَاحِ ٱلأَبْنَاءِ ☐
- مُسَاعَدَةُ ٱلأَبْنَاءِ فِي شِرَاءِ خَرُوفِ ٱلْعِيدِ ☐
- ٱلتَّخْطِيطُ مِنْ أَجْلِ شِرَاءِ خَرُوفِ ٱلْعِيدِ ☐

التعليمة 3: أَرْبِطُ كُلَّ شَخْصِيَّةٍ بِمَا يُنَاسِبُهَا.

ٱلإِقْنَاعُ ❖	❖ ٱلأَبُ وَ ٱلأُمُّ	❖ ٱلإِعْتِرَافُ بِالْجَمِيلِ
ٱلتَّضْحِيَّةُ ❖		❖ ٱلإِعْتِزَازُ
نُكْرَانُ ٱلْجَمِيلِ ❖	❖ ٱلأَطْفَالُ	❖ ٱلتَّعَاوُنُ

مع2ج

التعليمة4: بِمَاذَا عَبَّرَ ٱلْوَالِدَانِ عَنْ رِضَاهِمَا عَنْ سُلُوكِ أَبْنَائِهِمَا.

أَسْتَدِلُّ عَلَى ذَلِكَ بِقَرِينَةٍ مِنَ ٱلنَّصِّ.

.....

.....

التعليمة5:مَاهُوَ شُعُورُ ٱلأَبْنَاءِ عِنْدَ كُلِّ عِيدٍ ؟أُؤَيِّدُ كَلاَمِي بِقَرِينَةٍ مِنَ ٱلنَّصِّ ؟

.....

.....

التّعليمة6:بِمَاذَا عَبَّرَ أَفْرَادُ ٱلْعَائِلَةِ عَنْ فَرْحَتِهِمْ ؟أَسْتَدِلُّ عَلَى ذَلِكَ بِقَرِينَةٍ مِنَ ٱلنَّصِّ.

.....

.....

التّعليمة7: بِمَاذَا وَصَفَ ٱلْكَاتِبُ هَذِهِ ٱلْعَائِلَةَ ؟ أَكْتُبُ ٱلْقَرِينَةَ ٱلدَّالَّةَ عَلَى ذَلِكَ؟

.....

.....

مع2د

التعليمة 8: مَا هِيَ ٱلتَّضْحِيَاتُ ٱلَّتِي كَانَ يُقَدِّمُهَا ٱلْوَالِدَانِ لإِسْعَادِ أَبْنَائِهِمَا؟

.....

أَسْتَخْرِجُ قَرِينَتَيْنِ مِنَ ٱلنَّصِّ

.....

.....

www.najahni.tn

السّند 2: تَابَعَتْ أُمِّي حَدِيثَهَا قَائِلَةً:"سَوْفَ أُقْنِعُ أَبَاكَ بِأَنْ يُغَيِّرَ رَأْيَهُ وَيَقْتَنِيَ لَكَ عِوَضًا عَنِ ٱلدَّرَاجَةِ حَاسُوبًا أَلَيْسَتْ فِكْرَةً رَائِعَةً؟أَنْتَ وَلَدٌ مُطِيعٌ يَا مُحَمَّدُ تَجْتَهِدُ فِي دِرَاسَتِكَ لِتُرْضِيَ ٱللَّهَ وَٱلرَّسُولَ وَوَالِدَيْكَ وَتَقُومُ بِوَاجِبَاتِكَ ٱلدِّينِيَّةِ عَلَى أَحْسَنِ وَجْهٍ فَكَيْفَ لاَ نُجَازِيكَ أَحْسَنَ جَزَاءٍ ؟"

التّعليمة2-1: أَكْتُبُ "نَعَمْ" أَوْ " لاَ"

مِنْ مَظَاهِرِ طَاعَةِ ٱلرَّسُولِ

- ٱلإِجْتِهَادُ فِي ٱلْعَمَلِ ☐
- مَحَبَّةُ ٱلْوَالِدَيْنِ وَٱلإِحْسَانُ إِلَيْهِمَا ☐
- عَدَمُ ٱلإِعْتِرَافِ بِجَمِيلِ ٱلْمُرَبِّي ☐

معـ1ب ☐☐☐

التّعليمة2-2: أَقْرَأُ ٱلْمُعْطَيَاتْ ثُمَّ أَكْتُبُ اِسْمَ ٱلصَّلاَةِ وَتَوْقِيتَهَا.

صَلاَةُ.....مَفْرُوضَةٌ، عَدَدُ رَكَعَاتِهَا 2 تُؤَدَّى جَهْرًا وَ تَوْقِيتُهَا.....

تُؤَدَّى بَعْدَهَا صَلاَةُ..... .

السّند2-3:أُعَمِّرُ ٱلْفَرَاغَاتِ مُسْتَعِينًا بِمَا يُنَاسِبُ من ٱللاَّفِتَاتِ

2	4
العِشَاءْ	الْعَصْرْ

جَهْرًا	سِرًّا

معـ3أ ☐☐☐

❖ عَدَدُ رَكَعَاتِ صَلاَةِ ٱلظُّهْرِ.....

❖ تِلاَوَةُ ٱلْقُرْآنِ فِيهَا.....

تُشْبِهُ صَلاَةَ .....فِي كَيْفِيَّةِ ٱلأَدَاءِ و فِي عَدَدِ ٱلرَّكَعَاتِ.

معـ3ب ☐☐☐

www.najahni.tn

معـ3ج

التّعليمة2-4:أَضَعُ فِي إِطَارٍ مَا يُنَاسِبُ ٱلأَدَاءَ ٱلجَيِّدَ لِلصَّلاَةِ.

- ٱلْحِرْصُ عَلَى نَظَافَةِ ٱلْجِسْمِ وَ ٱلثِّيَابِ وَٱلْمَكَانِ.
- تِلاَوَةَ ٱلْقُرْآنِ دُونَ فَهْمِ مَعَانِيهِ
- أَدَاءُ ٱلصَّلاَةِ أَمَامَ جِهَازِ ٱلتِّلْفَزَةِ لِمُتَابَعَةِ مَا تَعْرِضُهُ مِنْ بَرَامِجَ.

السّند 3: يَكُنُّ مُحَمَّدٌ لأُمِّهِ حُبًّا لاَ يُوصَفُ فَهْيَ ٱلَّتِي تَوَلَّتْ أَمْرَ تَرْبِيَتِهِ وَتَعْلِيمَهُ فَرَغَّبَتْهُ فِي ٱلْقِرَاءَةِ وَ ٱلْكِتَابَةِ وَحَبَّبَتْ إِلَيْهِ ٱلْحِسَابَ وَحَفَّظَتْهُ مَاهُوَ مُطَالَبٌ بِهِ مِنْ سُوَرٍ وَ آيَاتٍ قُرْآنِيَّةٍ كَرِيمَةٍ وَأَغْدَقَتْ عَلَيْهِ مِنْ حَنَانِهَا الْكَثِيرِ...

التّعليمة3-1:أُرَتِّبُ بِوَضْعِ الأَرْقَامِ مِنْ 18 إِلَى 20.

• وَ إِلَى ٱلأَرْضِ كَيْفَ سُطِّحَتْ	.
• وَ إِلَى ٱلْجِبَالِ كَيْفَ نُصِبَتْ	.
• وَ إِلَى ٱلسَّمَاءِ كَيْفَ رُفِعَتْ	.
• أَفَلاَ يَنْظُرُونَ إِلَى ٱلإِبِلِ كَيْفَ خُلِقَتْ	17

معـ2ج

التّعليمة3-2: أُعَمِّرُ ٱلْجَدْوَلَ بِكِتَابَةِ ٱلْمَعْنَى أَو ٱلآيَةَ

ٱلآيَاتُ	ٱلْمَعَانِي
*نَزَّهَ ٱللَّهَ وَمَجَّدَهُ عَمَّا لاَ يَلِيقُ بِهِ	*..... (سورة الأعلى)
*.....	فَجَعَلَهُ غُثَاءً أَحْوَىٰ
*طَعَامُ ٱلْكُفَّارِ مِنْ شَوْكٍ	*..... (سورة الغاشية)

معـ2د

التّعليمة3-3:تَفَوَّقَ مُحَمَّدٌ فِي دِرَاسَتِهِ.

أَسْتَخْرِجُ مِنَ ٱلنَّصِّ سَبَبَيْنِ سَاعَدَاهُ عَلَى ذَلِكَ

ٱلسَّبَبُ ٱلأَوَّلُ: .....

ٱلسَّبَبُ ٱلثَّانِي: .....

معـ4أ

www.najahni.tn

السّند 4: بَعْدَ ٱلْمُرَاجَعَةِ تُرَافِقُ ٱلأُمُّ إِبْنَهَا إِلَى ٱلْحَدِيقَةِ ٱلْعُمُومِيَّةِ لِيُرَفِّهَ عَنْ نَفْسِهِ وَلِيَسْتَمْتِعَ بِمَا فِيهَا مِنْ أَلْعَابٍ تُنَشِّطُ ٱلْجِسْمَ.

التّعليمة4-1:اِقْتَرَحَ مِيثَاقًا يَتَكَوَّنُ مِنْ ثَلاَثَةِ بُنُودٍ تُوَضِّحُ وَاجِبَاتِ كُلِّ طِفْلٍ نَحْوَ ٱلْمُمْتَلَكَاتْ ٱلْعَامَّةِ.

معـ4ب

.....

.....

.....

.....

.....

مستويات التَملّك	معايير التَميّز											معيار التَميّز	
	التّلاوة	معـ1أ	معـ1ب	معـ2أ	معـ2ب	معـ2ج	معـ2د	معـ3أ	معـ3ب	معـ3ج	معـ4أ	معـ4ب	
---	0	0	0	0	0	0	0	0	0	0	2	1	1
--+	1	0.5	0.5	0.5	0.5	0.5	0.5	0.5	0.25	0.25			2
-++	2	1	1	1	1	1	1	1	0.5	0.5			3
+++	3	1.5	1.5	1.5	1.5	1.5	1.5	1.5	0.75	0.75	5		

www.najahni.tn

الإسم:..... اللَقب:.....	**تقييم إشهاديّ في نهاية الثّلاثي الثّاني** **الدّرجة الثانية/ السّنة الرّابعة** **مجال التّنشئة الإجتماعيّة: النّشاط:تربية إسلاميّة2**	العدد:

www.najahni.tn

الكفاية المستهدفة:	يتلو السّور المدروسة / يعدّد بعض مظاهر الإيمان بطاعة الرّسول / يستدلّ بآية قرآنيّة أو بحديث شريف في مواقف تتّصل بالمواضيع المدروسة

السند 1: أَنْهَيْتُ اِمْتِحَانَاتِي بِتَمَيُّزٍ وَأَخَذْتُ كَعَادَتِي عِنْدَ نِهَايَةِ كُلِّ ثُلاَثِيَّةٍ بِطَاقَةَ أَعْدَادِي لِجَدِّي ٱلْعَزِيزِ لِيَطَّلِعَ عَلَيْهَا وَجَدْتُهُ فِي ٱلْحَدِيقَةِ يَقْتَلِعُ بَعْضَ ٱلأَعْشَابِ وَيَجْمَعُ ٱلأَوْرَاقَ ٱلْمُتَنَاثِرَةَ بَيْنَ ٱلأَشْجَارِ.

تَفَحَّصَ جَدِّي بِطَاقَتِي وَتَفَحَّصَنِي بِنَظْرَةٍ كُلُّهَا عَطْفٌ وَحَنَانٌ قَائِلاً:" يُحِبُّ اللهُ ٱلْعِلْمَ وَٱلْعُلَمَاءَ"

التعليمة 1-1: أَكْتُبُ ٱلْحَدِيثَ ٱلنَّبَوِي ٱلشَّرِيفَ الَّذِي يَدْعَمُ ذَلِكَ: معـ2

" ..... "

السند 2 وَاصَلَ جَدِّي حَدِيثَهُ كَعَادَتِهِ كُلَّمَا اِلْتَقَيْنَا: لاَزِلْتُ أُوصِيكَ خَيْرًا وَأَدْعُوكَ لاِحْتِرَامِ مُعَلِّمِيكَ وصيانة ممتلكات مدرستك فهي ملك للجميع.

التعليمة 2-1: أُرَتِّبُ ٱلْحَدِيثَ ٱلنَّبَوِيَّ ٱلشَّرِيفَ ٱلْحَاثَّ عَلَى اِحْتِرَامِ ٱلْمُتَعَلِّمِ لِمُعَلِّمِهِ:

وَتَوَاضَعُوا - ٱلْعِلْمَ - ٱلسَّكِينَةَ - لِلْعِلْمِ - وَٱلْوَقَارَ - تَعَلَّمُوا - وَتَعَلَّمُوا - لِمَنْ تَتَعَلَّمُونَ مِنْهُمْ

" ..... " معـ2

التّعليمة2-2:أَشْطُبُ ٱلسُّلُوكَ ٱلْخَطَأَ دَاخِلَ ٱلْمَدْرَسةِ

- أَدُوسُ نَبَاتَاتِ ٱلْحَدِيقَةِ وَأَقْطِفُ أَزْهَارَها
- لاَ أُلَوِّثُ جِدَارَهاَ بِٱلرُّسُومِ وَ ٱلْكَلاَمِ ٱلْبَذِيءِ
- أَرْمِي ٱلنِّفَايَاتِ فِي ٱلْحَاوِيَاتِ ٱلْمُخَصَّصَةِ لِلْفَضَلاَتِ
- أُحْسِنُ ٱلتَّعَامُلَ مَعَ ٱلْحَاسُوبِ
- أجمّل قسمي بٱلصّور وٱللاّفتات ٱلتّعليميّة
- أحافظ على نظافة دورة ٱلمياه كي لا أصاب بٱلأمراض

معـ1أ

www.najahni.tn

السند 3 وَبَيْنَمَا نَحْنُ هَكَذَا قَطَعَ عَلَيْنَا جَلْسَتَنَا ٱلْجَمِيلَةَ صِيَاحٌ وَضَوْضَاءُ وَٱلأَحْجَارُ تُلْقَى عَلَى ٱلثِّمَارِ ٱلْمُتَدَلِّيَةِ عَلَى جِدَارِ ٱلْحَدِيقَةِ. إِنَّهُمْ مَجْمُوعَةٌ مِنَ ٱلصِّبْيَةِ ٱلْمُشَاغِبِينَ كَانُوا يَقْذِفُونَ ٱلثِّمَارَ بِٱلأَحْجَارِ لِتَسْقُطَ خَارِجَ ٱلسُّورِ. لأَمَهُمْ جَدِّي عَلَى صَنِيعِهِمْ فَفَرُّوا هَارِبِينَ.

التعليمة 3-1: هَلْ يَحِقُّ لَنَا ٱلسَّطْوُ عَلَى مُمْتَلَكَاتِ ٱلْغَيْرِ؟ معـ4أ

.....

أُقَدِّمُ تَعْلِيلاً .....

التعليمة 3-2: أُكَمِّلُ ٱلآيَةَ ٱلَّتِي نَهَانَا فِيهَا ٱللَّهُ عَنِ ٱلاِعْتِدَاءِ عَلَى مُمْتَلَكَاتِ ٱلْغَيْرِ:

قَالَ تَعَالَى: " وَلاَ.....

.....

(صدق الله العظيم) معـ2

السند 4 نَظَرَ جَدِّي فِي سَاعَةِ مِعْصَمِهِ وَقَالَ لِي لَقَدْ حَانَ وَقْتُ ٱلصَّلاَةِ يَجِبُ علينا أداءها في أوقاتها يا ولدي،هيّا لنوضّأ ولنتوكّل على ٱلله.

التعليمة 4-1:أربط بين ٱلصّلاة وعدد ركعاتها وكيفيّة أدائها.

صلاة ٱلصّبح *	*ثلاث ركعات سريّة*	*ركعتان بٱلفاتحة وٱلسّورة
صلاة ٱلظّهر *	*ركعتان جهريّتان *	*ثلاث ركعات سريّة
صلاة ٱلعصر *	*أربع ركعات سريّة*	*ركعتان بٱلفاتحة وٱلسّورة وركعتان بٱلفاتحة فقط

التّعليمة4-2:أربط بسهم: معـ3

نؤدّي ٱلصّلاة ❖

❖ طاعة لله ورسوله

❖ تطبيقا لأركان ٱلإسلام

❖ لأنّها تنهي عن ٱلفحشاء وٱلمنكر

معـ1ب

www.najahni.tn

التّعليمة4-3: أقرأ أقوال ٱلجدّ وهو ينصح ابنه وأثريها بما يناسب:

- يا بنيّ ،يجب أن نؤمن بٱلله .....فهو من أحسن صنع كلّ ٱلمخلوقات كـ.....و..... .

وهو من خالق ٱلإنسان في أحسن.....وميّزه عن بقيّة ٱلمخلوقات وهو من بعث إلينا.....يهدينا إلى ٱلرشد و.....

معـ1ج

السند 5 بَعْدَ صَلاَتِهِ غَيَّرَ جَدِّي مَلاَبِسَهُ وَٱصْطَحَبَنِي لِزِيَارَةِ أَحَدِ أَقَارِبِهِ وَهْوَ رَجُلٌ مُسِنٌّ ذُو خَصَاصَةٍ حَامِلاً مَعَهُ مَجْمُوعَةً مِنَ ٱلْمُشْتَرَيَاتِ وَٱلْهَدَايَا ٱلْقَيِّمَةِ لأَبْنَائِهِ وَقَدْ عَهِدَهُمَ ٱلأَوَائِلَ فِي ٱلنَّتَائِجَ ٱلدِّرَاسِيَّةِ.

التعليمة 5-1 : مَا رَأْيُكَ فِي تَصَرُّفَاتِ ٱلْجَدِّ؟

.....

.....

.....

معـ4

مستويات التّملّك	معايير الحدّ الأدنى						معايير التّميّز	
	التّلاوة	معـ1أ	معـ1ب	معـ1ج	معـ2	معـ3	معـ4أ	معـ4ب
---	0	0	0	0	0	0	1.5	1
+--	1	-1-0.5 1.5	0.5	-1-0.5 1.5	0.5	1	3	2
-++	2	2	1	2	1	2		
+++	3	3-2.5	1.5	3-2.5	1.5	3	5	

www.najahni.tn

الإسم:..... اللَقب:.....	**تقييم إشهاديّ في نهاية الثّلاثي الثّاني** **الدّرجة الثانية/ السّنة الرّابعة** **مجال التّنشئة الإجتماعيّة: النّشاط:تربية إسلاميّة3**	العدد:

www.najahni.tn

الكفاية المستهدفة:	
	السند 1 بِمُنَاسَبَةِ إِنْشَاءِ مَجْلِسٍ بَلَدِيٍ بِمَدْرَسَتِنَا تَوَلَّى قِسْمَنَا ٱلاِهْتِمَامَ بِكُلِّ مَا يَهُمُّ تَنْظِيفَ ٱلْقَاعَاتِ وَٱلسَّاحَةِ وَتَهْيِئَةَ ٱرلأَحْوَاضِ وَغِرَاسَتَهَا فَبَدَتْ مَدْرَسَتُنَا مُزْدَانَةً بِكِسْوَةٍ جَمِيلَةٍ جَمَعَتْنَا مُعَلِّمَتُنَا وَشَكَرَتْنَا عَلَى مَا بَذَلْنَاهُ مِنْ جُهُودٍ قَائِلَةً :" أَنَا فَخُورَةٌ بِكُمْ يَا أَبْنَائِي فَعَمَلُكُمْ الْجِدِّيُّ وَسَعْيُكُمْ ٱلدَّؤُوبُ لِلتَّزَوُّدِ بِٱلْعُلُومِ وَمُمَارَسَةِ هَذِهِ ٱلسُّلُوكَاتِ ٱلْجَمِيلَةِ طَاعَةٌ لِلَّهِ وَرَسُولِهِ." رددنا باعتزاز لا شكر على واجب فمِنْ وَاجِبِنَا أَنْ نَعْتَرِفَ بِٱلْجَمِيلِ لِلْمُدِيرِ وَٱلْمُعَلِّمِ وَٱلْمُنَظِّفِ وَٱلعَامِلِ ٱلَّذِينَ يَسْهَرُونَ عَلَى رَاحَتِنَا لِكَي نَنْهَلَ مِنَ ٱلْعُلُومِ وَٱللُّغَاتِ." التّعليمة1-1: أَرْبِطُ بِسَهْمٍ ؟ أَمَرَنَا ٱلرَّسُولُ صَلَّى ٱللَّهُ عَلَيْهِ وَسَلَّمَ ❖ ❖ ٱلصِّدْقُ فِي ٱلْقَوْلِ وَٱلْعَمَلِ ❖ ٱلْمُثَابَرَةُ وَٱلاِجْتِهَادُ فِي ٱلدِّرَاسَةِ ❖ ٱلْعَمَلُ ٱلصَّالِحُ ٱلْمُفِيدُ التعليمة1-2 : مَنْ أَطَاعَ ٱلرَّسُولَ فَقَدْ أَطَاعَ ٱللَّهَ اِسْتَدِلَّ عَلَى ذَلِكَ بِآيَةٍ قُرْآنِيَّةٍ: " ....." التعليمة1-3: أَذْكُرُ 3 سُلُوكَاتٍ يَجِبُ عَلَيْنَا إِتِّبَاعُهَا فِي عَلاَقَتِنَا بِمُعَلِّمِنَا: ٱلسُّلُوكُ ٱلأَوَّلُ: ..... ٱلسُّلُوكُ ٱلثَّانِي: ..... ٱلسُّلُوكُ ٱلثَّالِثُ: .....

معـ1أ

معـ1ب

www.najahni.tn

مع2

التعليمة1-4: أَمَرَنَا رَسُولُ ٱللَّهِ صَلَّى ٱللَّهُ عَلَيْهِ وَسَلَّمَ بِطَاعَةِ ٱلْمُعَلِّمِ وَبِٱحْتِرَامِهِ :
فَقَالَ ٱلنَّبِيُّ ٱلْكَرِيمُ صَلَّى ٱللَّهُ عَلَيْهِ وَسَلَّمَ : "..... "
.....

مع2

التعليمة1-5: مِنْ وَاجِبِنَا ٱلْمُحَافَظَةُ عَلَى ٱلْمُمْتَلَكَاتِ وَ ٱلتَّجْهِيزَاتِ ٱلْمَوْجُودَةِ بِمَدْرَسَتِنَا لأَنَّهَا مُلْكٌ لِلْجَمِيعِ.

تَلاَمِيذُ ٱلْمَدْرَسَةِ لِمُسَاعَدَةِ ضِعَافِ ٱلْحَالِ مِنْهُمْ عَلَى تَجَاوُزِ بَعْضِ ٱلصُّعُوبَاتِ مِنْ نُقْصٍ فِي ٱلأَدَوَاتِ أَوْ غَيْرِهَا تَكُونُ عَلَى ذِمَّتِهِمْ مَتَى اِحْتَاجُوا ذَلِكَ. وَقَدْ عَيَّنَّا عَنْ طَرِيقِ ٱلاِنْتِخَابِ أَمِينُ مَالٍ يَتَوَلَّى ٱلأُمُورَ ٱلْمَالِيَّةَ. قال أحمد ٱلتّلاميذ بٱلمساعدات ٱلماليّة :
فَمَاذَا قَالَ تَعَالَى فِي مَنْ يَعْتَدِي عَلَى مُلْكِ غَيْرِهِ؟
ٱلآيَة : .....

مع1ب

التّعليمة1-6:أَكْتُبُ ثَلاَثَةَ سُلُوكَاتٍ تُسْهِمُ فِي ٱلْمُحَافَظَةِ عَلَى مُمْتَلَكَاتِ ٱلْمَدْرَسَةِ
1) .....
2) .....
3) .....

(صدق الله العظيم)

السند 2: ٱلْجُزْءُ ٱلثَّانِي مِنْ مَشْرُوعِنَا تَمَثَّلَ فِي رَصْدِ مَجْمُوعَةٍ مِنَ ٱلأَمْوَالِ تَبَرَّعَ بِهَا شكرا يا ٱلله على مبادئك ٱلسّامية فأنت من أمر بٱلتّعاون وأنت من خلقنا في أحسن تقويم، سأسبّح لك ما حيّيت وسأقوم بواجباتي ٱلدّينيّة على أحسن وجه لأنال رضاك وجزاءك.فأيّده ٱلتّلاميذ ووافقوا.

التّعليمة2-1: ٱلله خالق ٱلكون، بديع ٱلصّنع، أكمل ٱلفراغات بذكر مظاهر قدرة ٱلله وعظمته.

مع1ج

1).....2).....3).....

www.najahni.tn

التعليمة 9: " مِنْ حَقِّنَا أَنْ نُسَاهِمَ بِقِسْطِنَا فِي سَعَادَةِ هَذَا ٱلْبَيْتِ"

أَشْرَحُ هَذِهِ ٱلْجُمْلَةَ " مِنْ حَقِّنَا....."

التعليمة 10: فِي ٱلنَّصِّ كَلِمَاتٌ بِمَعْنَى

يَسْتَعِيرُ : .....

يُجْبِـرُ عَلَى: .....

مَنَـابٌ: .....

مع2و

التعليمة 11: أُقَدِّمُ عَكْسَ

هُمُومٌ # .....

ٱلإِعْتِرَاضُ# .....

التعليمة 12: تُمَثِّلُ هَذِهِ ٱلأُسْرَةُ مِثَالاً لِلتَّعَاوُنِ كَيْفَ ذَلِكَ؟

.....

.....

لَوْ كُنْتَ أَحَدُ أَفْرَادِ هَذِهِ ٱلْعَائِلَةِ مَاذَا تَفْعَلُ؟

.....

.....

مع3أ

مستويات التملّك	معايير الحدّ الأدنى								معيار التميّز	
	مع1أ	مع1ب	مع1ج	مع2أ	مع2ب	مع2ج	مع2د	مع2هـ	مع3أ	مع3ب
---	0	0	0	0	0	0	0	0	1	1 2 3
--+	0.25	0.25	0.5	0.5	0.5	0.5-1-1.5	0.5-1-1.5	0.5-1-1.5	2	
-++	0.5	0.5	1	1	1	2	2	2		
+++	0.75	0.75	1.5	1.5	1.5	2.5-3	2.5-3	2.5-3	5	

مع3ب

www.najahni.tn

مع2

التّعليمة2-2:أستدلّ عن عظمة ٱللّه من خلال مخلوقاته بكتابة الآية 37 من سورة فصّلت:

قال ٱللّه تعالى:"ومن آياته.....

التّعليمة2-3:عزم ٱلتّلاميذ على ٱلقيام بٱلفرائض على أحسن وجه:

أكمل بما يناسب

مع3أ

ٱلصّلوات	أوقاتها
ٱلصّبح	.....
.....	من آخر وقت الظّهر المختار إلى اصفرار الشّمس
.....	من زوال الشّمس عن كبد السّماء إلى أن يصير ظلّ كلّ شيئ منه

التّعليمة2-4:أكتب"صواب" أمام ما يتناسب مع صلاة ٱلعصر

مع3ب

- ❖ عدد ركعاتها أربعة
- ❖ تؤدّى سرّا
- ❖ تؤدّى ركعتان منها بٱلفاتحة وٱلسّورة وركعتان بٱلفاتحة فقط
- ❖ تشبه صلاة ٱلظّهر في عدد ركعاته
- ❖ تختلف عن صلاة ٱلظّهر في وقت أدائها
- ❖ تؤدّى جهرا

السند3: بَعْدَ أَيَّامٍ مِنَ ٱلاِحْتِفَالِ بِٱلْعِيدِ اِلْتَحَقْنَا بِمَقَاعِدِنَا ٱلدِّرَاسِيَّةِ. وَدُونَ سَبَبٍ دَفَعَ رَامِي زَمِيلَهُ أَحْمَدُ بِيَدِهِ فَسَكَبَ ٱلْحِبْرَ عَلَى جُمَّازَتِهِ ٱلْجَدِيدَةِ وَٱلنَّظِيفَةِ. سَكَتَ أَحْمَدُ وَلَمْ يَنْبُسْ بِكَلِمَةٍ وَاحِدَةٍ. ثُمَّ اِبْتَسَمَ قَائِلاً: سَتَغْسِلُهَا أُمِّي وَسَتُصْبِحُ نَظِيفَةً. فَنَظَرَ إِلَيْهِ رَامِي مُتَهَكِّمًا "أَنْتَ أَحَدُ ٱلْمُنْتَفِعِينَ بِخَدَمَاتِ ٱلْبَنْكِ سَنَشْتَرِي لَكَ غَيْرَهَا".

التعليمة 3-1: مَا هُوَ رَأْيُكَ فِي تَصَرُّفِ رَامِي؟

.....

.....

.....

مع4أ

www.najahni.tn

التعليمة 4-2: مَا هُوَ مَوْقِفُكَ مِنْ أَحْمَدَ؟	معـ4ب

.....

.....

مستويات التَميّز	معايير الحدّ الأدنى							معيار التَميّز	
	التّلاوة	معـ1أ	معـ1ب	معـ1ج	معـ2	معـ3أ	معـ3ب	معـ4أ	معـ4ب
---	0	0	0	0	0	0	0	1	1
--+	1	0.5	-1-0.5 1.5	0.5	0.5	0.5	-1-0.5 1.5	2	2 3
-++	2	1	2	1	1	1	2		
+++	3	1.5	3-2.5	1.5	1.5	1.5	3-2.5	5	

www.najahni.tn

Nom : ……	**Evaluation des acquis des élèves au terme du 2éme trimestre**	**4éme année**
Prénom :……..		
	Lecture compréhension 1	

La petite malade

Ce matin, Yvette se réveille plus tôt qu'à l'ordinaire. Le petit déjeuner le tente peut. Les tartines restent intactes.

Inquiet, je m'assois près d'elle.

Ses mais sont moites, son front est brûlant. Une heure après, le renflement d'une auto annonce sa venue. Il examine l'enfant, tâte le pouls, regarde la langue.

Rien d'alarmant : un petit rhume monsieur.

ANDRE DAMUS
Ma petite Yvette

1) Je met une croix (x) devant la phrase juste

- **Yvette est gravement malade** ☐
- **Yvette est enrhumée** ☐
- **Yvette ne prend pas son petit déjeuner** ☐

2) Je numérote les phrases

- **Le médecin examine l'enfant** ☐
- **Yvette se réveille tôt** ☐
- **Marie Anne appelle le médecin** ☐

www.najahni.tn

2) J'entoure la bonne réponse

Les tartines restent intactes
- ❖ Yvette a goûté les tartines
- ❖ Yvette n'a pas mangé les tartines
- ❖ Yvette a mangé les tartines

Ses mains sont moites
- ❖ Elles sont humides
- ❖ Elles sont maigres
- ❖ Elles sont enflées

Rien d'alarmant
- ❖ C'est grave
- ❖ C'est inquiétant
- ❖ Ce n'est pas grave

4) Le père d'Yvette est inquiet. Pourquoi ?

.....

.....

5) Donne un conseil à Yvette

.....

.....

www.najahni.tn

Nom : ……..	Evaluation des acquis des élèves au terme du 2éme trimestre	4éme année
Prénom :……..	Lecture compréhension 2	

Loulou à l'aéroport

Madame Aubain, a un perroquet qui s'appelle Loulou. Elle le donne, pour toujours à Félicité, sa vielle bonne.

Un matin, la vielle le pose sur l'herbe pour le rafraîchir, s'absente une minute ; et, quand elle revient, plus de perroquet !

Elle le cherche dans les buissons, au bord de l'eau et sur les toits.

Ensuite, elle inspecte tous les jardins et elle arrête les passants.

Enfin, elle rentre épuisée et assise au milieu du banc, près de madame Aubain, elle raconte toutes ses démarches, quand un poid léger lui tombe sur l'épaule : c'est Loulou !

G.FLAUBERT

1) J'écris « vrai » ou « faux »

- ❖ Le perroquet est dans une cage ……
- ❖ Loulou revient tout seul ……
- ❖ Félicité cherche le perroquet sue les toits ……

2) Je numérote les phrases

- ❖ Loulou a disparu ……
- ❖ La bonne pose l'animal sur l'herbe ……
- ❖ Madame Aubaine donne son perroquet à Félicité ……

www.najahni.tn

3) Je barre l'explication fausse

pour le rafraîchir
- ❖ pour qu'il s'envole
- ❖ pour le nourrir
- ❖ pour le rendre fais

elle rentre épuisée
- ❖ elle rentre fatiguée
- ❖ elle rentre triste
- ❖ elle rentre déçue

Rien d'alarmant
- ❖ elle a trouvé son perroquet
- ❖ le perroquet a disparu
- ❖ le perroquet est mort

4) la vielle bonne s'absente une minute. Pourquoi ?

.....

.....

5) Que pense – tu de Félicité ?

.....

.....

www.najahni.tn

Nom : ……	**Evaluation des acquis des élèves au terme du 2éme trimestre**	**4éme année**
Prénom :……..		
	Lecture compréhension 3	

Le beau vélo neuf

Vincent a reçu un beau vélo neuf pour son anniversaire. Il décide de le montrer à ses amis. Dans le parc, Béatrice, Patrick et Léo jouent au ballon.

Vincent regarde ses amis jouer. Il se met sur les pédales. Il crie:" Je suis un grand coureur cycliste." Personne ne regarde.

Vincent est triste. Il a un beau vélo neuf mais il est tout seul. Il dit à Patrick:" Je veux jouer avec vous. Tiens, je te prête mon vélo."

Ils sont maintenant trois à jouer au ballon. Patrick fait plusieurs fois le tour du parc sur le vélo, puis il le donne à Béatrice. Le vélo passe de main en main.

Vincent est heureux. Il passe de très bons moments avec les enfants. Il se dit: "C'est vrai, on joue mieux à plusieurs que tout seul"

D'après CH. Touyarot et M. Gatine

www.najahni.tn

Je réponds aux questions

1) Ecris vrai ou faux:

- **Vincent a un beau vélo.** ☐
- **Vincent veut jouer tout seul.** ☐
- **Vincent prête son vélo à Patrick.** ☐
- **Vincent ne prête pas son vélo à ses amis** ☐

2) a)Je barre ce qui est faux.

A la fin, Vincent est très content.

oui **non**

b) Je relève la phrase qui le dit.

.....

3) Je complète par les mots du texte:

Vincent .....son vélo à ses amis. Le vélo passe de .....
.L'enfant est heureux, on joue.....à plusieurs que tout seul.

4) Vincent a prêté son vélo neuf à ses amis. Qu'en pensez-vous?

……

www.najahni.tn

Nom :	**Evaluation de la production écrite au terme du 2éme trimestre**	**4éme année**
Prénom :.....		
	N :1	

Exercice 1

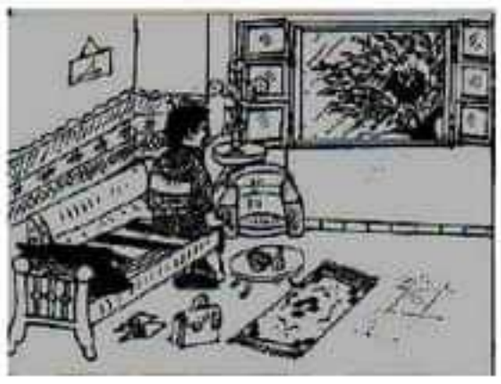

Je regarde le dessin et je réponde aux questions.

a) que voit –il ?

.....

.....

b) que dit-il ?

.....

.....

Exercice 2

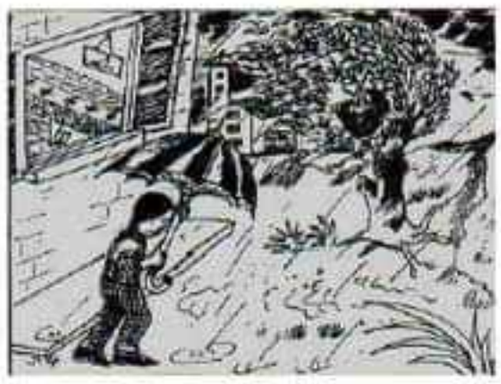

Que fait-il ?

.....

.....

.....

.....

Exercice 3

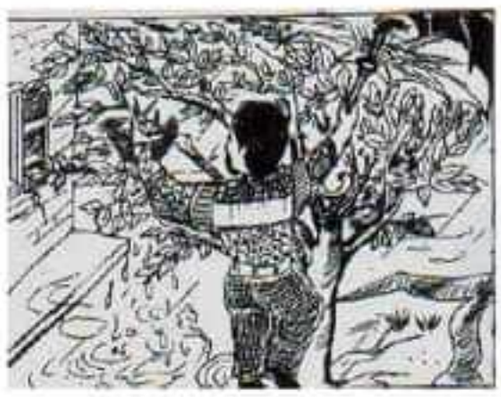

Que fait-il ?

.....

.....

.....

.....

www.najahni.tn

Exercice 4

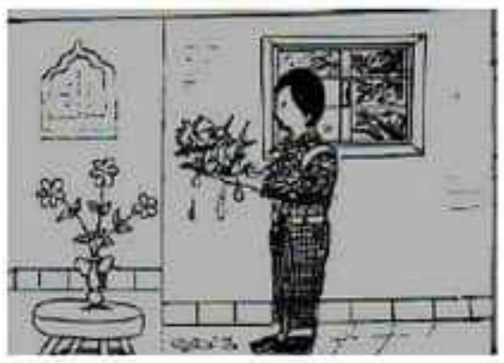

Comment sont les oisillons ?

.....

.....

.....

.....

.....

Exercice 5

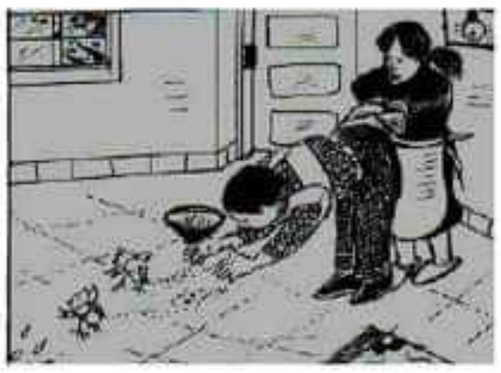

Comment est Alain ?

.....

.....

Que dit la maman à son fils ?

.....

.....

www.najahni.tn

الإسم:..... اللَقب:.....	**تقييم إشهاديّ في نهاية الثّلاثي الثّاني** **الدّرجة الثانية/ السّنة الرّابعة** **مجال اللّغات: النّشاط:قراءة3**	العدد:

الكفاية المستهدفة: - يقرأ النّصَ و يحدّد العلاقات بين الأحداث و الشّخصيات

كَانَ لِرَجُلٍ مِنْ أَغْنِيَاءِ ٱلتُّجَّارِ وَلَدٌ نَجِيبٌ مَرَّنَهُ مُنْذُ صِغَرِهِ عَلَى ٱلتِّجَارَةِ بِبَلَدِهِ حَتَّى عَرَفَهَا جَيِّدًا.وَلَمَّا بَلَغَ أَشُدَّهُ أَرَادَ أَنْ يُعَوِّدَهُ عَلَى لأَسْفَارِ، فَجَهَّزَهُ وَأَرْسَلَهُ، حَتَّى إِذَا كَانَ عَلَى مَسِيرَةِ أَيَّامٍ مِنْ بَيْتِ أَبِيهِ نَزَلَ بِبَعْضِ ٱلْمُرُوجِ فِي لَيْلَةٍ مُقْمِرَةٍ فَأَبْصَرَ ثَعْلَبًا طَرِيحًا قَدْ أَخَذَهُ الْهَرَمُ، فَجَعَلَ يُفَكِّرُ فِي أَمْرِهِ وَهْوَ يَقُولُ :" كَيْفَ يُرْزَقُ هَذَا الْحَيَوَانُ الْمِسْكِينُ؟ ". مع1أ

وَبَيْنَمَا هُوَ كَذَلِكَ إِذْ أَقْبَلَ أَسَدٌ وَبِفَمِهِ صَيْدٌ، وَوَقَفَ قَرِيبًا مِنَ ٱلثَّعْلَبِ وَأَكَلَ مِنْ مَا مَعَهُ إِلَى أَنْ شَبِعَ، وَلَمْ يَرَ ٱلْغُلاَمَ وَلاَ ٱلثَّعْلَبَ فَعِنْدَ ذَلِكَ طَفَقَ ٱلثَّعْلَبُ يَزْحَفُ حَتَّى ٱنْتَهَى إِلَى مَا تَرَكَهُ ٱلأَسَدُ فَأَكَلَ مِنْهُ كِفَايَتَهُ، وَٱلْغُلاَمُ يَعْجَبَ مِنْ صُنْعِ اللهِ فِي خَلْقِهِ، وَقَالَ فِي نَفْسِهِ: إِذَا كَانَ ٱلْمَوْلَى سُبْحَانَهُ وَتَعَالَى قَدْ تَكَفَّلَ لِخَلْقِهِ بِٱلأَرْزَاقِ، فَلِمَاذَا ٱحْتِمَالُ ٱلْمَشَاقِّ وَرُكُوبِ ٱلْبِحَارِ وَٱقْتِحَامِ ٱلأَخْطَارِ؟ ثُمَّ ٱنْثَنَى إِلَى وَالِدِهِ وَأَخْبَرَهُ بِمَا رَآهُ، وَأَنَّهُ بِسَبَبِهِ قَدْ عَدَلَ عَنِ ٱلسَّفَرِ. فَقَالَ لَهُ أَبُوهُ:" يَا بُنَيَّ، لَقَدْ أَخْطَأْتَ ٱلنَّظَرَ، فَإِنِّي أَرَدْتُ أَنْ تَكُونَ أَسَدًا يَأْكُلُ مِنْ فَضَلاَتِكَ ٱلضِّعَافُ، لاَ أَنْ تَكُونَ ثَعْلَبًا جَائِعًا تَنْتَظِرُ قُوتَكَ مِنْ فَضَلاَتِ غَيْرِكَ". مع1ب مع1ج

فَقَبِلَ ٱلْوَلَدُ نَصِيحَةَ أَبِيهِ وَعَادَ إِلَى مَا كَانَ فِيهِ، وَعَلِمَ أَنَّ ٱلرَّجُلَ ٱلْحَازِمَ هُوَ الَّذِي يَعْتَمِدُ فِي كُلِّ أُمُورِهِ عَلَى نَفْسِهِ.

<u>التعليمة:1</u> أَرْبِطُ ٱلْحَدَثَ بِفَاعِلِهِ. مع2أ

❖ تَجْهِيزُ ٱلتَّاجِرِ ٱلصَّغِيرِ	❖ الثَّعْلَبُ
❖ ٱلْوُقُوفُ قُرْبَ ٱلثَّعْلَبِ	❖ ٱلرَّجُلُ الْغَنِيُّ
❖ اِصْطِيَادُ ٱلْفَرِيسَةِ	❖ ٱلأَسَدُ

www.najahni.tn

Nom :	**Evaluation de la production écrite au terme du 2éme trimestre**	**4éme année**
Prénom :.....		
	N : 2	

Je lis :

Paul aime les films d'aventures. Cette nuit, il regarde à la télé un film qui fait peur. Il n'arrive pas à dormir. Le matin,

Exercice 1 :

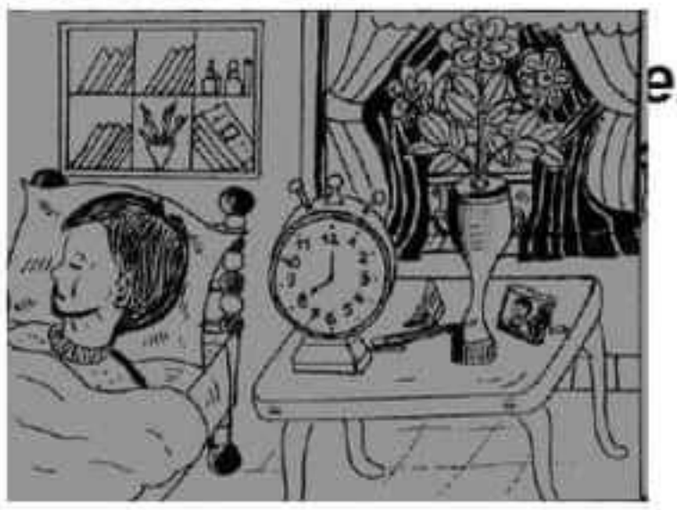

elle heure est-il ?

.....

.....

b) Que fait Paul ?

.....

.....

.....

.....

Exercice 2 :

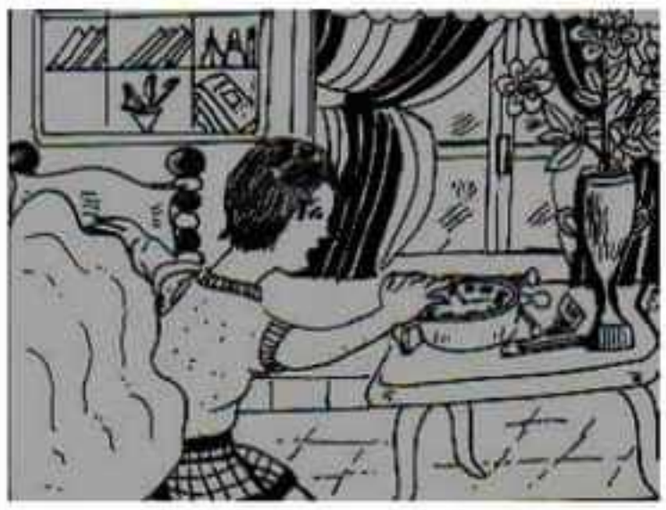

c) Paul se réveille et regarde le réveil, il est effrayé.
Que dit-il ? En se réveillant, il dit : « .....

.....

.....

.....

.....

www.najahni.tn

Exercice 3 :

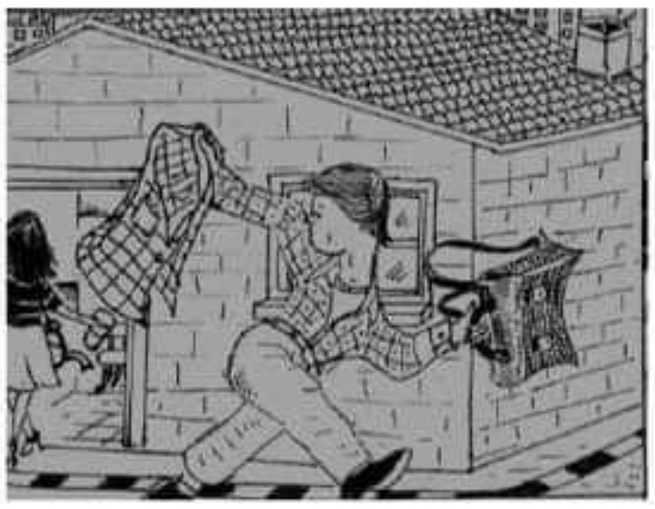

d) Que fait Paul ?

.....

.....

.....

.....

.....

Exercice 4

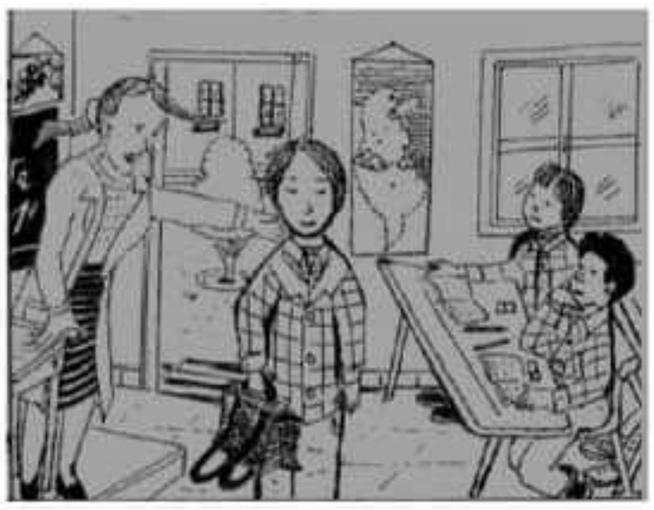

e) - Que dit la maîtresse à Paul ?

.....

.....

.....

- Que répond Paul ?

.....

.....

.....

www.najahni.tn

Nom :	**Evaluation de la production écrite au terme du 2éme trimestre**	**4éme année**
Prénom :.....		
	N :3	

Exercice 1 :

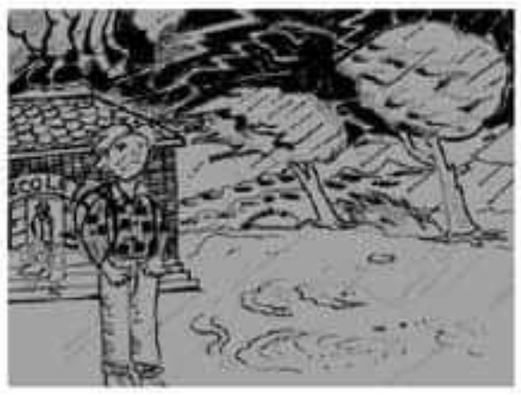

- je regarde le dessin et je réponds aux questions

Comment est Alex ?

.....

.....

.....

.....

.....

Exercice 2 :

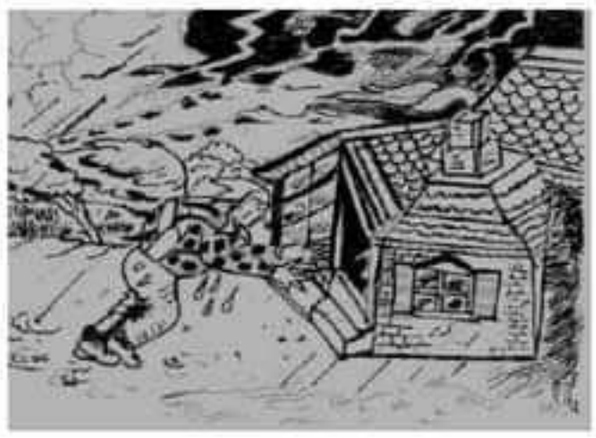

Que fait Alex ?

.....

.....

.....

.....

.....

Exercice 3

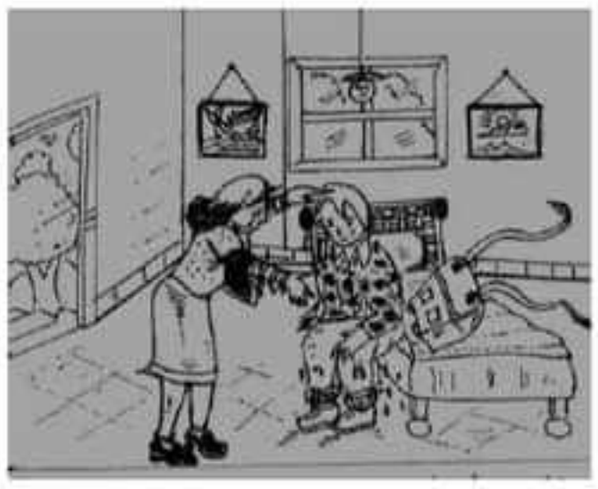

Que dit la maman a son fils ?

.....

.....

.....

.....

.....

www.najahni.tn

Exercice 4

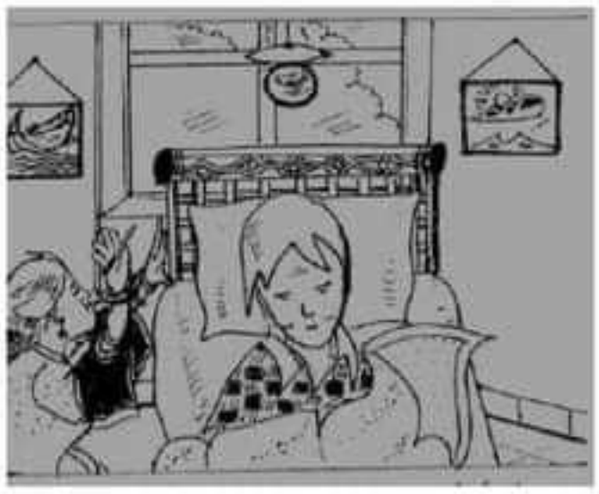

Pourquoi la maman apporte un thermomètre ?

.....

.....

.....

.....

Exercice 5

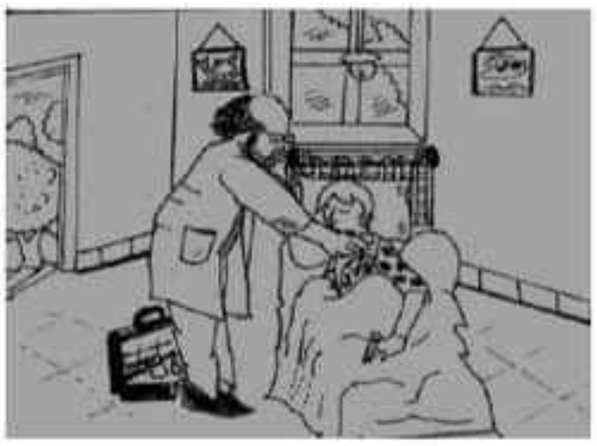

Que fait le médecin ?

.....

.....

.....

.....

Exercice 6

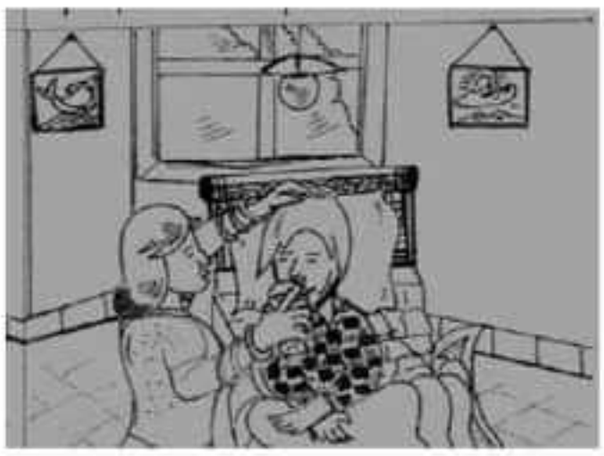

Que fait la maman maintenant ?

.....

.....

.....

.....

Niveaux de maîtrise	Critères minimaux					Critères de perfectionnement	
	C1	C2	C3	C4	C5	C6	C7
- Aucune maîtrise	0	0	0	0	0	De 0 à 3	De 0 à 2
+ Maîtrise minimale insuffisante	0,5 à 1,5	0,5 à 1,5	0,5 à 1,5	0,5 à 1,5	0,5 à 1,5		
++Maîtrise minimale	2	2	2	2	2	Note attribuée	
+++ Maîtrise maximale	2,5 à 3	2,5 à 3	2,5 à 3	2,5	2,5 à 3	.....	.....

www.najahni.tn

Nom	Evaluation trimestrielle lecture compréhension N°1	Classe 4ème Ecole .....

Texte

Madame Duval ne veut pas qu'Alain joue près du grand bassin parce qu'il peut tomber et se faire mal.

Mais Alain est imprudent. Il marche sur le bord du bassin et plouf ! le voilà dans l'eau.

Matou, le grand chien noir des voisins retire l'enfant de l'eau et il (1 aboie très fort.

La mère d'Alain arrive vite, elle embrasse le chien et elle emporte son fils dans se bras .

Alain tremble de froid .

Pour le réchauffer, sa mère lui donne un bol de lait chaud et un bonbon.

www.najahni.tn

Exercice n° 1 Je réponds aux questions :

*** Je relie par une flèche**

- La maman	**-marche sur le bord du bassin**	C2
- Le chien	**- embrase le chien**	
- Alain	**- retire l'enfant de l'eau**	

Exercice n° 2 Je revois

Je numérote les phrases suivantes

	Il tremble de froid	C2
	Alain marche sur le bord du bassin	
	Il tombe dans l'eau	

Exercice n° 3

- J'entoure la bonne explications

Alain et imprudent	**- Il fait attention** **- Il ne fait pas attention** **- Il écoute bien ses parents**	C3
Un bol de lait chaud	**- Un bol de lait froid** **- Un bol de lait glacé** **- Un bol de lait tiède**	
Le chien retire l'enfant de l'eau	**- sauve l'enfant** **- mord l'enfant** **- lèche l'enfant**	

Exercice n° 4

Je complète les phrases avec des mots du texte C4

- Le chien aboie .....

- La maman emporte son fils .....

- Alain tremble C6

Exercice 5 :

Que penses – tu de Matou ? :

.....

Niveaux de maîtrise	Critères minimaux				Critères de perfectionnement	
	C1	C2	C3	C4	C5	C6
- aucune maîtrise	0	0	0	0	De 0 à 2	De 0 à 3
+maîtrise minimale insuffisante	0,5 à 1,5	0,5 à 2,5	0,5 à 2	0,5 à 2		
++maîtrise minimale	2	3	2,5	2,5	Note attribuée	

www.najahni.tn

+++maîtrise maximale	3	3,5 à 4	3 à 4	3 à 4	.....	.....

Nom	**Evaluation trimestrielle** ***lecture compréhension N°2***	***Classe 4ème*** ***Ecole*** .....

Texte

Madame Dubois et son fils François sont au super marché. Au rayon des légumes et des fruits, Madame Dubois achète des coings et des oignons. Ensuite, elle se dirige vers le rayon de chaussures et donne sa pointure à la vendeuse .

François, lui, s'arrête devant le rayon des jouets. Il achète des animaux en peluche ; trois lapins et deux ours. Le panier plein François et sa mère rentrent à la maison pendant que sa maman prépare le repas, François s'installe devant la télé. Et comme un écureuil il mange des...

www.najahni.tn

Je réponds aux questions

Exercice n° 1 : J'écris (vrai) au (faux) — C2

- Madame Dubois achète une robe
- François s'arrête devant le rayon des jouets
- La maman prépare le repas

Exercice n° 2 — C4

Madame Dubois et son fils sont au supermarché Pourquoi ?

.....
.....
.....

Exercice n° 3 — C3

- Je complète par des mots du texte

Madame Dubois achète des .....et des .....

- François achète des animaux .....
-

Exercice 4 : François s'installe devant la télé — C6

Qui lui dit sa maman ?

.....
.....
.....

Niveaux de maîtrise	Critères minimaux				Critères de perfectionnement	
	C1	C2	C3	C4	C5	C6
- aucune maîtrise	0	0	0	0	De 0 à 2	De 0 à 3
+maîtrise minimale insuffisante	0,5 à 1,5	0,5 à 2,5	0,5 à 2	0,5 à 2		
++maîtrise minimale	2	3	2,5	2,5	Note attribuée	
+++maîtrise maximale	3	3,5 à 4	3 à 4	3 à 4	.....	.....

Nom	*Evaluation trimestrielle lecture compréhension N°3*	*Classe 4ème* *Ecole* .....

Texte

Chantal et Claire habitent à la compagne, elles sont dans la même classe.

Quand elles sortent de l'école, elles vont à la ferme de monsieur Claude leur voisin qui a beaucoup d'animaux. Il y a des vaches, des chèvres, des chats.

Claire aime jouer avec la chèvre blanchette qui porte une petite cloche autour du coup.

www.najahni.tn

Chantal, elle, aime regarder la chienne qui allaite ses petits dans sa

Exercice n° 1 : Je réponds aux questions

1/ J'écris (oui) ou (non)

- *Chantal et C habitent en ville*
- Chantal et Claire habitent à la compagne
- Chantal et Claire sont dans la même classe

C2

Exercice n° 2 : Je souligne la bonne explication

- Claire aime jouer avec la chèvre
  - → Elle veut jouer avec la chèvre
  - → Elle ne veut pas jouer avec chèvre
- La chienne allaite ses petits dans sa niche
  - → dans sa maison
  - → dehors
- Leur voisin
  - → Il habite près des deux fillettes
  - → Il habite loin des deux fillettes

C3

3/ a) En sortant de l'école, ou vont les deux fillettes

.....

Trouve la phrase du texte qui le montre

.....

b) Pourquoi Claire veut aller à la ferme de monsieur Claude ?

.....

Trouve la phrase du texte qui le montre

.....

c) Que porte la chèvre autour de son coup ?

.....

C4

4/ Imagine ce que peut dire monsieur Claude à Chantal qui regarde la chienne qui allaite ses petits ?

.....

.....

C6

www.najahni.tn

.....	

Niveaux de maîtrise	Critères minimaux				Critères de perfectionnement	
	C1	C2	C3	C4	C5	C6
- aucune maîtrise	0	0	0	0	De 0 à 2	De 0 à 3
+maîtrise minimale insuffisante	0,5 à 1,5	0,5 à 2,5	0,5 à 2	0,5 à 2		
++maîtrise minimale	2	3	2,5	2,5	Note attribuée	
+++maîtrise maximale	3	3,5 à 4	3 à 4	3 à 4	.....	.....

Evaluation des acquis des élèves de 4ème année

www.najahni.tn

معـ2ب

التّعليمة2: أُرَتِّبُ ٱلأَحْدَاثَ بِوَضْعِ ٱلأَرْقَامِ مِنْ 1 إِلَى 3

إِبْصَارُ ٱلثَّعْلَبِ ☐ ٱلنُّزُولُ بِبَعْضِ ٱلْمُرُوجِ ☐ وُصُولُ ٱلأَسَدِ ☐

معـ2ج

التعليمية 3: مَاذَا يَقْصِدُ ٱلأَبُ حِينَ قَالَ لِوَلَدِهِ " أُرِيدُ أَنْ تَكُونَ أَسَدًا يَأْكُلُ مِنْ فَضَلاَتِكَ الضِّعَافُ لاَ أَنْ تَنْتَظِرَ قُوتَكَ مِنْ فَضَلاَتِ غَيْرِكَ".

.....

التعليمة 4: هَلْ اسْتَفَادَ ٱلتَّاجِرُ ٱلشَّابُّ مِنْ هَذِهِ ٱلتَّجْرَبَةِ؟

معـ2ج

.....

التعليمة 5: اِسْتَخْرِجْ مِنَ ٱلنَّصِّ عَكْسَ ٱلْكَلِمَاتِ ٱلتَّالِيَةِ:

كَسُولٌ # ..... أَصْبَحَ شَابًّا # ..... عَدَلَ # .....

معـ2د

التعليمة 6:أُعَوِّضُ مَا سُطِّرَ بِمَا يُفِيدُ نَفْسَ ٱلْمَعْنَى.

يَا بُنَيَّ قَدْ أَخْطَأْتَ ٱلنَّظَرَ: .....

وَلَدٌ نَجِيبٌ مَرَّنَهُ .....

طَفَقَ ٱلثَّعْلَبُ يَزْحَفُ.....

التعليمة 7: أَرَادَ ٱلأَبُ أَنْ يُعَلِّمَ اِبْنَهُ حِكْمَةً مَا هِيَ؟

.....

التعليمة 8:

وَ أَنْتَ مَا رَأْيُكَ.

.....

معـ3أ

التّعليمة9: أَسْتَدِلُّ مِنَ ٱلنَّصِّ عَلَى:

➢ كَيْفِيَّةِ تَنَقُّلِ ٱلثَّعْلَبِ لَمَّا تَرَكَهُ ٱلأَسَدُ

.....

معـ3ب

➢ حَيْرَةِ ٱلْوَلَدِ فِي أَمْرِ غِذَاءِ ٱلثَّعْلَبِ

.....

➢ تَفَهُّمِ ٱلاِبْنِ لِمَوْقِفِ أَبِيهِ

.....

معـ2هـ

www.najahni.tn

à la fin du 2ème trimestre / écrit : N°1

CONSIGNES DE PASSATION

Séquences 1

C'est dimanche Alain n'a pas classe mais il ne peut pas sortir parce qu'il pleut. Il s'assoit prés d'une fenêtre qui donne sur le jardin et regarde la pluie. Soudain ...

Séquence 2

Il décide de sauver les pauvres oisillons. Il prend son parapluie et sort de la maison en courant.

Séquence 3

Alain grimpe l'arbre et tend sa main pour prendre les petits qui tremblent de froid.

Séquence 4

Alain a laissé son parapluie sur l'arbre et revient à la maison tout mouillé mais fier de ce qu'il a fait.

Séquence 5

Il s'occupe de ces oisillons en les réchauffant et en leur donnant à manger…

Niveaux de maîtrise	Critères minimaux					Critères de perfectionnement	
	C1	C2	C3	C4	C5	C6	C7
- Aucune maîtrise	0	0	0	0	0	De 0 à 3	De 0 à 2
+ Maîtrise minimale insuffisante	0,5 à 1,5	0,5 à 1,5	0,5 à 1,5	0,5 à 1,5	0,5 à 1,5		
++Maîtrise minimale	2	2	2	2	2	Note attribuée	
+++ Maîtrise maximale	2,5 à 3	2,5 à 3	2,5 à 3	2,5	2,5 à 3	……	……

www.najahni.tn

Evaluation des acquis des élèves de 4ème année
à la fin du 2ème trimestre/ écrit : N°1

Exercice 1

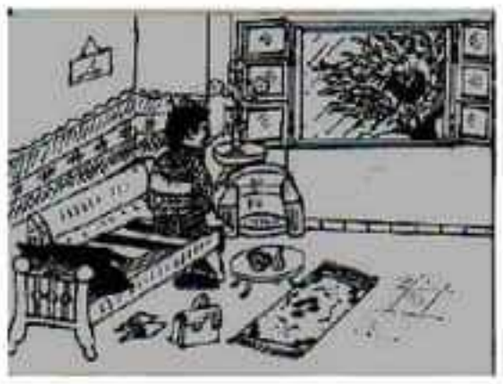

Je regarde le dessin et je réponde aux questions.

a) que voit –il ?

.....

.....

b) que dit-il ?

.....

.....

C1

Exercice 2

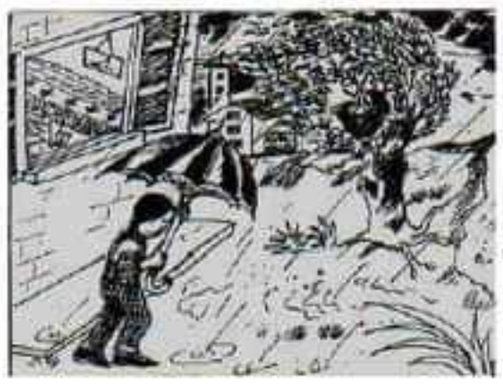

Que fait-il ?

.....

.....

.....

.....

C2

C3

Exercice 3

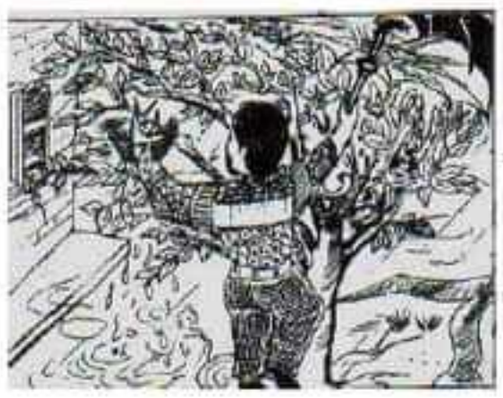

Que fait-il ?

.....

.....

.....

.....

C4

C5

Exercice 4

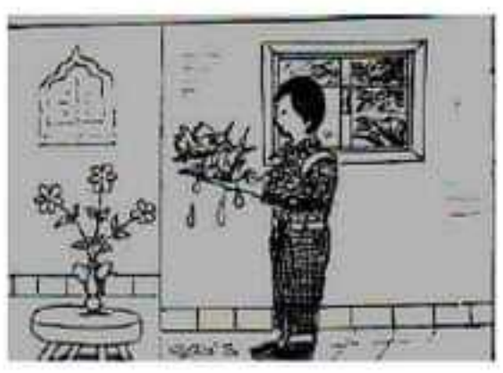

Comment sont les oisillons ?

.....

.....

.....

.....

C6

Exercice 5

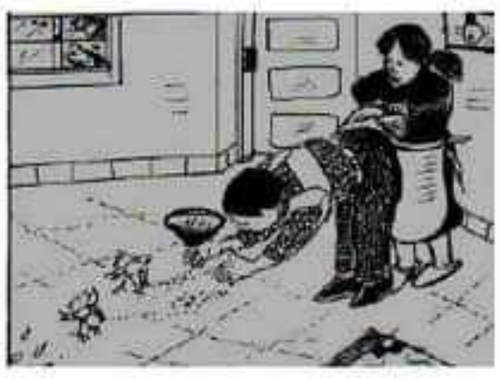

Comment est Alain ?

.....

.....

C7

www.najahni.tn

Que dit la maman à son fils ?

.....

.....

Evaluation des acquis des élèves de 4ème année à la fin du 2ème trimestre/ écrit : N°2

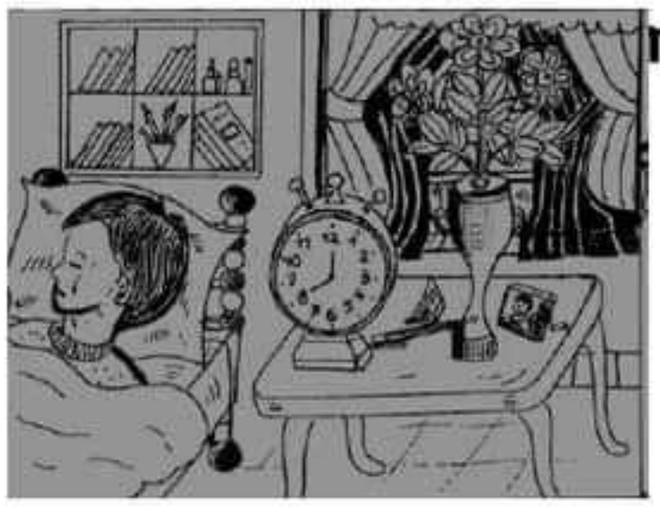

Je lis :

Paul aime les films d'aventures. Cette nuit, il regarde à la télé un

n qui fait peur. Il n'arrive pas à dormir. Le matin,

a) Quelle heure est-il ?

.....

.....

b) Que fait Paul ?

.....

.....

.....

.....

c) Paul se réveille et regarde le réveil, il est effrayé.
Que dit-il ? En se réveillant, il dit : «

.....

.....

.....

.....

.....

Exercice 2 :

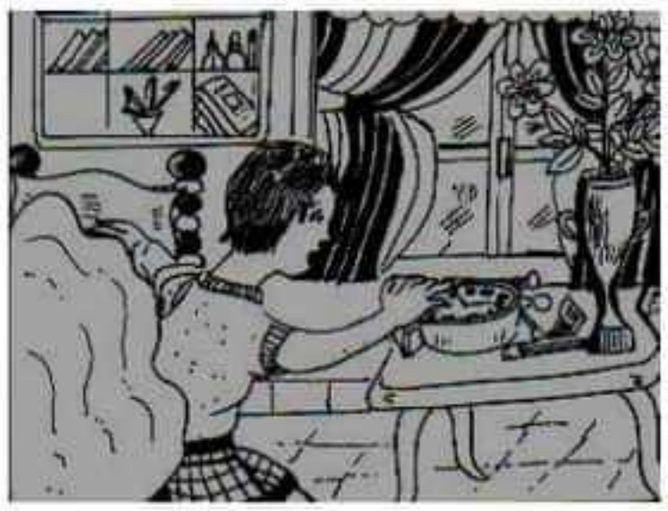

Exercice 3 :

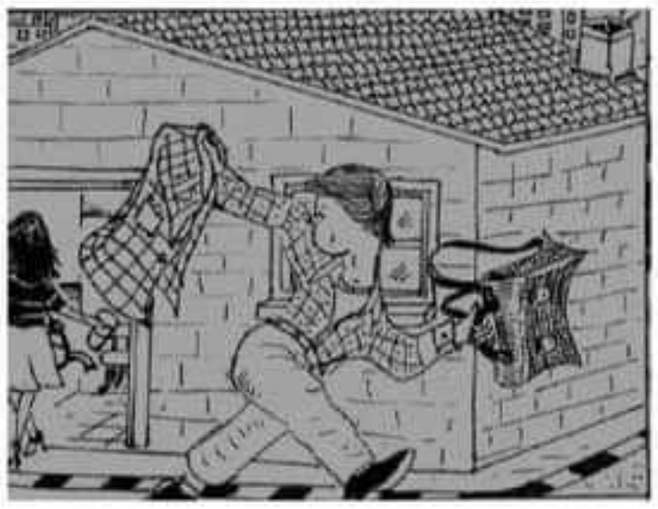

d) Que fait Paul ?

.....

.....

.....

.....

.....

.....

Exercice 4

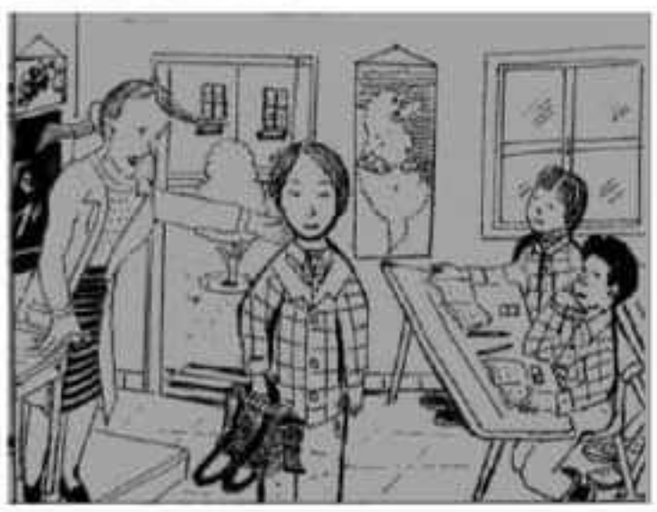

e) - Que dit la maîtresse à Paul ?

.....

.....

C3

C4

C5

C6

C7

www.najahni.tn

.....

- Que répond Paul ?

.....

.....

.....

Evaluation des acquis des élèves de 4ème année

à la fin du 2ème trimestre/ écrit : N°3

CONSIGNES DE PASSATION

Séquence N° 1

C'est l'hiver. Il fait très froid le ciel est couvert de nuages. Alex est en classe avec ses camarades. En sortant de l'école la pluie commence à tomber.

Séquence N° 2

Alex a oublié son parapluie. Il retourne à la maison en courant. Son père lui ouvre la porte. Alex est tout mouillé.

Séquence N° 3

Vite sa maman le fait entrer dans la chambre, le déshabille et lui demande de mettre des vêtements chauds.

Séquence N° 4

Maintenant, Alex est dans son lit Il s'endort. Il a le visage rouge et le front brûlant. Sa maman est inquiète ? Elle apporte un thermomètre et ……..…..

Séquence N° 5

Vite elle prend son téléphone portable et appelle le médecin qui arrive immédiatement.

Séquence N°6

Après avoir examiné Alex, le médecin rédige une ordonnance et s'en va. La maman appelle son mari et lui demande d'aller à la pharmacie pour acheter des médicaments.

www.najahni.tn

Evaluation des acquis des élèves de 4ème année

à la fin du 2ème trimestre/ écrit : N°3

Exercice 1 :

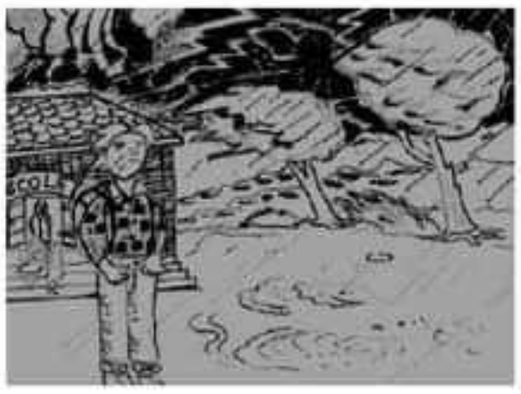

- je regarde le dessin et je réponds aux questions

Comment est Alex ?

.....

.....

.....

.....

.....

Exercice 2 :

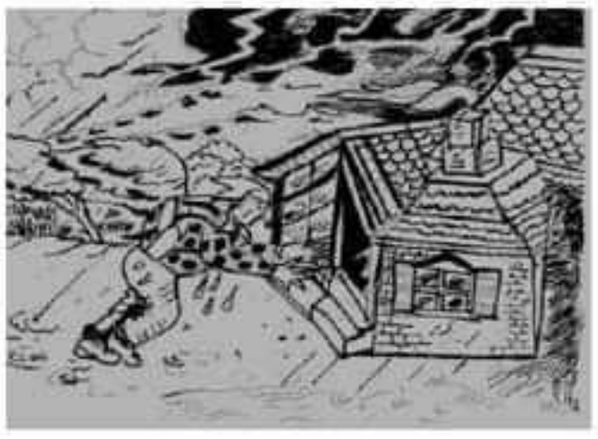

Que fait Alex ?

.....

.....

.....

.....

.....

Exercice 3

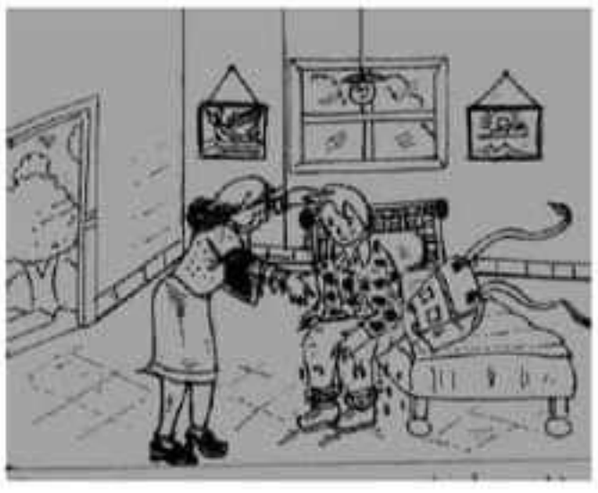

Que dit la maman a son fils ?

.....

.....

.....

.....

.....

www.najahni.tn

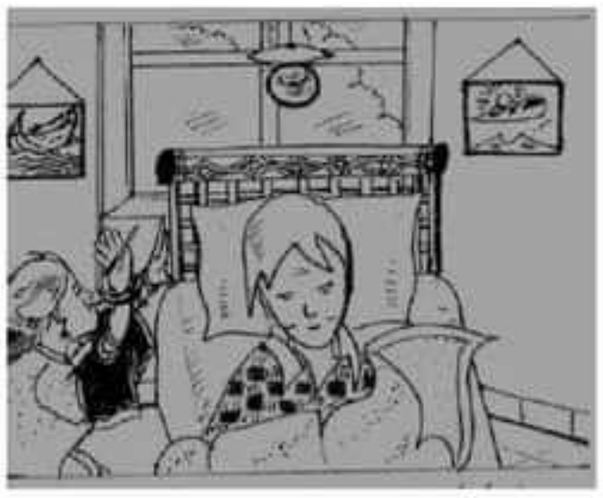

Exercice 4

Pourquoi la maman apporte un thermomètre ?

.....

.....

.....

.....

Exercice 5

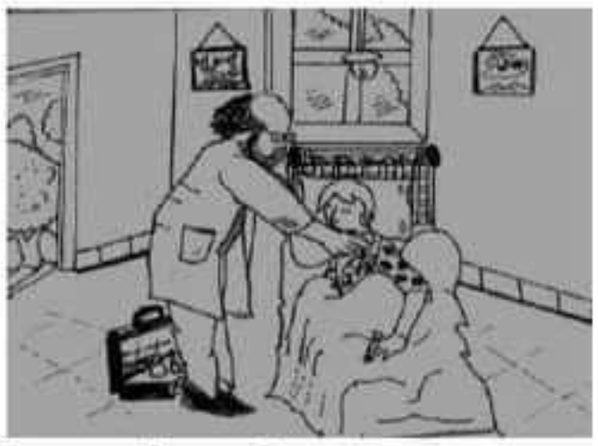

Que fait le médecin ?

.....

.....

.....

.....

Exercice 6

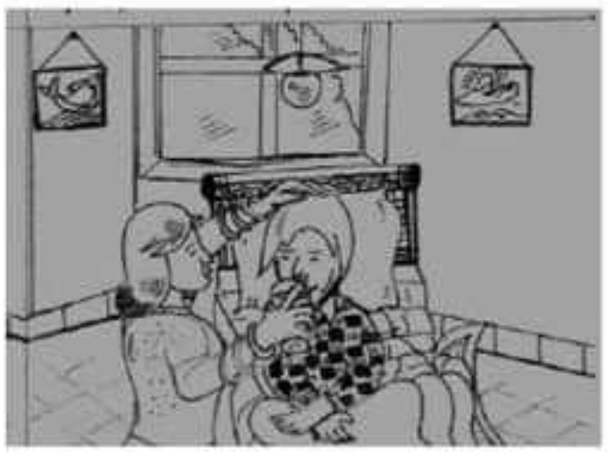

Que fait la maman maintenant ?

.....

.....

.....

.....

.....

Niveaux de maîtrise	Critères minimaux					Critères de perfectionnement	
	C1	C2	C3	C4	C5	C6	C7
- Aucune maîtrise	0	0	0	0	0	De 0 à 3	De 0 à 2
+ Maîtrise minimale insuffisante	0,5 à 1,5	0,5 à 1,5	0,5 à 1,5	0,5 à 1,5	0,5 à 1,5		
++Maîtrise minimale	2	2	2	2	2	Note attribuée	
+++ Maîtrise maximale	2,5 à 3	2,5 à 3	2,5 à 3	2,5	2,5 à 3	.....	.....

www.najahni.tn

مستويات التَملّك	معايير الحدّ الأدنى								معيار التَميّز	
	مع1أ	مع1ب	مع1ج	مع2أ	مع2ب	مع2ج	مع2د	مع2هـ	مع3أ	مع3ب
---	0	0	0	0	0	0	0	0	1	1
+--	0.5	0.5	0.5	0.5	1	0.5	0.5− 1.5−1	0.5	2	2
-++	1	1	1	21	2	1	2	1		3
+++	1.5	1.5	1.5	1.5	3	1.5	3−2.5	1.5	5	

www.najahni.tn

الإسم:..... اللَقب:.....	**تقييم إشهاديّ في نهاية الثّلاثي الثّاني** **الدّرجة الثانية/ السّنة الرّابعة** **مجال اللّغة العربيّة: النّشاط:إنتاج كتابي1**	العدد:

www.najahni.tn

الاسم و اللقب :	تقييم الثلاثي الثاني – إيقاظ علمي	السنة 4

السند 1: شاهد رامي أحد الأفلام الوثائقية على شاشة الحاسوب وأهمّ ما شدّ انتباهه تنوّع الحيوانات وطرق تنقّلها في أوساط مختلفة.

التعليمة -1-: أكمل تعمير الجدول التالي

	نمط تنقّله	وسط تنقّله	أعضاء تنقّله
الكنغر			
الأخطبوط			

معـ1

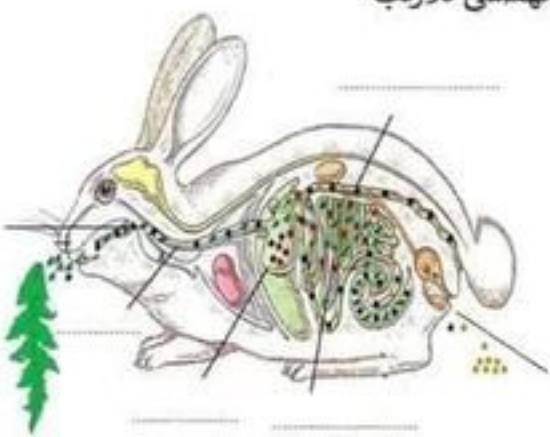

التعليمة -2-: شاهد رامي أرنبا صغيره يأكل بعض الأعشاب الطريّة. أسمّي أجزاء الجهاز الهضمي للأرنب

معـ2

السند 2: انصرف رامي للنوم بعد أن تناول قطعة من المرطّبات دون أن يغسل أسنانه. فعاتبته أمّه على ذلك.

التعليمة -1-: أ – هل أحسن رامي التّصرّف؟

.....

معـ1

www.najahnl.tn

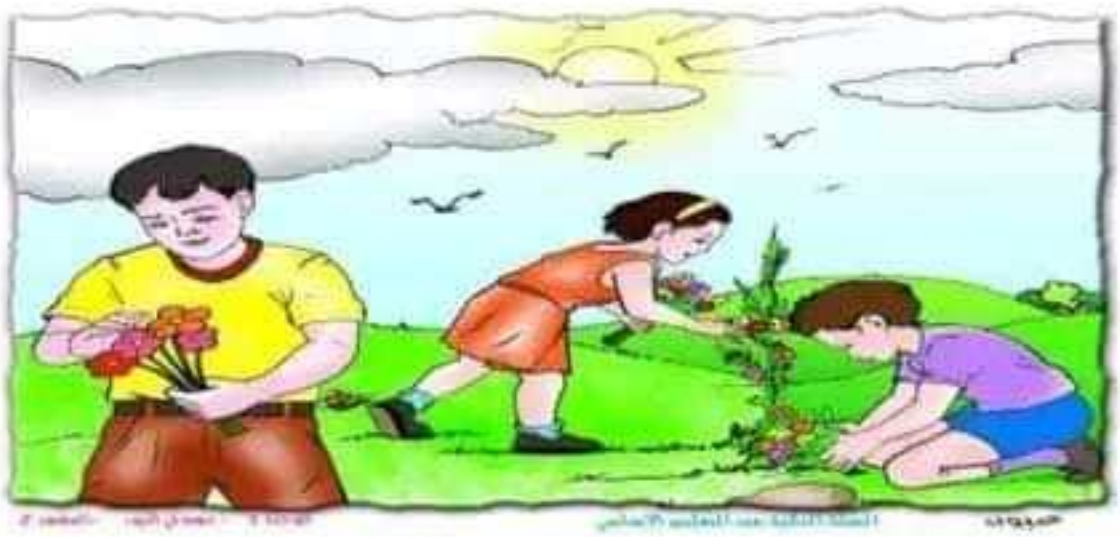

5/ أتأمّلُ المَشْهَدَ التالي ثمّ أنتج ثلاث جمل إسميّة تصِف فيها حَقلاً في فصْلِ الرّبيعِ و أسطّر المبتدأ

.....

.....

.....

.....

.....

.....

.....

.....

.....

مع 2 ب

جدول اسناد الأعداد

	مع1 :	مع2 :	مع 2ب : معيار التميز	الإملاء
---	0	0	0	6
+--	1	5-4-3-2-1	0.5	
++-	2	6	1	
+++	3	9-8-7	2	

www.najahni.tn

المدرسة	تقييم مكتسبات التلاميذ في نهاية الثلاثي الثاني	الإسم و اللقب .....
.....	الرياضيات مع الإصلاح	السنة الرابعة
4		

السند 1 : للعم محمود ضيعتان، إحداهما مربعة الشكل مزروعة خضرا، و الأخرى مستطيلة الشكل بها 24 صفا من أشجار الزيتون بكل صف 18 شجرة، و 12 صفا من أشجار اللوز بكل صف 19 شجرة.

التعليمة 1-1: أحسب عدد أشجار الزيتون بالضيعة. مد 1 ☐ مد 2 ☐

.....

.....

التعليمة 1-2 : أحسب عدد أشجار اللوز بالضيعة. مد 1 ☐ مد 2 ☐

.....

.....

السند 2 : أنتجت الضيعة هذا العام 548 كيسا من الزيتون، فباع في ضيعته 280 كيسا من الزيتون بحساب 46 د الكيس الواحد، ثم باع الأكياس المتبقية بحساب 49 د الكيس الواحد.

التعليمة 2-1: أحسب ثمن بيع أكياس الزيتون في الضيعة بالدينار. مد 1 ☐ مد 2 ☐

.....

.....

التعليمة 2-2 : أحسب ثمن بيع الأكياس المتبقية بالدينار. مد 1 ب ☐ مد 2 ب ☐

.....

.....

.....

.....

التعليمة 2-3 : أحسب المبلغ الجملي الذي قبضه الفلاح بالدينار. مد 1 ب ☐ مد 2 ب ☐

.....

www.najanni.tn

المثال 3 : لمداواة بعض أشجاره ،اشترى العم محمود 3 قوارير من مبيد الحشرات، سعة القارورة الأولى 2 ل و نصف و سعة الثانية 2 ل و 15 تسل و سعة الثالثة 24 تسل.

التعليمة 3-1 : أحوّل السعات التالية:

2 ل و نصف = ... تسل

2 ل و 15 تسل = ... تسل

24 تسل = ... ل و ..... مل

مد 3

المثال 4 :لإحاطة فن الدجاج ، اشترى الفلاّح 48 م من الأسلاك بـ 1360 مي المتر الواحد، و أعدة و دفع للبائع 98 د.

التعليمة 4-1 : أطرح سؤالا مناسبا للوضعية تتطلب الإجابة عنه مرحلتين ثم أجيب عنه.

السؤال : .....

مد 5

التعليمة 4-2 : أجيب عن السؤال:

.....

.....

.....

.....

مد 5

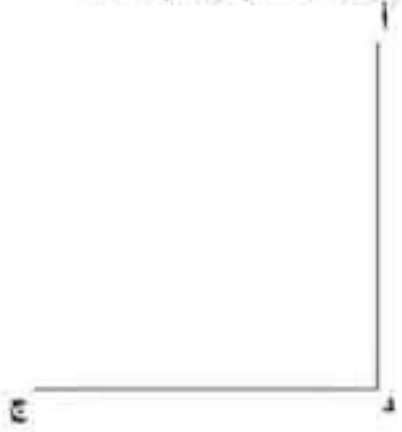

التعليمة 4-2 : لتمثيل الشبكتين أكمل رسم المربع (أ ب ج د) و أرسم مستطيلا (س ص ك هـ) قيس طوله [س ص] = 7 صم و قيس عرضه [ص ك] = 4 صم

مد 4

www.najahni.tn

ب- أعلّل إجـابتي: .....

.....

التعليمة -2-: أكمّل الفراغ بما يناسب: معـ2

- أسنان تطحن الطعام وتسمّى .....
- أسنان تقطّع الطّعام وتسمّى معـ1
- أسنان تمزّق اللّحم و تسمّى .....

- التعليمة -3-: أصلح الإفادة الخاطئة :
- أ- الأنياب ذات تيجان عريضة و مسطّحة معـ3
- .....
- ب- كلّ الأنياب تعوّض
- .....

السند 3: سألت الأمّ ابنها رامي :"هل تناولت عشاءك يا ولدي". فقال لها رامي :" نعم يا أمّي لقد تناولت قطعة مرطّبات ".

التعليمة-1- : ما رأيك في وجبة العشاء التي تناولها رامي ؟ معـ1

.....

هل تناول رامي وجبة غذائيّة متوازنة؟ لماذا؟ معـ2

.....

.....

التعليمة-2-: أكمّل تعمير الجدول التالي: معـ1

الغذاء	مصدره	المجموعة التي ينتمي إليها	وظيفته
لحم	.....	.....	.....
عصير برتقال	.....	.....	.....

السند 4: وقف رامي في شرفة النافذة فتفاجأ بالستائر تتطاير عاليا

التعليمة-1-

أ – ما الذي حرّك السّتائر؟ معـ1

.....

معـ2

www.najahni.tn

ب – أذكر حالة أخرى مشابهة و أبيّن سببها؟

.....

.....

معـ2

التعليمة-2- أذكر 3 خصائص للهواء ؟

❖.....

❖.....

❖.....

معـ3

التعليمة -3-: أصلح الإفادة الخاطئة :

أ- تنتشر الروائح عبر الهواء.

.....

ب- يتمدّد الهواء بالبرودة ويتقلّص بالحرارة

.....

ج – الهواء الملوّث له شكل وليس له رائحة و لون.

.....

www.najahni.tn

Ecole primaire Bircharef Zribi Soufiene	Examen de lecture compréhension Semestre 2	Nom et prénom ..... Classe 4ème

.....

Aujourd'hui, toute la famille va à la plage. Delphine a pris sa bouée, Sophie son seau, sa pelle et son râteau et papa son appareil photo. « Je vais photographier mes fillettes et mon garçonnet ! » dit-il, tout heureux, à maman.

Papa plonge tout de suite dans la mer puis il appelle Philippe. Mais, debout sur le sable, le garçon reste immobile et muet. « laisse-le tranquille ! dit maman à papa. Il a peur des grosses vagues. Il est encore petit : Il préfère jouer avec ses sœurs qui construisent un château de sable.

Plus tard, les enfants vont à la piscine des petits pour glisser sur le toboggan. Philippe est ravi parce que l'eau est peu profonde.

Mais bientôt Delphine dit :

« moi, je suis grande !je vais à la piscine des grands.»

Mais dès que la fillette a plongé dans l'eau.

Le maître-nageur intervient : « tu es trop petite, tu dois sortir de l'eau ! » ordonne-t-il à Delphine.

Alors, pour se consoler, la fillette va se promener avec sa sœur jusqu'au phare, au bout de la jetée

Je réponds aux questions

(1)Je relis par une flèche

La famille va à

- La campagne
- la forêt
- La plage

C2

(2)J'écris le nom de celui qui la dit

« Tu dois sortir de l'eau !» .....

« Laisse-le tranquille. » .....

« Je vais photographier mon garçonnet.» .....

C2

www.najahni.tn

(3)Que fait Philippe lorsque son père l'appelle ?

.....

C3

Relève la phrase du texte

.....

(4)Ou vont les enfants et pourquoi ?

C4

.....

Justifie ta réponse

C3

.....

(5) Philippe préfère nager dans l'eau profonde oui ou non

C4

La phrase du texte.....

.....

C3

(6) Je barre ce qui est faux

Le rendre malheureux

Pour se consoler ce la veut dire le faire plaisir

C4

Pour l'aider à oublier la peine

C3

(7)

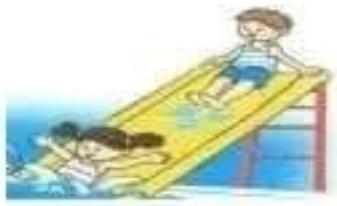

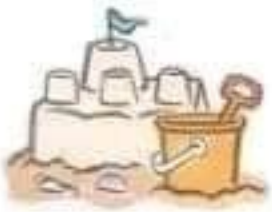

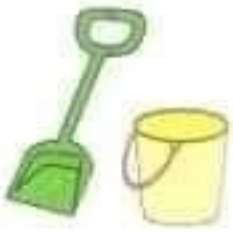

Ecris le nom de chaque image

....

(8) donne un titre à ce texte

.....

C3

C6

www.najahni.tn

	تقييم مكتسبات التلاميذ في نهاية الثلاثي الثاني	السنة الرابعة
	المادّة : قراءة وفهم	العدد $\frac{}{20}$
الاسم و اللّقب :		

النص :

تسرّبت أشعة الشمس فملأت الغرفة نورا وبعثت النّشاط في سامي فأفاق من نومه وهو يشعر بفيض من السّعادة فقد كان ينتظر هذا اليوم بكلّ شوق كي ينظّف البستان المنزلي ويغرس فيه بعض النّباتات الجديدة. ولمّا أضناه العمل خرج إلى منطقة الحيّ الخضراء فأطرب المكان نفسه وبعث فيه أحلاما زاهية فراح يطوف بين أشجارها.

وفجأة هوى أمامه بلبل صغير ذو ريش كثيف ورأس مرتخ وجناح مجروح. اقترب منه سامي بحذر وأخذه بعطف وداعب ريشه الجميل بلطف وجسّ جسمه الهزيل برأفة وبقي يفكّر في أمر هذا العصفور الذّي انحبست النّغمة في أعماقه وترك الجنّة في عشّه.

أسرع إلى المنزل وقدّم لصديقه الجديد الطّعام ثمّ عالجه مخفّفا عنه بعض اللآلام فدبّت الحياة فيه من جديد. وبعد وقت قصير بدأ ينشد أعذب الألحان. نظر سامي إلى البلبل وقد اغرورقت عيناه دموعا من الفرح وقال في نفسه : "هل أحمله إلى مقر جمعيّة الرفق بالحيوان أم أبقيه معي يؤنس وحدتي؟"

www.najahni.tn

	تقييم مكتسبات التلاميذ في نهاية الثلاثي الثاني	السنة الرابعة
	المادّة : قراءة وفهم	العدد $\frac{}{20}$
الاسم و اللّقب :		

الأسئلة

1- أين تدور أحداث النص؟ (أضع علامة x أمام الإجابة الصحيحة)

في حديقة المنزل ☐ في حديقة الحي ☐ في جمعية الرفق بالحيوان ☐

2- أشطب الخطأ :

تتصف شخصيّة سامي في هذا النّص بـ :

- الكسل والخمول
- النّشاط والحيويّة
- حبّ العمل
- الحنان والعطف.

معـ 2 ا

3- يفتقد البلبل إلى : (اذكر ثلاثة عناصر)

❶ .....

❷ .....

❸ .....

4- أرتب الأحداث حسب تعاقبها الزمني :

◯ اعتنى سامي بالبلبل وداوى جناحه

◯ نظّف سامي البستان المنزلي

◯ خرج إلى منطقة الحيّ الخضراء

◯ هوى بلبل صغير من أعلى الشجرة

معـ 2 ا

5- خطّط سامي للقيام بعمل مفيد في هذا اليوم.

القرينة:.....

.....

www.najahni.tn

- شعر البلبل الجريح بشعور غريب.

القرينة:.....

.....

معـ 2 ج

- حيرة سامي إزاء مصير البلبل الصّغير.

القرينة:.....

.....

6 أقدّم مرادفا للكلمات المسطّرة :

- لمّا أضناه التّعب = ...

- هوى أمامه بلبل صغير = ...

- فدبّت الحياة فيه = ...

معـ 2 ب

معـ 3

7- ما رأيك في تصرّف سامي مع البلبل ؟

.....

.....

عتبة 1

- احتار سامي ازاء هذا البلبل الصّغير، لو كنت مكانه كيف تتصرّف ؟ ولماذا ؟.

.....

.....

.....

.....

عتبة 2

معايير الحد الأدنى								معيار التميز	
	معـ 2 أ					معـ 2 ب	معـ 2 ج	معـ 3	
انعدام التملك	0					0	0	عتبة 1	عتبة 2
دون التملك الأدنى	0,5	1	1,5	2	2,5	1،5	1،5	من 0 إلى 2	من 0 إلى 3
التملك الأدنى	4					3	3		
التملك الأقصى	4,5	5	5,5	6		4,5	4,5		

www.najahni.tn

موسوعة التلميذ

تقييم نهاية الثلاثي الثاني
قواعد اللغة

السنة الرابعة
السنة الدراسية
2023_2022

الاسم و اللقب:.....

1/ أقرأ النّصّ و أفصِلُ بين جُمَلِهِ بخطّ مائلٍ. مع 1

اليومُ رَائِعٌ فَالطَّبِيعَةُ زَاهِيَةٌ وَ النَّسِيمُ عَلِيلٌ وَ مُنْعِشٌ وَ الغَابَةُ مُخْضَرَّةٌ وَ العَصَافِيرُ كَثِيرَةُ العَدَدِ وَ عَبِيرُ الأَزْهَارِ فِي كُلِّ الأَرْجَاءِ

2/ أَجْعَلُ المبتدأ في كلّ جملةٍ مفردتينِ. مع 2 أ

✓ الفصل رَائِعٌ ⟵ .....

✓ الغَابَةُ مُخْضَرَّةٌ ⟵ .....

✓ الطَّبِيعَةُ زَاهِيَةٌ ⟵ .....

3/ أُعِيدُ قِرَاءَةَ النَّصّ ثُمَّ أُعَمِّرُ الجَدْوَلَ المُوالي: مع 2 أ

(ملاحظة : أكتب الخبر فقط)

الخبر مفردتان تربطهما واو	الخبر جار و مجرور	الخبر مفردان الثانية تعرف الأولى
.....	.....	.....

4/ أَجْعَلُ الجُمْلَتَيْنِ جُمْلَةً وَاحِدَةً : مع 2 أ

- الأَزْهَارُ فَوَّاحَةٌ. – الأَزْهَارُ مُلَوَّنَةٌ

الجملة : .....

أُكَمِّلُ الفَرَاغَ بِمَا يُنَاسِبُ : مع 2 أ

➢ الخِرْفَانُ ..... (مفردة واحدة)

➢ ..... هَادِئٌ وَ جَمِيلٌ. (مفردة واحدة)

www.najahni.tn