دفتر العطلة

في

السنة 3

اللغة العربية

الرياضيات

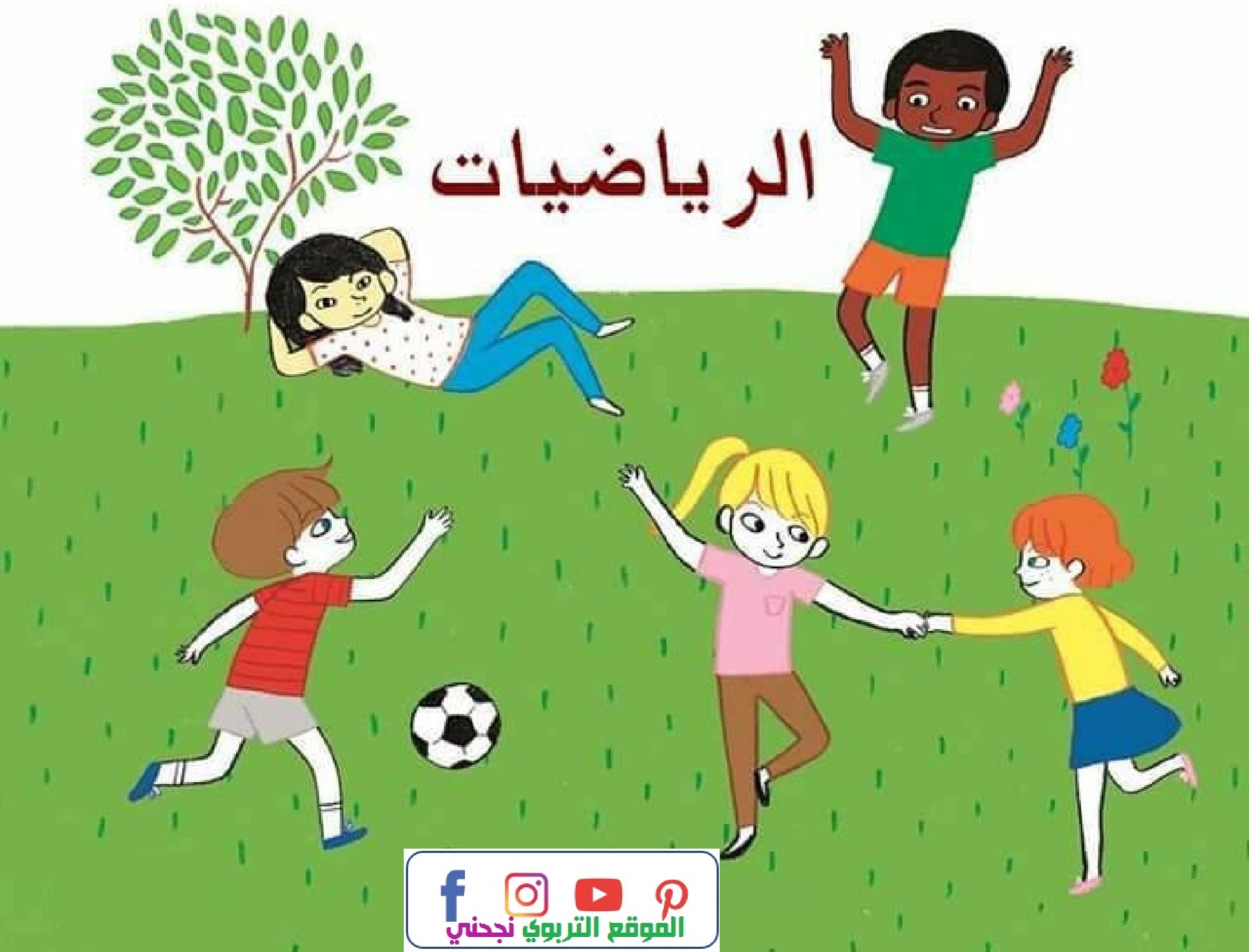

الموقع التربوي نجحني

اللغة العربية

التمرين الأول :

- ضع كل كلمة في الخانة المناسبة :

أكل ، الزّهرة ، النّحلة ، النّملة ، يطير ، العشّ ، العصفور ، وصلت ، باع ، نظرت، خاف ، عسل ، كبريت ، وصف ، نسيت ، زرعٌ .

الفعل	الاسم
.....	.....
.....	.....
.	.

التمرين الثاني :

- رتب الجمل التالية لتحصل على جمل مفيدة :

- بغزارة – الأمطار – هطلت .
- .....
- إلى – السوق – والدي ، ذهب .
- .....
- محفظته – الطاولة – وضع – على .
- .....
- المسافر – عاد – غياب – بعد – طويل .
- .....

التمرين الثالث :

- حول الكلمات التي تحتها خط من المعرفة إلى النكرة :

- راجعتُ الدّرس ليلة أمس . .....
- لبس المعطف الأسود . .....
- لقي الرّجل الكبير . .....

www.najahni.tn

- شربتُ القهوة الساخنة . .....
- أكل التّفاحة الخضراء . .....
- وصلت المرأة الجميلة . .....

التمرين الرابع :

- حول الكلمات التالية من المؤنث إلى المذكر :

المفرد المؤنث	المفرد المذكر
جدة	.....
طبيبة	.....
مسرورة	.....
محظوظة	.....
مسكينة	.....
موجودة	.....
حاضرة	.....

التمرين الخامس :

- املأ الفراغ بالضمير المناسب : أنتَ – أنتِ – أنتما – أنتم – أنتن .

- ..... عدتَ .
- ..... قرأتِ .
- ..... قرأتم .
- ..... سكنتن .
- ..... عدتما .
- ..... عدتن .
- ..... عدتِ .
- ..... قرأتَ .
- ..... قرأتن .
- ..... سكنتم .
- ..... سكنتما .
- ..... قرأتما .

التمرين السادس :

- صرف الفعل " سمع " في الماضي مع الضمائر الآتية :

أنا – أنتَ – أنتِ – أنتما – أنتن - هو - هي .

.....

.....

.....

www.najahni.tn

التمرين السابع :

- حول الكلمات التالية من المفرد إلى الجمع :

المفرد	الجمع
جار	.....
كبش	.....
ابن	.....
فأر	.....
خال	.....
مطعم	.....
مسجد	.....
أم	.....
فقير	.....

التمرين الثامن:

- حول الكلمات التالية من المفرد إلى جمع التكسير:

المفرد	الجمع
مريض	.....
طفل	.....
جد	.....
خال	.....
عم	.....
مدرسة	.....
باب	.....
ولد	.....
مقهى	.....

نجحني
www.najahni.tn

التمرين الرابع :

لشراء هدية للأم في عيد ميلادها تشارك الإخوة الثلاث بالمبلغ التالي :

ساهم أحمد بـ 1850 دينارا و ساهم رضا بضعف المبلغ أما سلمى فساهمت بـ 145 دينارا أقل من أحمد .

- ما هو ثمن الهدية ؟

الوضعية الإدماجية

قطع مسافر في اليوم أول مسافة 832 Km ، و في اليوم الثاني مسافة 573 Km ، وفي اليوم الثالث مسافة 297 Km ، و كان عداد السيارة يشير قبل بداية السفر إلى العدد 9' Km

- ماهي المسافة التي قطعها المسافر ؟
- ماهي المسافة الكلية التي قطعتها السيارة ؟

نجحني

الرياضيات

التمرين الأول : احسب ما يلي :

5 × 6 = ...	3 × 6 = ...	8 × 4 = ...
7× 7 = ...	9 × 7 = ...	8 × 8 = ...
6 × 6 = ...	4 × 4 = ...	5 × 5 = ...
2 × 2 = ...	9 × 9 = ...	3 × 3 = ...

التمرين الثاني : أحسب ما يلي دون وضع العملية :

2 × 30 = ...	8 × 100 = ...	5 × 10 = ...
3 × 50 = ...	17 × 100 = ...	35 × 10 = ...
5 × 300 = ...	6 × 1000 = ...	122 × 10 = ...

التمرين الثالث : أنجز العمليات التالية عموديا :

5 × 234 = ...	4 × 678 = ...	6 × 246
8 × 73 = ...	7 × 46 = ...	9 × 123

التمرين الرابع : اكمل :

نصف 4 :	نصف 12 : .....
نصف 6 :	نصف 20 : .....
نصف 8 :	نصف 30 : .....
نصف 10 :	نصف 40 : .....
نصف 100 :	نصف 60 : .....
نصف 1000 :	نصف 70 : .....
نصف 80 :	نصف 90 : .....

دراسة النص

النص

يحكى في قديم الزمان، أن دبًا كان يعيش في الغابة في عطش، و بينما هو متجول فيها وجد بئرا فأطل عليه فرأى ثعلبا في قاعه، سأل الدب الثعلب قائلا : " ماذا تفعل يا هذا؟ " أجابه بسخرية: لقد وجدت فريسة ، فهل نتقاسمها؟ "، قال الدب : " أنا لا أستطيع النزول إليك"، أجابه الثعلب قائلا: " أنزل الدلو المعلقة أمامك".

استقر الدب بالدلو، فجعل دلْو الدّب ينزل و دلو الثعلب يصعد، حتى خرج الثعلب من البئر و نجا، بينما بقي الدب بقعره.

و هكذا بفضل حيلة الثعلب و مكره أنقذ نفسه من الهلاك.

فهم المعنى و توظيف اللغة:

1- هات عنوانا مناسبا للنص.

.....

2- ماذا كان يفعل الدب في الغابة؟

.....

3- كيف نجا الثعلب بنفسه؟

.....

4- اربط الكلمات بضدها :

* العطش * الصعود
* النزول * الارتواء
* الحيلة * الغباء

5- استخرج من النص ما يلي:

جملة فعلية	ضمير متصل	جملة اسمية	فعل	اسم	كلمة تنتهي بألف مقصورة

www.najahni.tn

مشكلة 2.

إذا كان عدد تلاميذ السنة الثالثة ابتدائي هو 120 تلميذا و عدد المواد التي يمتحن فيها التلاميذ هو 8 .

- ما هو عدد الأوراق التي يجب على المعلمة طبعها ؟

مشكلة 3.

عند اقتراب عيد الأضحى ، قام فلاح بجمع ما لديه من الغنم فوجدها 345 رأسا ، فباع لجزار الحي 44 خروفا و باع في السوق ضعف ما باع للجزار ، و تصدق بنصف ما باع للجزار .

- ما هو عدد الخرفان التي باعها في السوق ؟
- ما هو عدد الخرفان التي تصدق بها ؟
- ما هو عدد الخرفان الباقية ؟

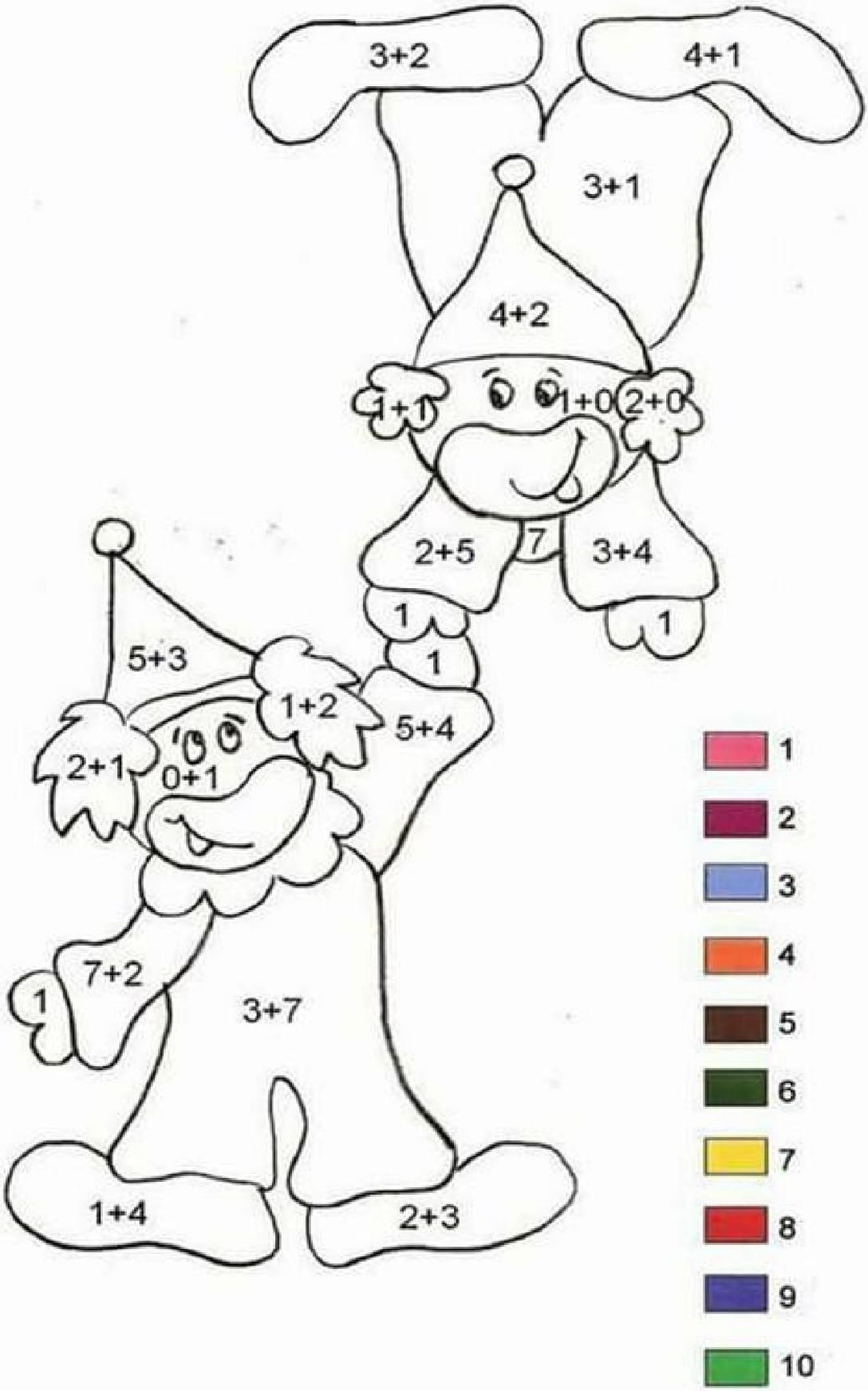
3+2
4+1
3+1
4+2
1+1
1+0
2+0
2+5
7
3+4
1
1
1
5+3
1+2
5+4
2+1
0+1
7+2
1
3+7
1+4
2+3
1
2
3
4
5
6
7
8
9
10

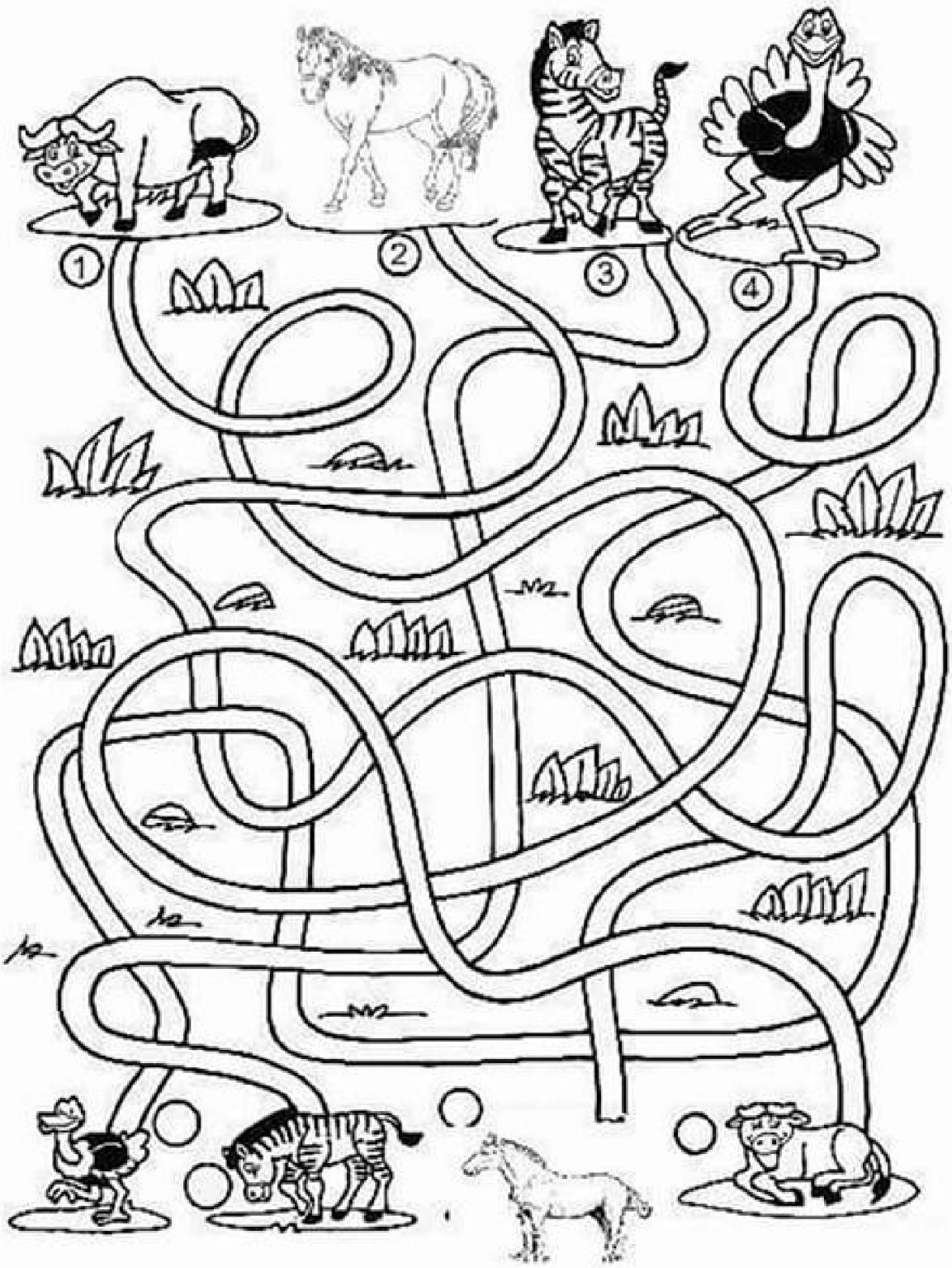
1
2
3
4

مشكلة 2.

إذا كان عدد تلاميذ السنة الثالثة ابتدائي هو 120 تلميذا و عدد المواد التي يمتحن فيها التلاميذ هو 8 .

- ما هو عدد الأوراق التي يجب على المعلمة طبعها ؟

مشكلة 3.

عند اقتراب عيد الأضحى ، قام فلاح بجمع ما لديه من الغنم فوجدها 345 رأسا ، فباع لجزار الحي 44 خروفا و باع في السوق ضعف ما باع للجزار ، و تصدق بنصف ما باع للجزار .

- ما هو عدد الخرفان التي باعها في السوق ؟
- ما هو عدد الخرفان التي تصدق بها ؟
- ما هو عدد الخرفان الباقية ؟

www.najahni.tn

التمرين الخامس :أكتب التوقيت بالأرقام :

- الثامنة و النصف صباحا : .....
- العاشرة و الربع ليلا : .....
- الخامسة و عشر دقائق مساء : .....

منتصف النهار : .....

منتصف الليل : .....

مشكلة 1.

يستعمل مطعم 115 لترا من الماء للطبخ و 350 لترا للتنظيف و 80 لترا للشرب في كل يوم عمل.

- احسب كمية الماء المستهلكة في كل يوم عمل .
- ما هي كمية الماء المستهلكة في 10 أيام من العمل ؟

* Color the following weather pictures:

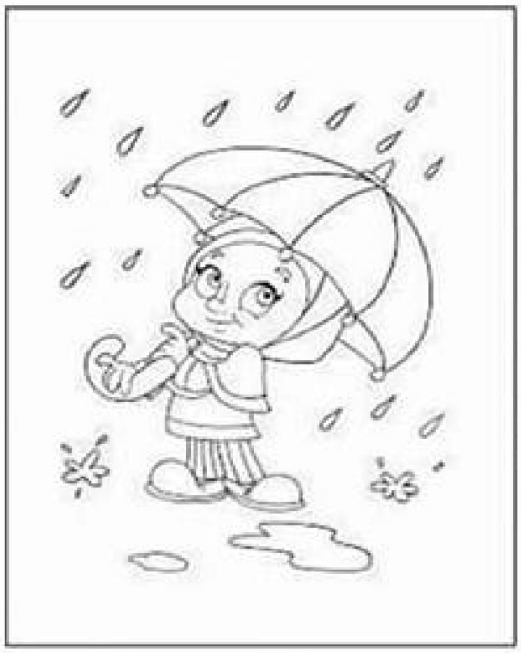

rainy

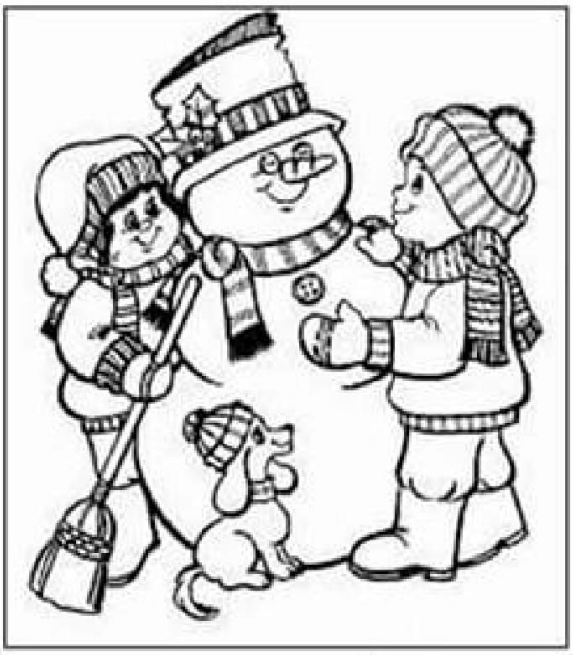

snowy

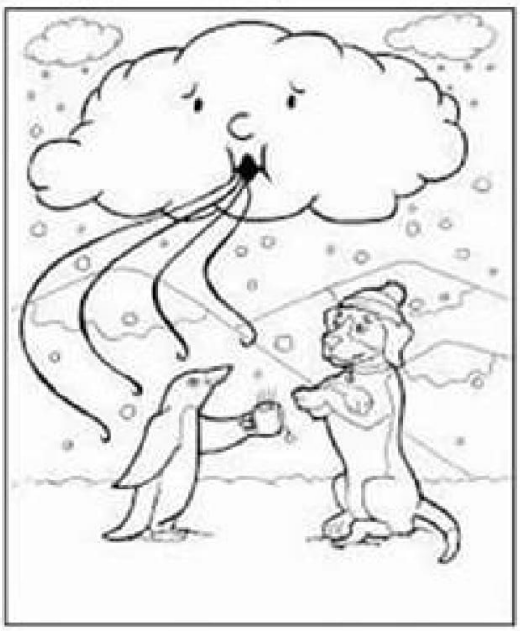

windy

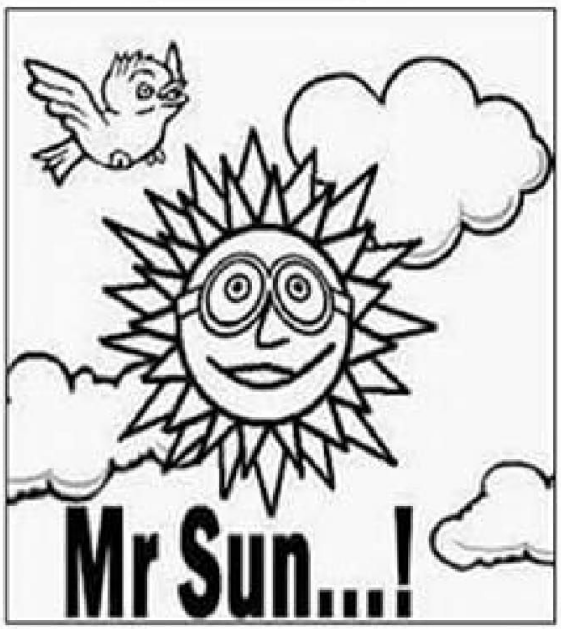

sunny

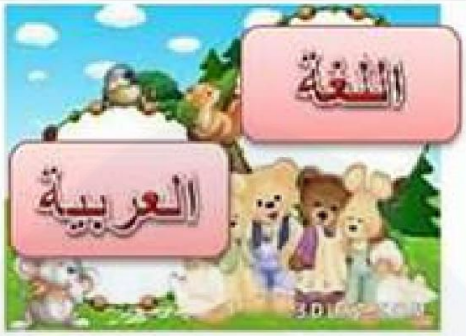

التمرين الأول

أكون بالكلمات الآتية جمل فعلية و ثلاث جمل أسمية :

- اليوم ــ هذا ــ شديد ــ البرد
- الثلوج ــ بغزارة ــ تساقطت
- الأطفال ــ عاد ــ مسرورين

- مهذبة ــ أمينة ــ بنت
- مجتهد ــ أنا ــ تلميذ
- الشمس ــ أشرقت

1- .....
2- .....
3- .....

1- .....
2- .....
3- .....

التمرين الثاني:

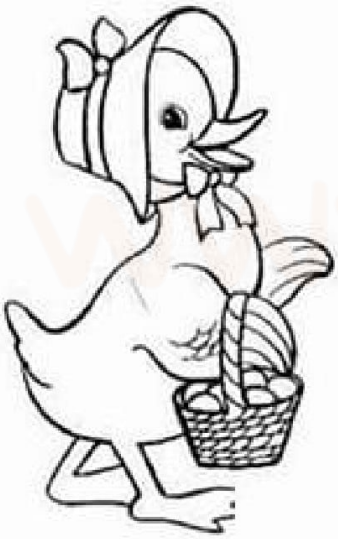

أ/ أضيف صفة مناسبة مكان الفراغ:

- إرتوت الأزهار .....
- تسلّق القرد الشجرة .....
- دخل الطفل إلى بهو.....

ب / أضيف حالا مناسبا مكن الفراغ :

- استيقظ الفلاح .....
- عاد الأولاد من النزهة .....
- نزل المطر .....