نموذج كراس القسم التحضيري

تربية علمية والرياضيات

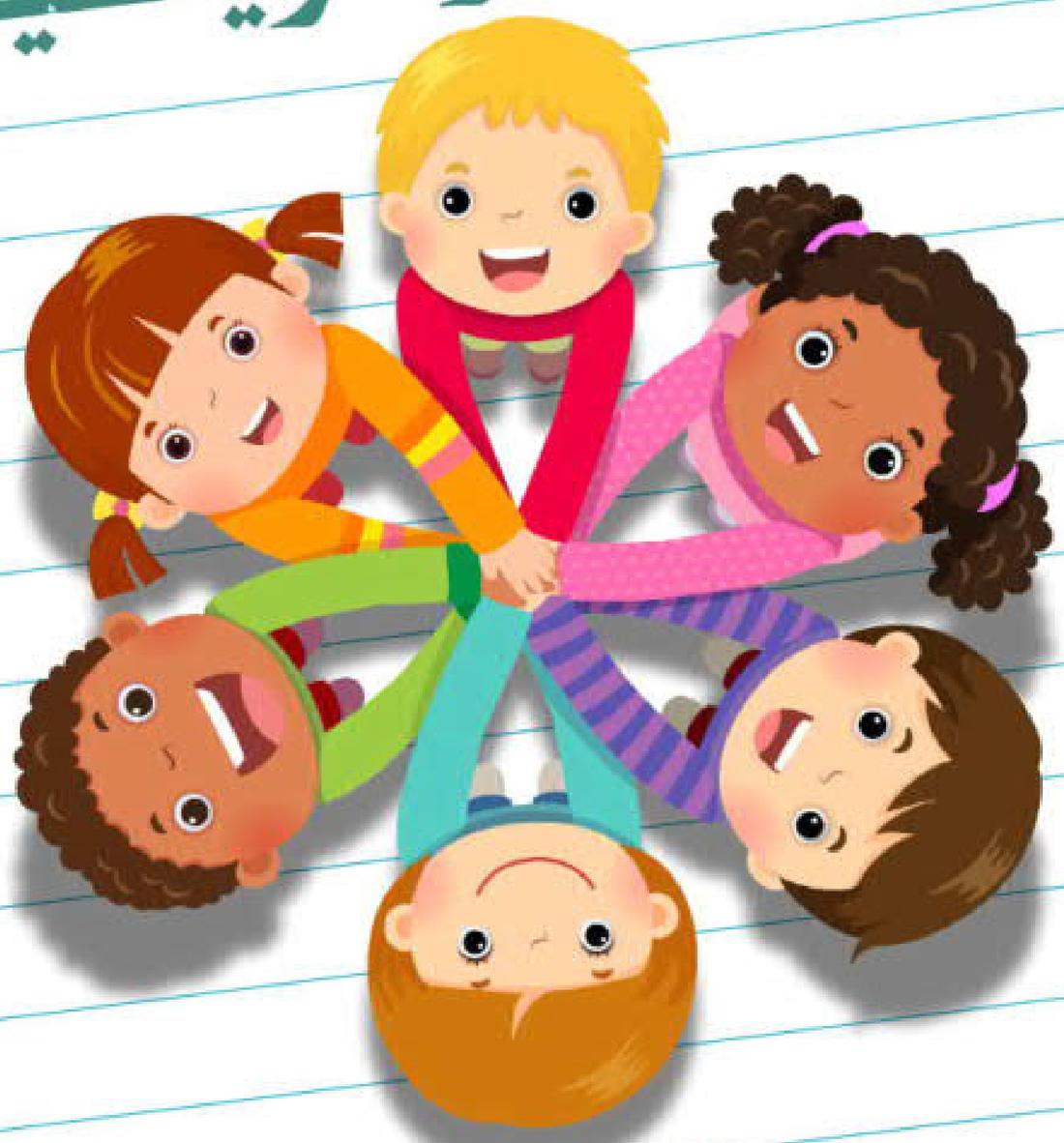

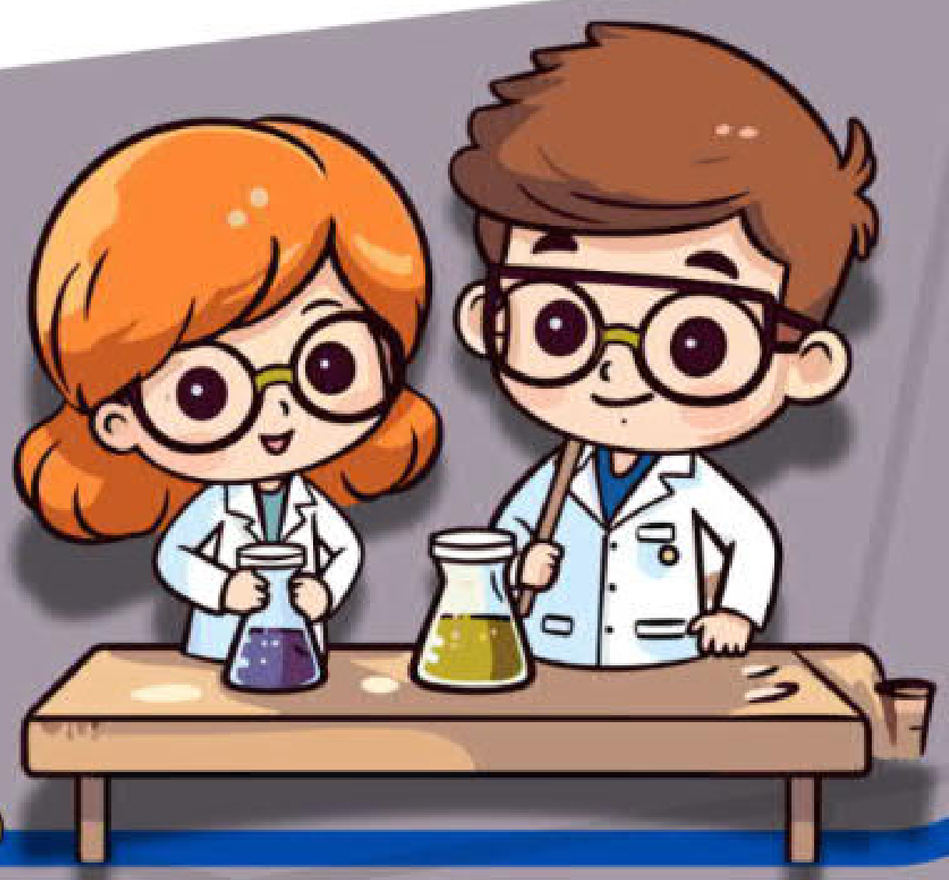

1+3=

2x2=

نجّحني

www.najahni.tn

يوم: ..... / ..... / .....

الموضوع: عَلَى / تَحْتَ

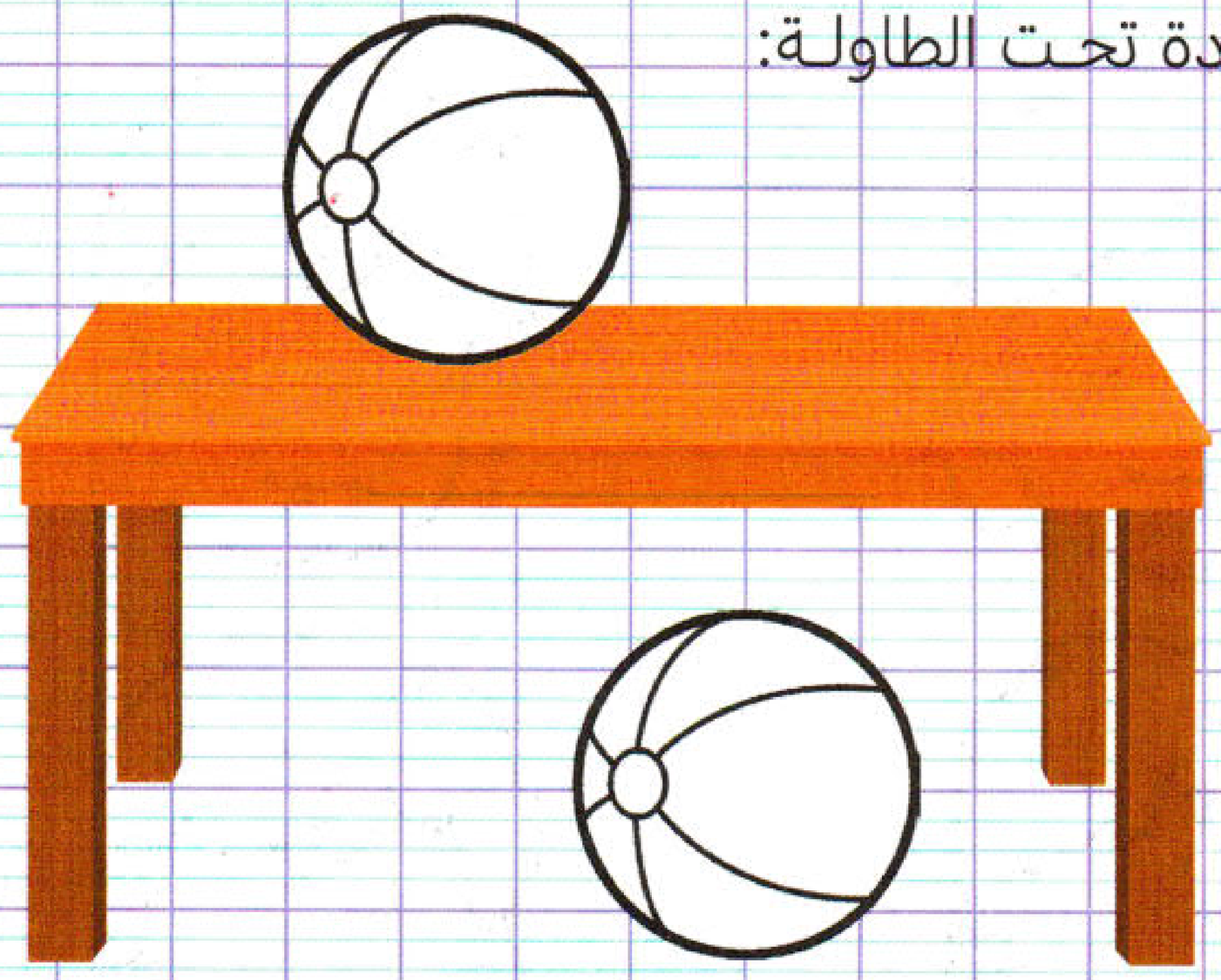

ألون بالأزرق الكرة الموجودة على الطاولة وبالأصفر الكرة الموجودة تحت الطاولة:

يوم: ..... / ..... / .....

الموضوع: أَمَامَ / وَرَاءَ

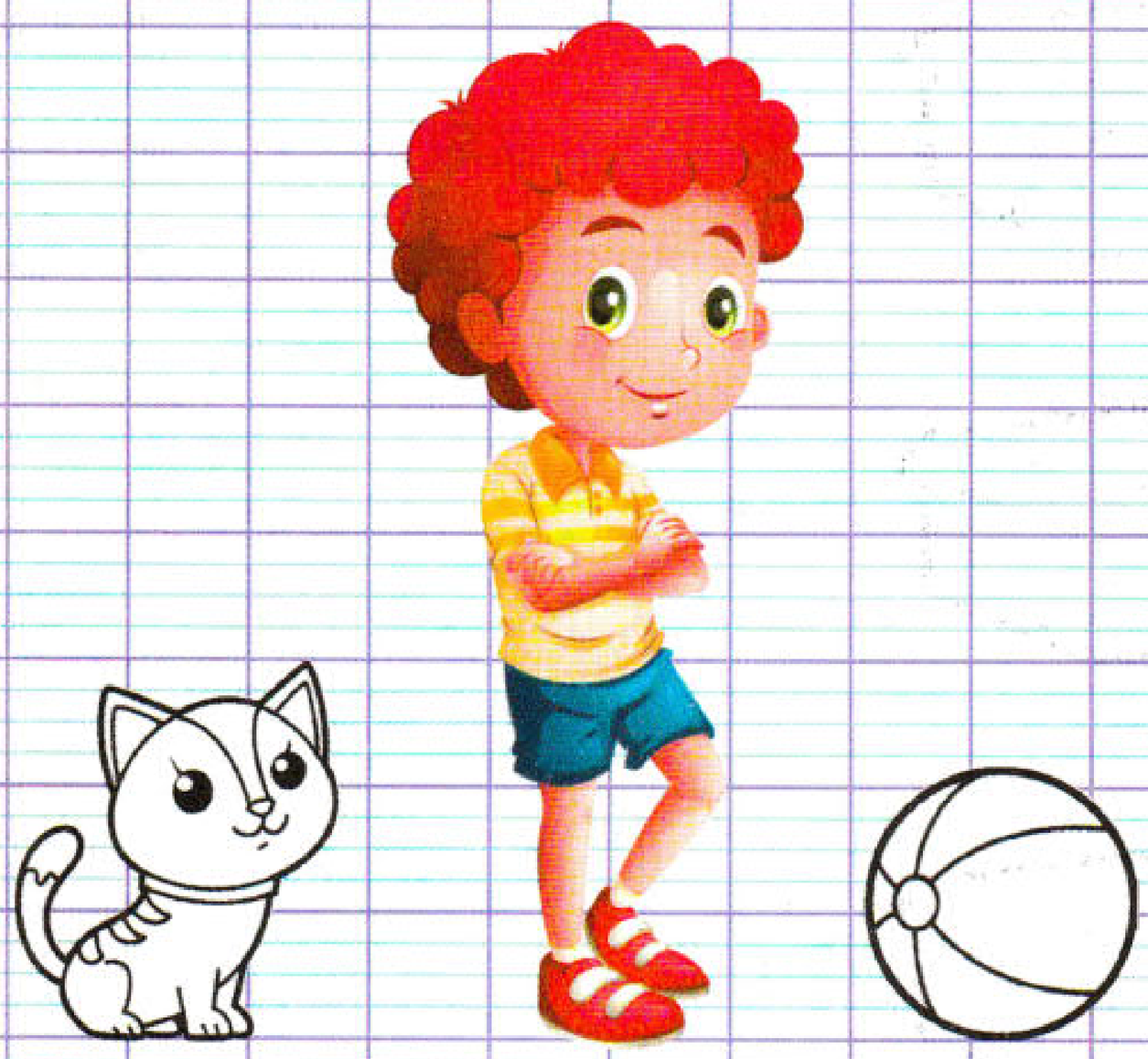

ألون بالأحمر ما يوجد وراء الطفل وبالأصفر ما يوجد أمامه.

www.najahni.tn

يوم: ..... / ..... / .....

الموضوع: أَكْتَشِفُ جِسْمِي : وَجْهِي

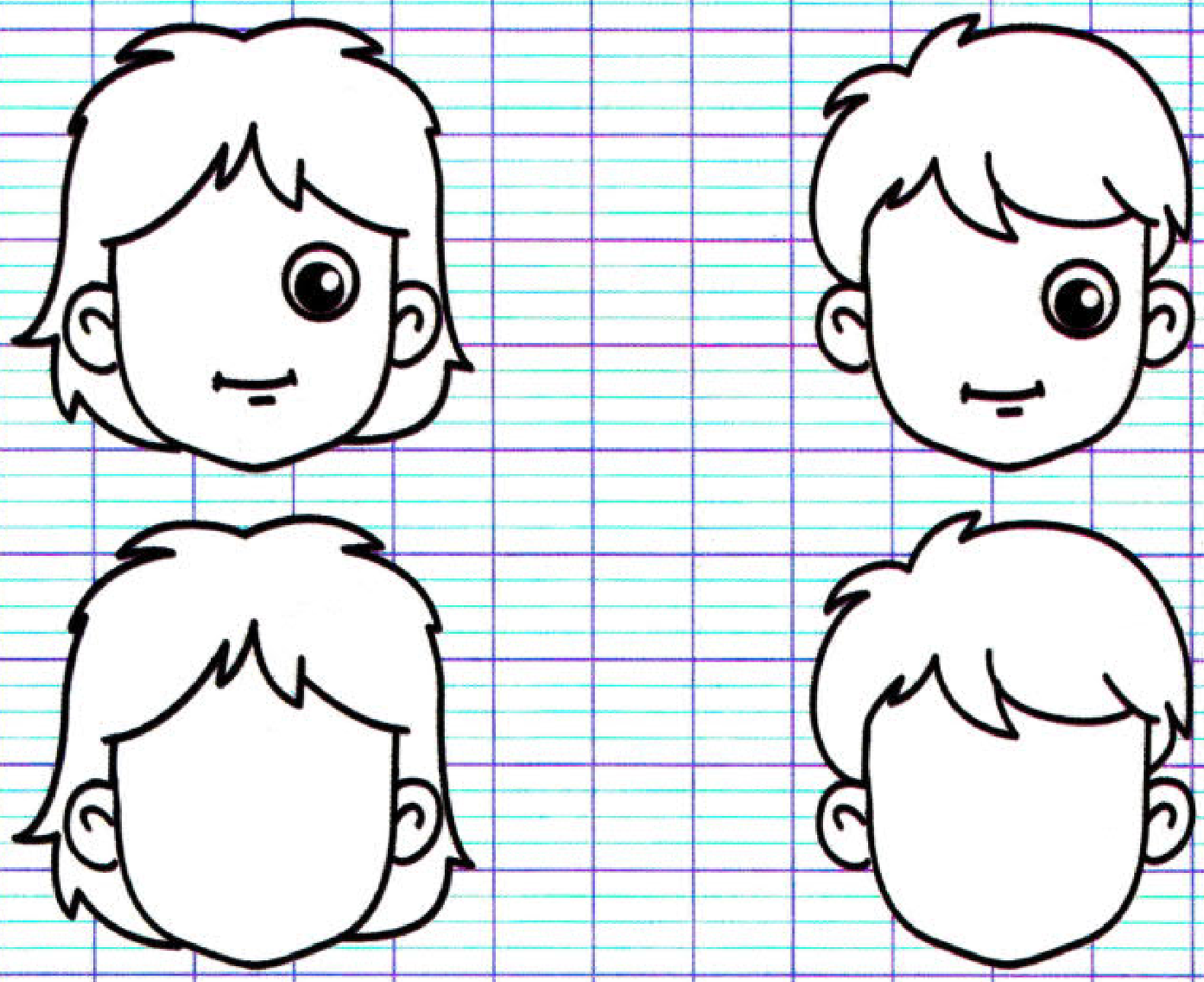

أكمل في كل وجه العناصر الناقصة

يوم: ..... / ..... / .....

الموضوع: فَوْقَ / تَحْتَ

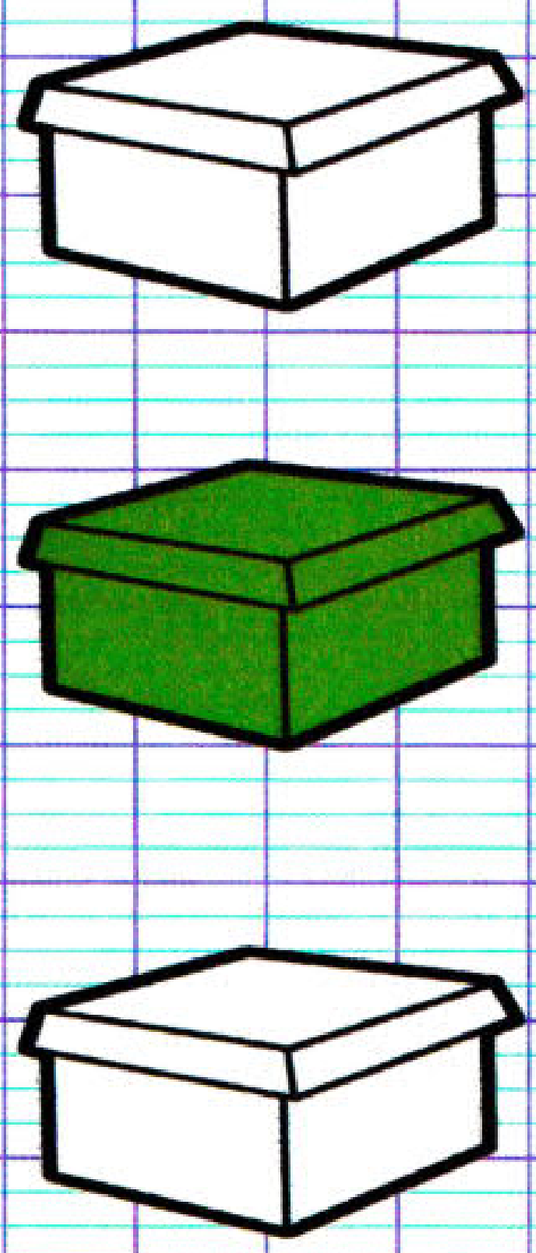

لون بالأزرق العلبة الموجودة تحت العلبة الخضراء وبالأحمر العلبة الموجودة فوق العلبة الخضراء.

www.najahni.tn

يوم: ..... / ..... / .....

الموضوع: دَاخِل / خَارِج

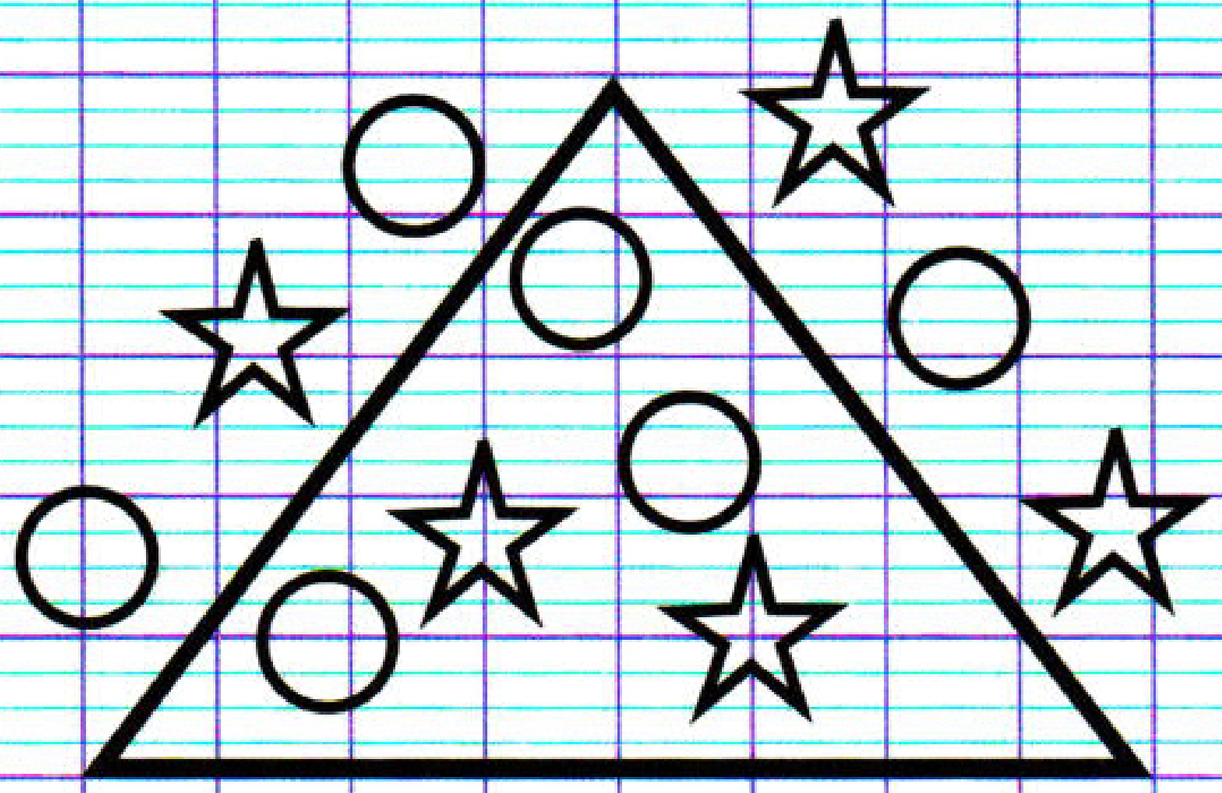

ألـون الأقـراص الموجـودة داخـل الحيّـز بالأخْضـر والنُّجـوم المَوْجـودةَ خـارج الحيّـز بالأحْمـر.

يوم: ..... / ..... / .....

الموضوع: الحَوَاس

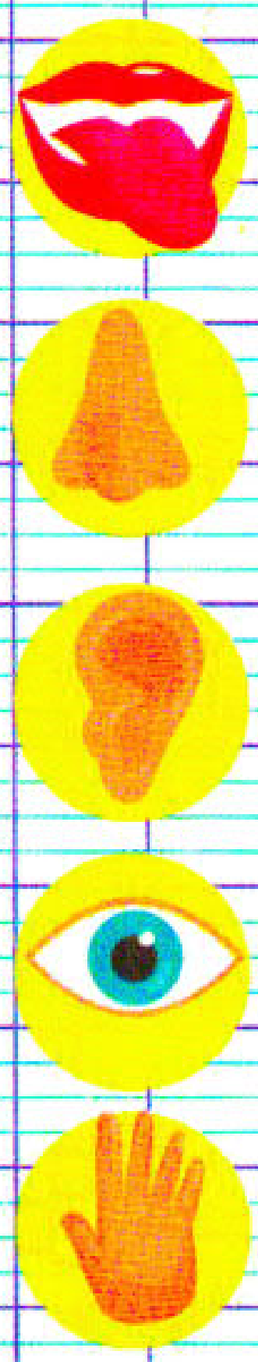

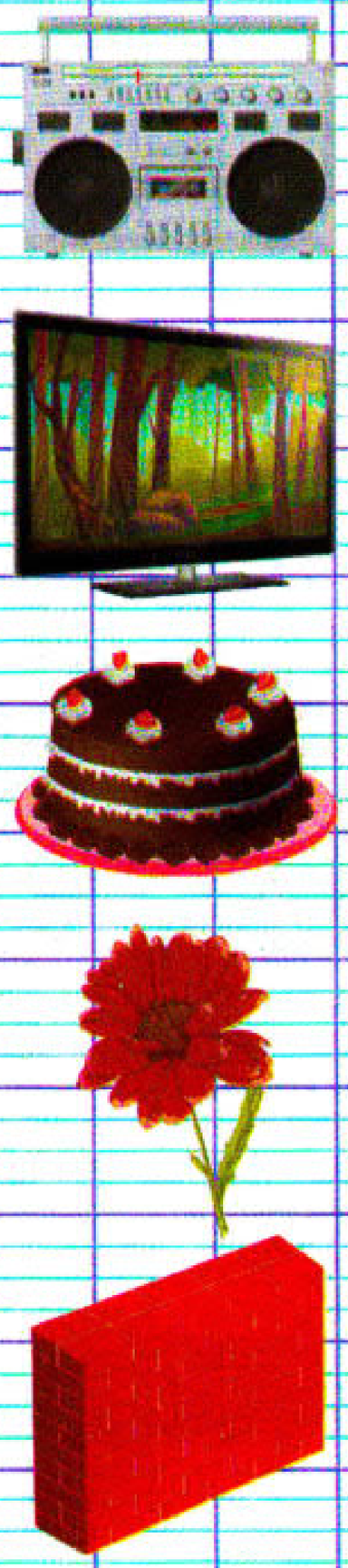

لاحِظ الأشياءَ ثُمَ صِل كلّ شيء بِالعضوِ الّذي يَحس به.

www.najahni.tn

يوم: ..... / ..... / .....

الموضوع: الأَشْكَالُ الهَنْدَسِيَّة (1)

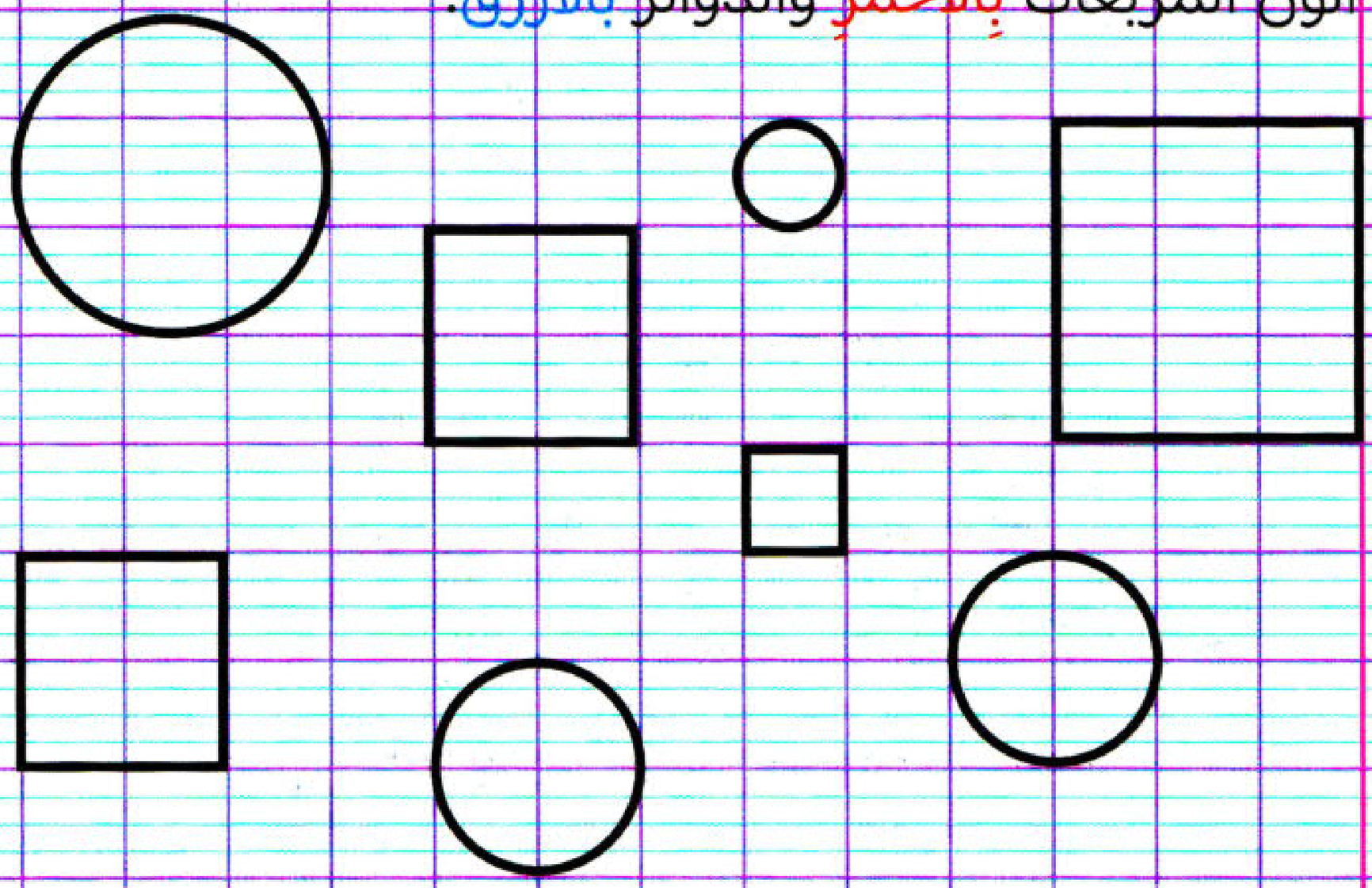

ألوّن المربّعات بِالأحمرِ والدّوائر بالأزْرق.

يوم: ..... / ..... / .....

الموضوع: قَرِيب مِنْ / بَعِيد عَنْ

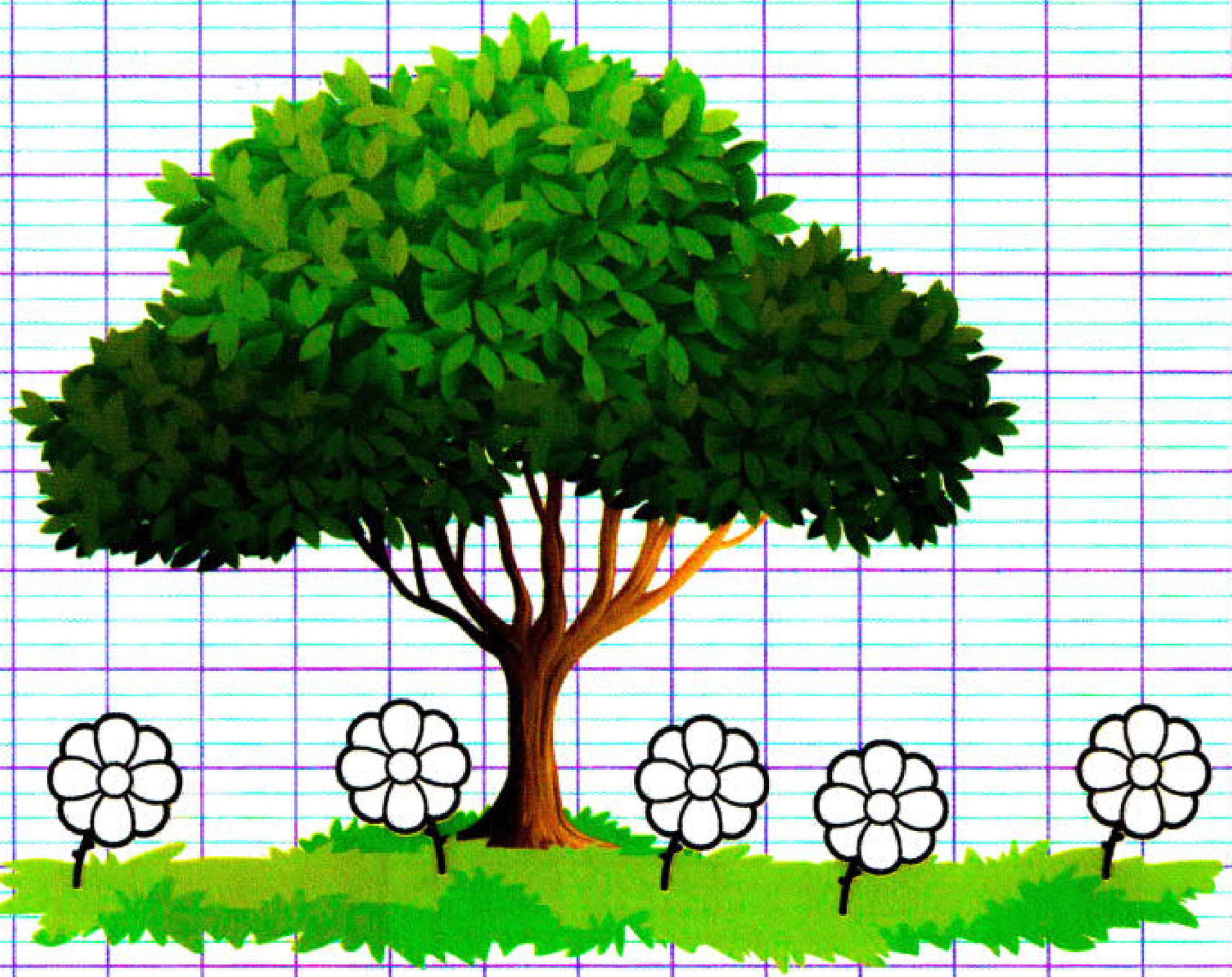

لاحظ الصورة ثم لون بالأصفر الزهرة القريبة مِنْ الشّجرة وبالأحمر الزّهرة البعيدة عن الشّجرة.

www.najahni.tn

يوم: ..... / ..... / .....

الموضوع: السُّكُونُ والحَرَكَة (1)

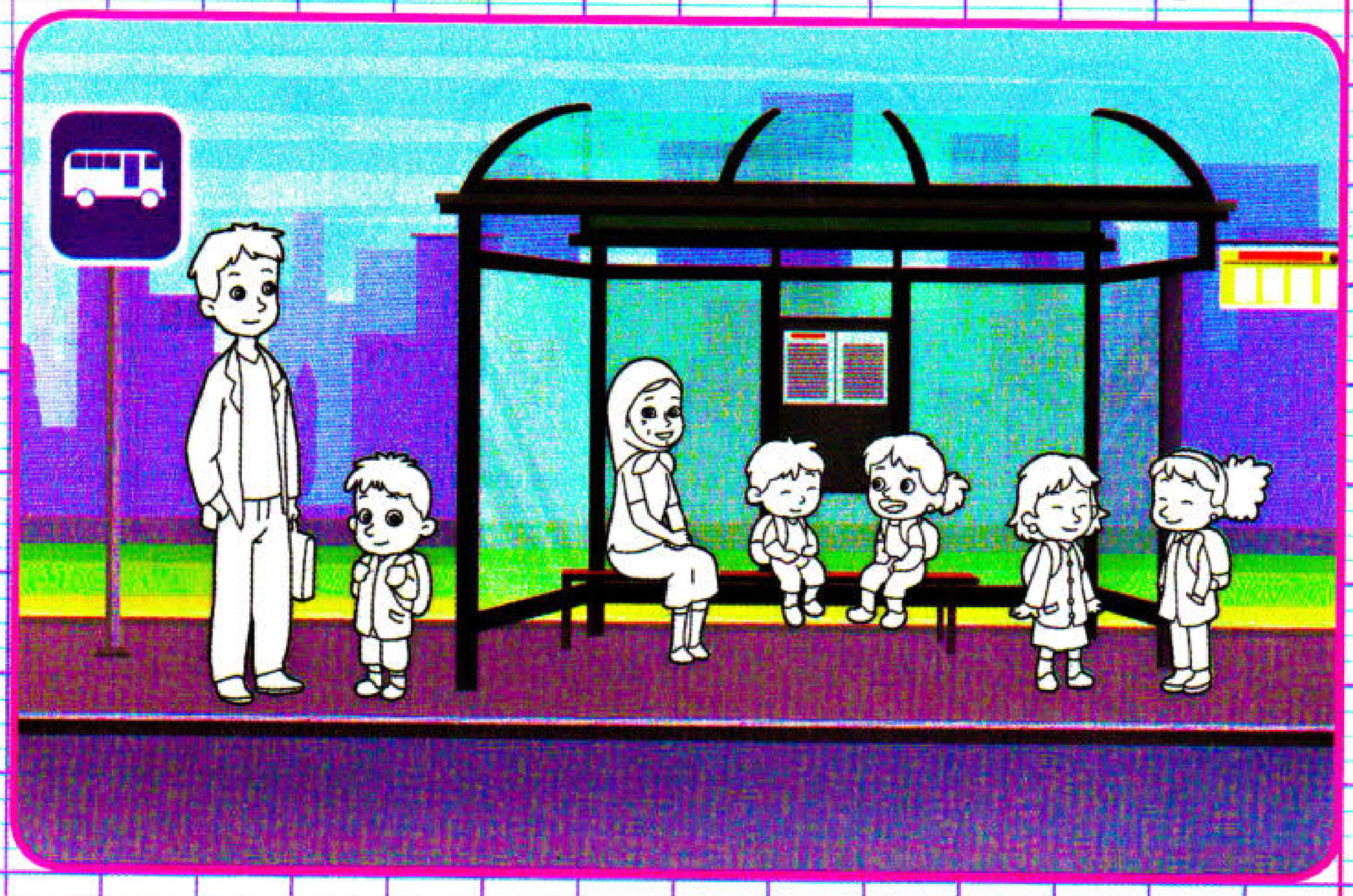

لاحظ الصورَة ثمّ لوّن بِالأَصْفَرِ الأطفال الواقفينَ وبِالأَزرق الأطفال الجالسين.

يوم: ..... / ..... / .....

الموضوع: الانْطِلَاق والوُصُول (1)

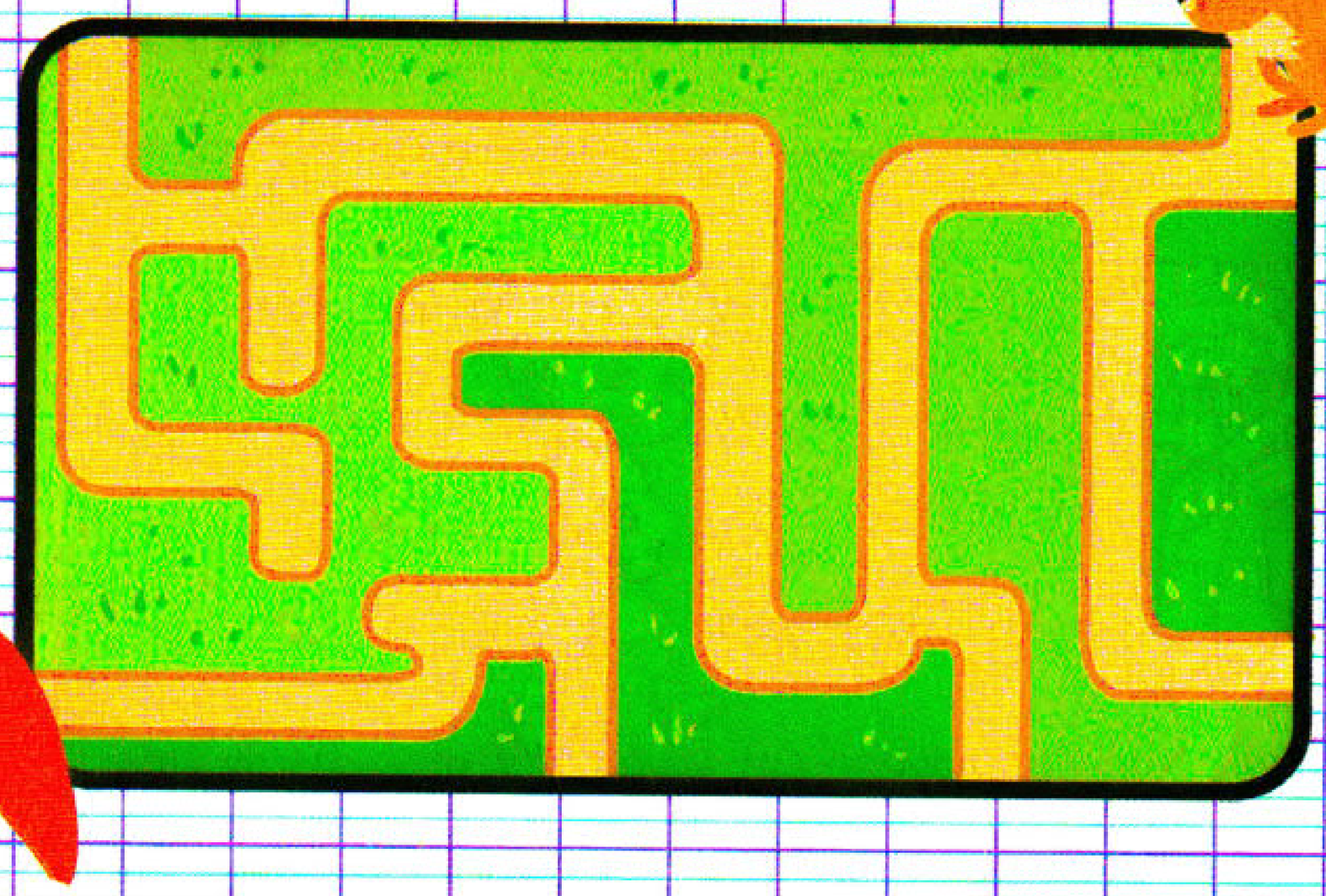

www.najahni.tn

يوم: ..... / ..... / .....

الموضوع: العَدَدُ الرُّتَبِي: الأَوَّل، الأَخِير

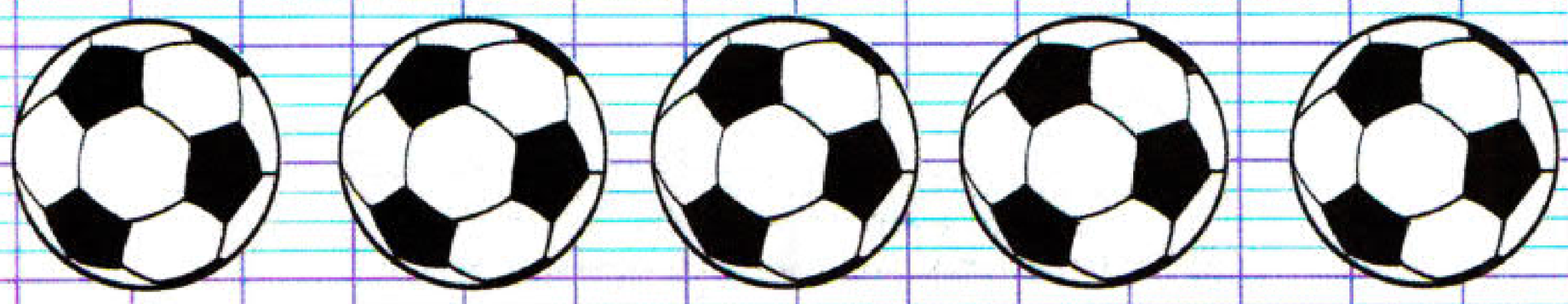

لاحظ الصورة ثمّ لوّن بِالأخضر الكرة الأولى وبِالأزرق الكرة الأخيرة.

يوم: ..... / ..... / .....

الموضوع: السُّكُونُ والحَرَكَة (2)

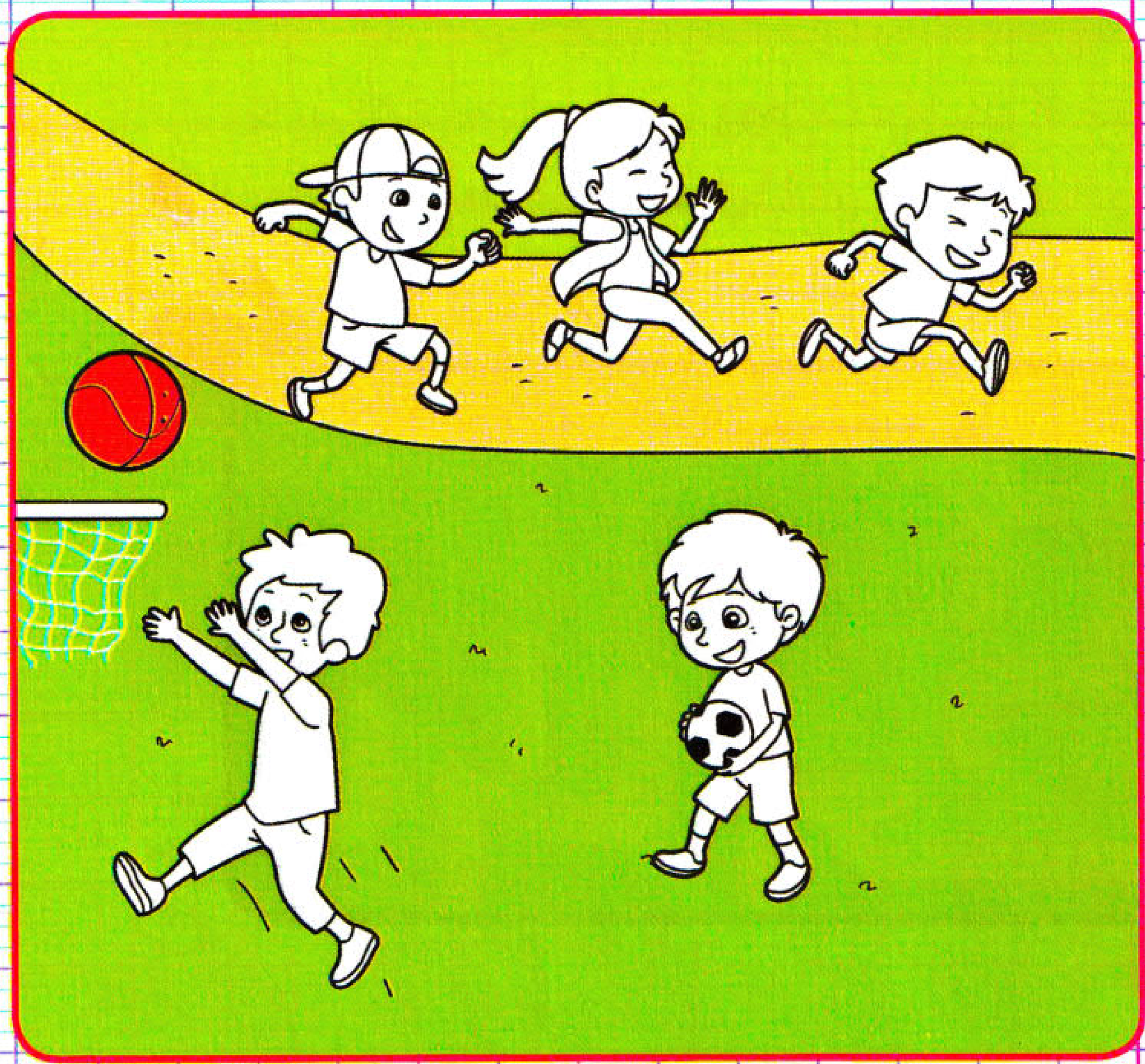

لاحظ الصورة ثمّ لوّن بالأحمر طفلا يمشي وبالأخضر طفلا يجري وبِالأزرق طفلا يقفز

www.najahni.tn

يوم: ..... / ..... / .....

الموضوع: العَدَدُ الرّتَبِي الأَوّل، الثَّانِي والثَّالِث (2)

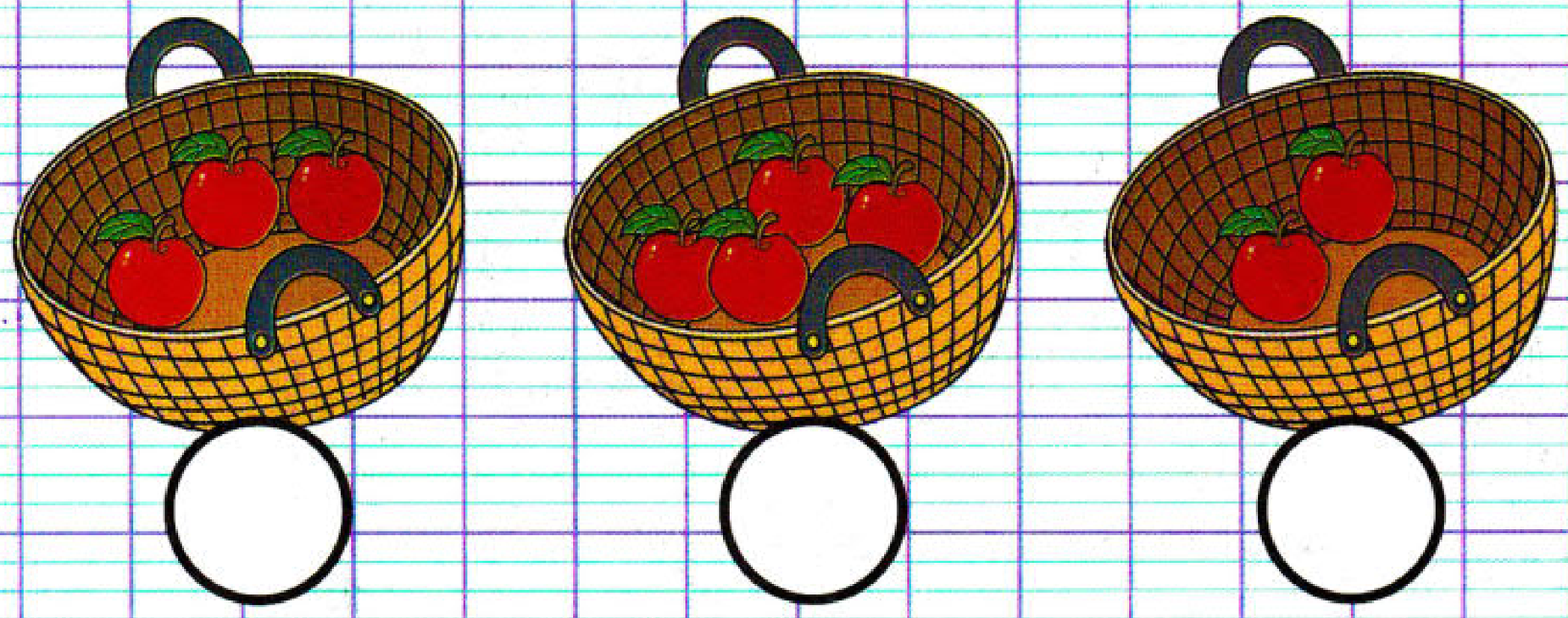

ألوّن الدائرة الأوّلى بالأحمر والدائرة الثّانية بالأصفر والدّائرة الثّالثة بالأخضر

يوم: ..... / ..... / .....

الموضوع: يَمِين / يَسَار (1)

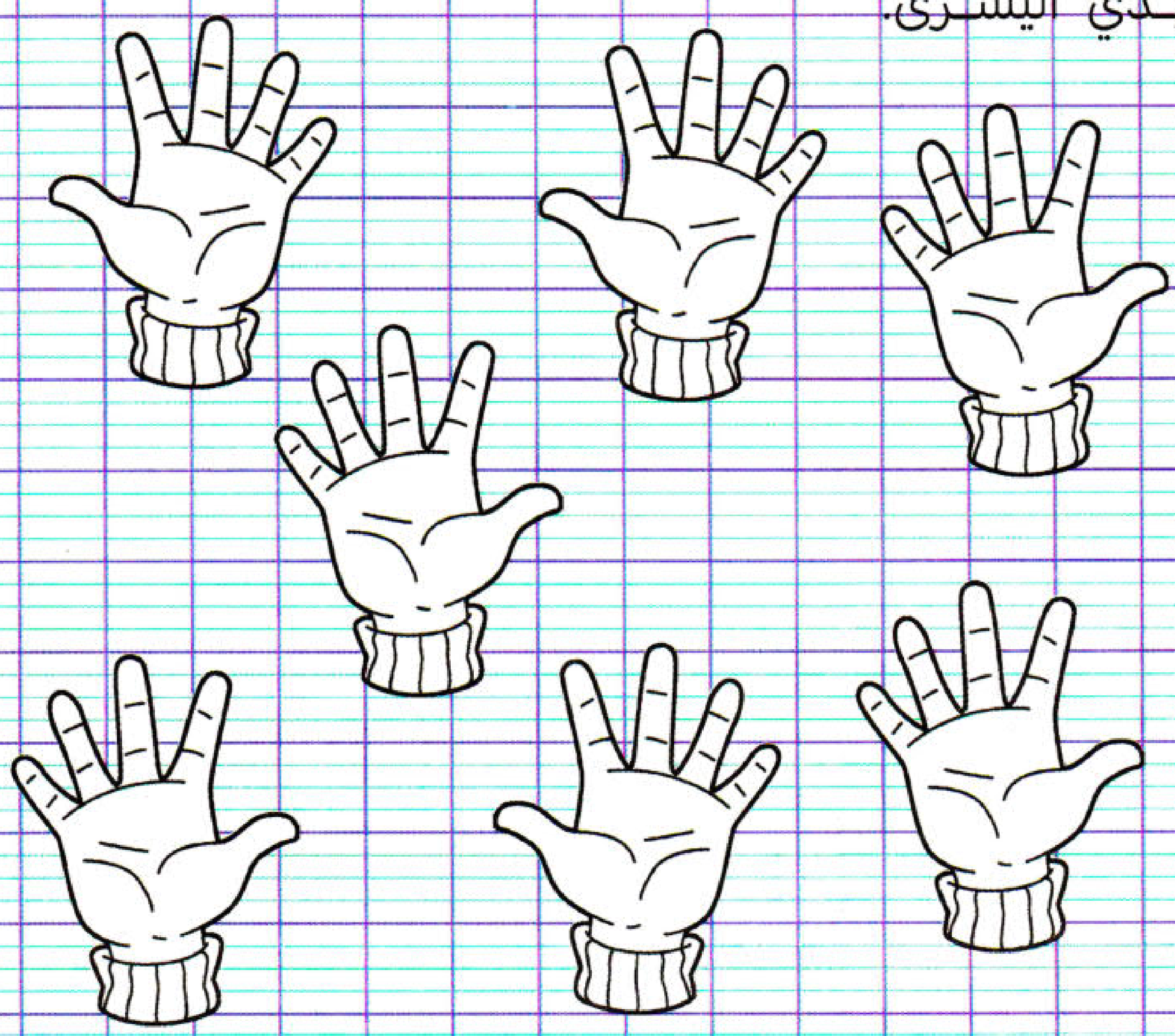

لاحظ الصّورة ثمّ لوّن بالأخضر الأيدِي اليمنى وبالأزرق الأيدي اليسرى.

www.najahni.tn

يوم: ..... / ..... / .....

الموضوع: السُّكُونُ والحَرَكَة (3)

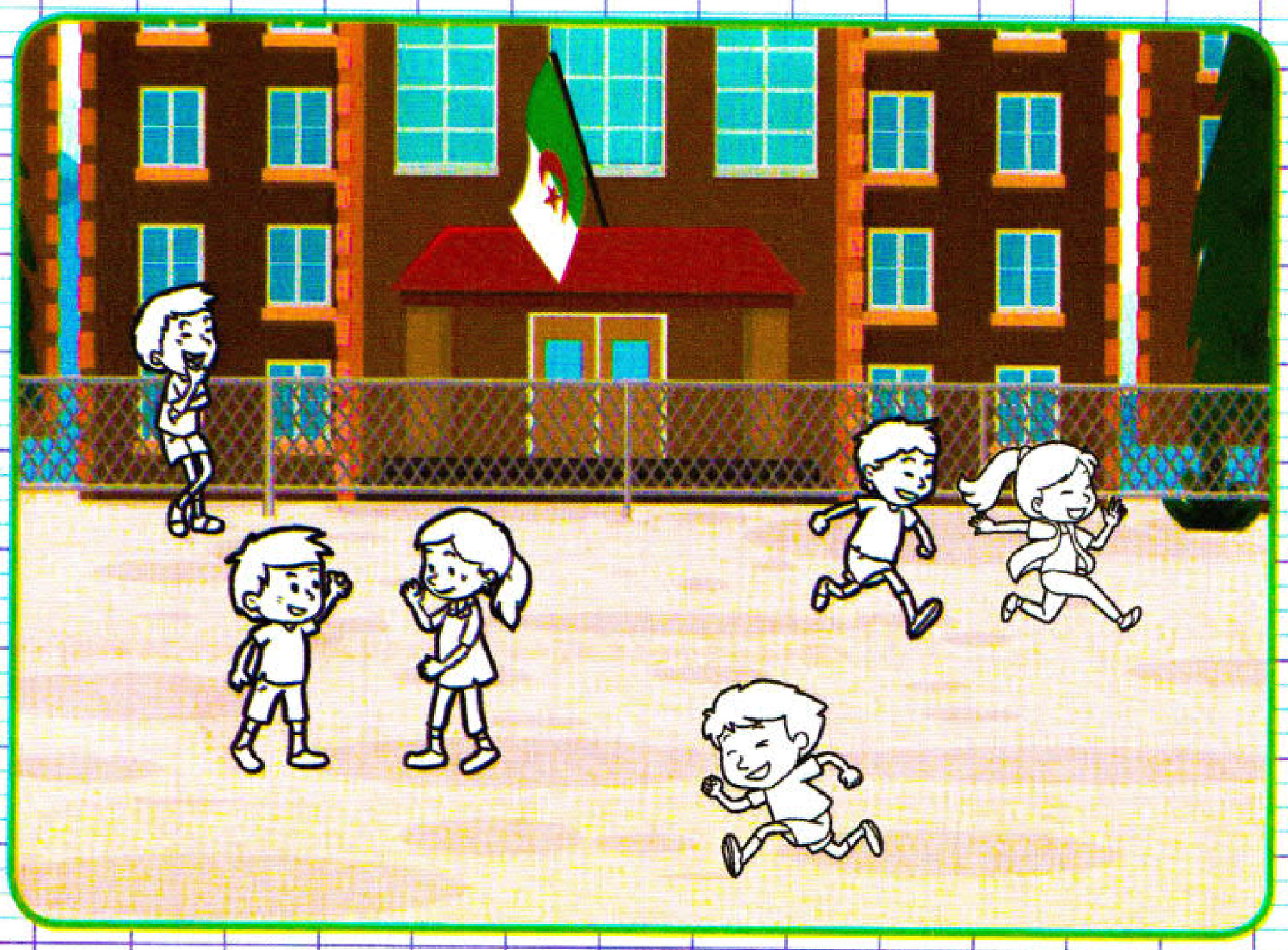

لاحظ الصّورة ثمّ لوّن بالأصفر طفلا في وضعية سكون وبالأخضر طفلا في وضعية حركة.

يوم: ..... / ..... / .....

الموضوع: الأَرْقَام: 1، 2، 3

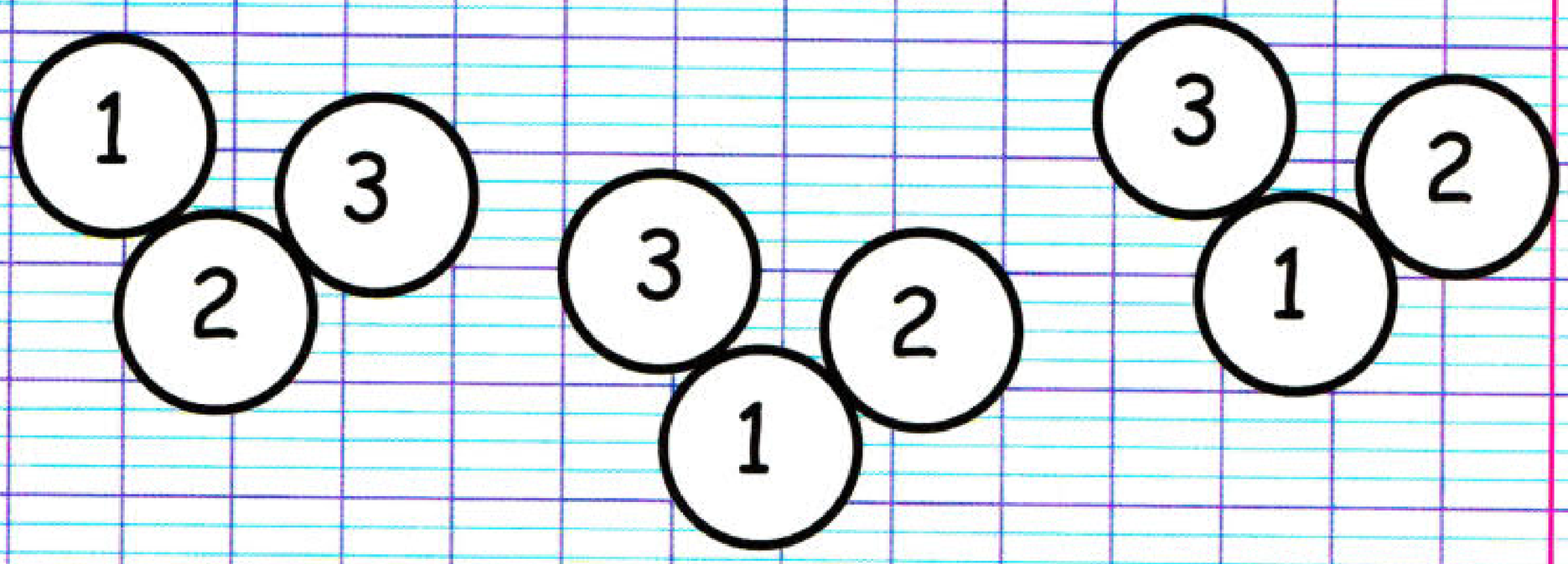

لوّن الدّائرة الّتي تحمل الرّقم 1 بالأحمر والدّائرة الّتي تحمل الرّقم 2 بالأصفر والدّائرة الّتي تحمل الرّقم 3 بالأزرق.

www.najahni.tn

يوم: ..... / ..... / .....

الموضوع: الأَرْقَام: 1، 2، 3

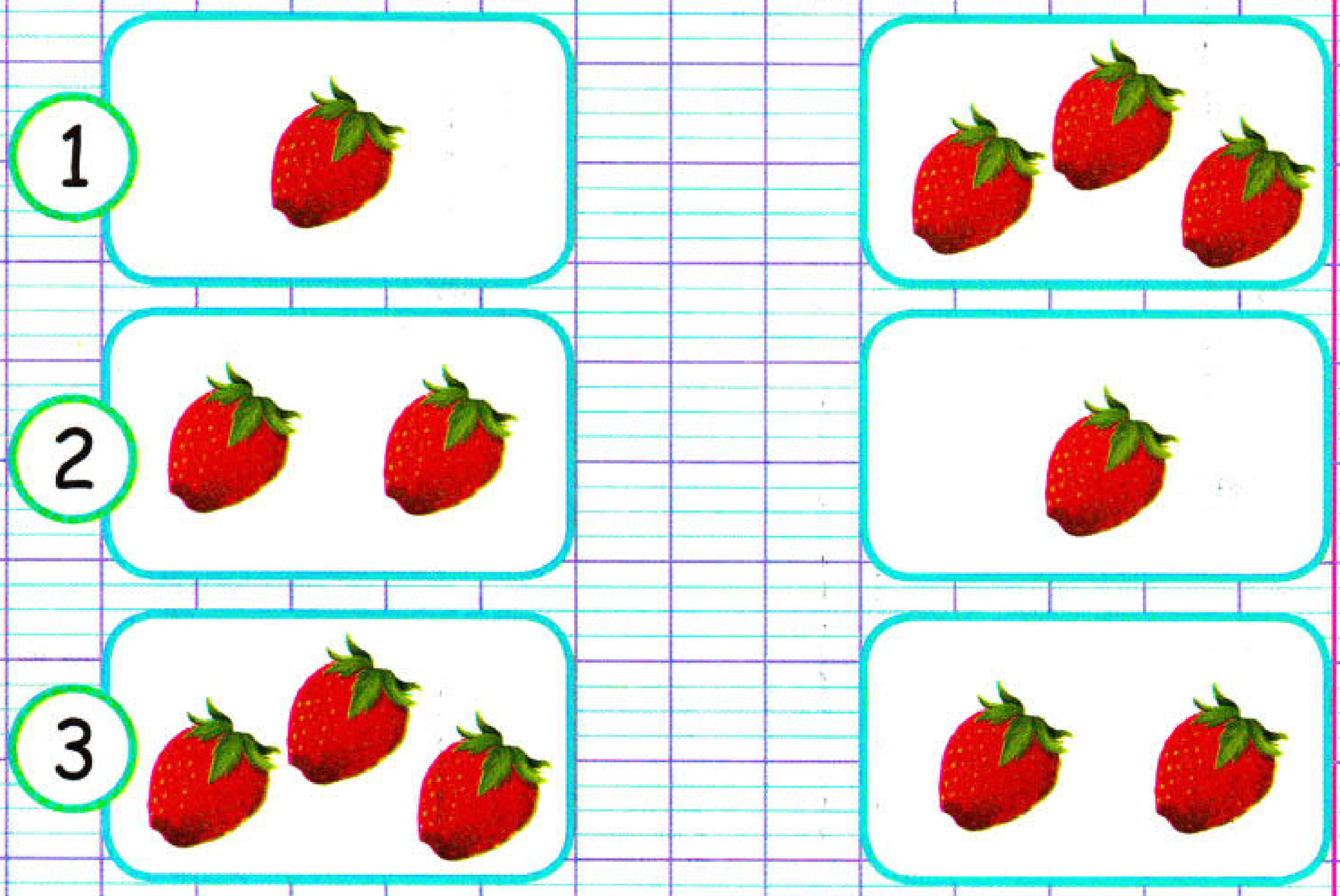

لاحظ الصّورة ثمّ أربط كلّ مقدار على اليسار بالمقدار الَّذِي يماثِله على اليمين.

يوم: ..... / ..... / .....

الموضوع: نَظَافَةُ الجِسْم

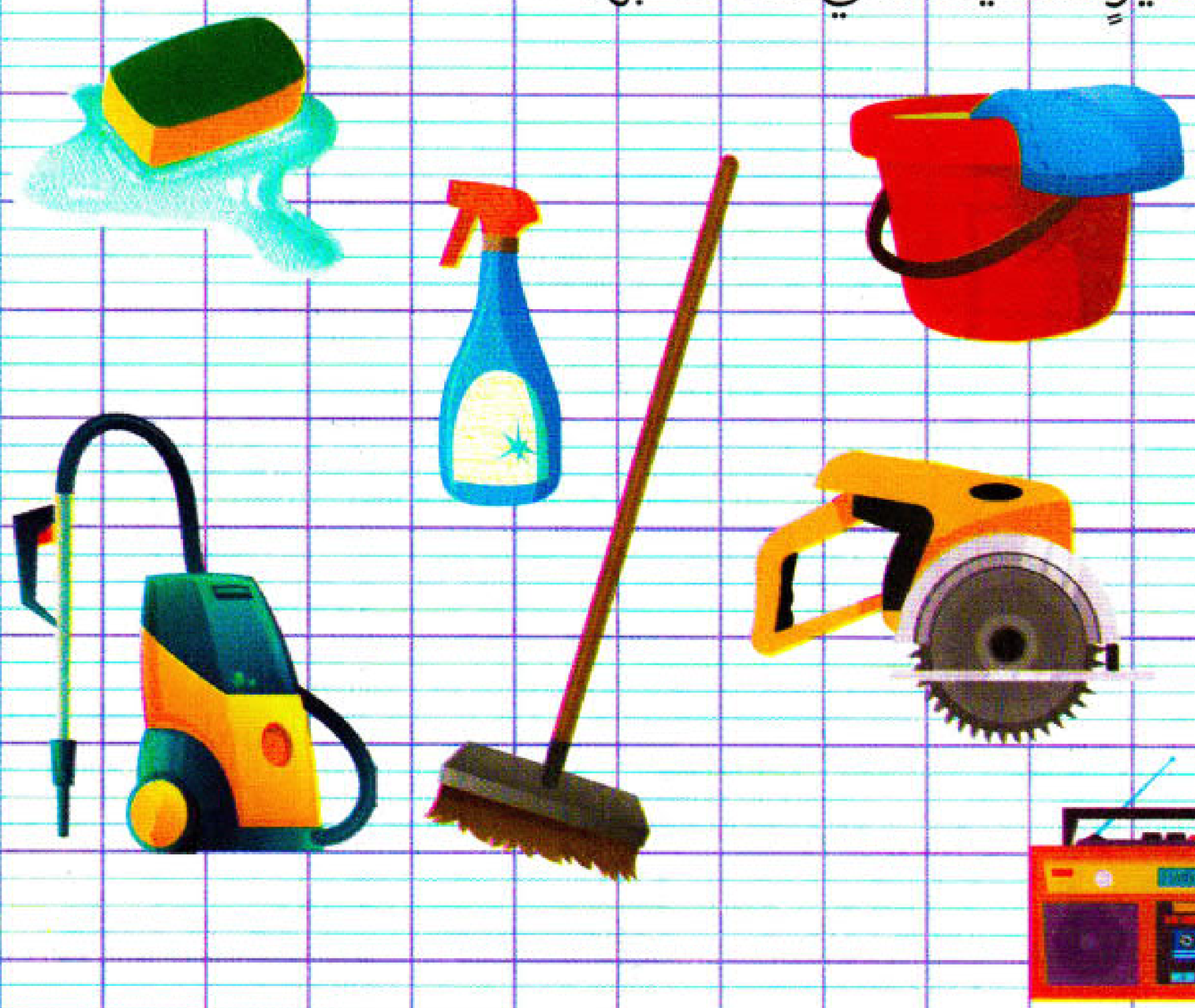

ضع داخل حيّزٍ الأشياء الّتي تنظّف بها

www.najahni.tn

يوم: ..... / ..... / .....

الموضوع: أَعْلَى / أَسْفَل (1)

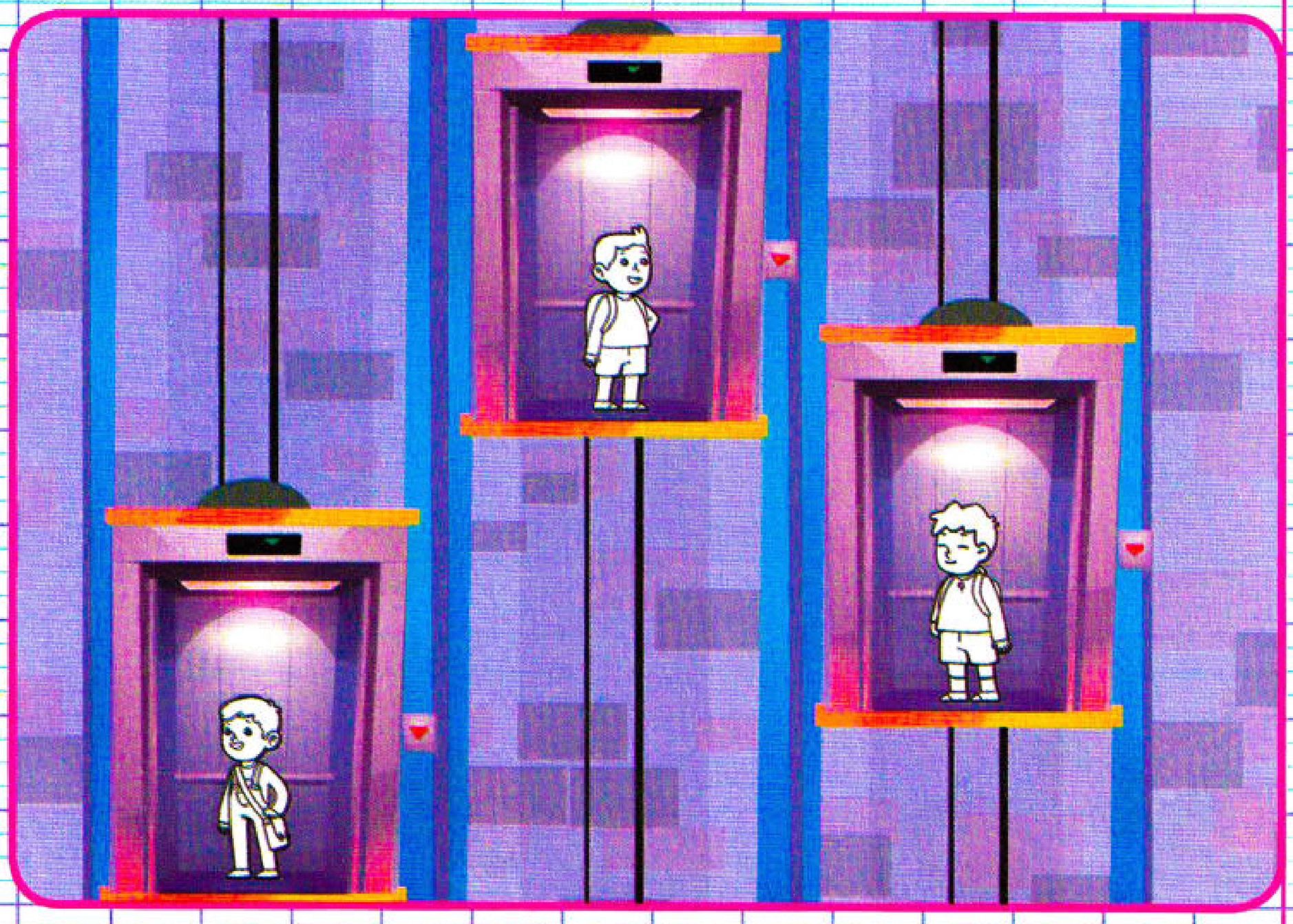

لون الطفل الذي في أعلى المصعد.

يوم: ..... / ..... / .....

الموضوع: الأَشْكَالُ الهَنْدَسِيَّة (2)

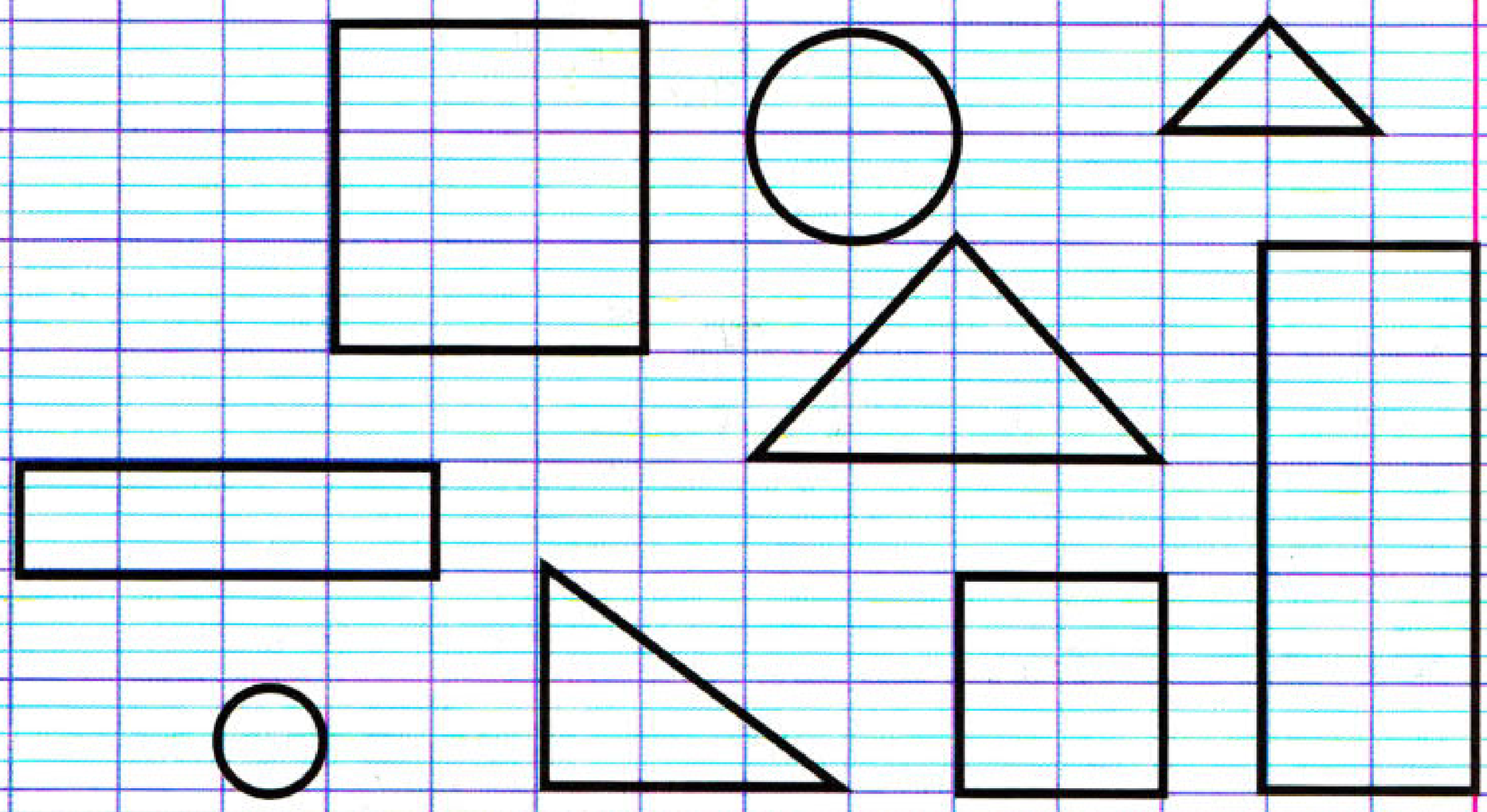

لاحظ الأشكال ثم لون بالأصفر المستطيلات ، لون بالأخضر المربعات ، لون بالأزرق المثلثات ، لون بالبني الدوائر.

www.najahni.tn

يوم: ..... / ..... / .....

الموضوع: أَصْنَافُ الأَغْذِيَة (1)

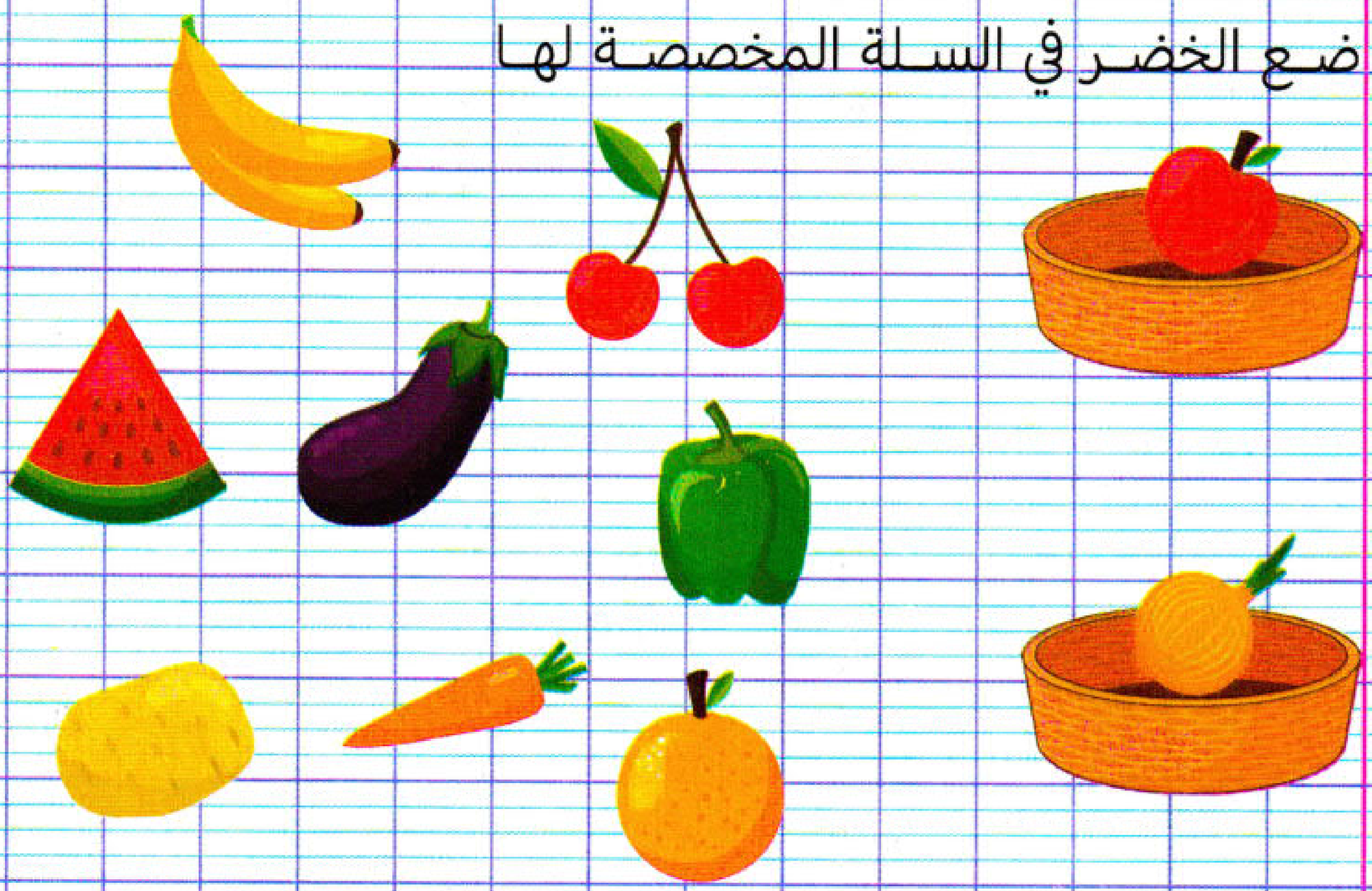

لاحظ الصورة ثم ضع الفواكه في السلة المخصصة لها و ضع الخضر في السلة المخصصة لها

يوم: ..... / ..... / .....

الموضوع: الأَعْدَاد 1، 2، 3 (2)

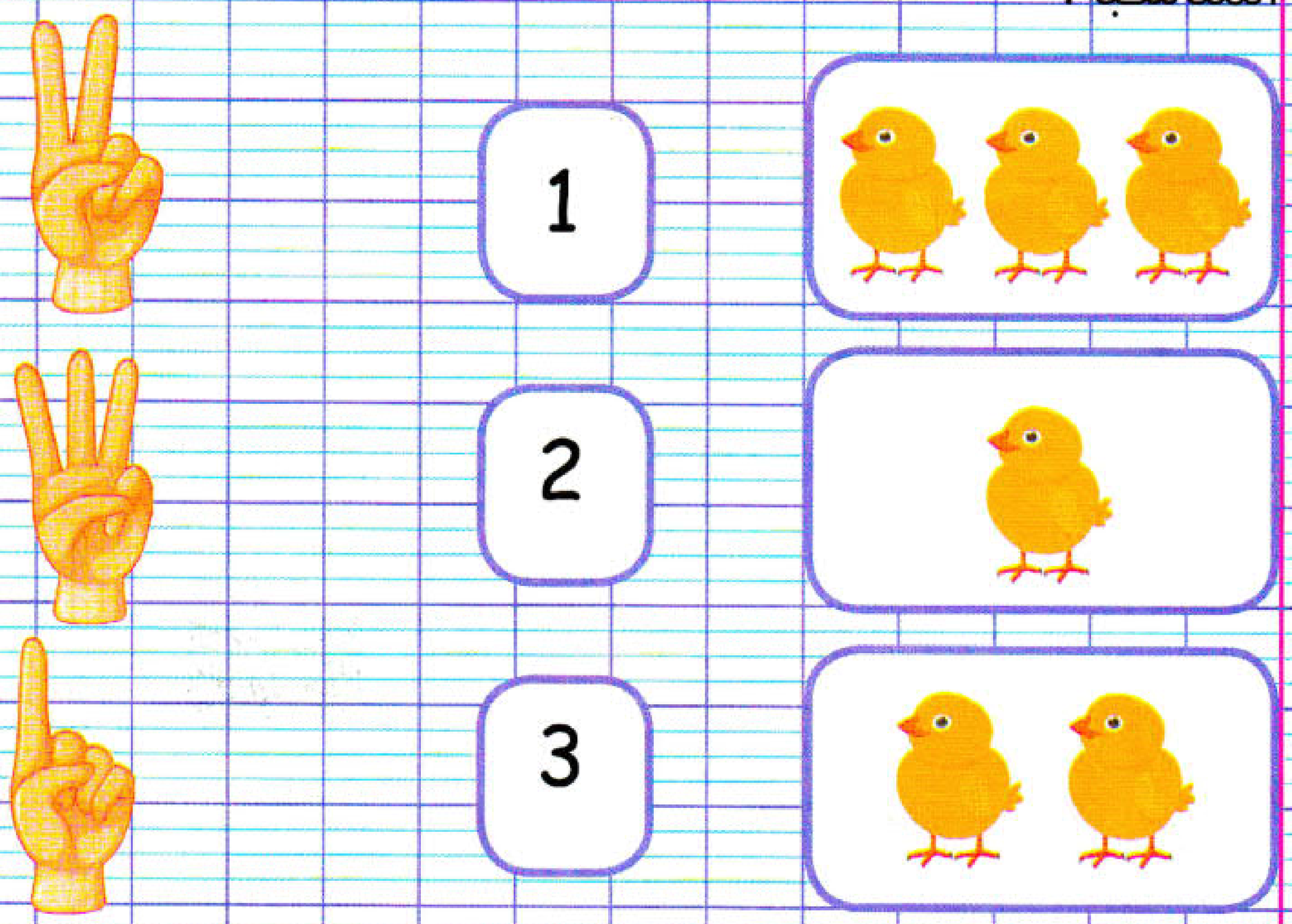

لاحظ الصور ثم أربط كل عدد بمجموعة الصوص والأصابع المناسبة.

www.najahni.tn

يوم: ..... / ..... / .....

الموضوع: يمين / يسار (2)

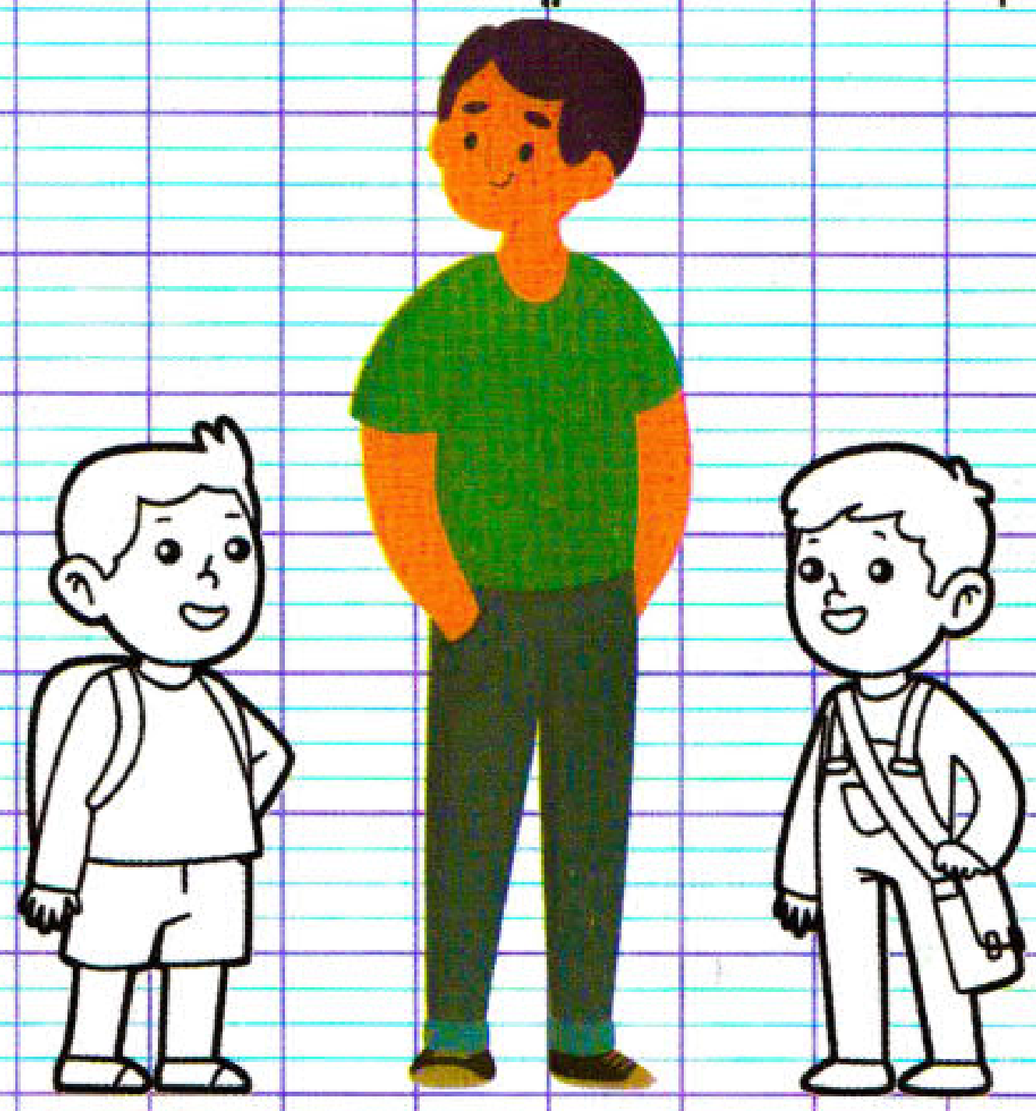

لاحظ الصورة ثم لون الولد الذي على يسار أبيه

يوم: ..... / ..... / .....

الموضوع: أَصْنَافُ الأَغْذِيَة (2)

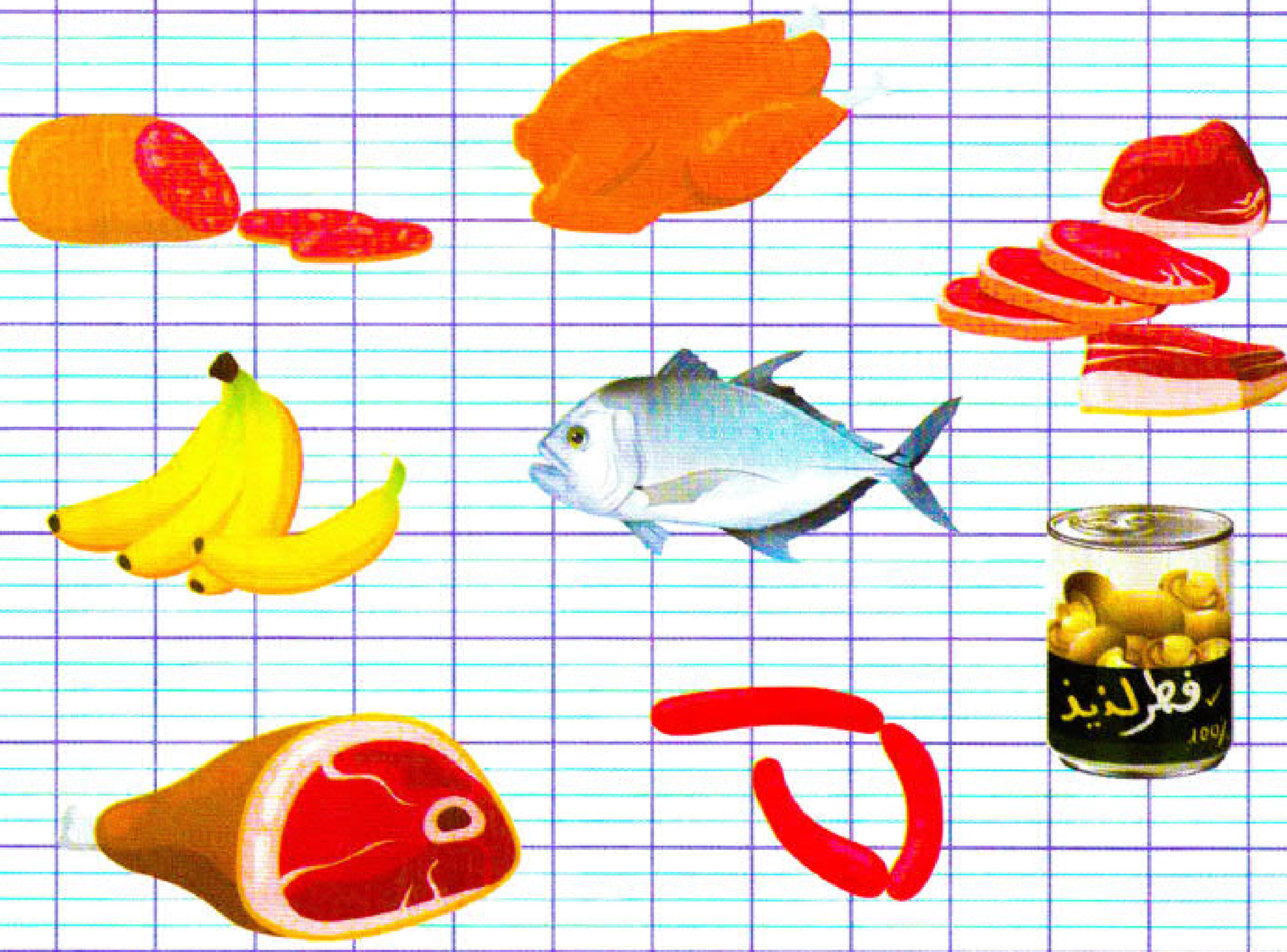

لاحظ الصورة ثم :

ضع داخل حيز اللحوم، ضع داخل حيز مشتقات اللحوم

www.najahni.tn

يوم: ..... / ..... / .....

الموضوع: الأَشْكَالُ الهَنْدَسِيّة (3)

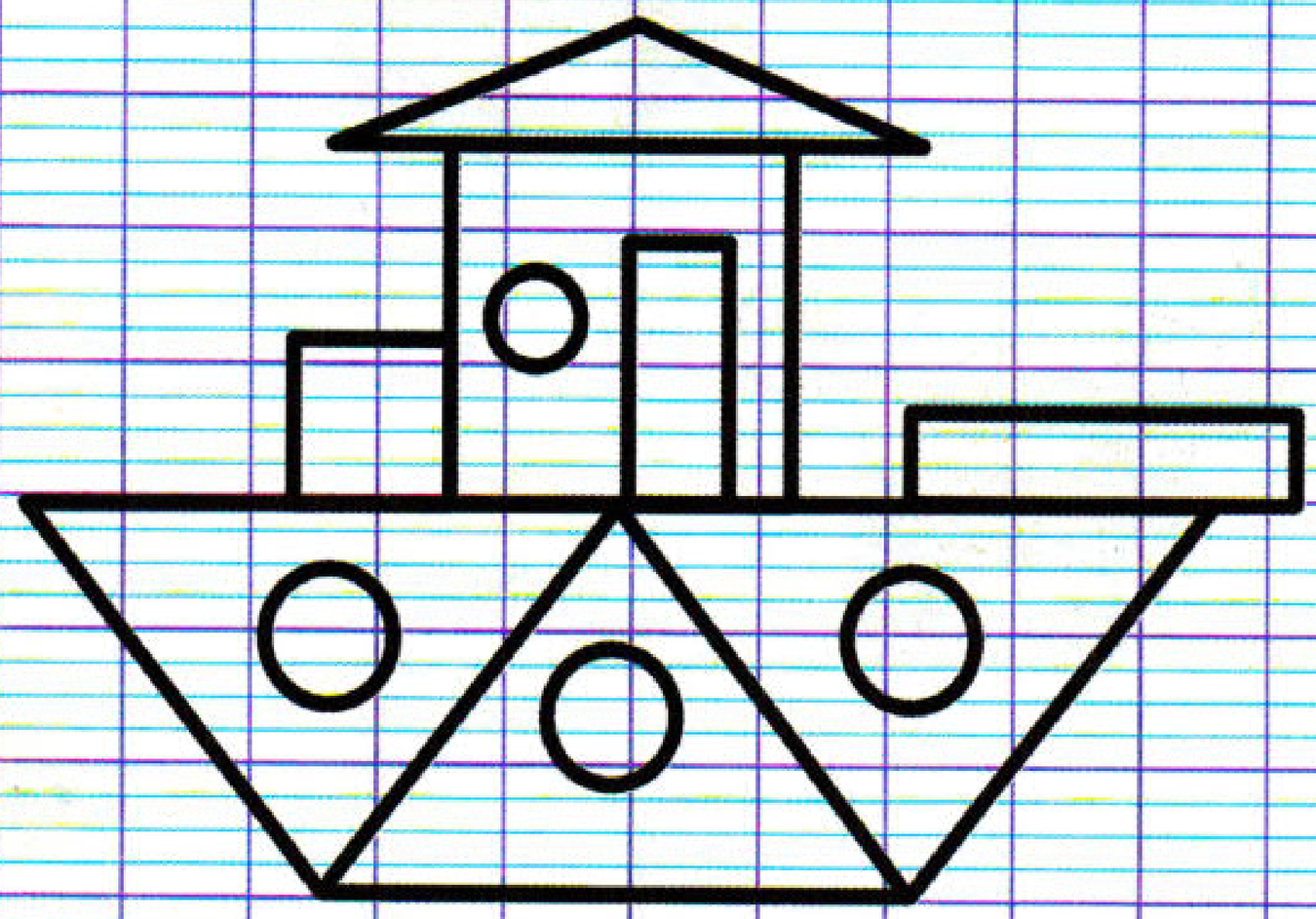

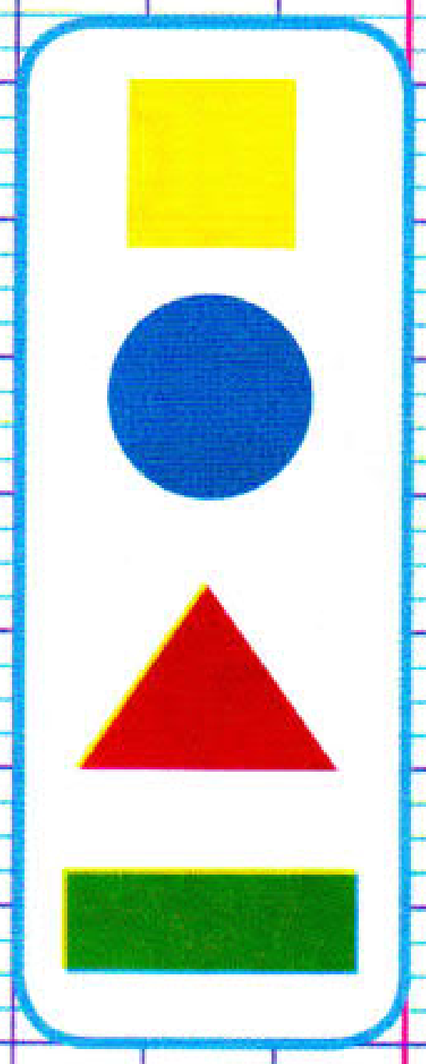

لاحظ ثم لون الأشكال الموجودة على الباخرة وفق دليل الألوان المقترح

يوم: ..... / ..... / .....

الموضوع: أَكْثَرُ مِنْ / أَقَلُّ مِن

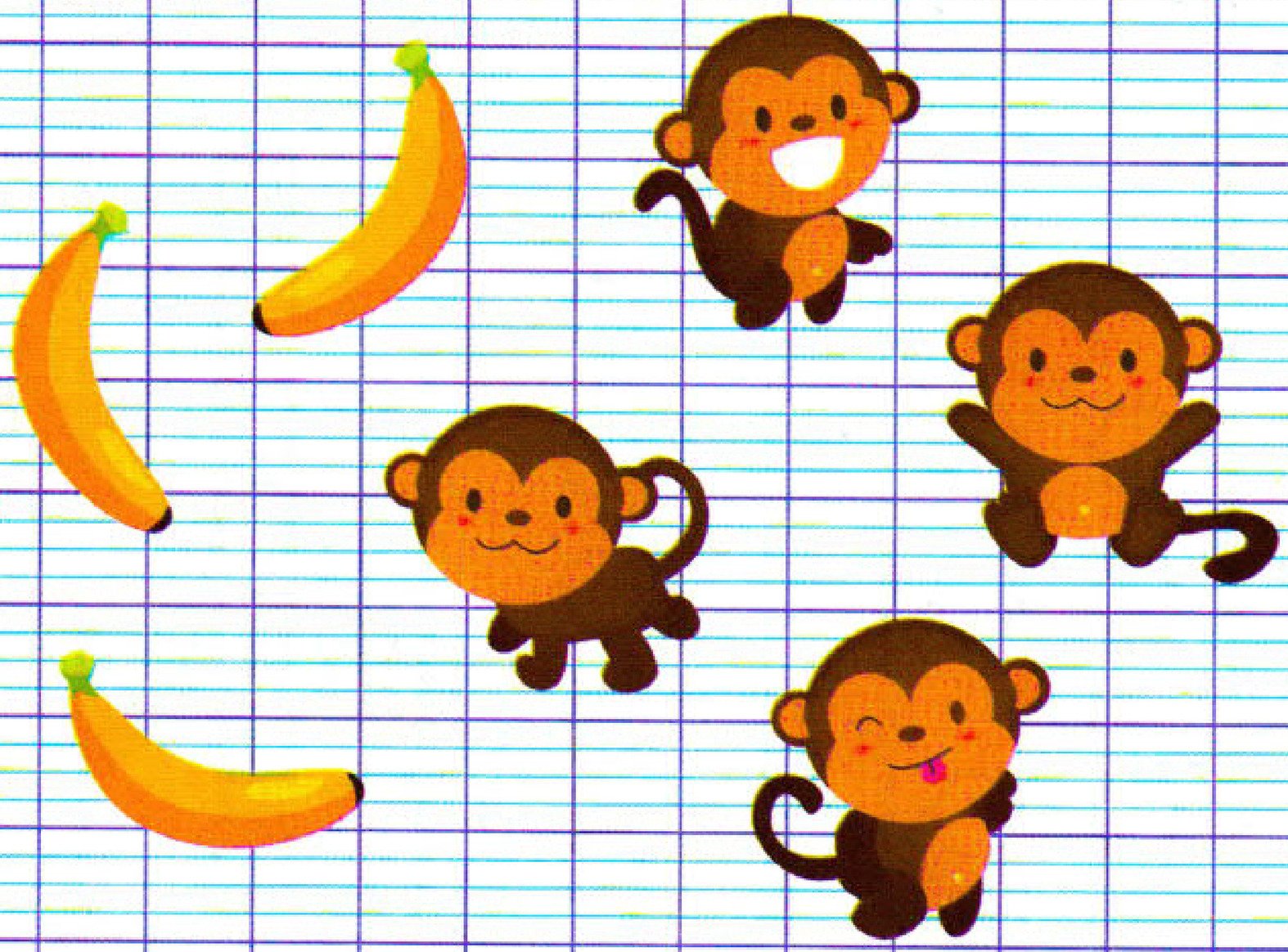

ضع داخل حيِز مجموعة الأشياء التي عدد عناصرها أكثر من عدد عناصر المجموعة الأخرى.

www.najahni.tn

يوم: ..... / ..... / .....

الموضوع: أَصْنَافُ الأَغْذِيَة (3)

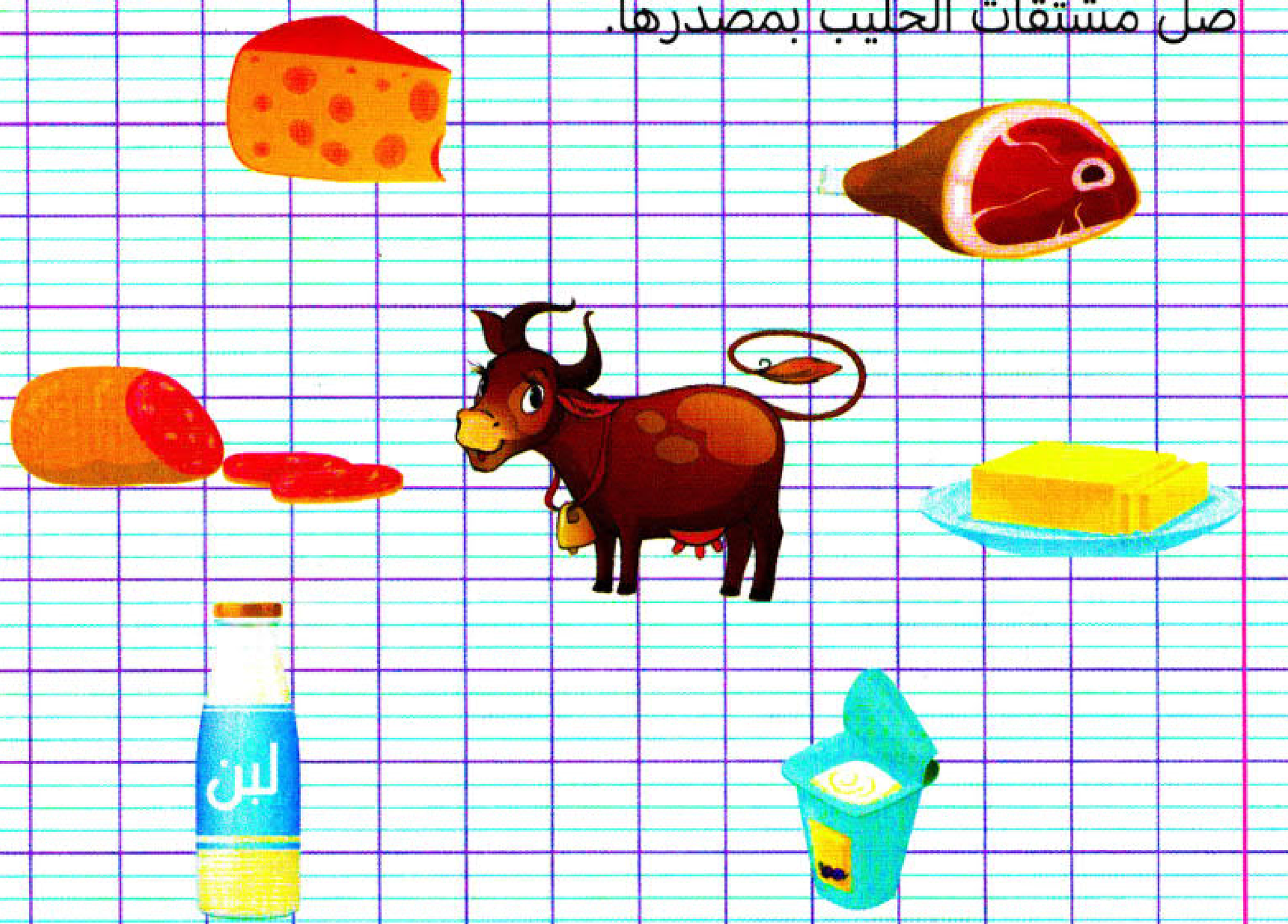

صل مشتقات الحليب بمصدرها.

يوم: ..... / ..... / .....

الموضوع: بِقَدْرِ

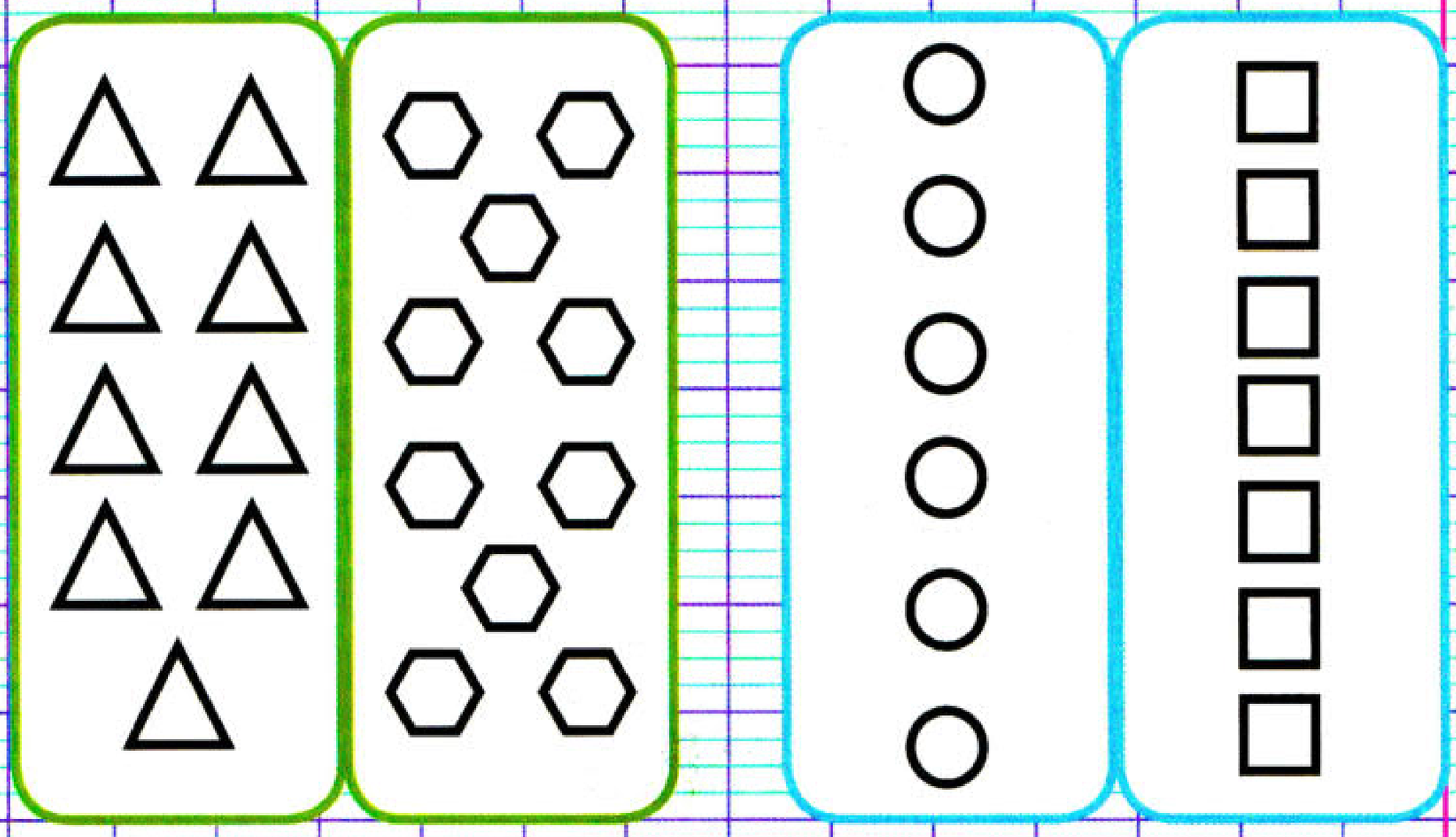

لون في المجموعة الموجودة على اليمين نفس عدد عناصر المجموعة الموجودة على اليسار.

www.najahni.tn

يوم: ..... / ..... / .....

الموضوع: أَكْثَرُ مِنْ / أَقَلُّ مِنْ / بِقَدْر

لون الكريات بحيث تحصل على عدد الكريات الزرقاء أكثر من عدد الكريات الصفراء

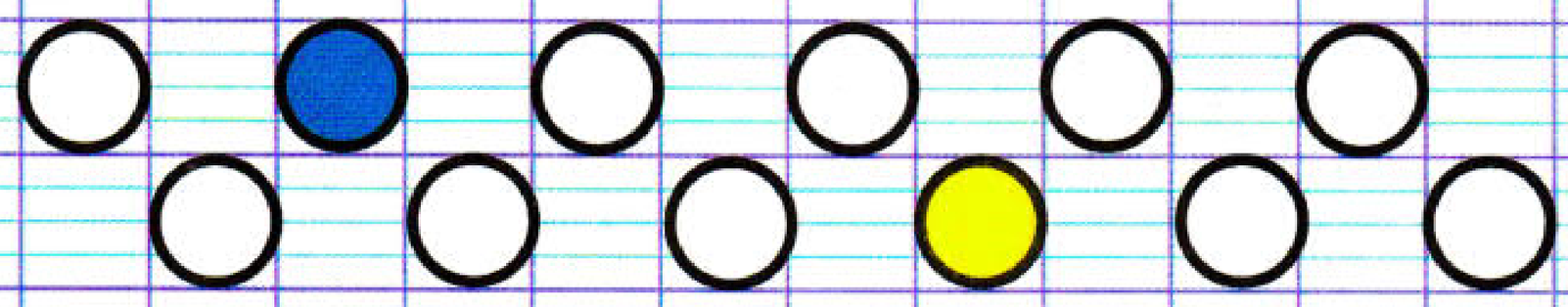

لون الكريات بحيث تحصل على عدد الكريات الحمراء بقدر عدد الكريات الخضراء

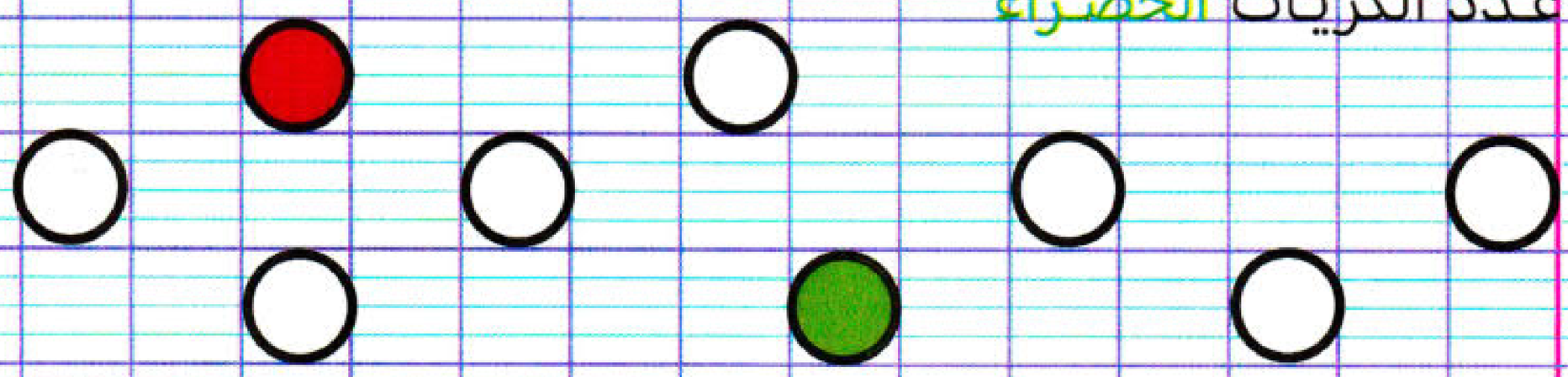

يوم: ..... / ..... / .....

الموضوع: أَصْنَاف الأَغْذِيَة (4)

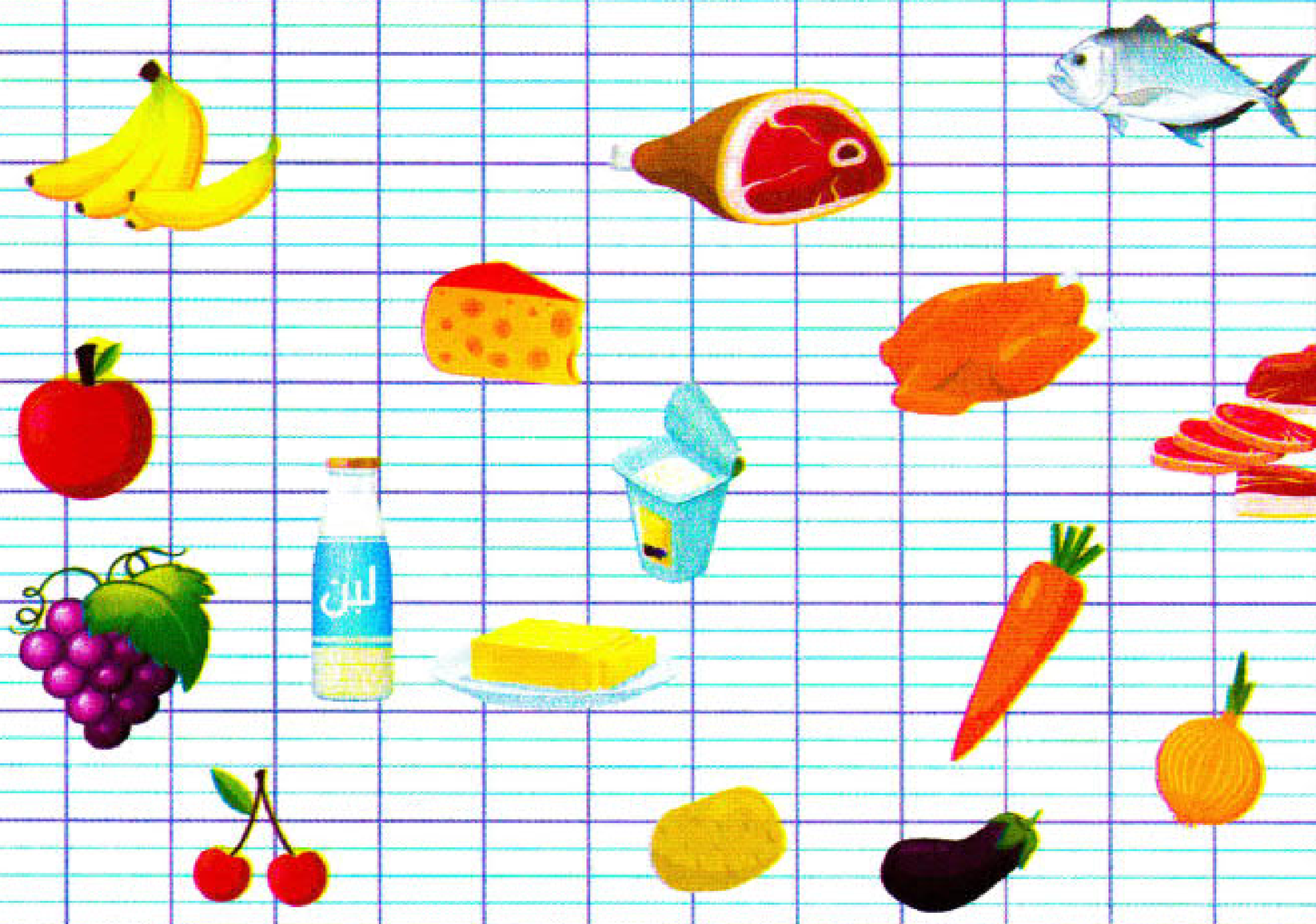

اجعل الخضر في حيز أخضر، اجعل اللحوم ومشتقاته في حيز أحمر

اجعل الفواكه في حيز أصفر ، اجعل الحليب ومشتقاته في حيز أزرق

www.najahni.tn

يوم: ..... / ..... / .....

الموضوع: التجميعات (1)

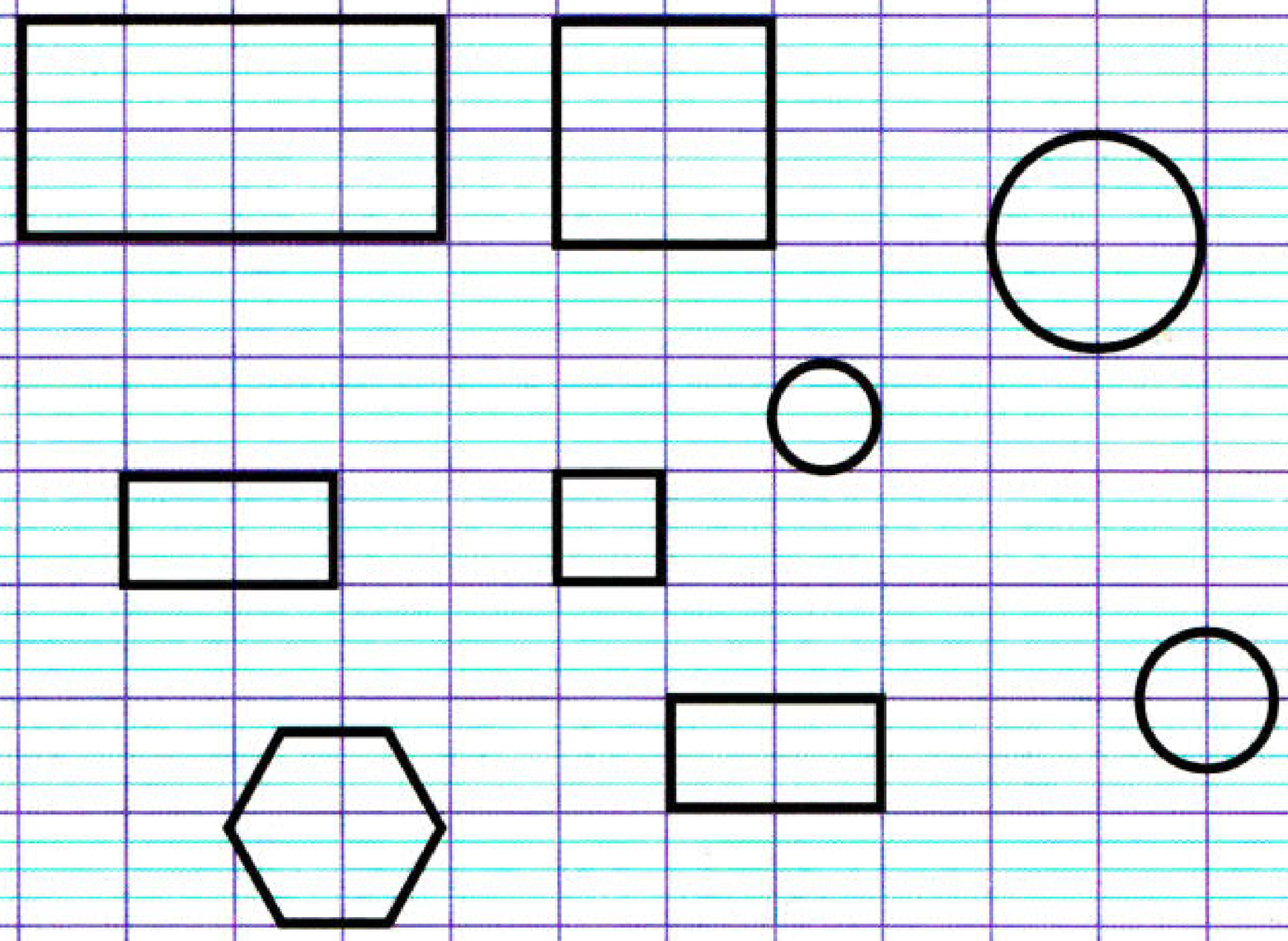

ضع الأشكال المتشابهة داخل حيز

يوم: ..... / ..... / .....

الموضوع: التجميعات (2)

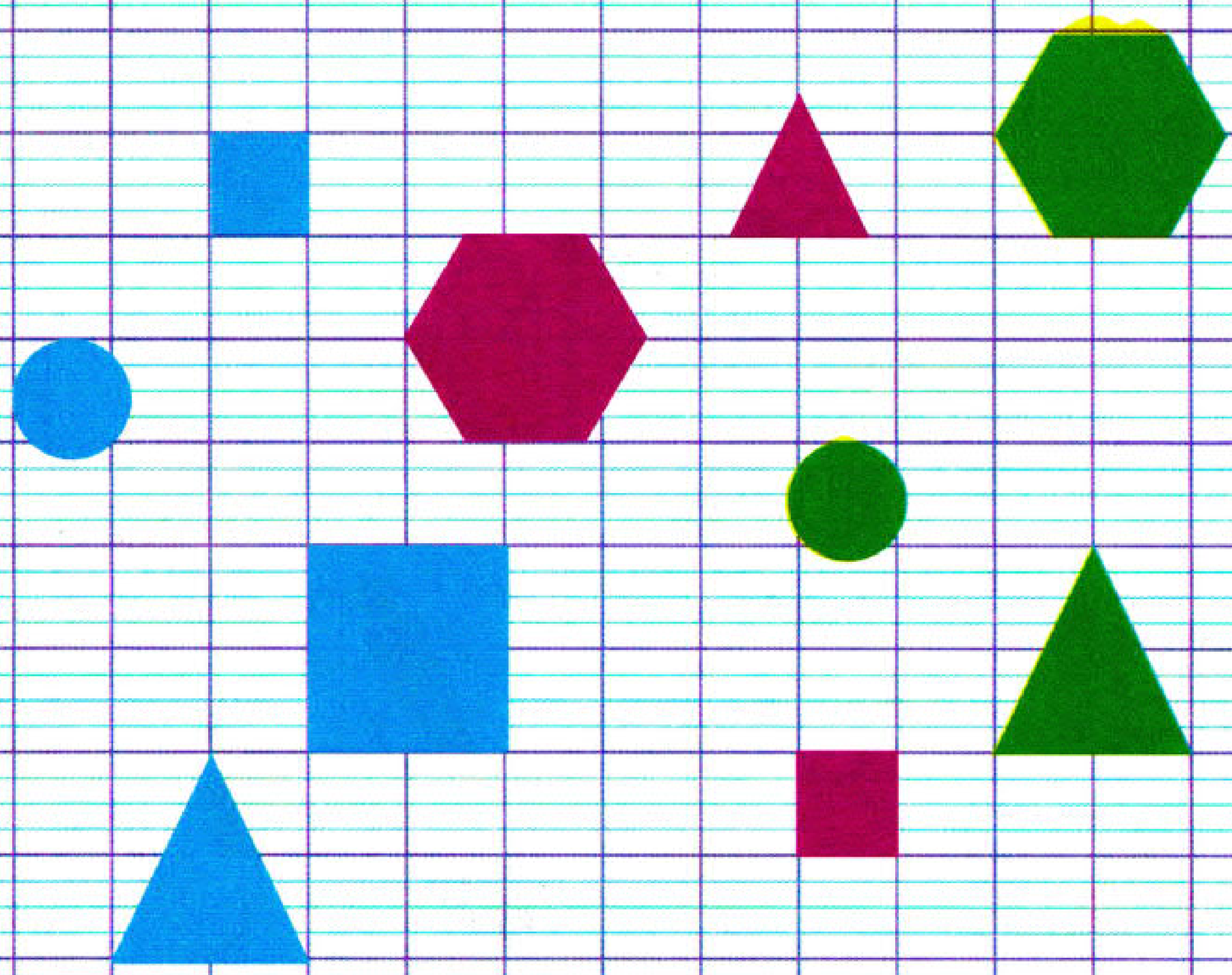

ضع داخل حيز الأشكال التي لها نفس اللون

www.najahni.tn

يوم: ..... / ..... / .....

الموضوع: الأطول / الأقصر

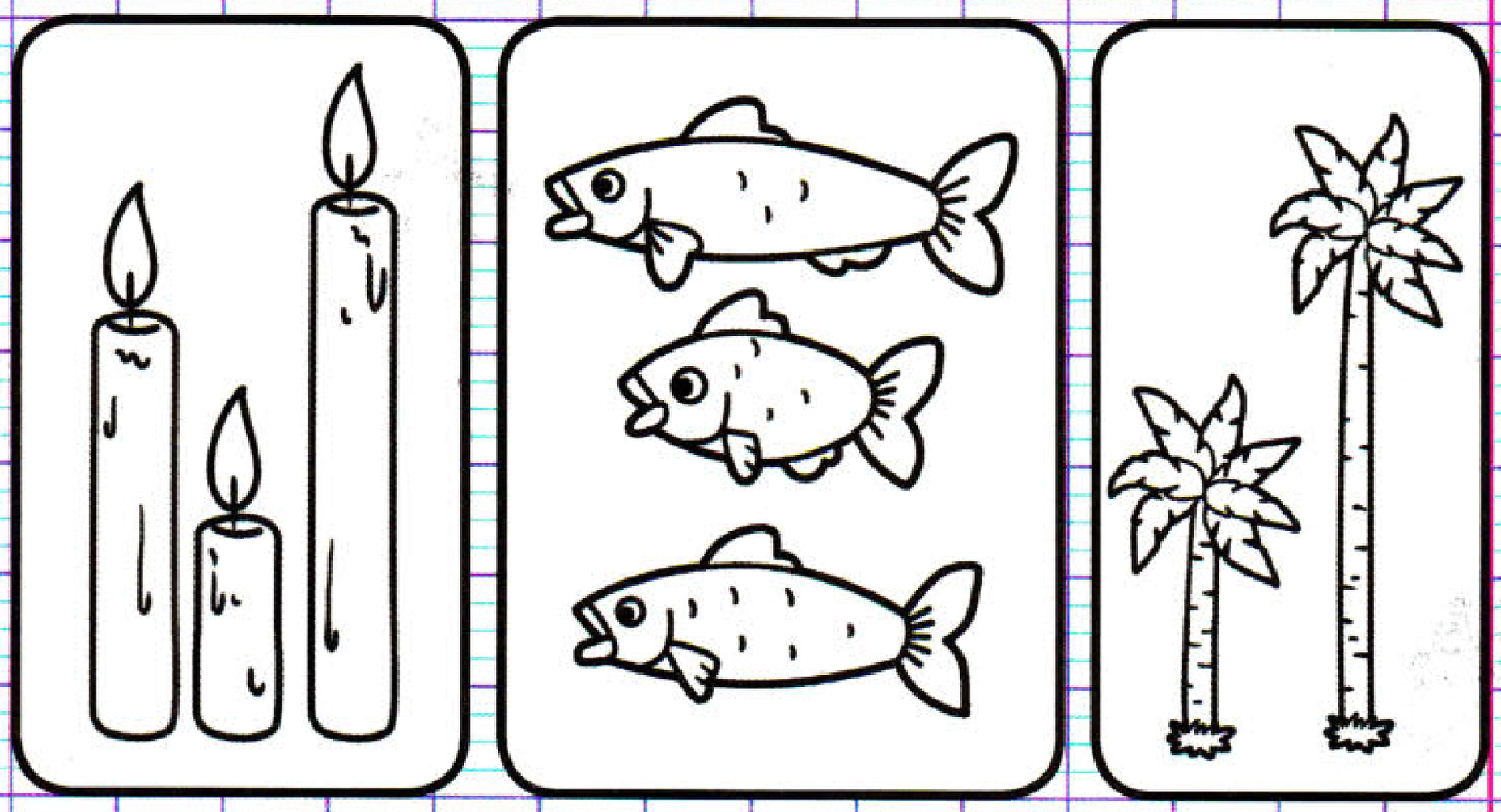

لون في كل صورة الشيء الأقصر بالأزرق والأطول بالأحمر

يوم: ..... / ..... / .....

الموضوع: العدد 3

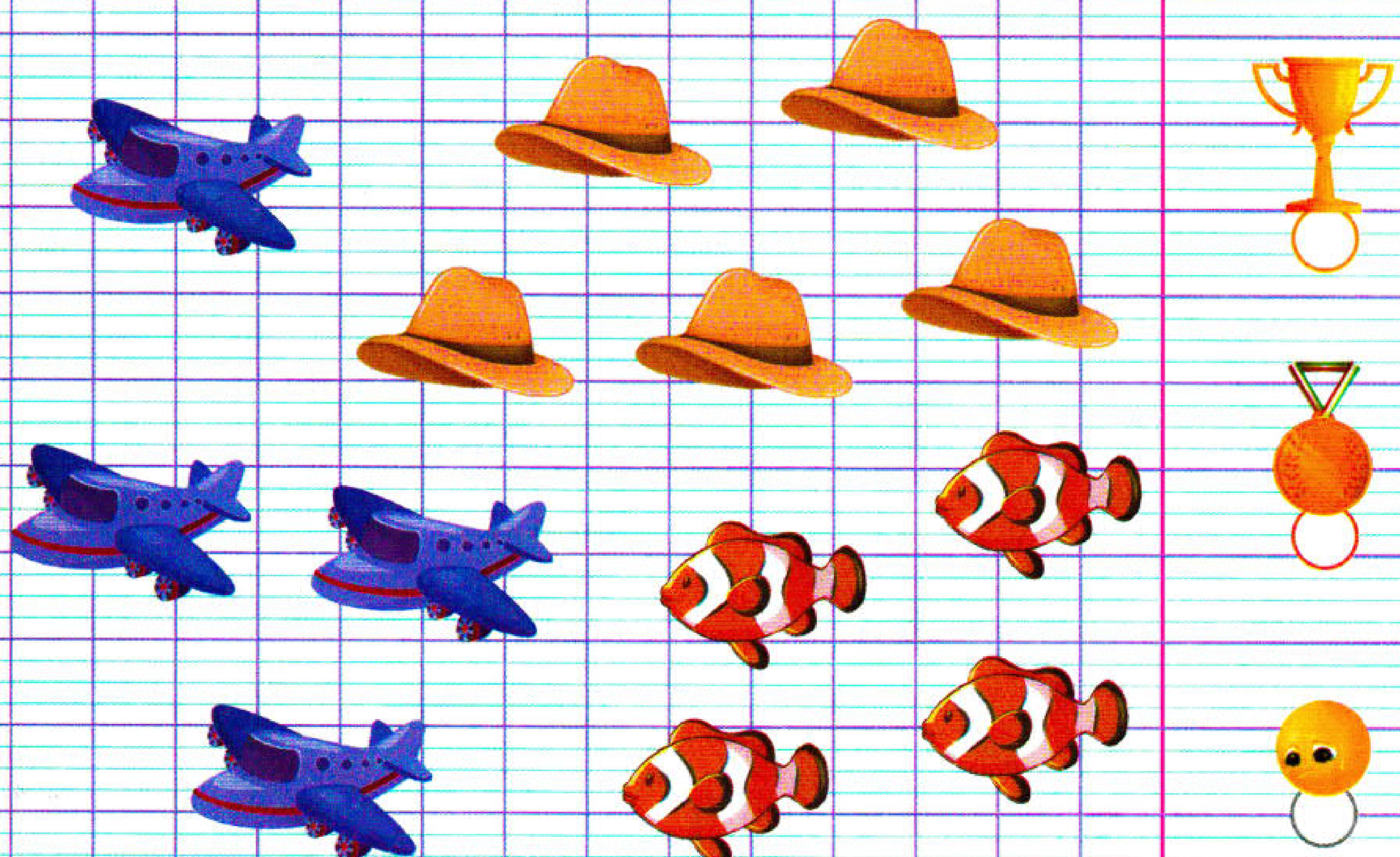

اجمع كل ثلاث أشياء داخل حيّز

www.najahni.tn

يوم: ..... / ..... / .....

الموضوع: مَنَافِعُ المَاء

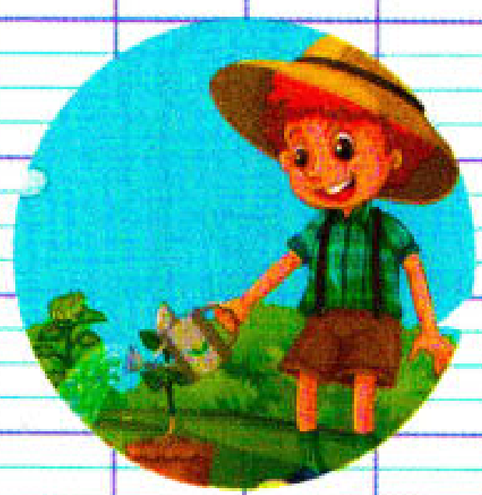

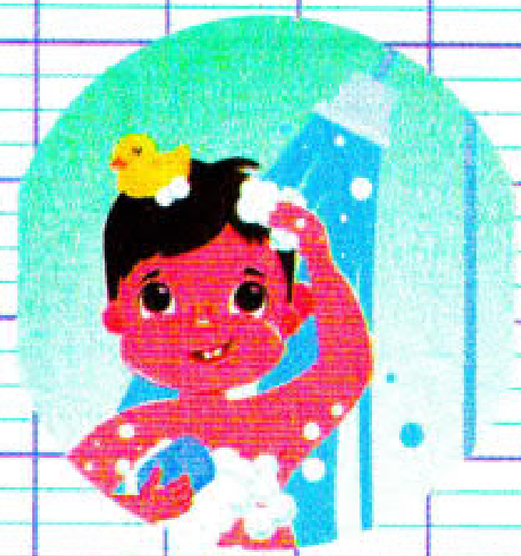

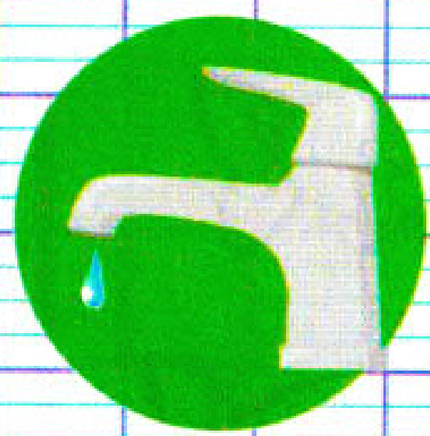

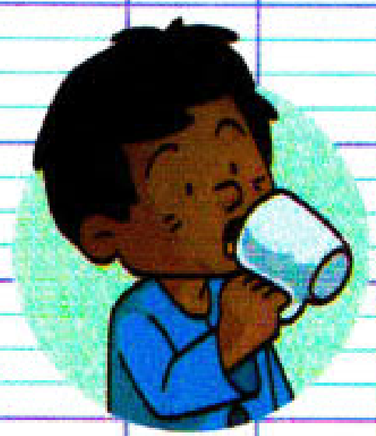

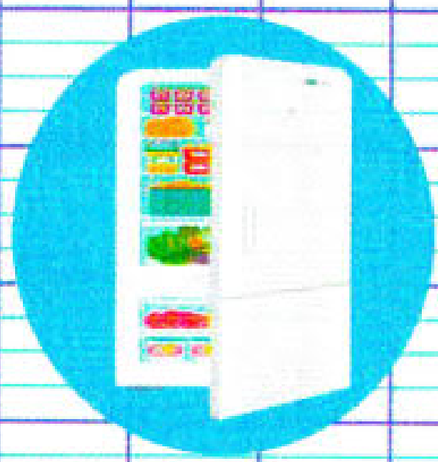

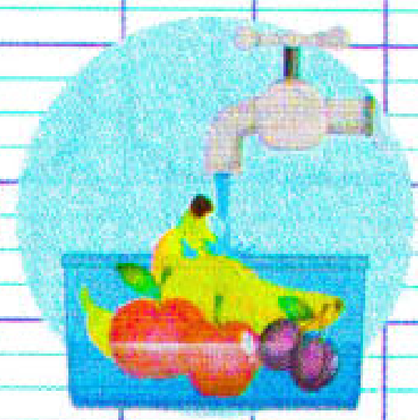

صل بين الحنفية والصور التي تعبّر عن منافع الماء.

www.najahni.tn

يوم: ..... / ..... / .....

الموضوع: الأعداد 1، 2، 3 (3)

ارسم في كل مجموعة، أزهارا بقدر العدد المكتوب في البطاقة.

3

1

2

يوم: ..... / ..... / .....

الموضوع: التجميعات (3)

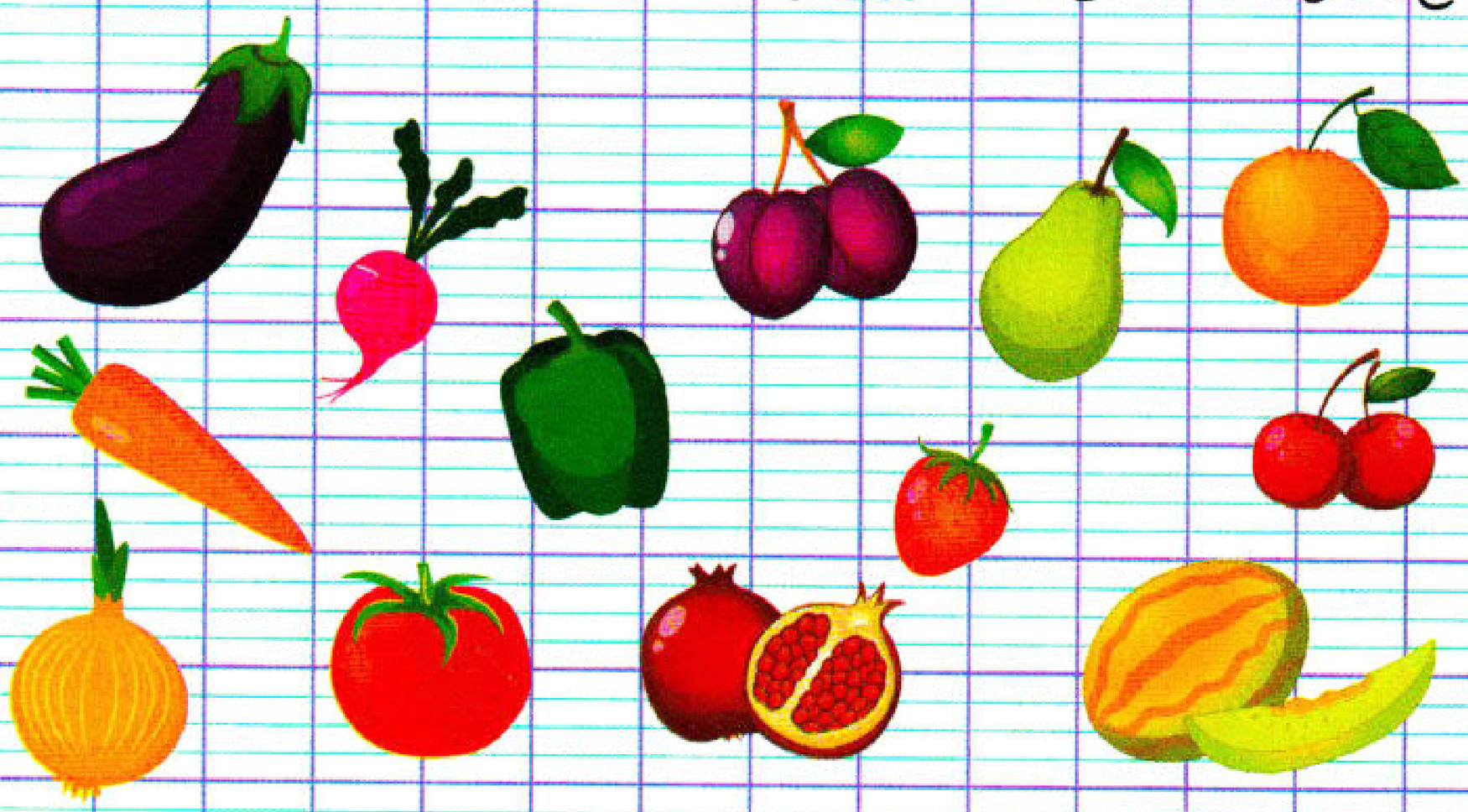

ضع الفواكه داخل خط أزرق والخضر داخل خط أحمر.

يوم: ..... / ..... / .....

الموضوع: النبات

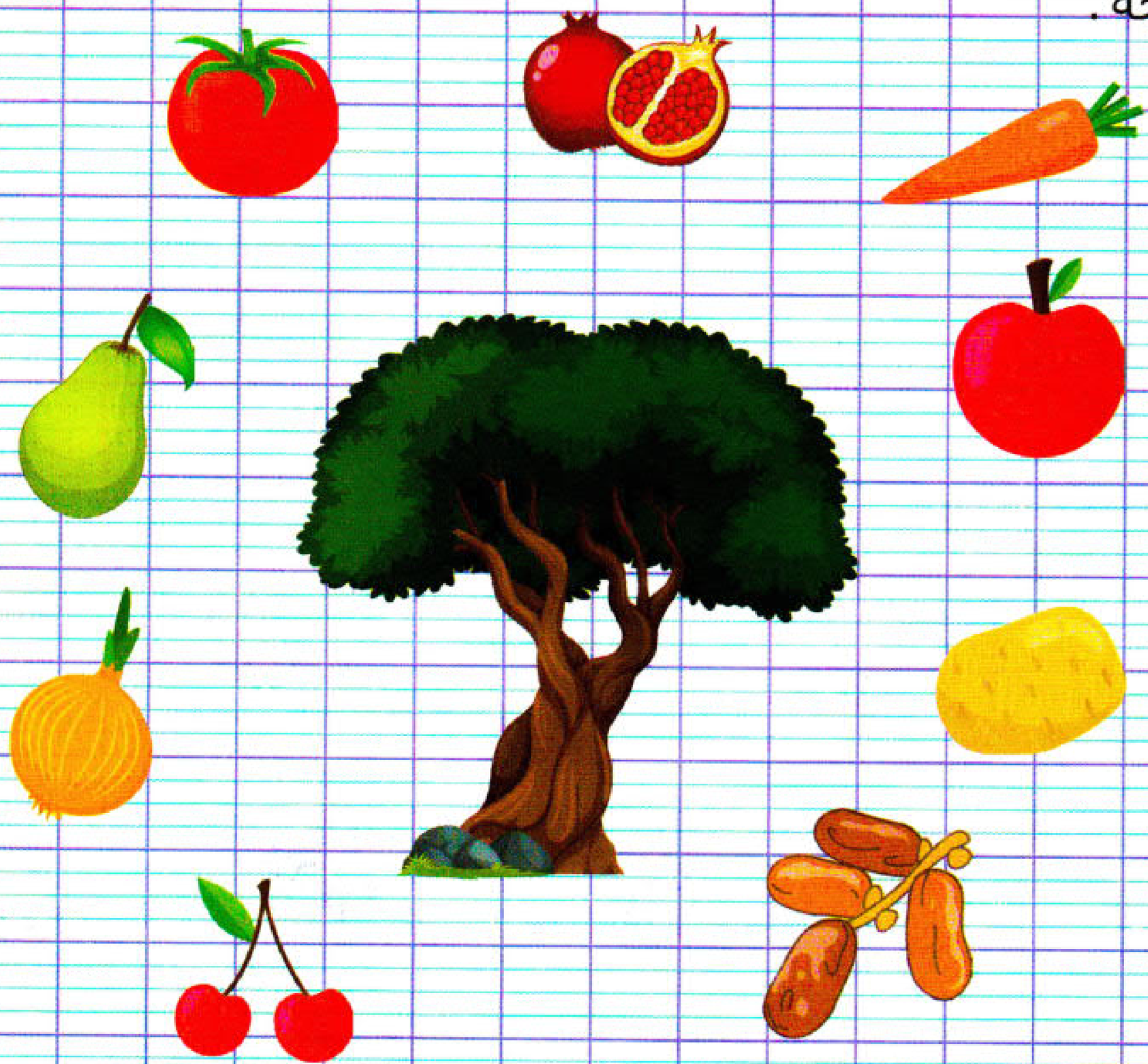

سمي الثمار الموجودة في الصورة ثم صل بالشجرة كل نوع تنتجه.

www.najahni.tn

يوم: ..... / ..... / .....

الموضوع: الانطلاق والوصول (2)

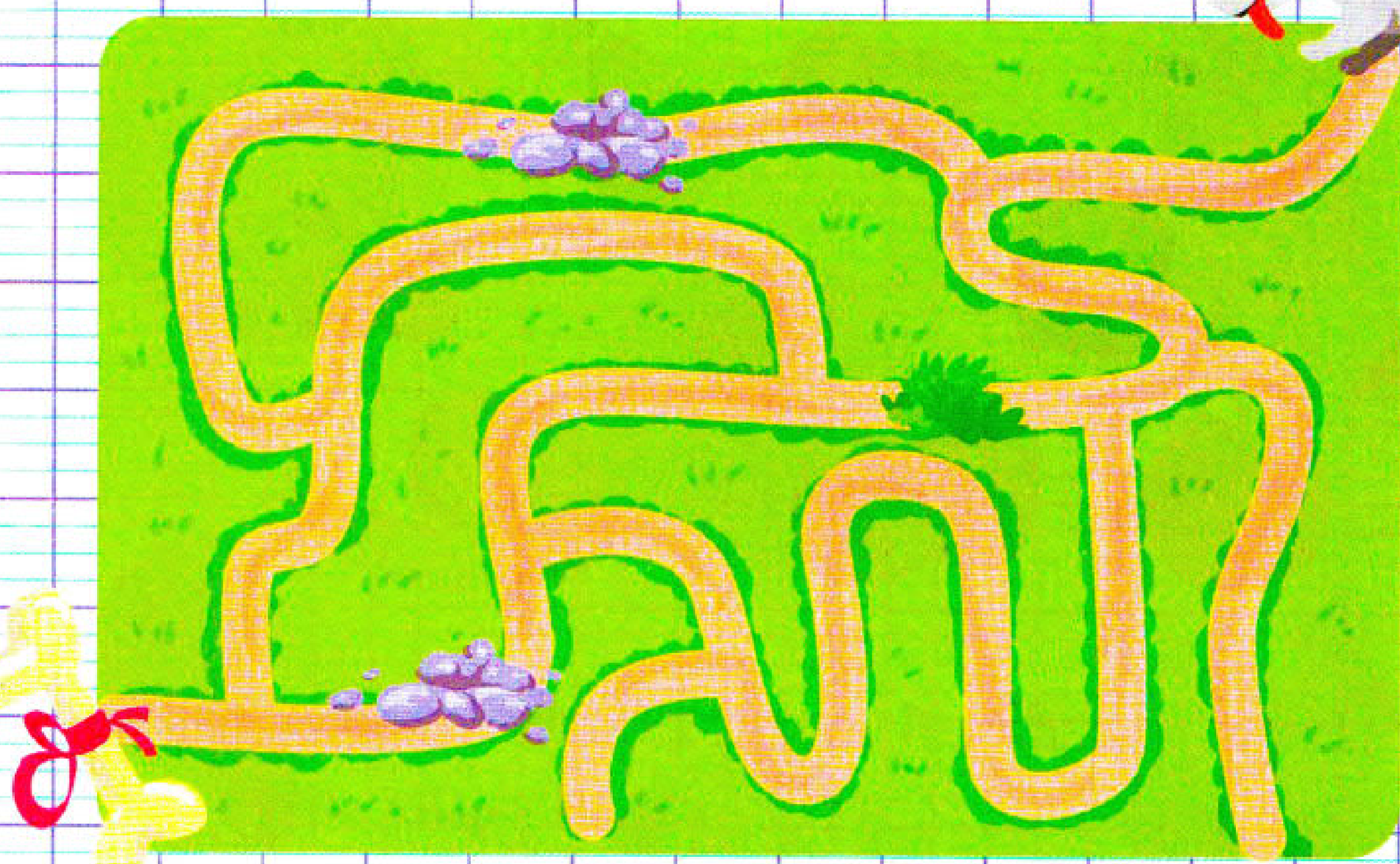

- ساعد الكلب ليصل إلى العظم.

يوم: ..... / ..... / .....

الموضوع: العدد 4

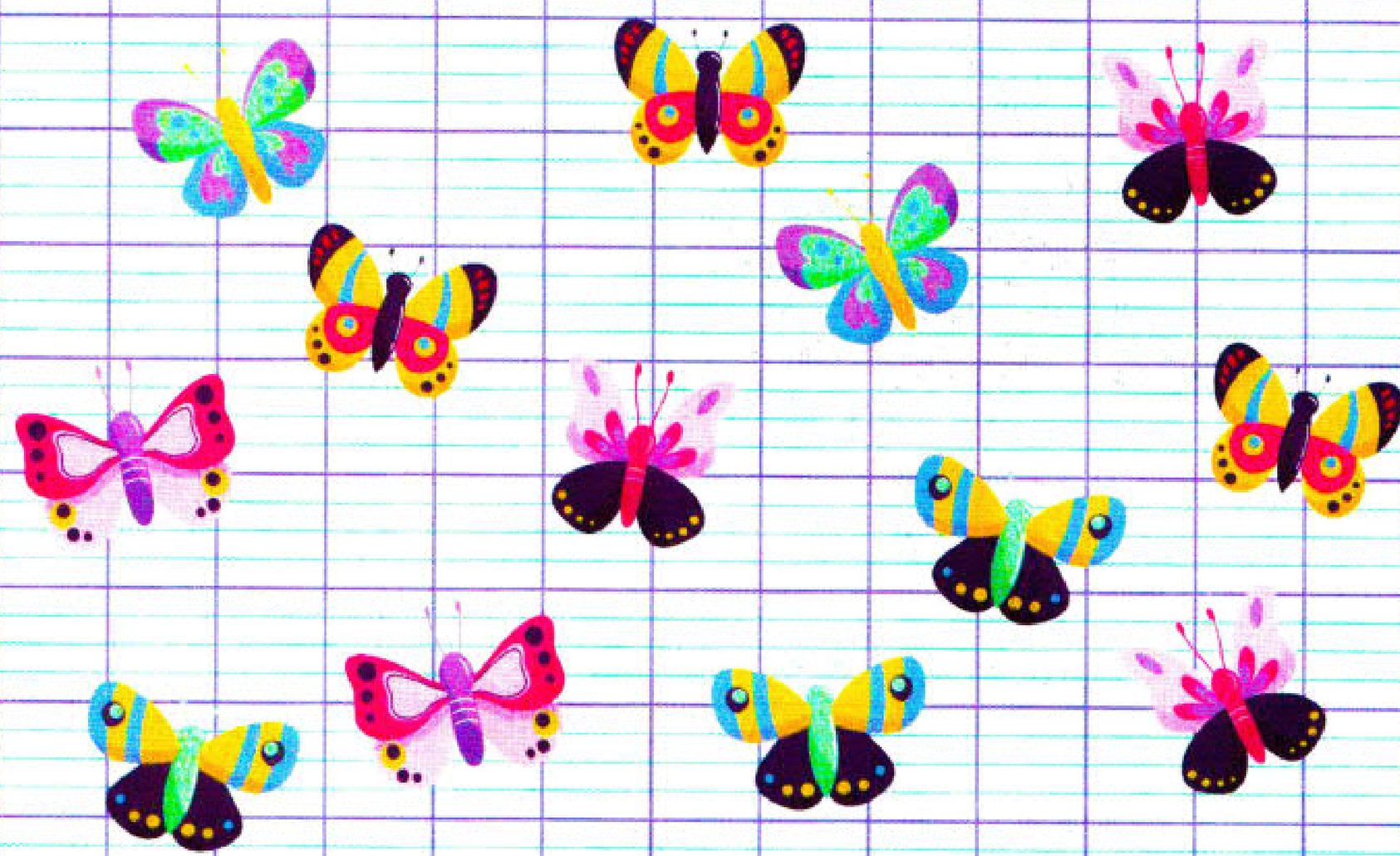

اجمع كل أربع فراشات داخل حيّز.

www.najahni.tn

يوم: ..... / ..... / .....

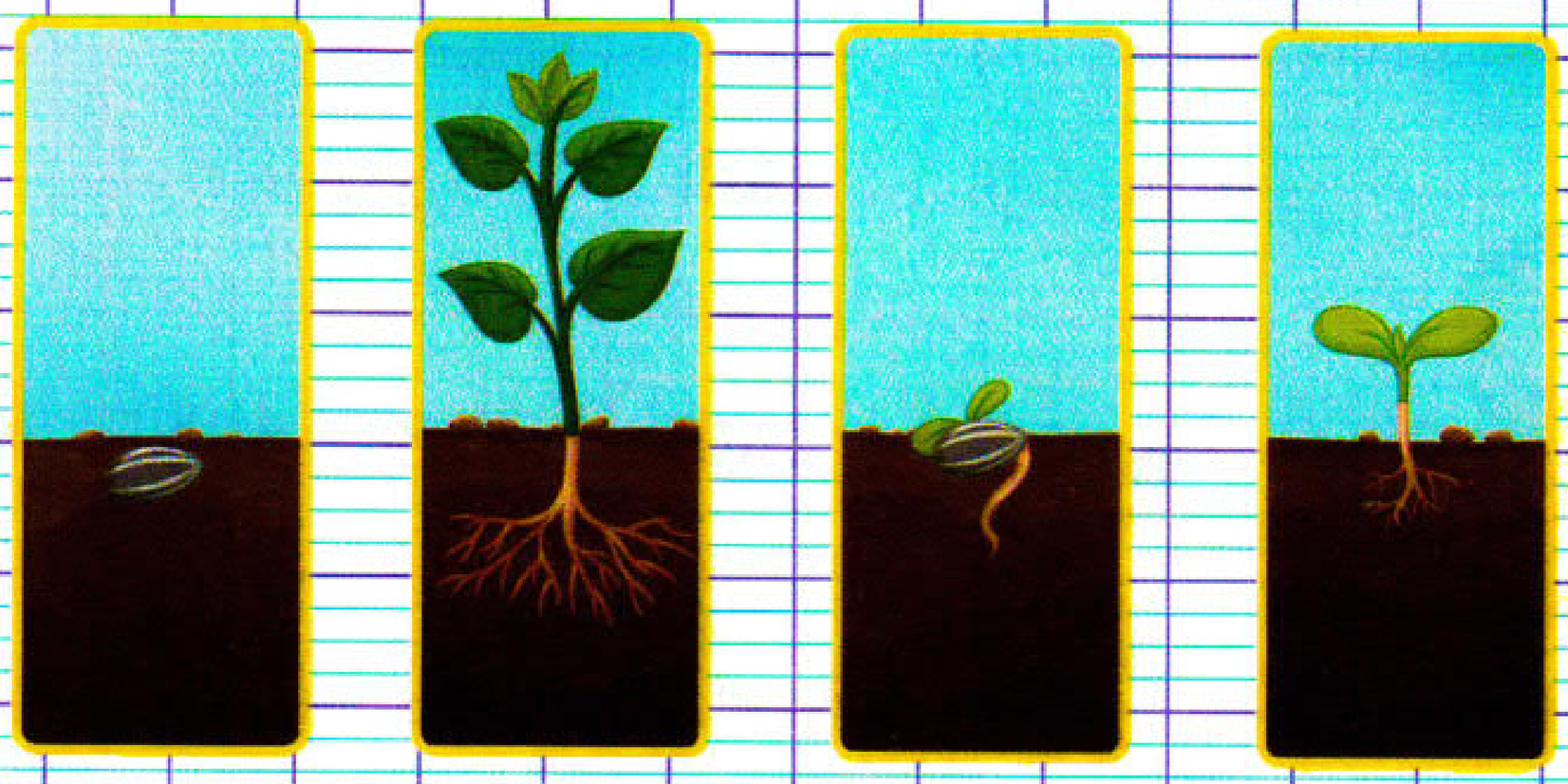

الموضوع: نمو النبات

صل الصور بالأرقـام وفق مراحل نمو النبات.

1 2 3 4

www.najahni.tn

يوم: ..... / ..... / .....

الموضوع: الأَعْدَاد 3، 4 (1)

ضـف أشـكالا لتحصـل علـى مقـدار العـدد المكتـوب في كل بطاقـة.

△

3

□

4

يوم: ..... / ..... / .....

الموضوع: يمين / يسار (3)

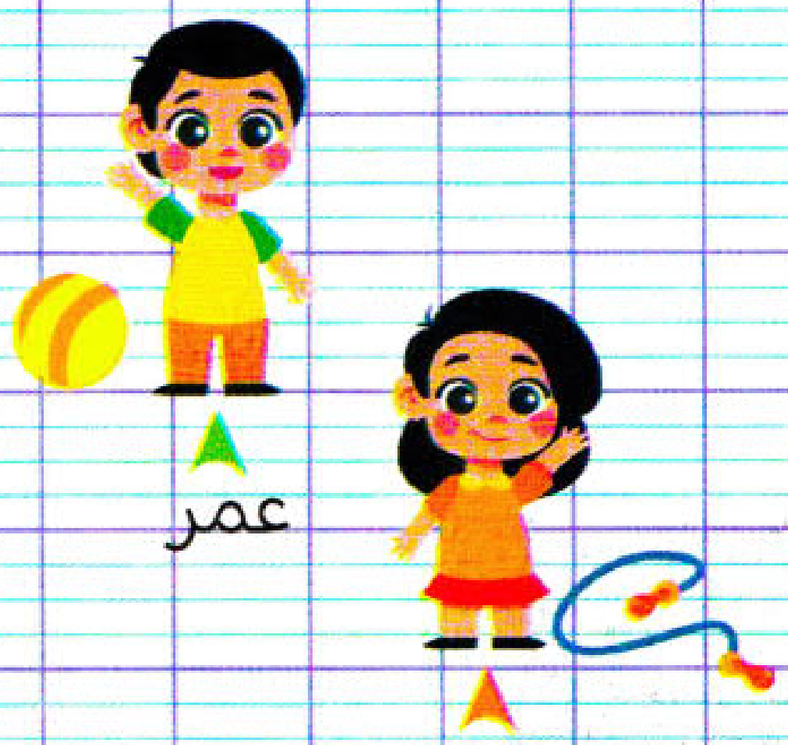

ألاحظ وأضع العلامة × في خانة الإجابة الصحيحة:

- عمر يرفع يده ☐ اليُمْنَى ☐ اليُسْرَى
- زينة ترفع يدها ☐ اليُمْنَى ☐ اليُسْرَى
- الكرة ☐ عن يمين ☐ عن يسار عمر.
- الحبل ☐ عن يمين ☐ عن يسار زينة.

يوم: ..... / ..... / .....

الموضوع: الحيوانات (1)

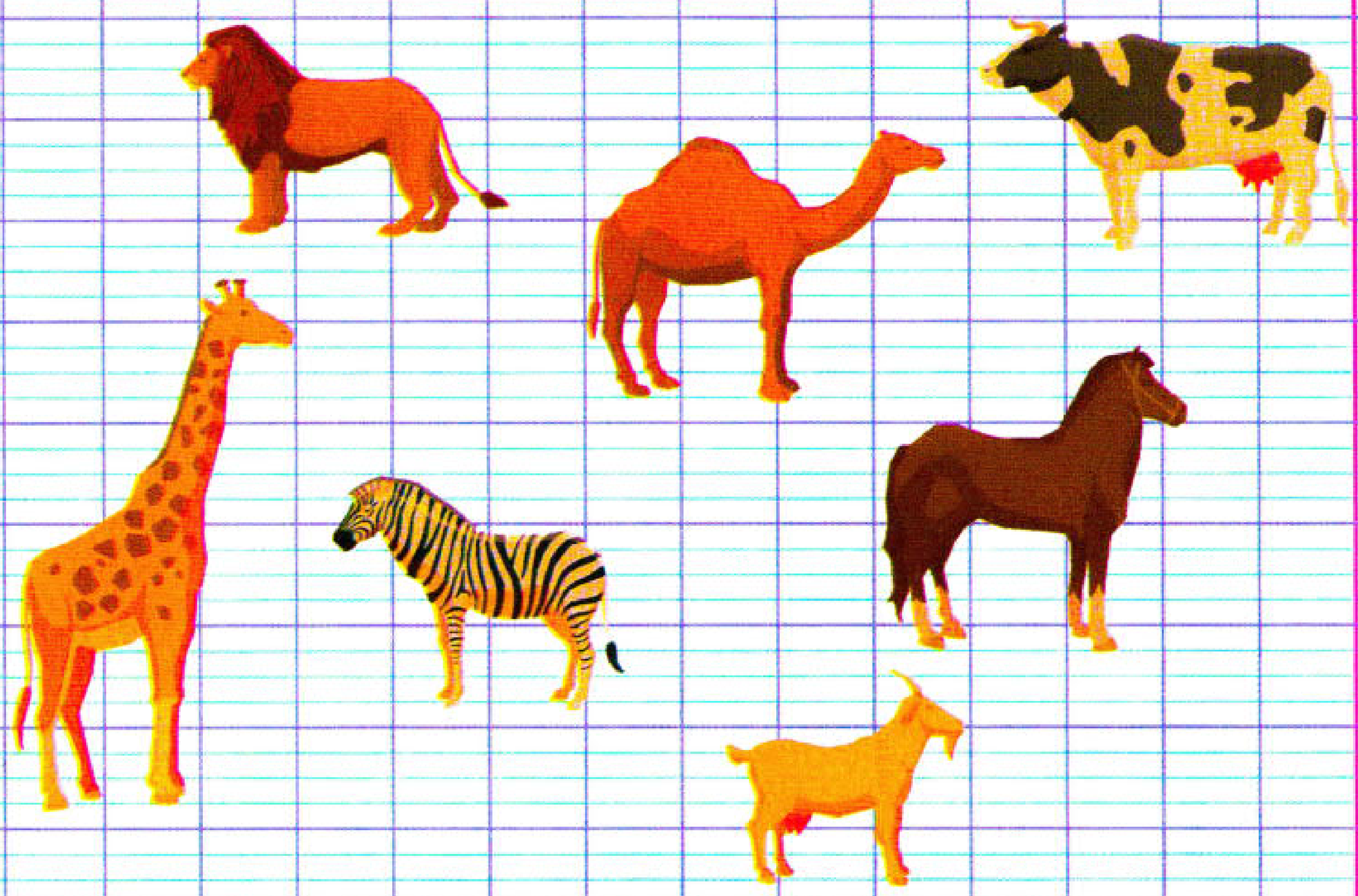

اجعل الحيوانات الأليفة داخل خط أزرق والحيوانات غير الأليفة داخل خط أحمر.

www.najahni.tn

يوم: ..... / ..... / .....

الموضوع: يَمِين / يَسَار (4)

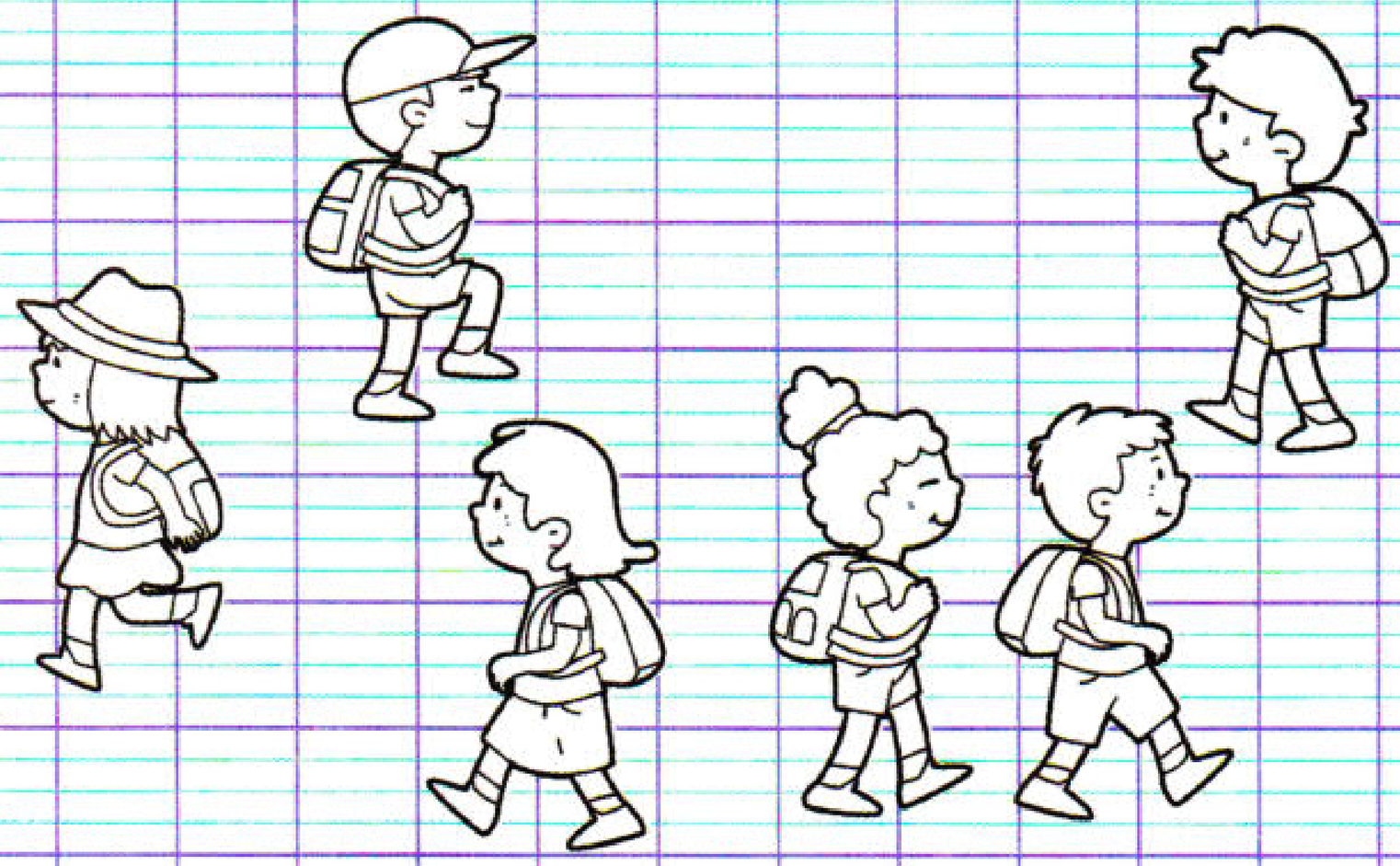

لاحظ الصورة ثم لون بالأخضر طفل متجه نحو اليمين وبالأحمر طفل متجه نحو اليسار.

يوم: ..... / ..... / .....

الموضوع: التجميعات (4)

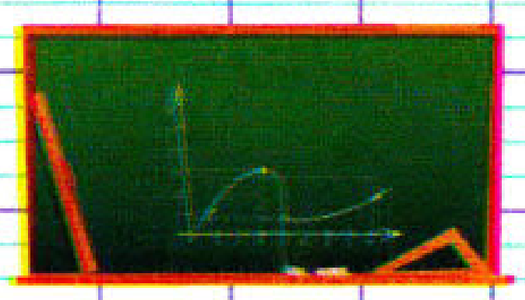

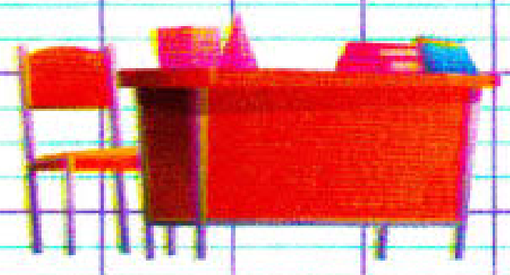

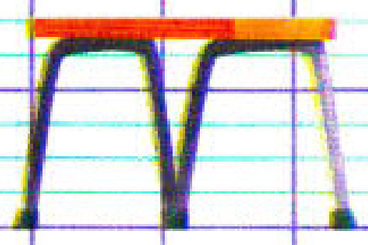

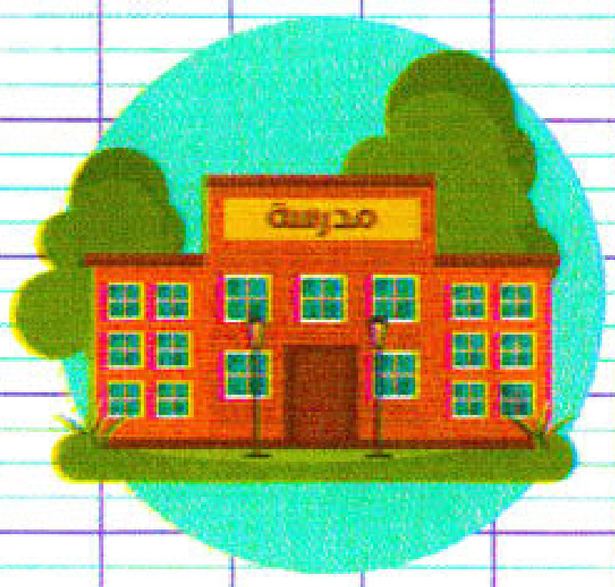

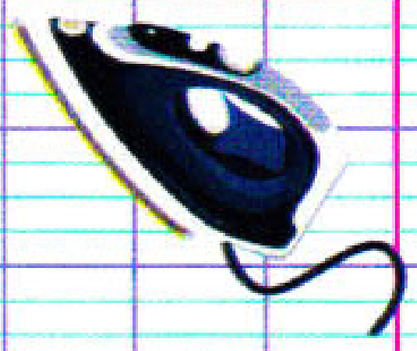

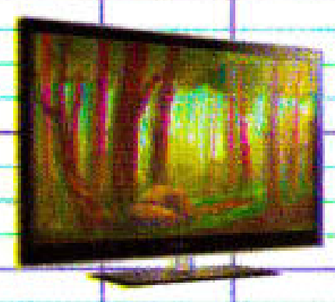

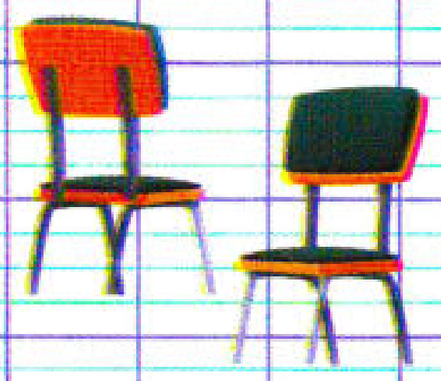

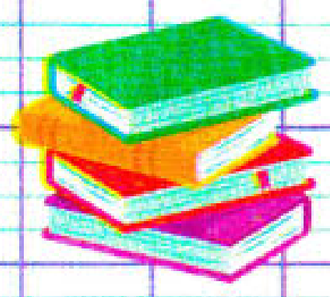

صل بالمدرسة العناصر التي تنتمي إليها.

www.najahni.tn

يوم: ..... / ..... / .....

الموضوع: الحَيَوَانَات (2)

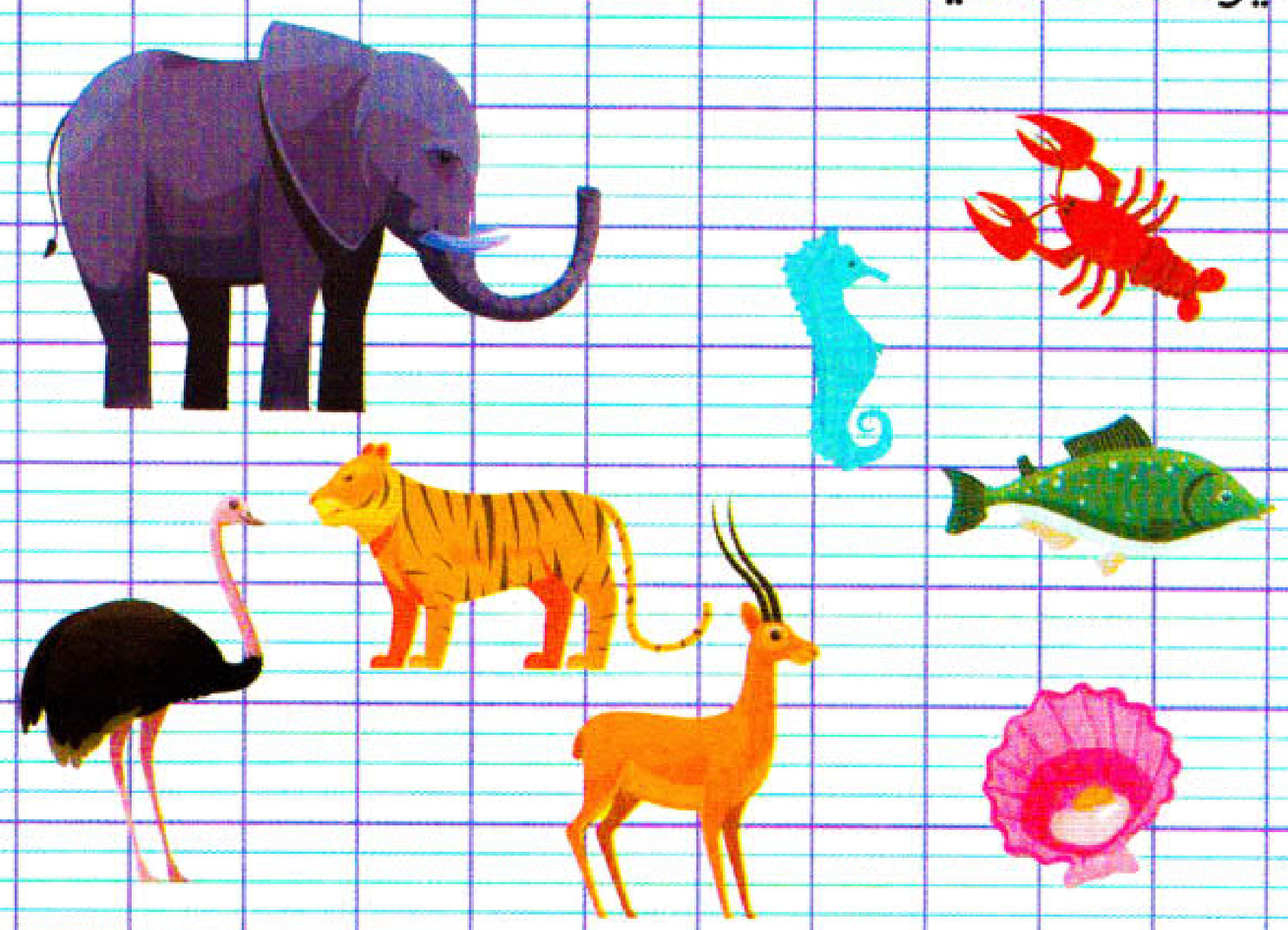

اجعل خطا أحمر حول الحيوانات البرية ثم اجعل خطا أزرق حول الحيوانات المائية.

يوم: ..... / ..... / .....

الموضوع: العدد 5

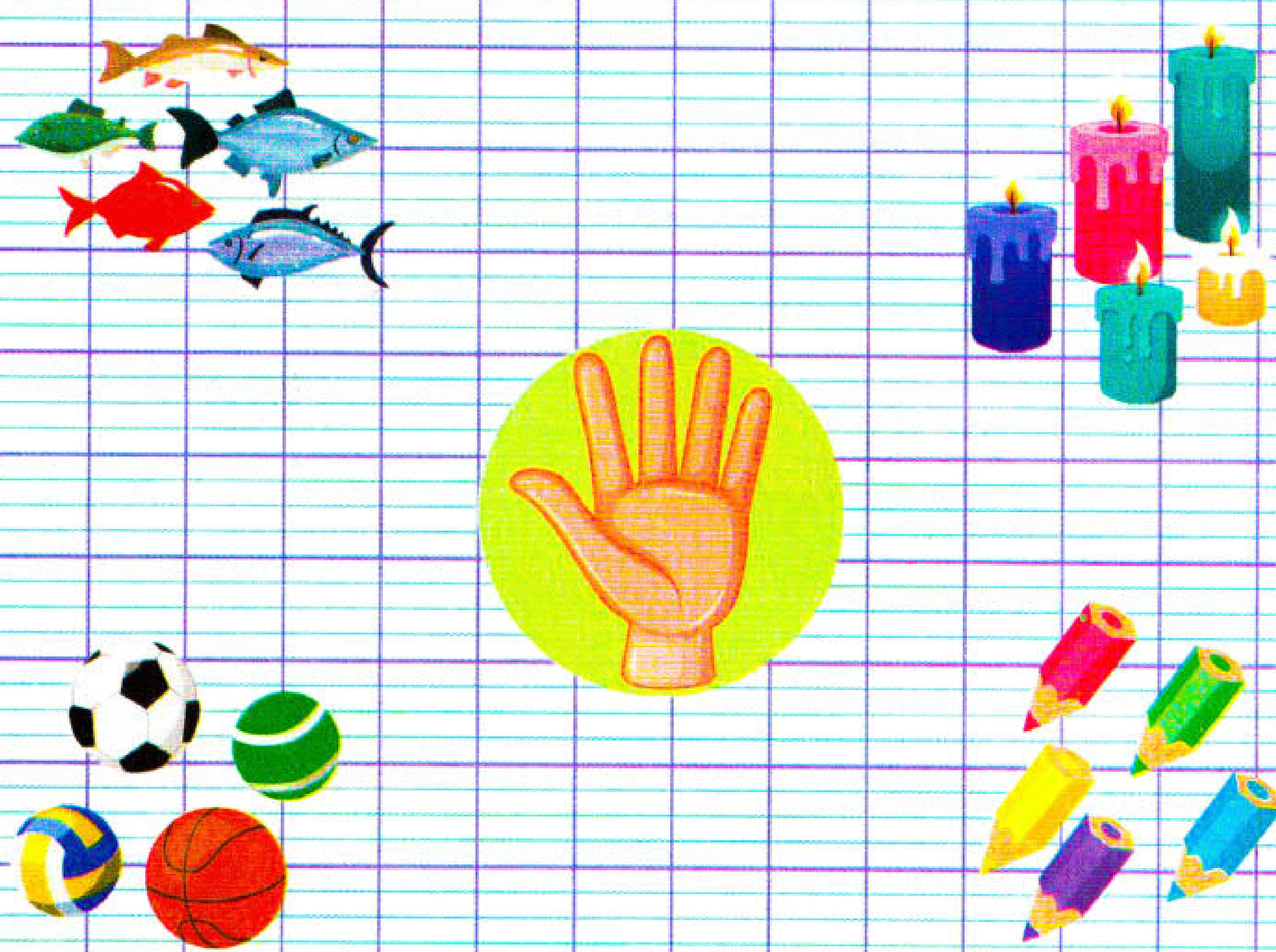

صل كل مجموعة تحتوي على 5 عناصر بعدد الأصابع .

www.najahni.tn

يوم: ..... / ..... / .....

الموضوع: الأَعْدَاد 4، 5

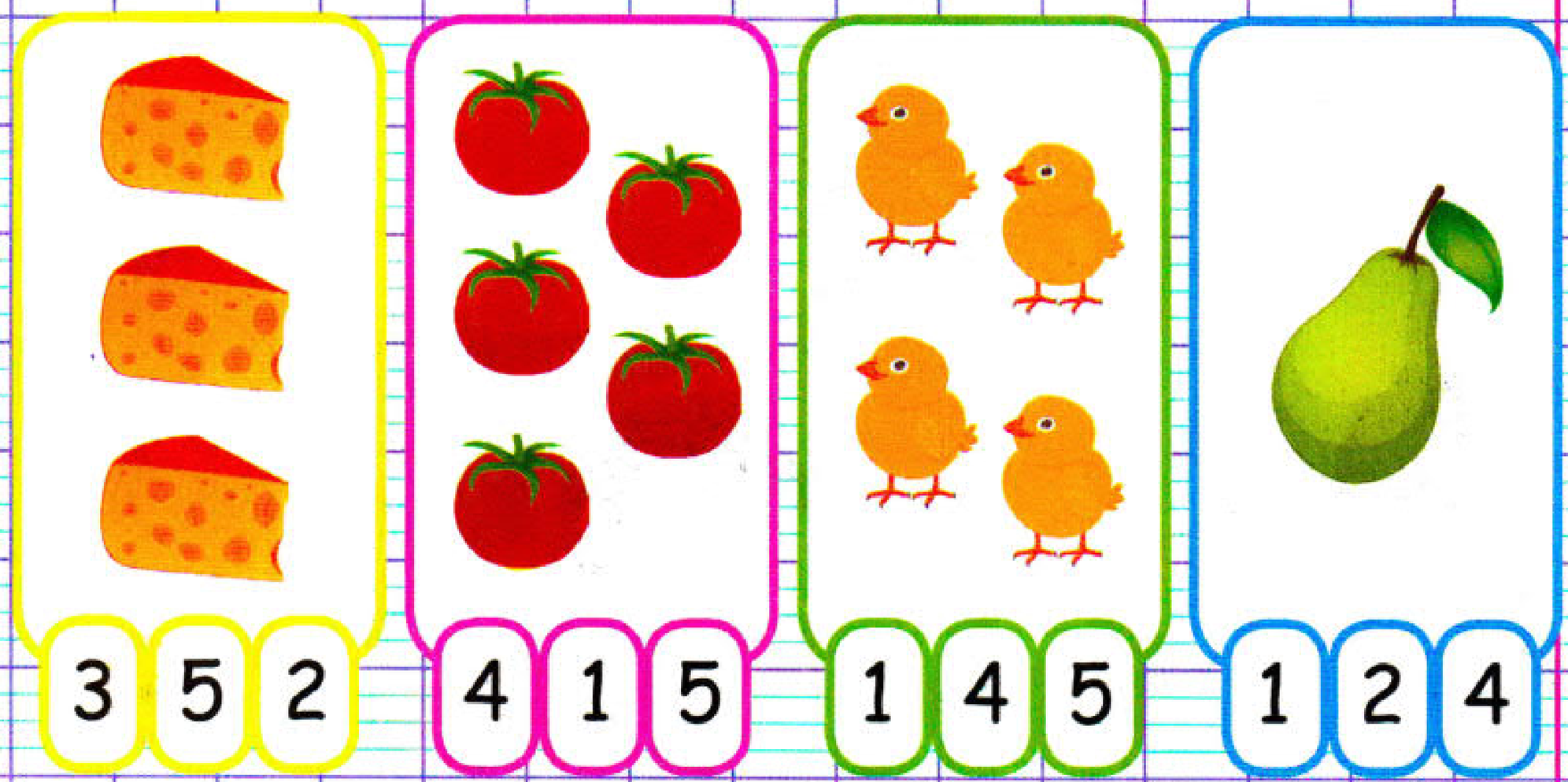

أعدُّ ما يوجد داخل كل حيز وألون خانة العدد المناسب.

يوم: ..... / ..... / .....

الموضوع: الحَيَوَانَات (3)

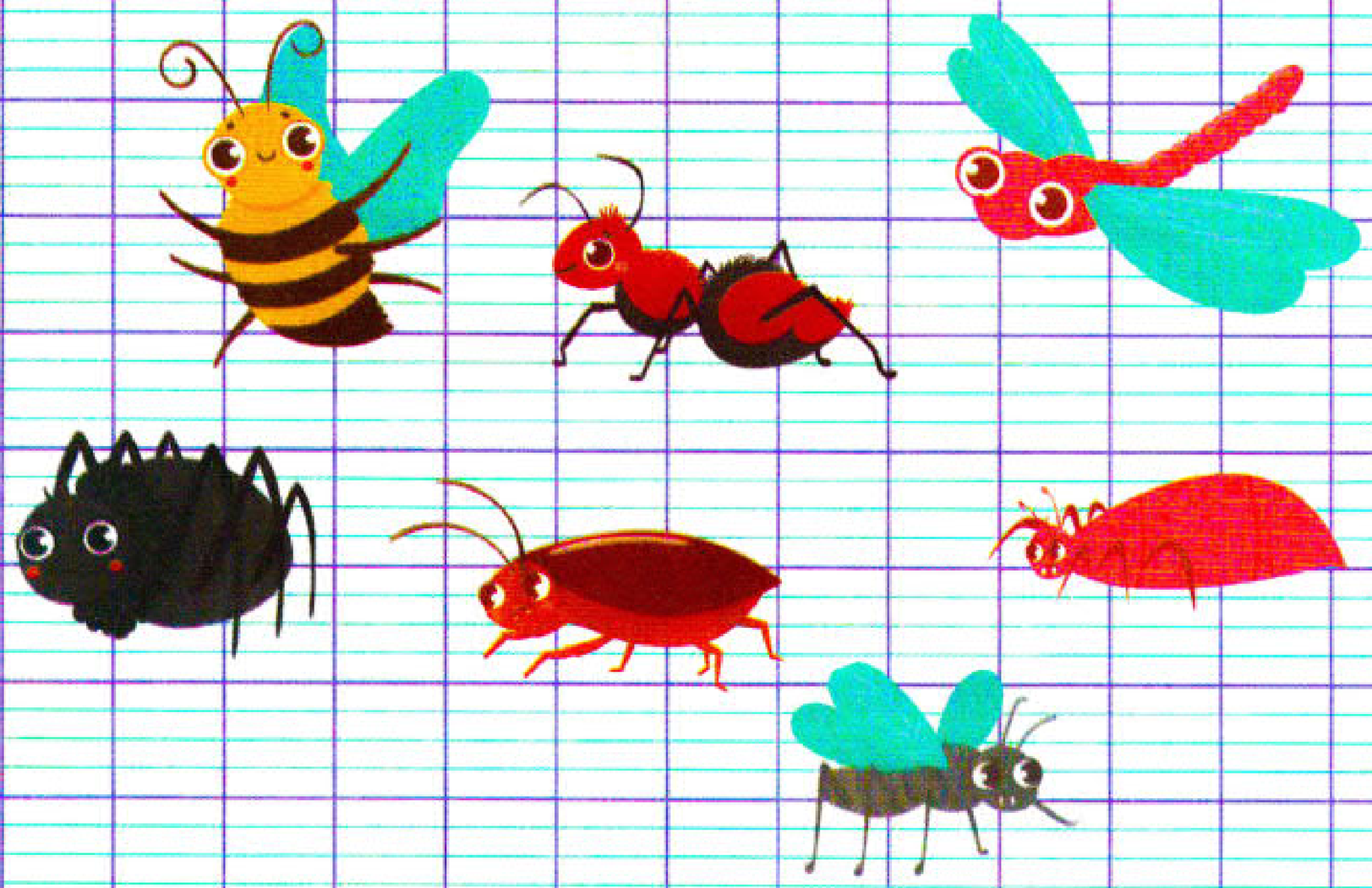

لاحظ الصورة ثم :

اجعل الحشرات المفيدة داخل حيز أخضر والحشرات الضارة داخل حيز أحمر.

www.najahni.tn

يوم: ..... / ..... / .....

الموضوع: اللَّيْل والنَّهَار

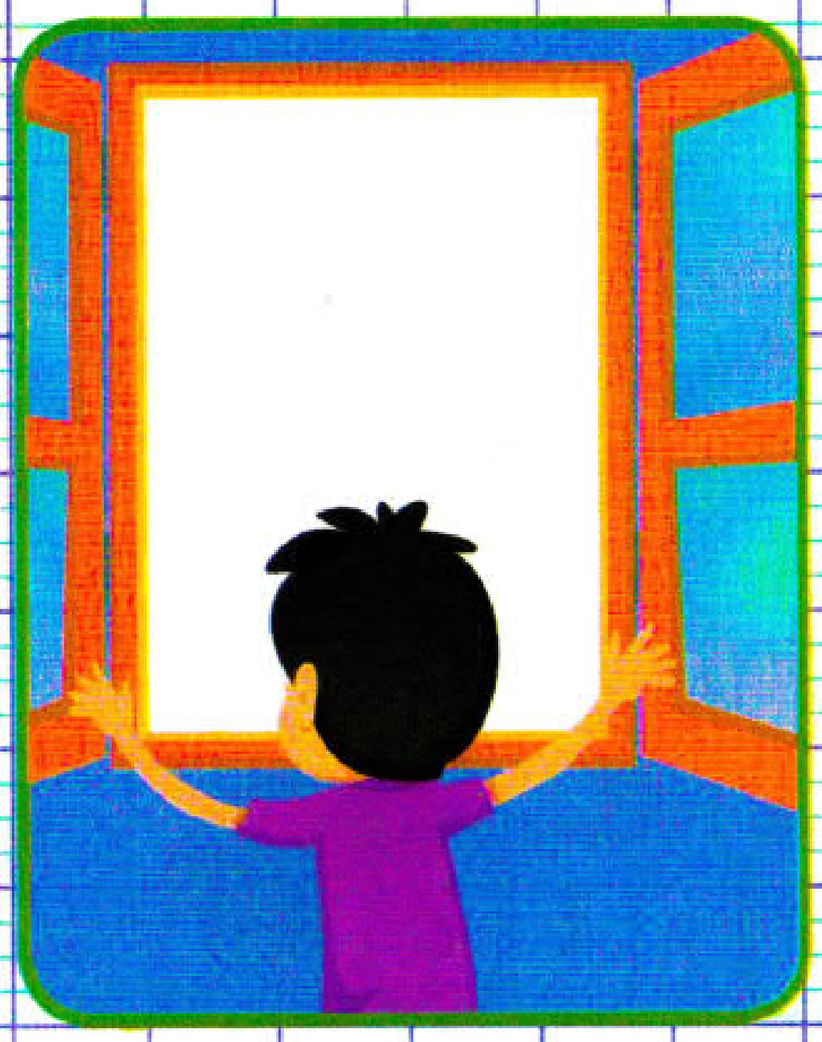

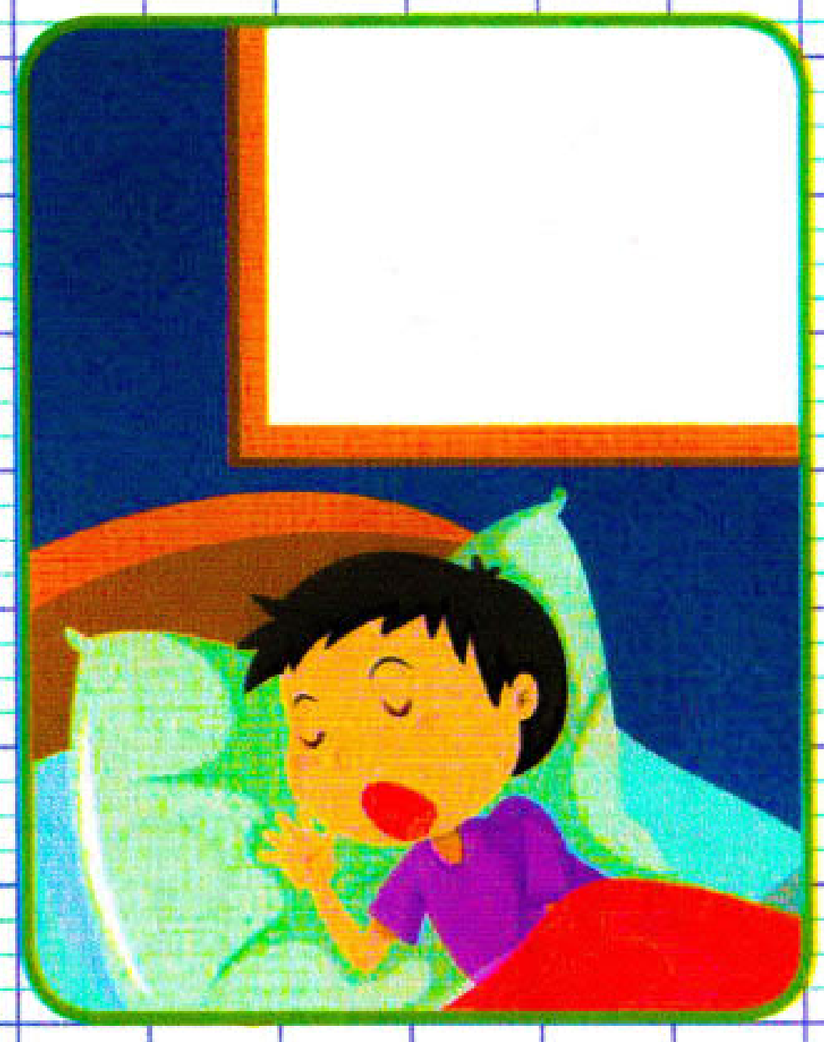

ارسم كل من الشمس والقمر والنجوم في الصورة المناسبة لها.

يوم: ..... / ..... / .....

الموضوع: الأَعْدَاد 1، 2، 3، 4، 5 (1)

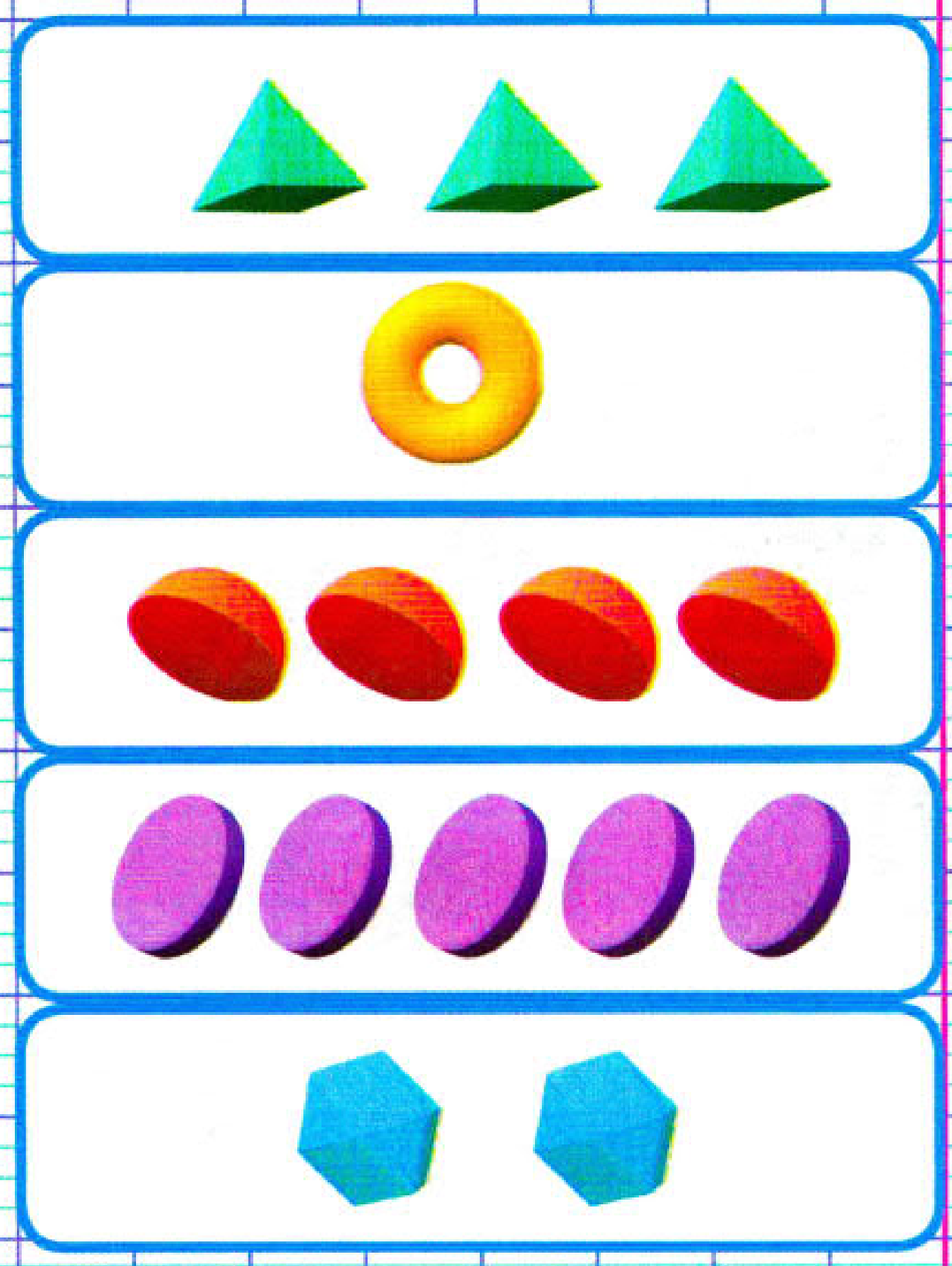

صل كل مجموعة أشياء بالعدد المناسب لها.

1

2

3

4

5

www.najahni.tn

يوم: ..... / ..... / .....

الموضوع: نُمُوّ الحَيَوَانَات

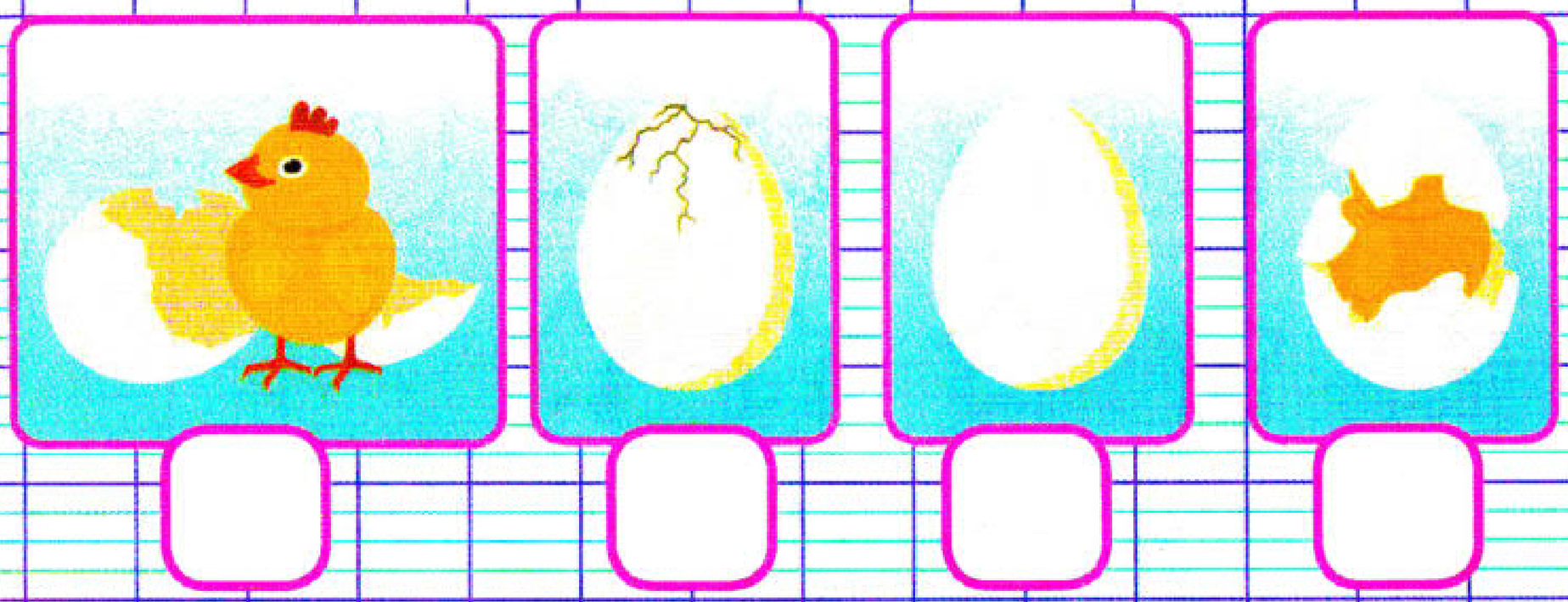

لاحظ الصورة ثم اكتب في بطاقة كل صورة الرقم المناسب من 1 إلى 4 حسب مراحل نمو الصوص.

يوم: ..... / ..... / .....

الموضوع: الأَعْدَاد 1، 2، 3، 4، 5 (2)

أحط الرقم المناسب الموافق لكل مجموعة .

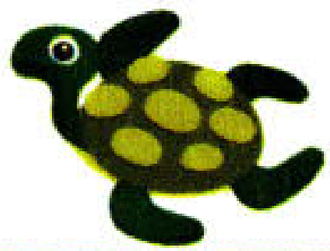	1 2 3
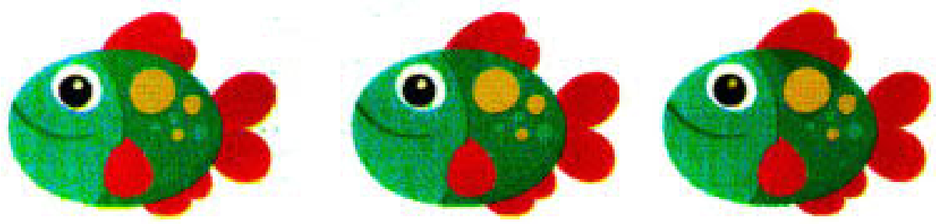	4 2 3
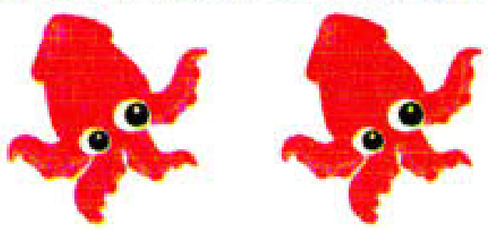	1 2 3
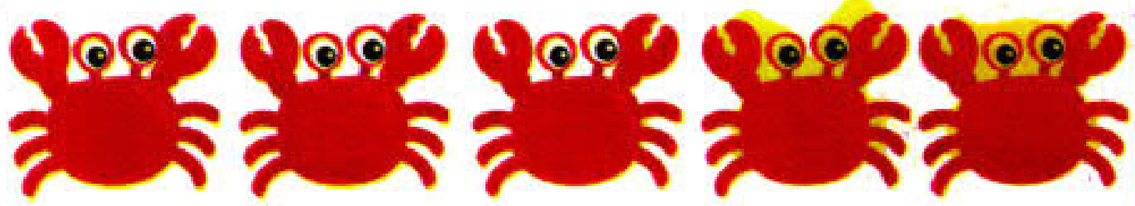	1 3 5
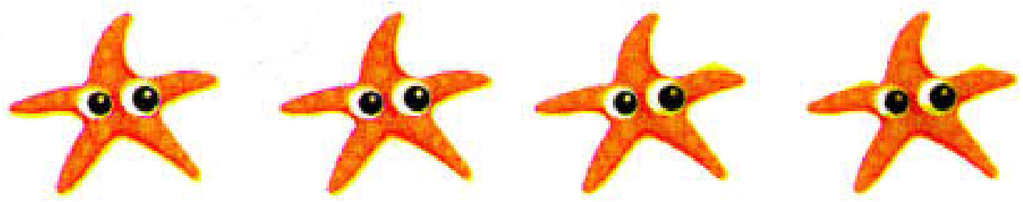	3 4 5

www.najahni.tn

يوم: ..... / ..... / .....

الموضوع: الأَعْدَاد 1، 2، 3، 4، 5 (3)

ألون نجوما بقدر العدد المكتوب في كل بطاقة.

2

5

3

1

4

يوم: ..... / ..... / .....

الموضوع: الحَيَوَانَات (4)

صل بكل حيوان الشيء الذي يناسبه.

حليب

www.najahni.tn

يوم: ..... / ..... / .....

الموضوع: الأَعْدَاد 1، 2، 3، 4، 5 (4)

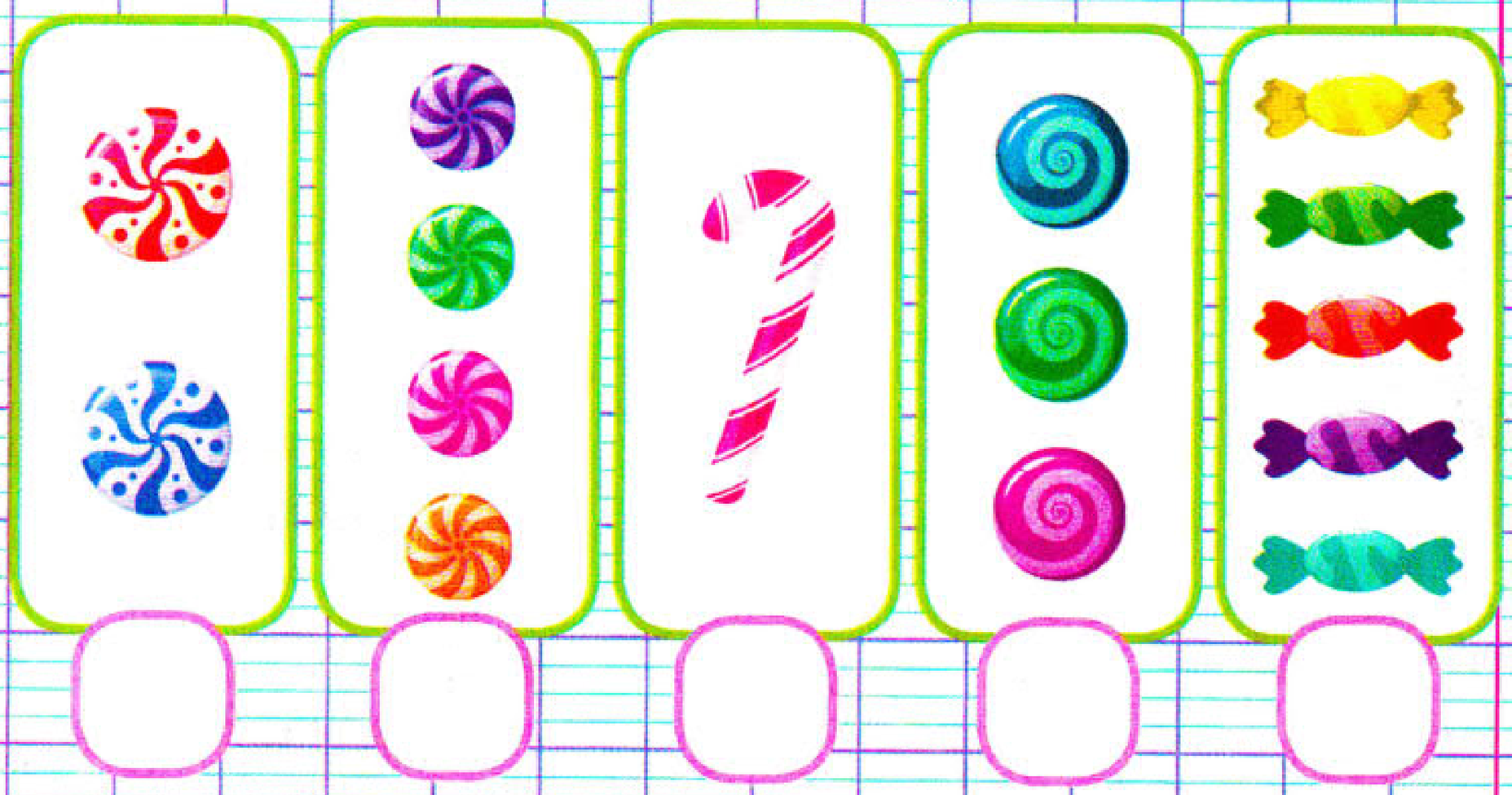

أكتب العدد المناسب في كل خـانة.

يوم: ..... / ..... / .....

الموضوع: المَمْلُوء والفَارِغ

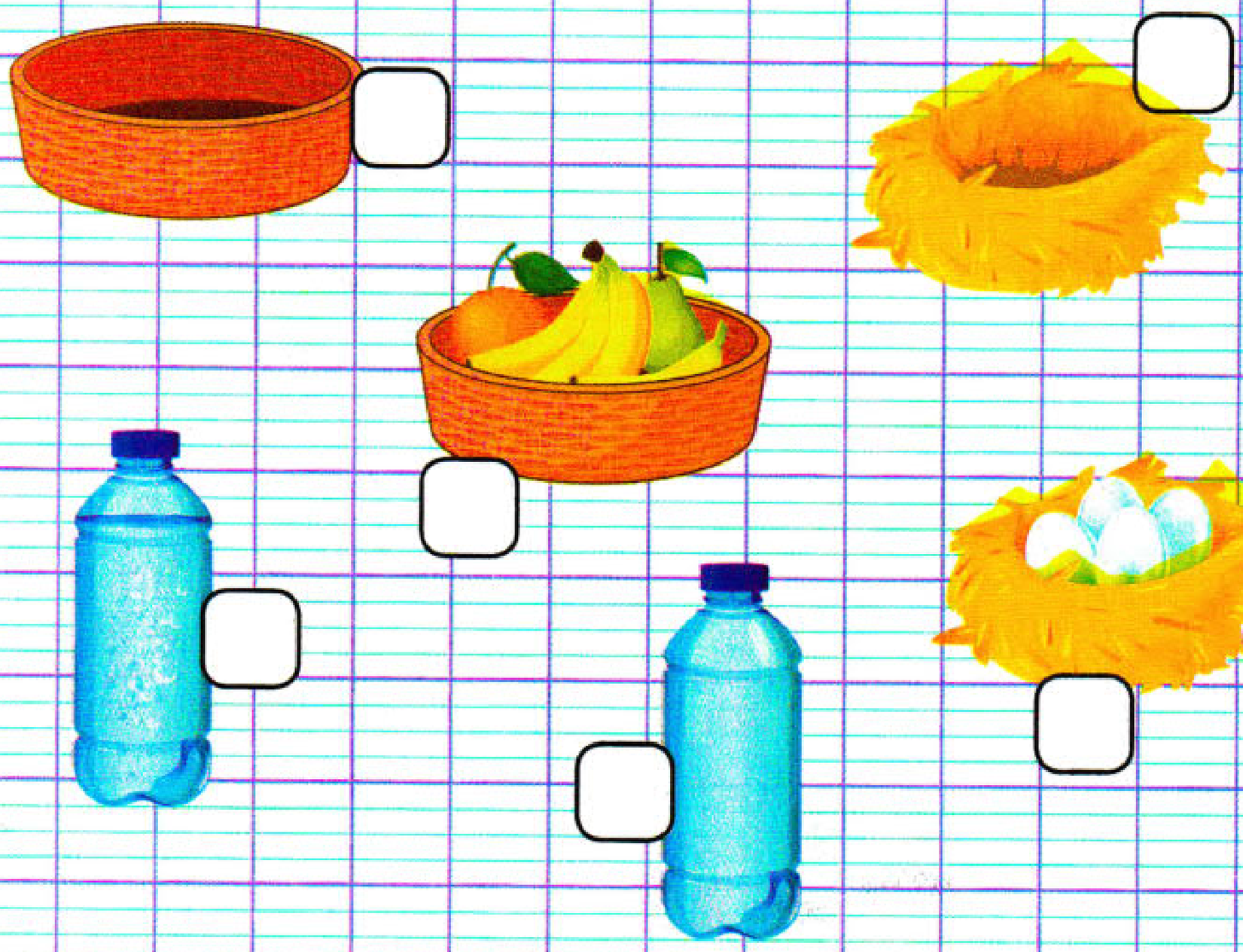

ضع إشارة (×) حمراء في البطاقة المناسبة للشيء الفارغ.

ضع إشارة (×) خضراء في البطاقة المناسبة للشيء المملوء.

www.najahni.tn

يوم: ..... / ..... / .....

الموضوع: الحَيَوَانَات (5)

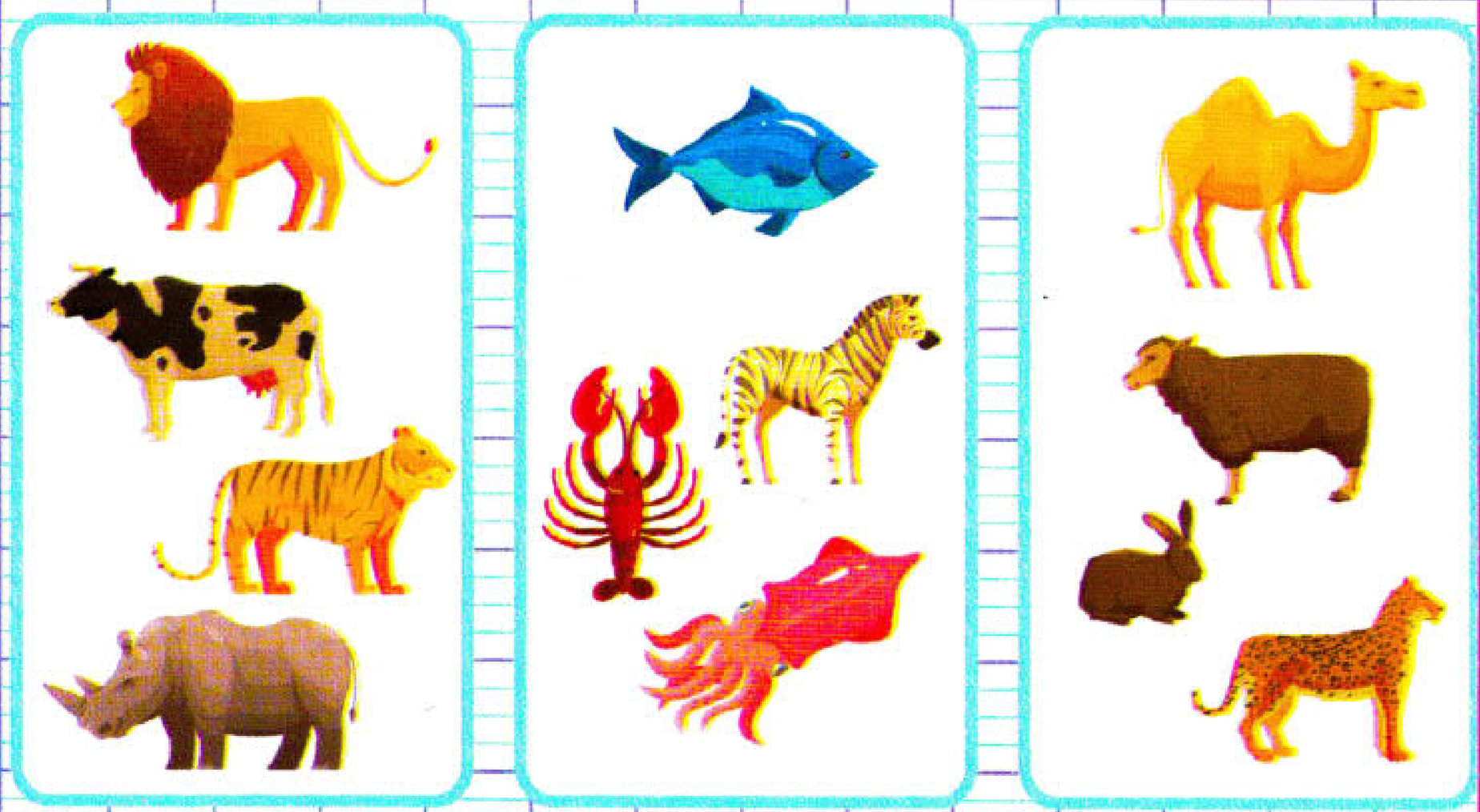

شطب على الحيوان الذي تراه دخيلا في كل مجموعة

يوم: ..... / ..... / .....

الموضوع: العَدَد 6

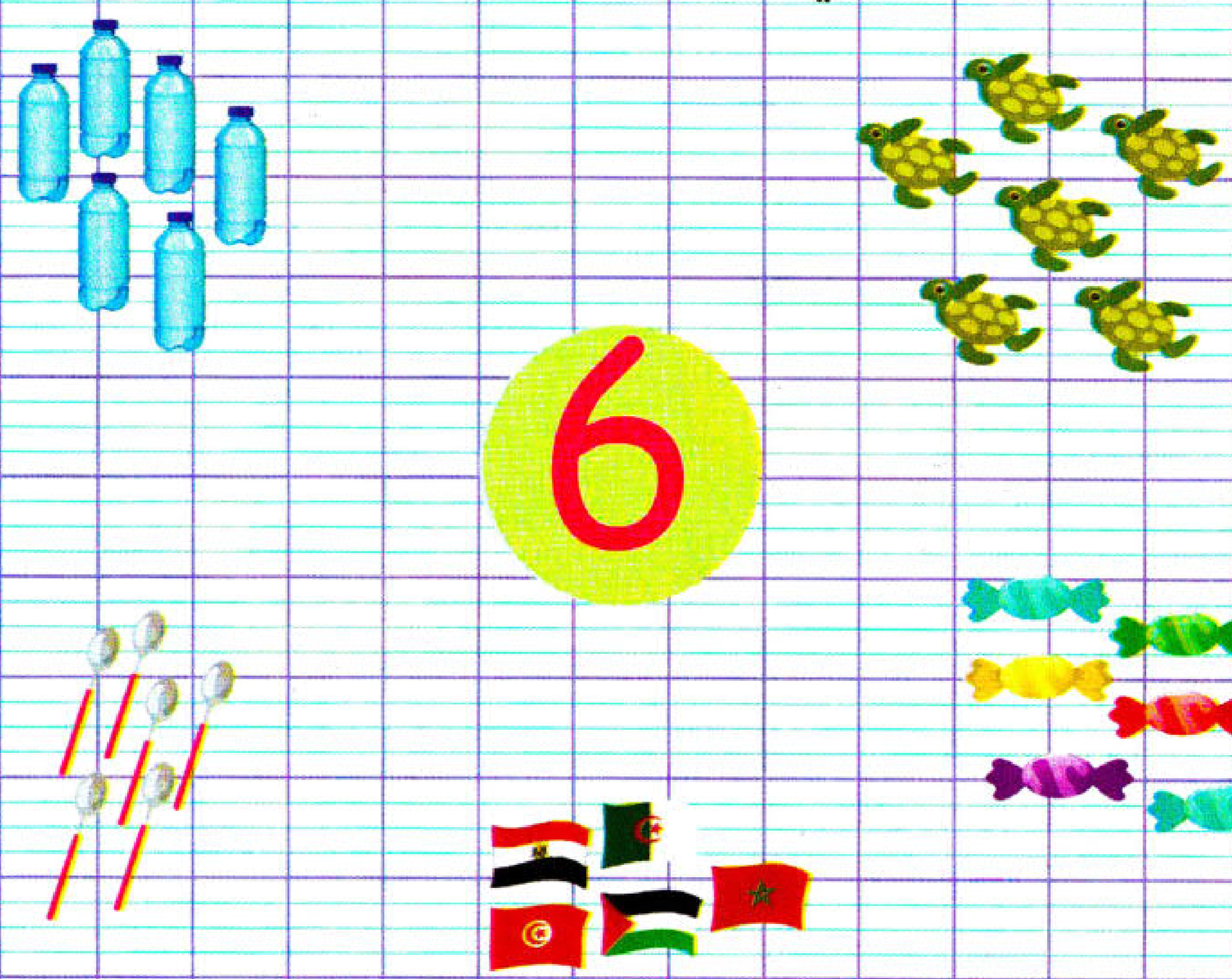

صل كل مجموعة تحتوي على 6 عناصر بالعدد 6

www.najahni.tn

يوم: ..... / ..... / .....

الموضوع: الأَعْدَاد 5، 6 (1)

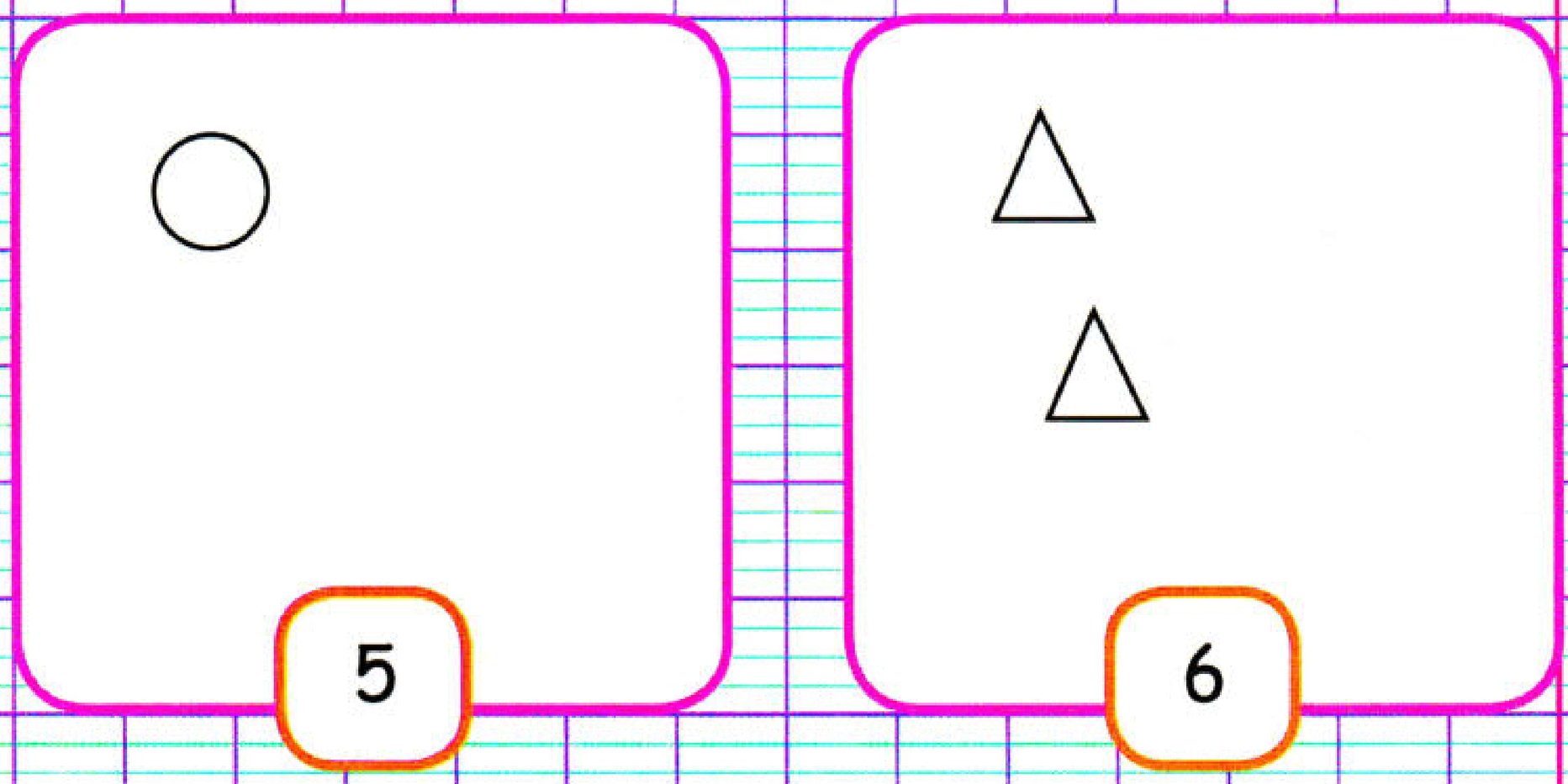

ضف عناصر في كل مجموعة وفق العدد المسجل في البطاقة.

يوم: ..... / ..... / .....

الموضوع: الحَيَوَانَات (6)

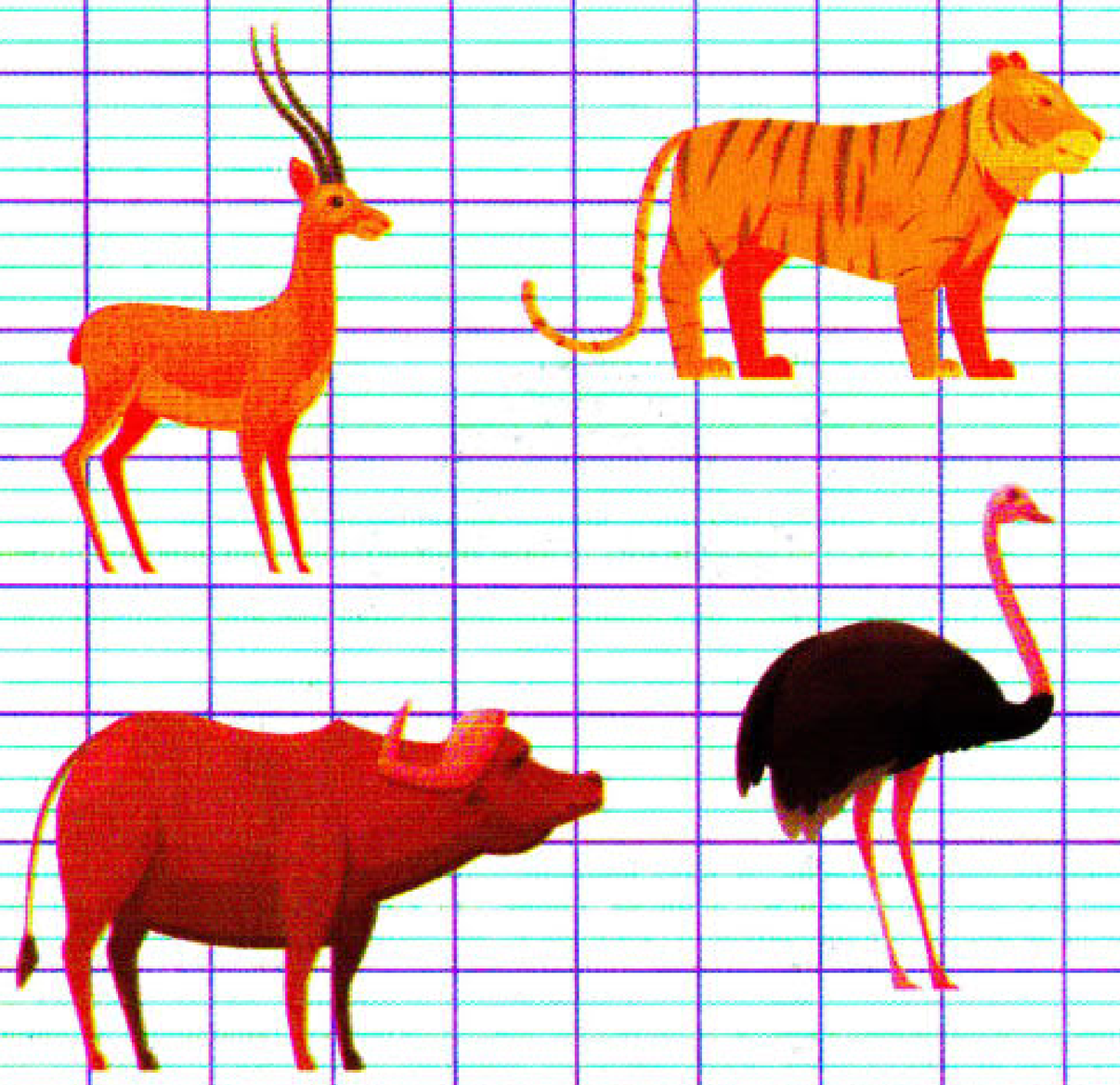

ضع داخل حيز أخضر الحيوانات التي تمشي على أربع.

ضع داخل حيز أصفر الحيوانات التي تمشي على اثنين.

www.najahni.tn

يوم: ..... / ..... / .....

الموضوع: أَحْدَاثُ اليَوْم

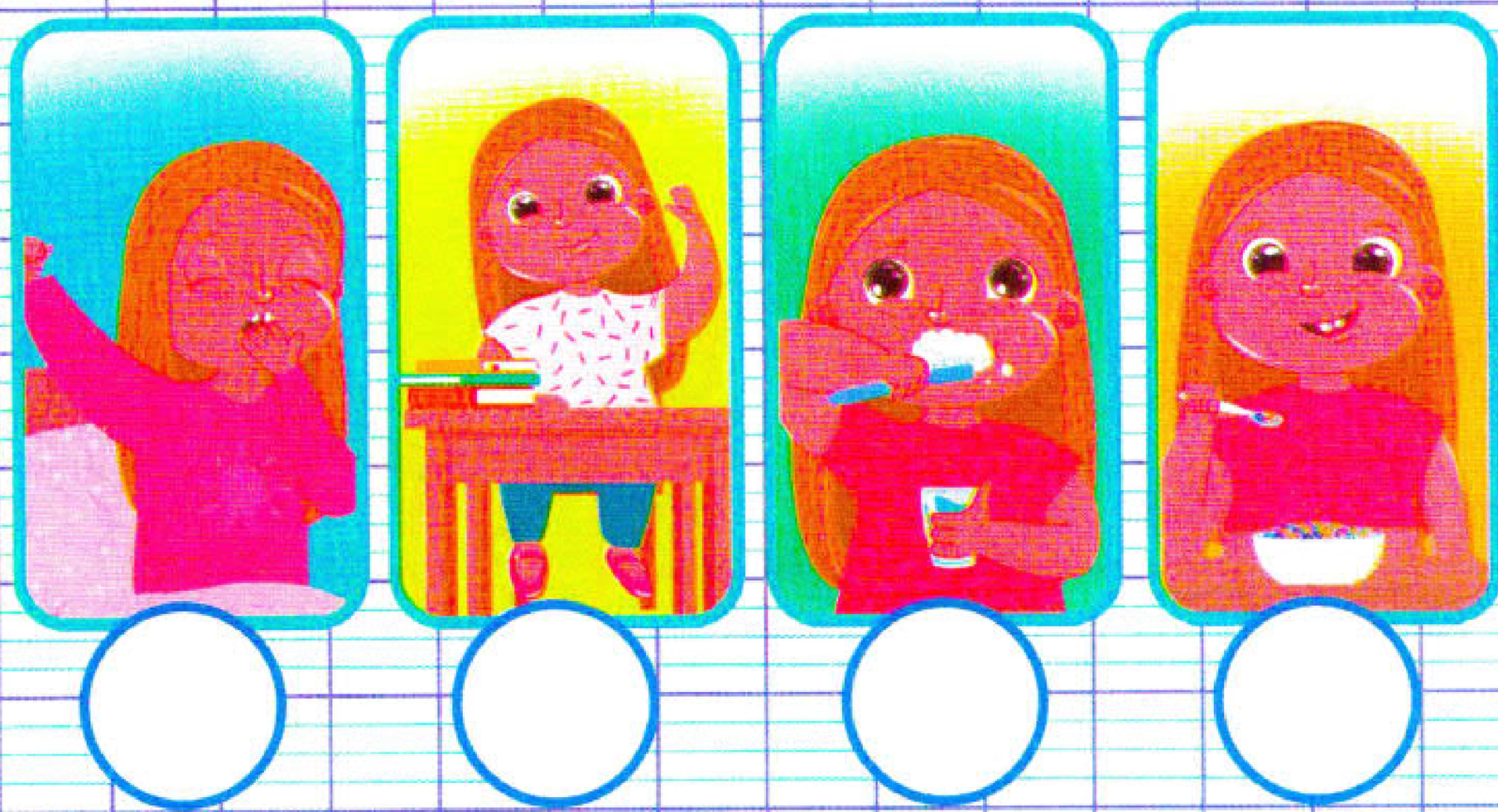

لاحظ الصور ثم رتبها حسب تسلسل الأحداث بكتابة الرقم المناسب من 1 إلى 4 في كل بطاقة.

يوم: ..... / ..... / .....

الموضوع: الأَعْدَاد 5، 6 (2)

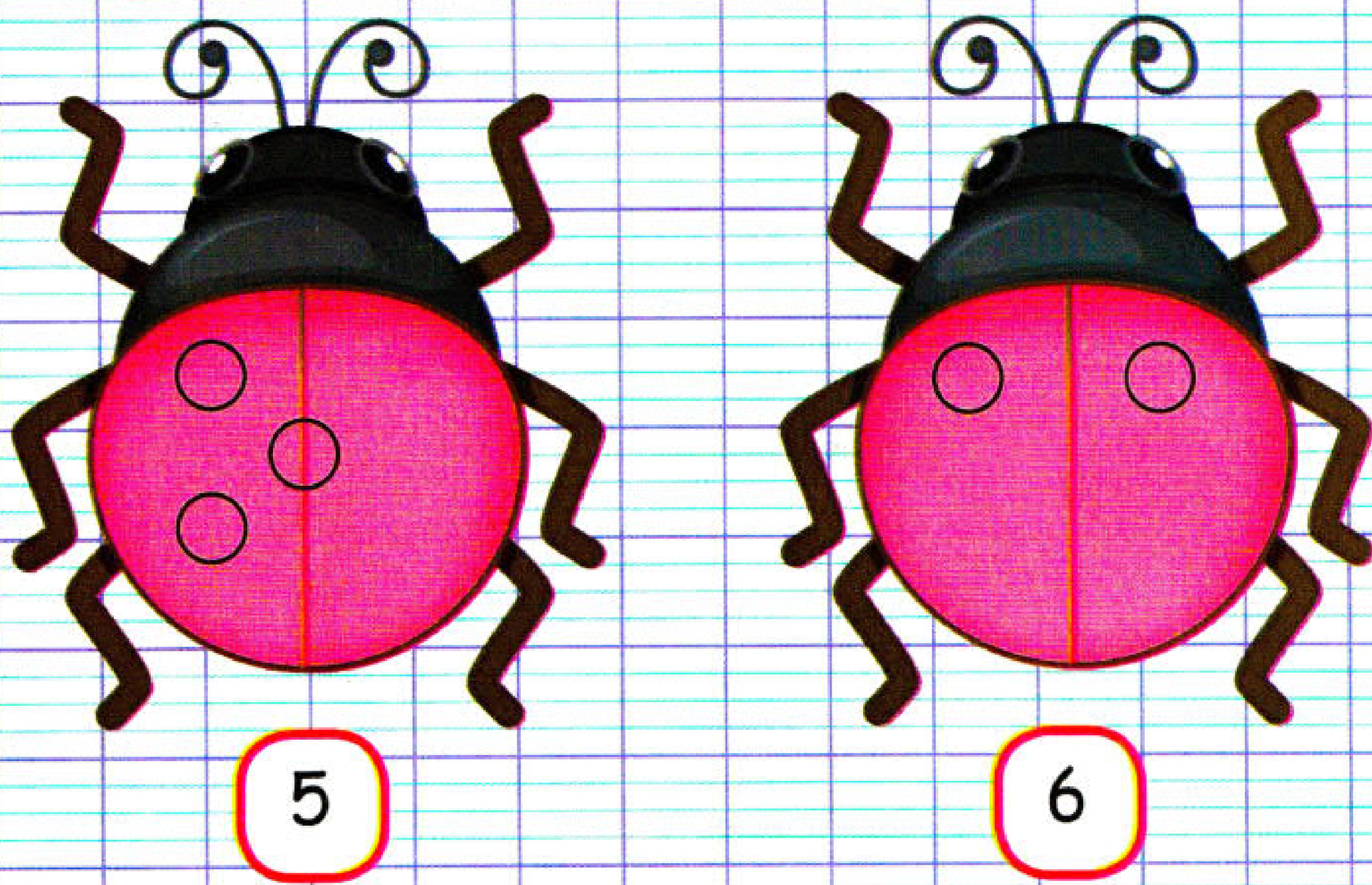

ارسم نقط الدعسوقة الناقصة في كل مجموعة لتحصل على الرقم المسجل في كل بطاقة.

www.najahni.tn

يوم: ..... / ..... / .....

الموضوع: الحَيَوَانَات (7)

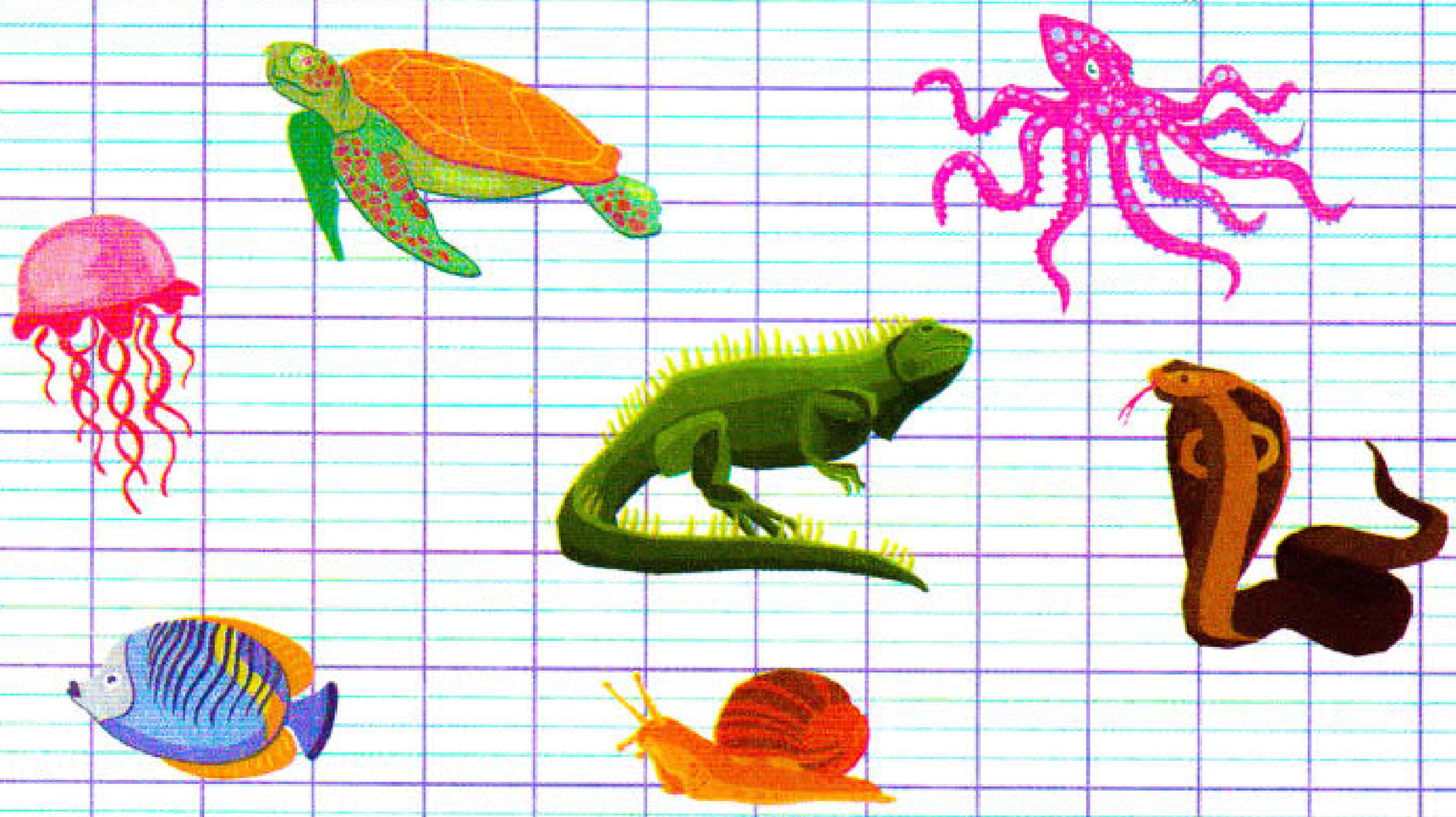

ضع داخل حيز أحمر الحيوانات التي تزحف وداخل حيز أزرق الحيوانات التي تسبح

يوم: ..... / ..... / .....

الموضوع: العدد 7 (1)

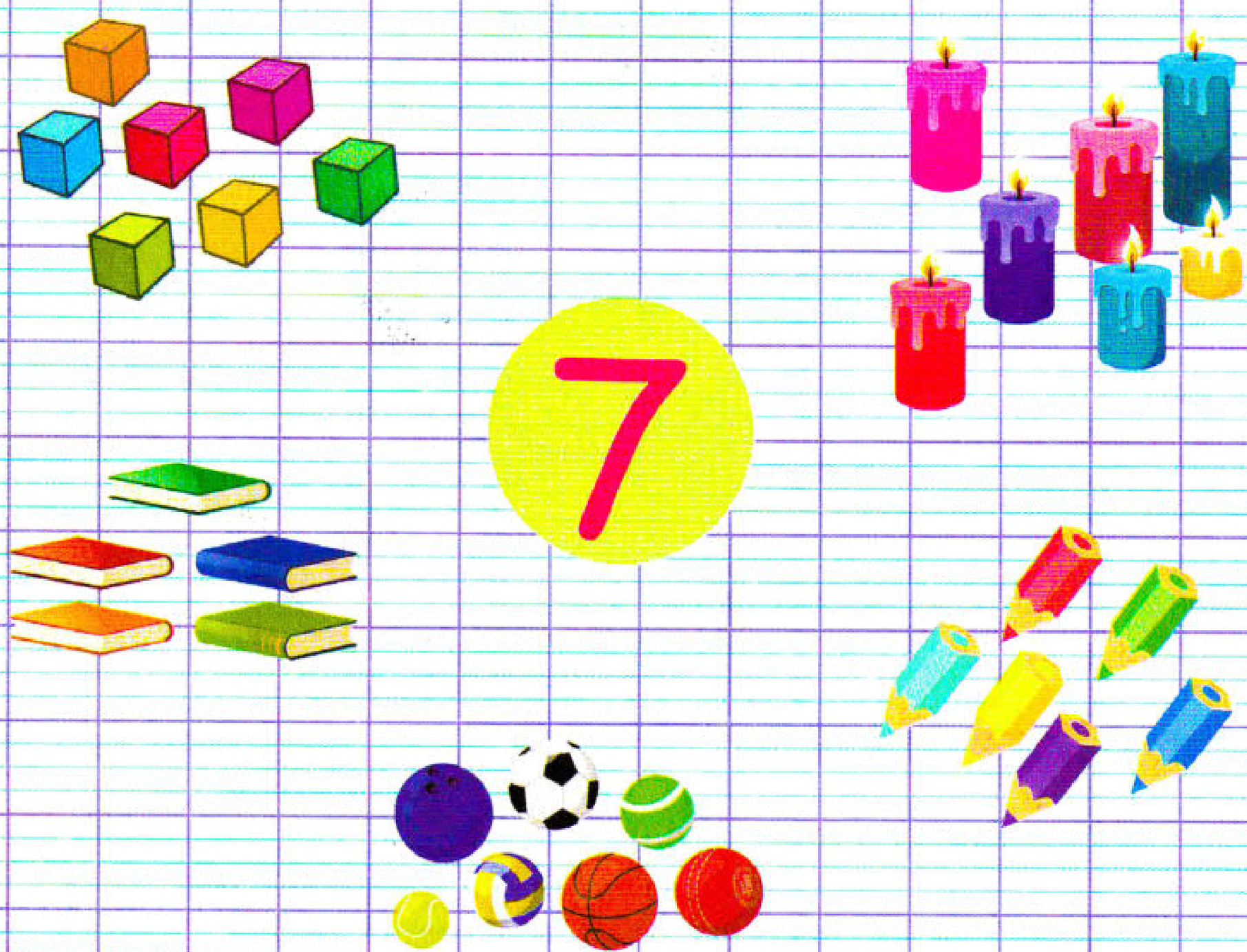

صل كل مجموعة تحتوي على 7 عناصر بالعدد 7

www.najahni.tn

يوم: ..... / ..... / .....

الموضوع: العَدَد الرُّتَبِي 7

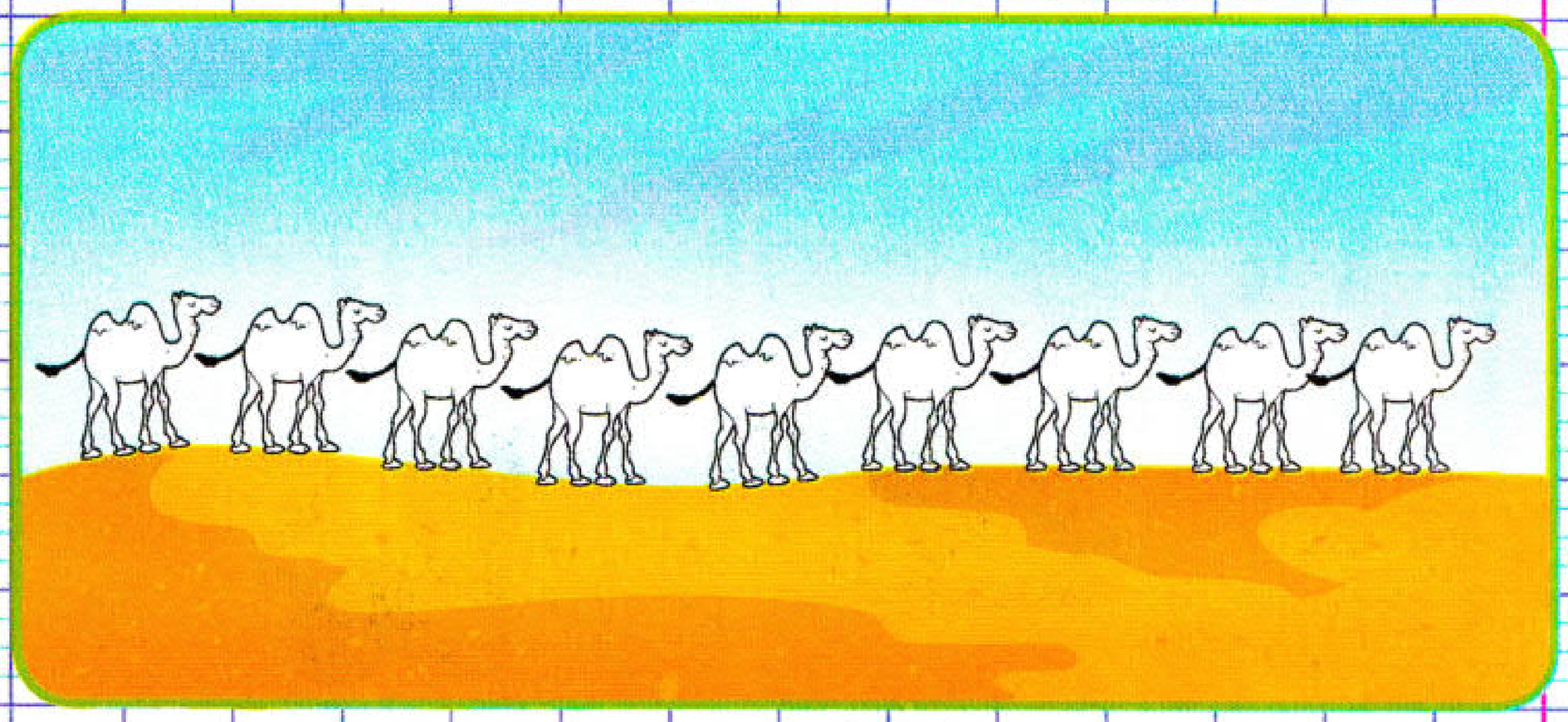

عدّ الجمال ثم لون السابـع منها.

يوم: ..... / ..... / .....

الموضوع: الحَيَوَانَات (8)

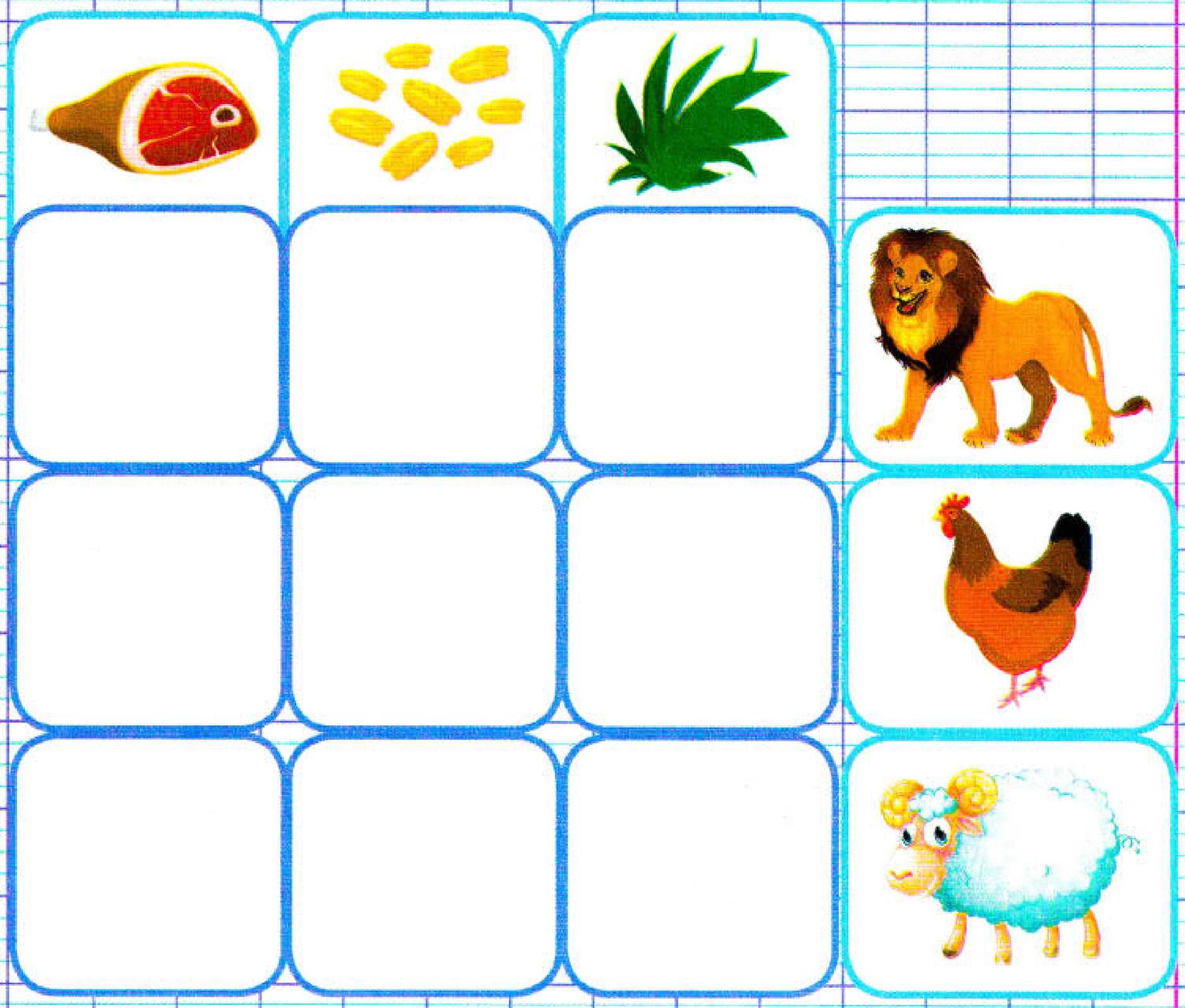

لون الخانة المناسبة لغذاء كل حيوان.

www.najahni.tn

يوم: ..... / ..... / .....

الموضوع: العدد 7 (2)

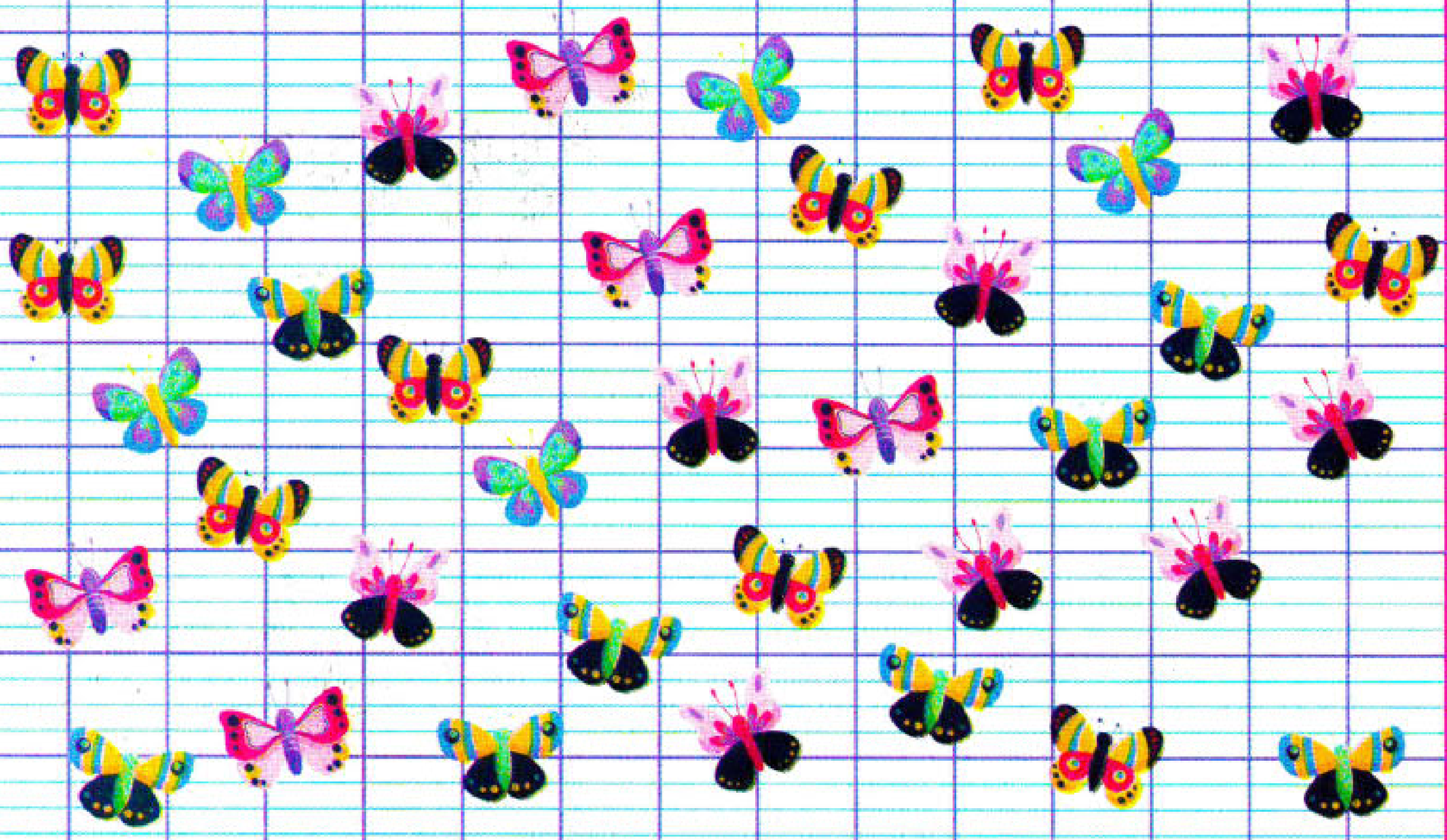

ضع كل 7 فراشات داخل حيز

يوم: ..... / ..... / .....

الموضوع: الأَشْكَال الهَنْدَسِيَّة (4)

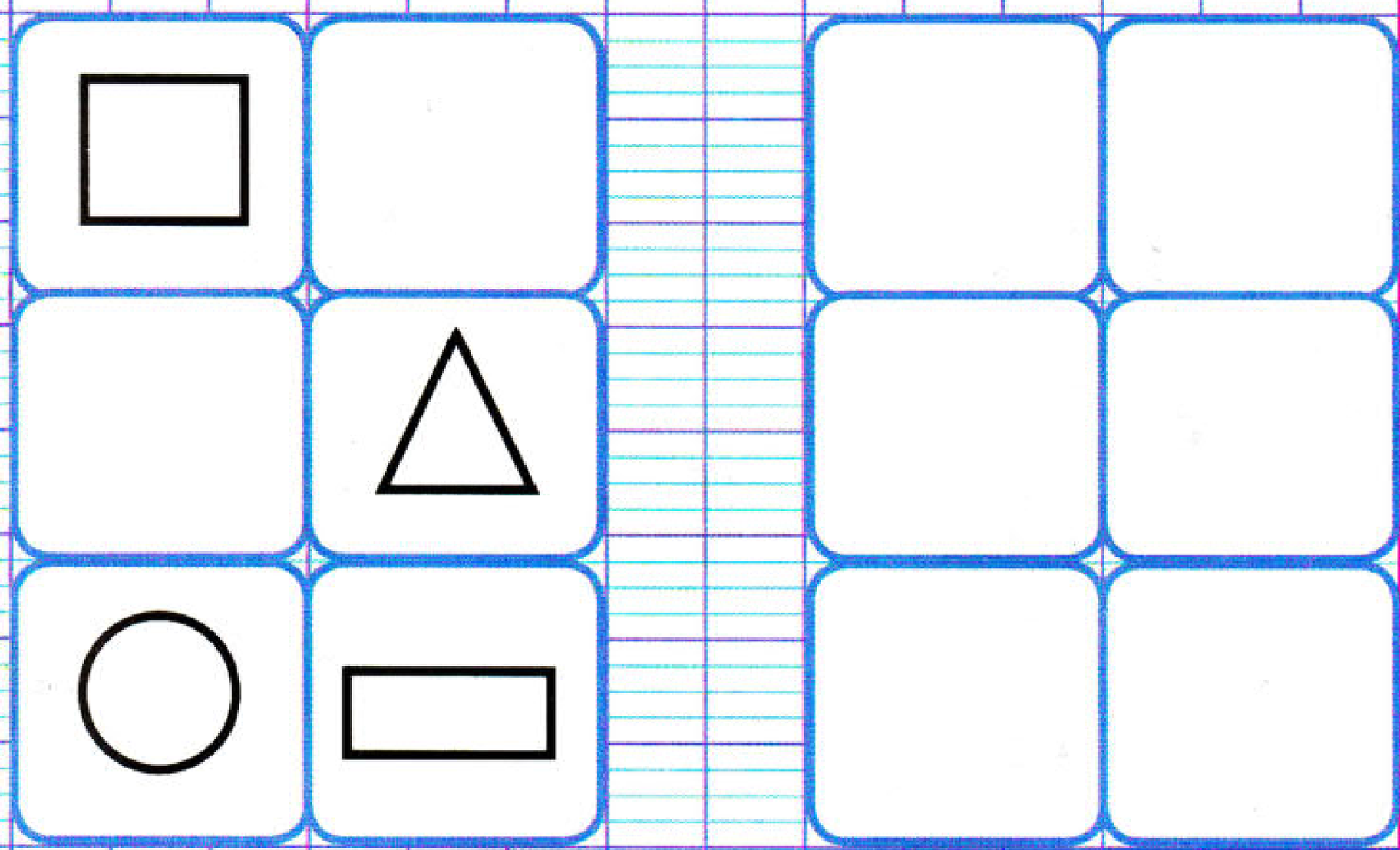

لاحظ الجدول على اليسار ثم ارسم نفس الأشكال في نفس الموقع على الجدول المقابل.

www.najahni.tn

يوم: ..... / ..... / .....

الموضوع: الحَيَوَانَات (9)

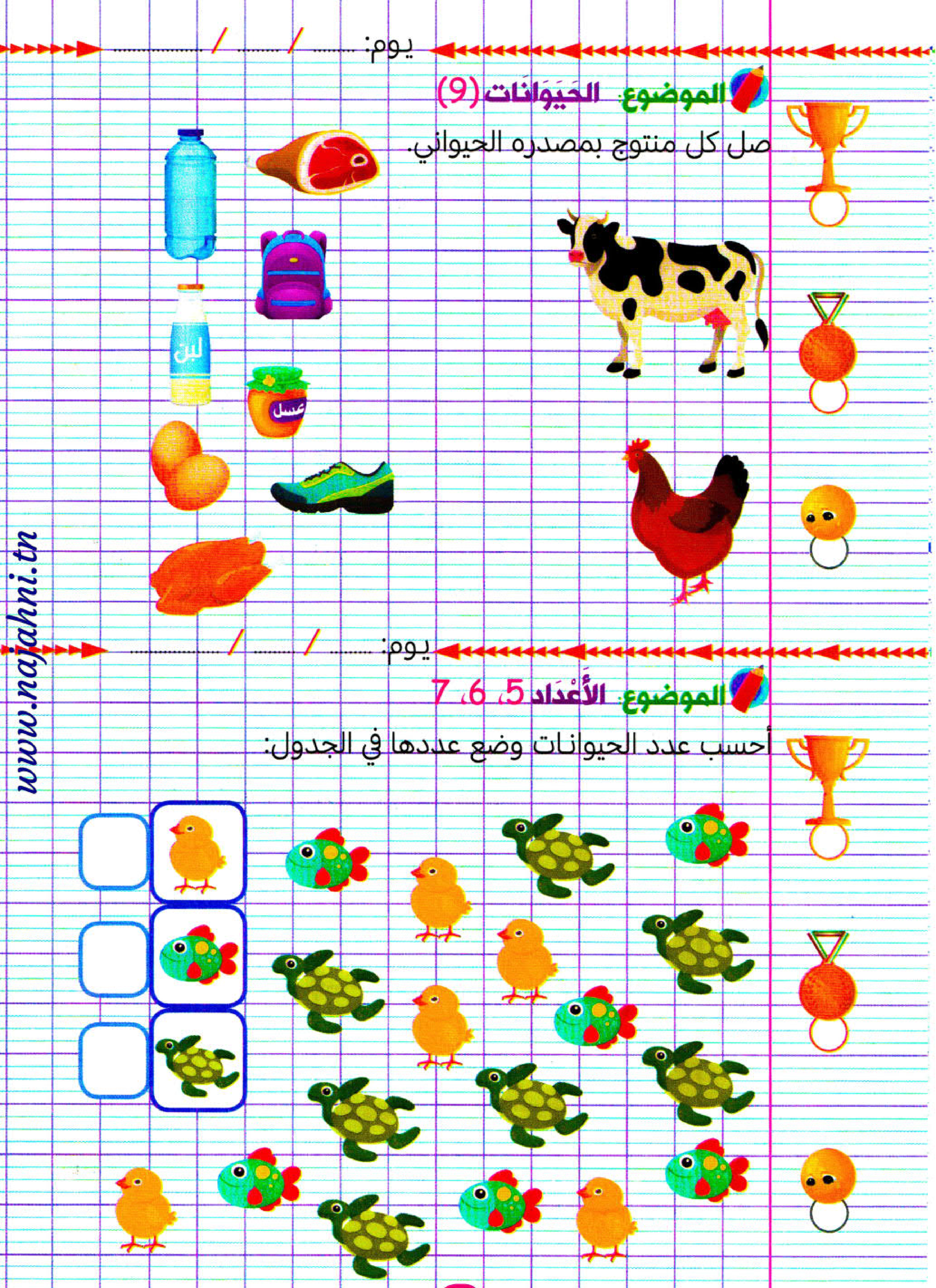

صل كل منتوج بمصدره الحيواني.

يوم: ..... / ..... / .....

الموضوع: الأَعْدَاد 5، 6، 7

أحسب عدد الحيوانات وضع عددها في الجدول:

www.najahni.tn

يوم: ..... / ..... / .....

الموضوع: العَدَد الرُّتَبِي 8

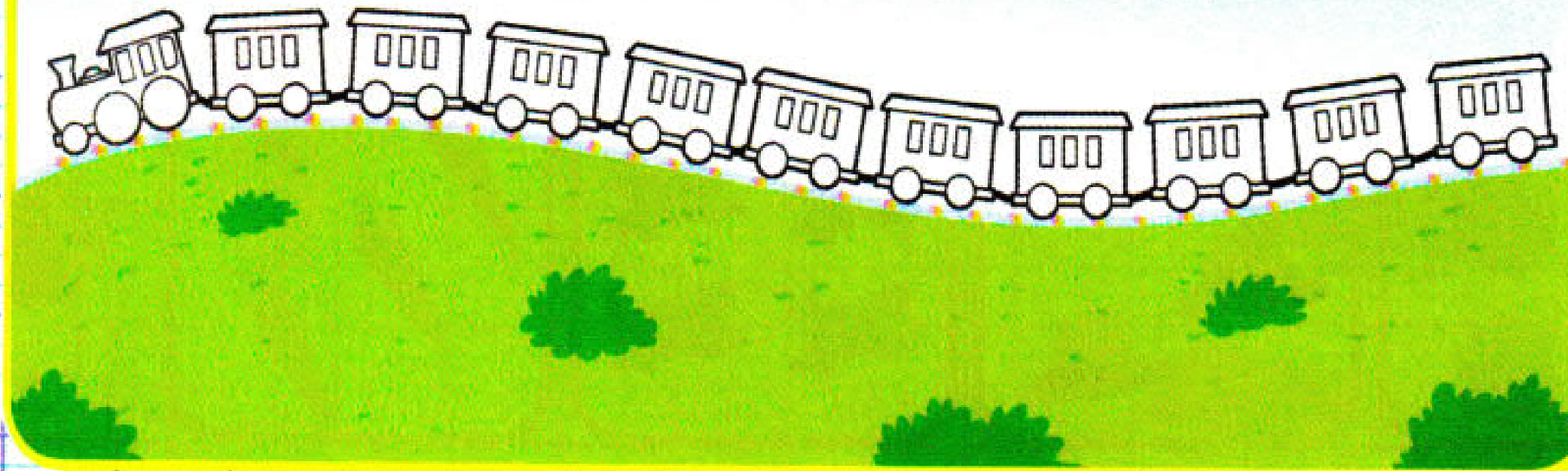

عدّ العربات ثم لون الثامن منها.

يوم: ..... / ..... / .....

الموضوع: المَادَّة ومُشْتَقَّاتِهَا

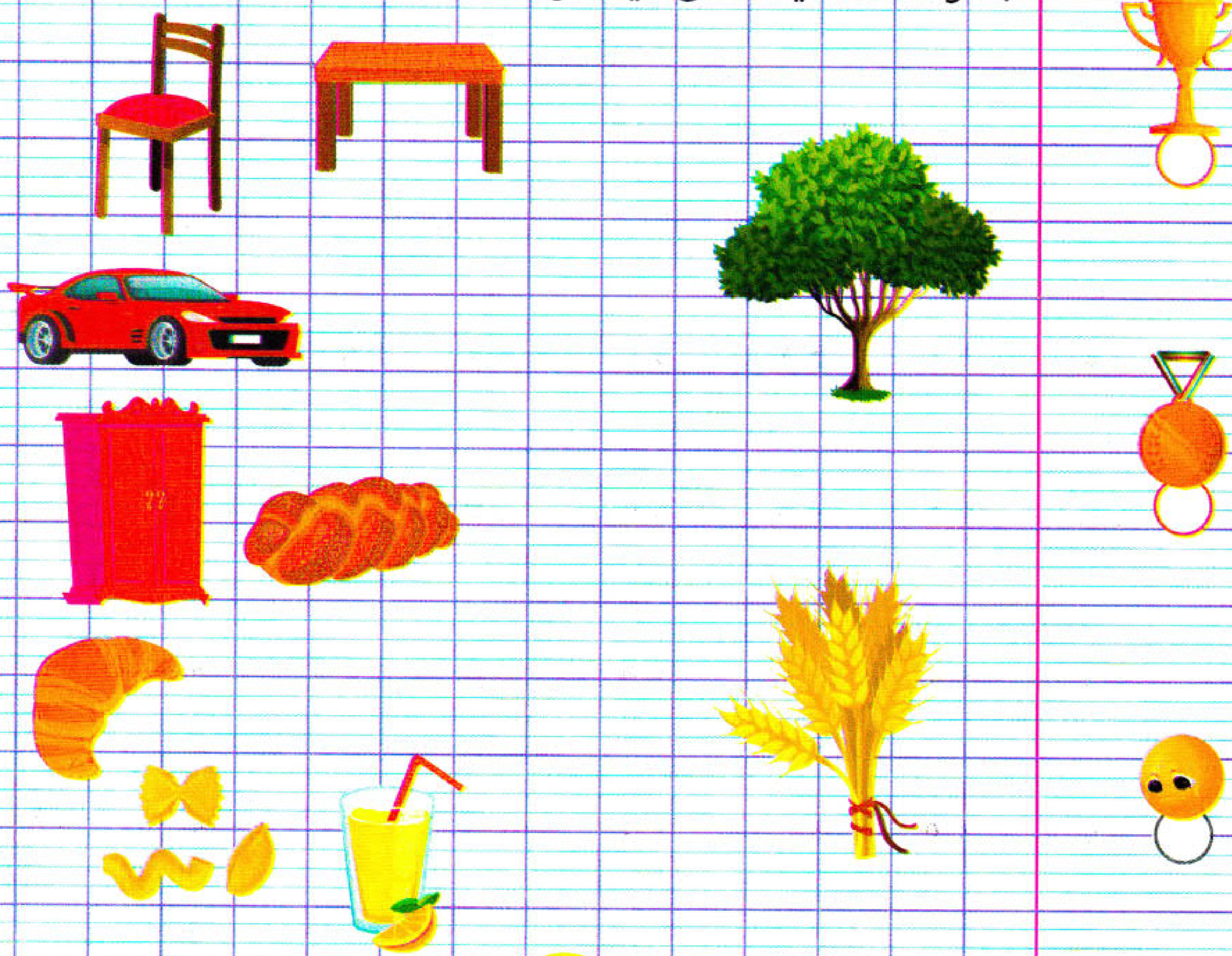

لاحظ الرسم على اليمين، ثم شطب على العنصر الدخيل في مجموعة الأشياء على اليسار.

www.najahni.tn

يوم: ..... / ..... / .....

الموضوع: العَدَد 8 (1)

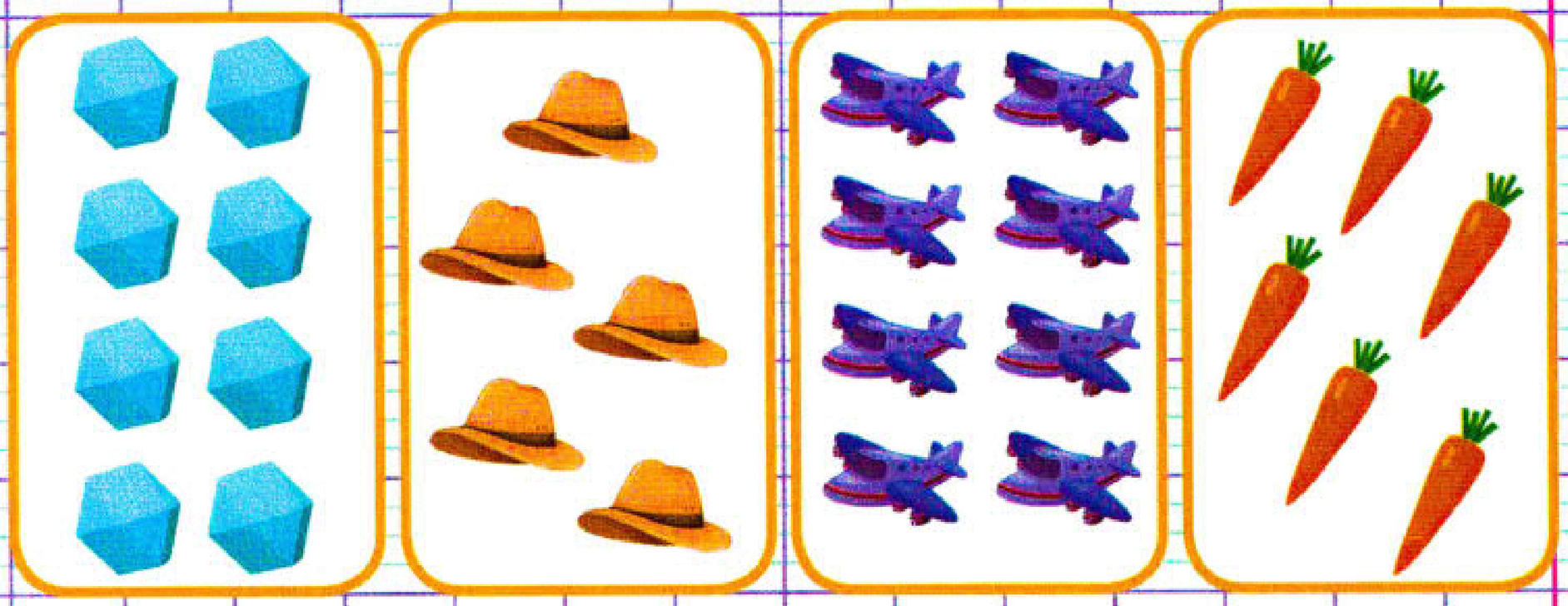

صل كل مجموعة تحتوي على 8 عناصر بالعدد 8

8

يوم: ..... / ..... / .....

الموضوع: العَدَد 8 (2)

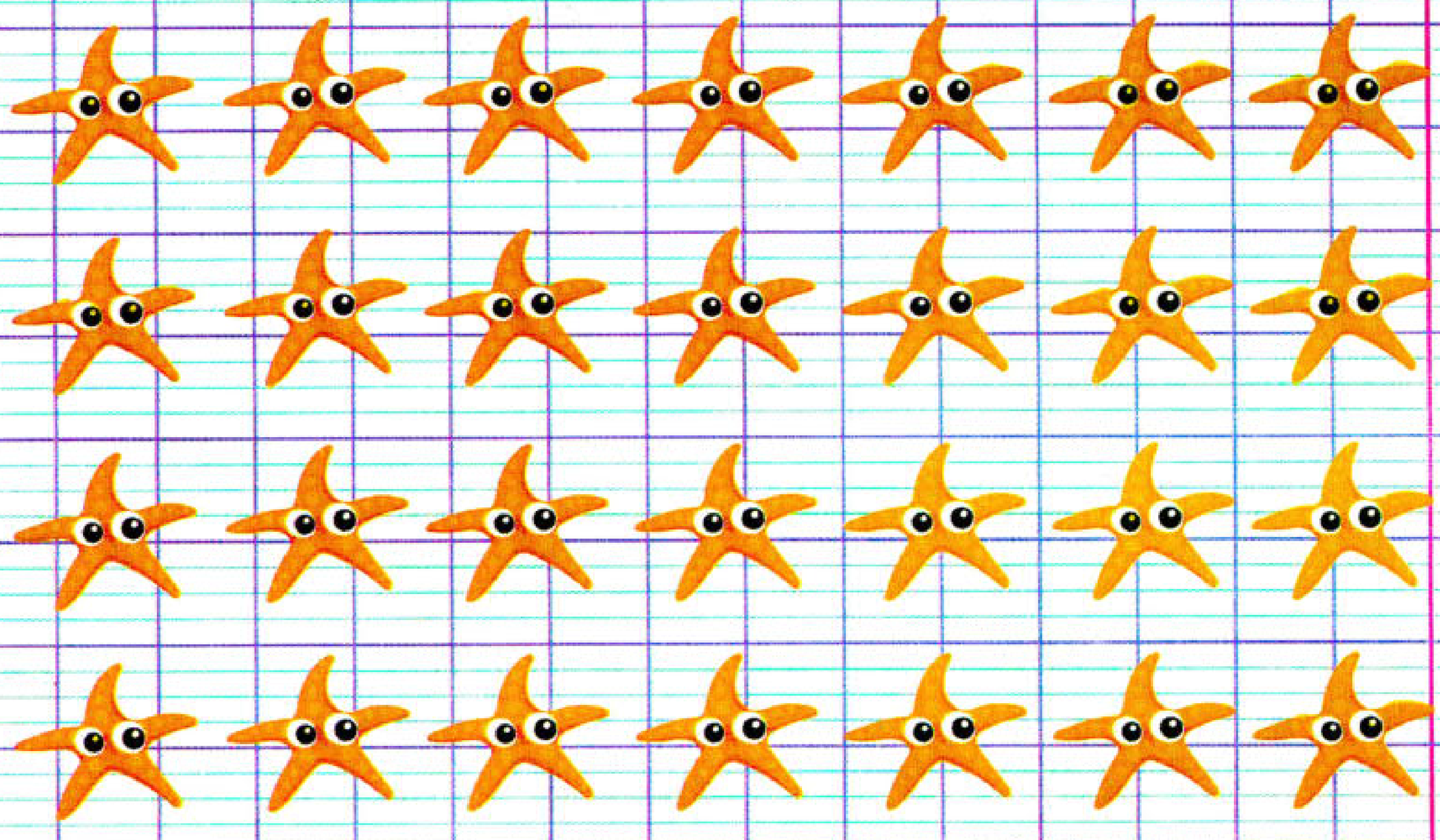

ارسم خطا مغلقا حول كل 8 نجوم.

www.najahni.tn

يوم: ..... / ..... / .....

الموضوع: وَسَائِل الاتِّصَال

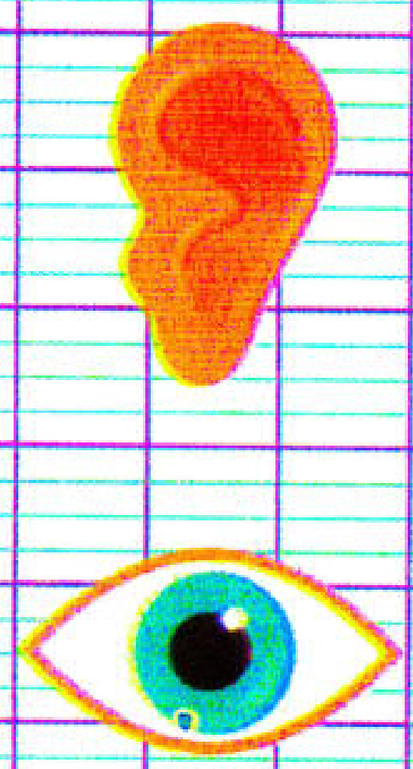

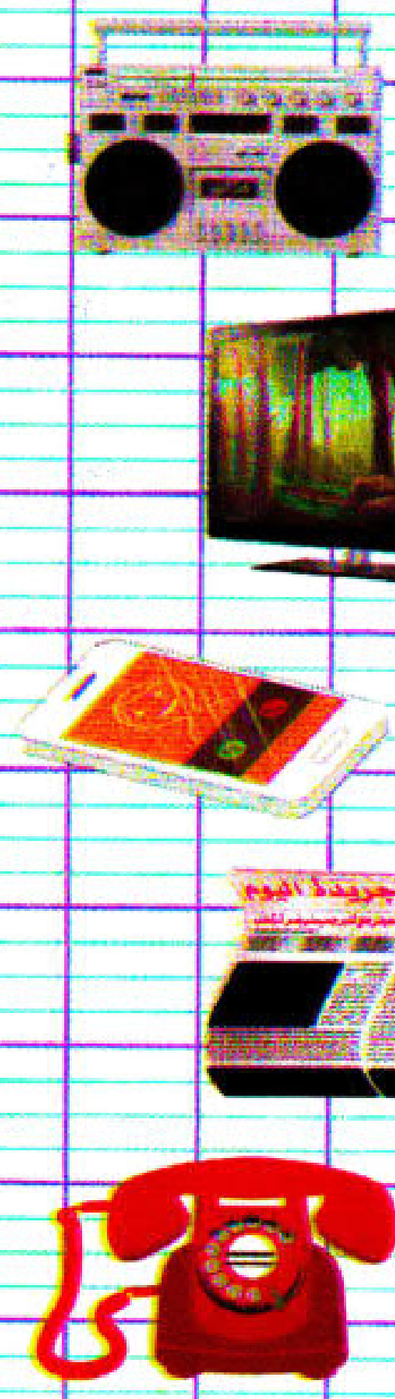

صل كل وسيلة اتصال بالحاسة المناسبة لها.

www.najahni.tn

يوم: ..... / ..... / .....

الموضوع: العدد 8 (3)

أكمل رسم عناصر كل مجموعة حسب العدد المسجل في البطاقة.

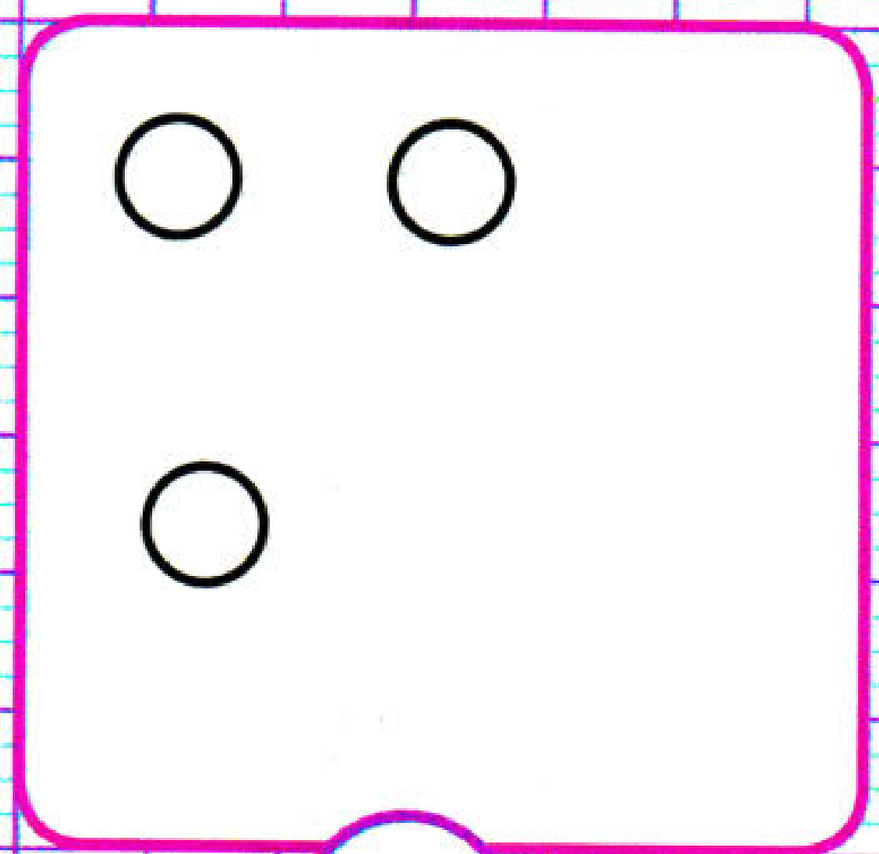

7

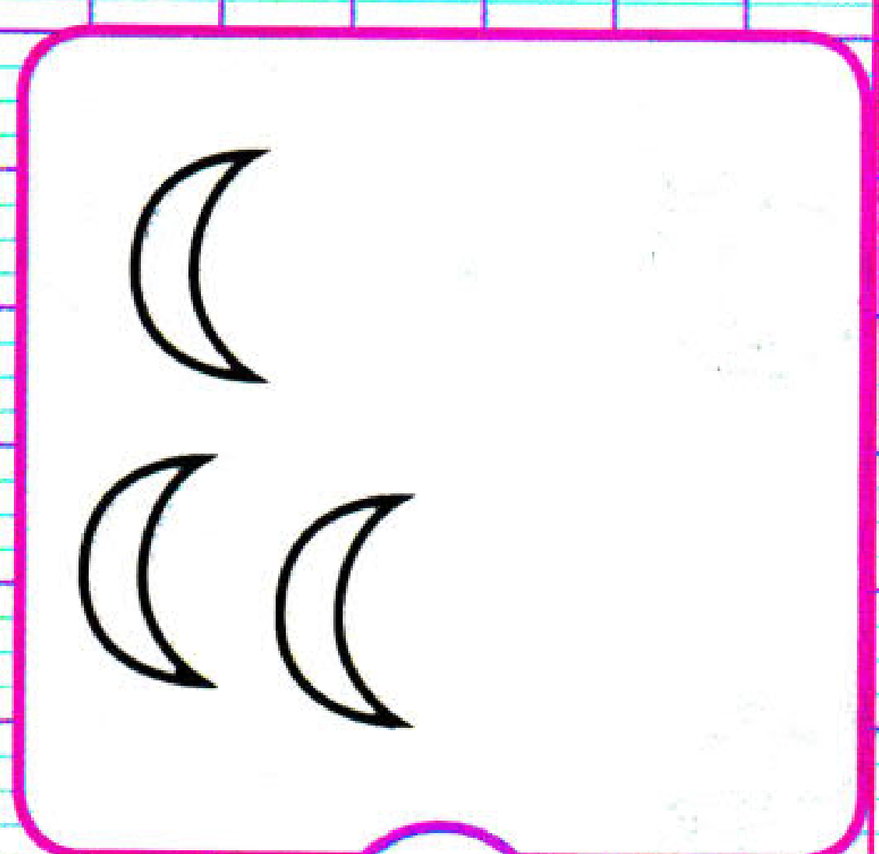

8

يوم: ..... / ..... / .....

الموضوع: الأَعْدَاد 5، 6، 7، 8

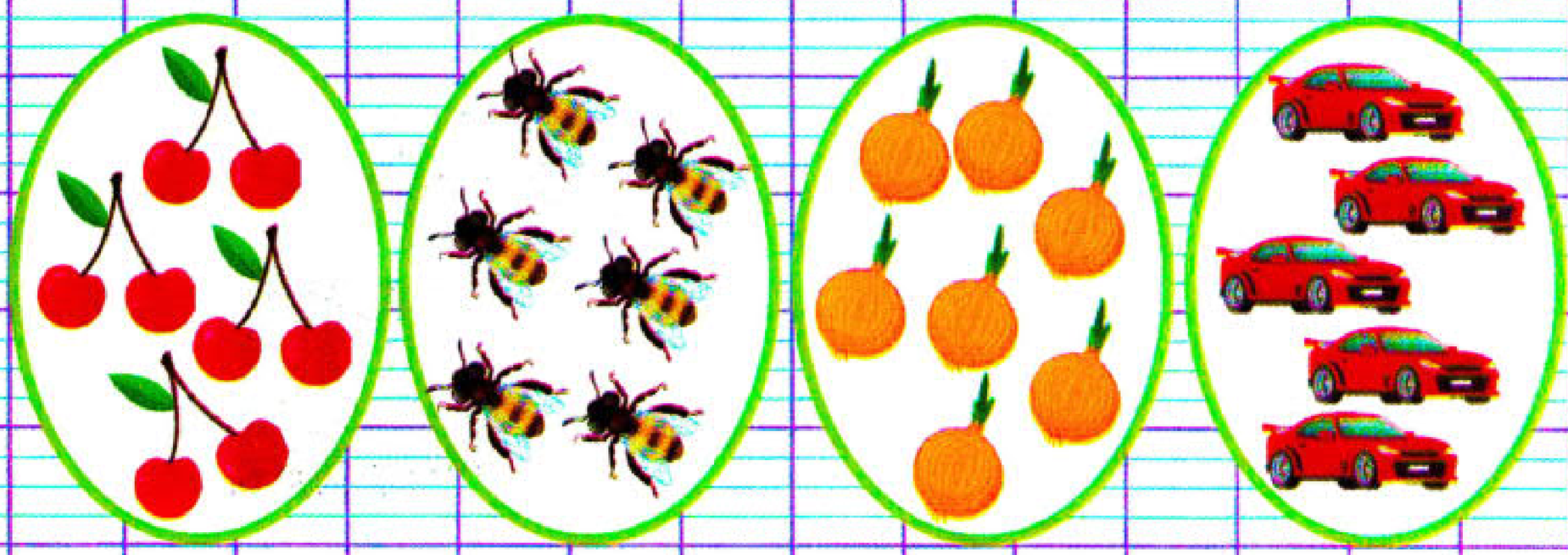

صل كل مقدار بالعدد الذي يمثله.

7 8 5 6

يوم: ..... / ..... / .....

الموضوع: الأَدَوَات التِّكْنُولُوجِيَّة

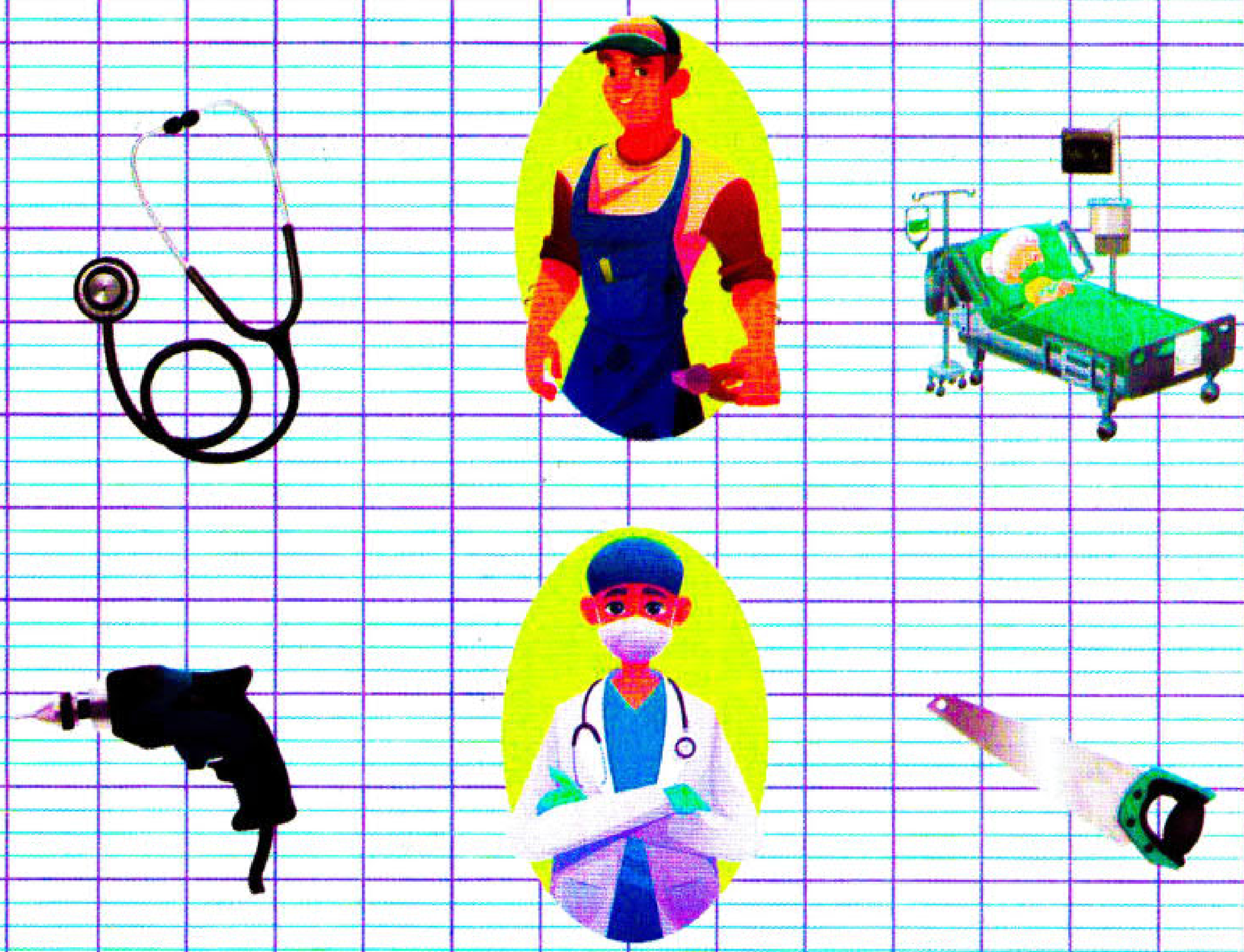

صل كل أداة بمن يستخدمها.

www.najahni.tn

يوم: ..... / ..... / .....

الموضوع: العَدَدُ 9 (1)

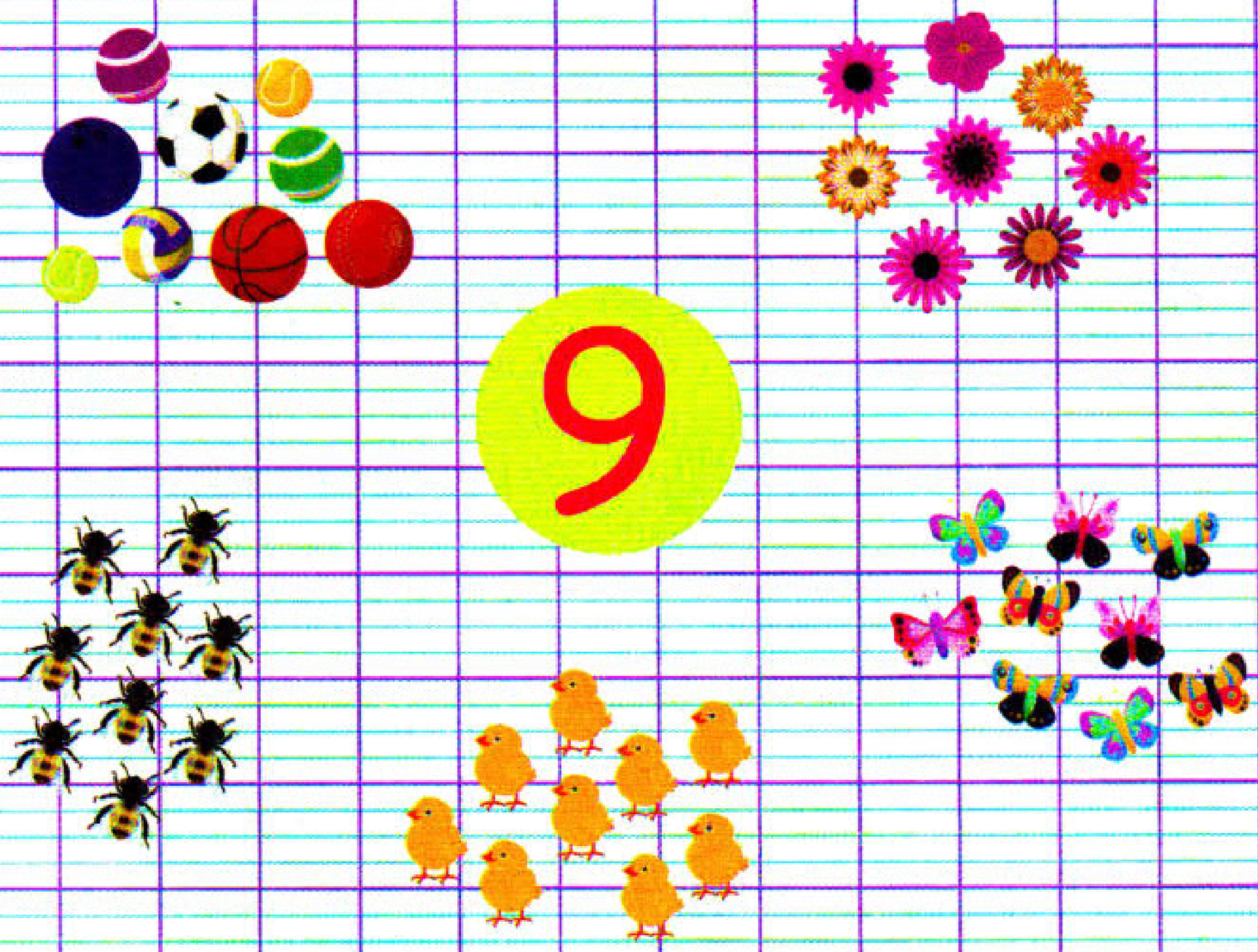

صل كل مجموعة تحتوي على 9 عناصر بالعدد 9

9

يوم: ..... / ..... / .....

الموضوع: العَدَدُ 9 (2)

ضف أشكالا لتحصل على العدد المكتوب في كل بطاقة.

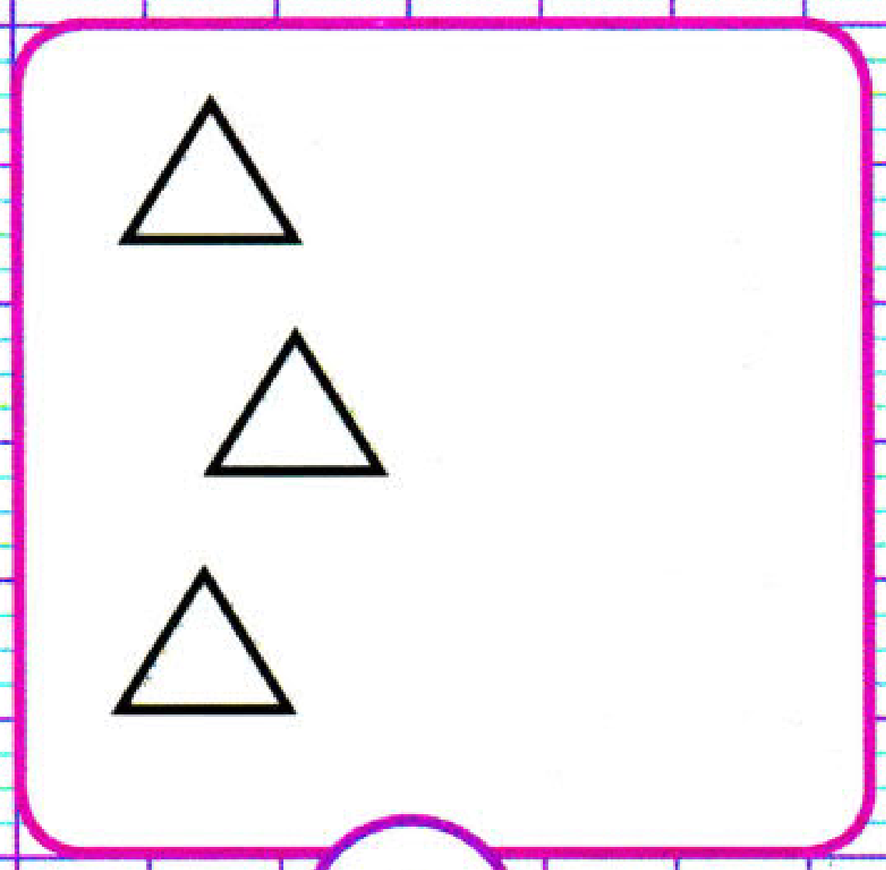

9

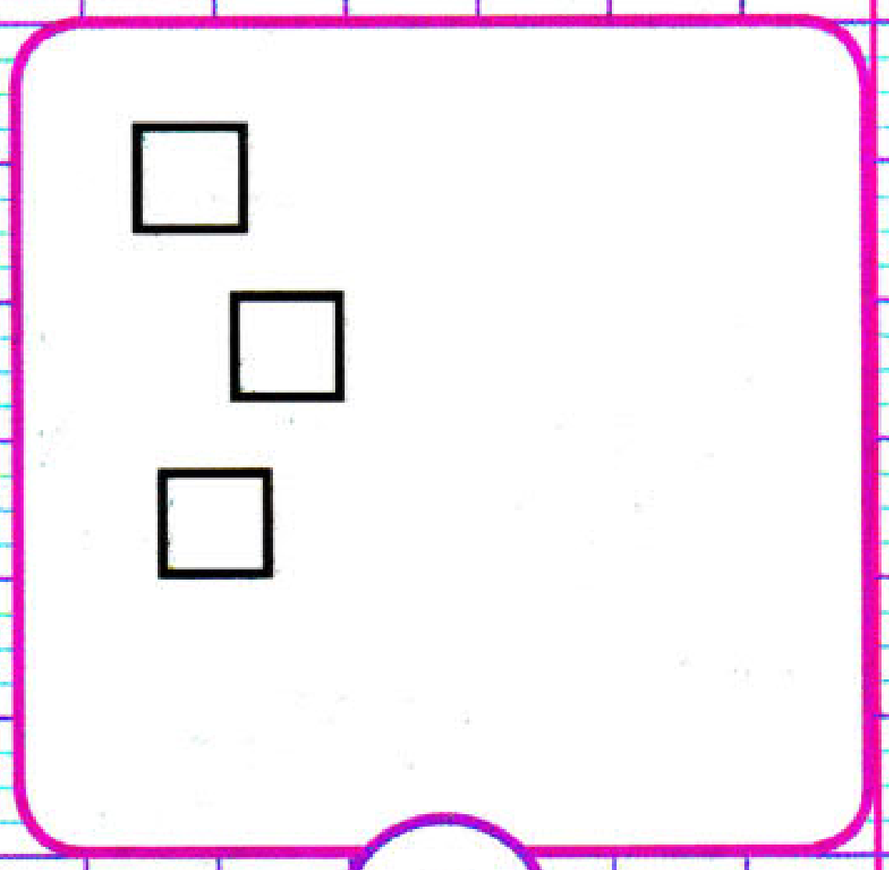

8

www.najahni.tn

يوم: ..... / ..... / .....

الموضوع: الأَدَوَات الكَهْرَبَائِيَّة

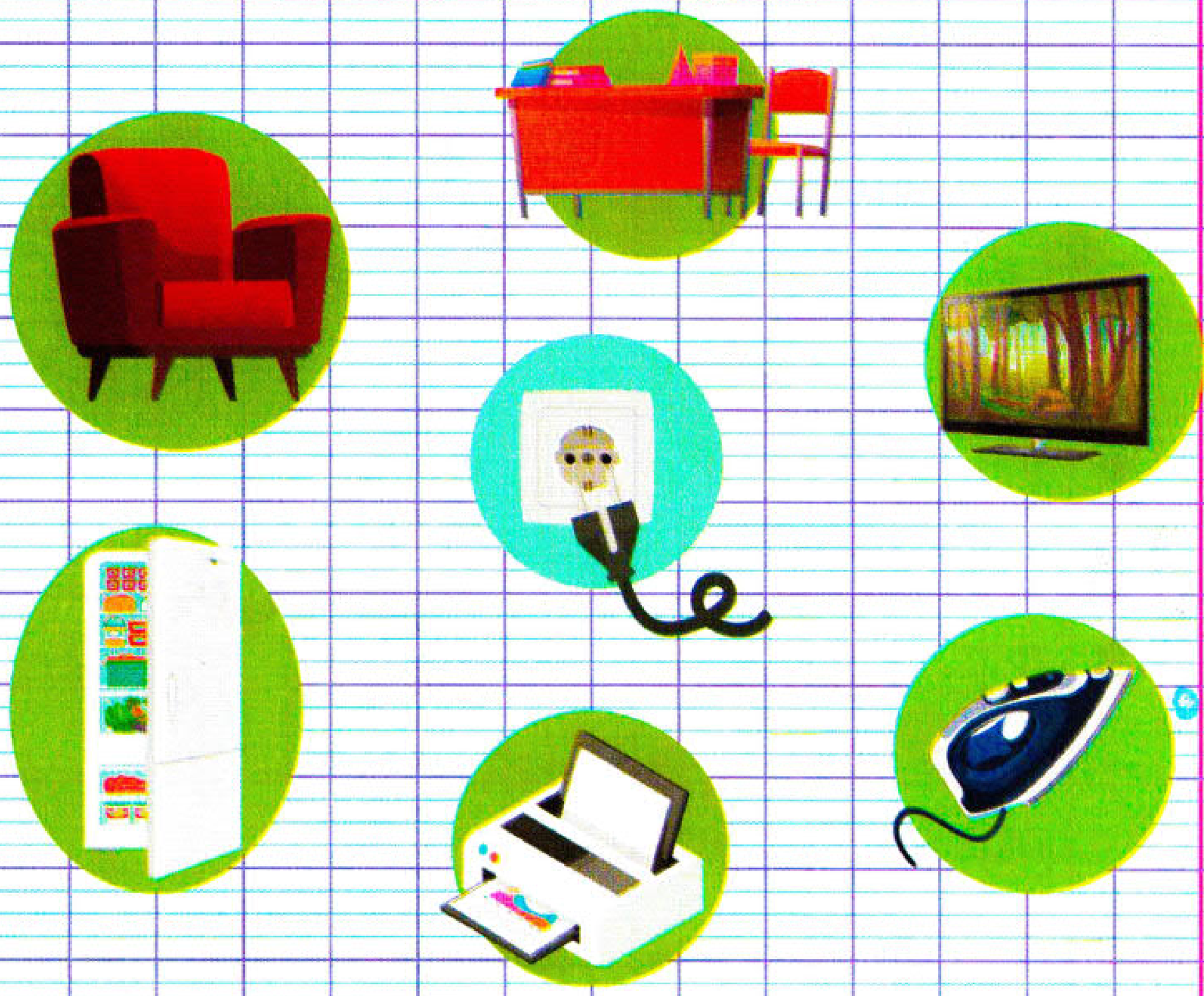

صل بالمقبسة كل أداة تشتغل بالكهرباء

يوم: ..... / ..... / .....

الموضوع: السِّعَة

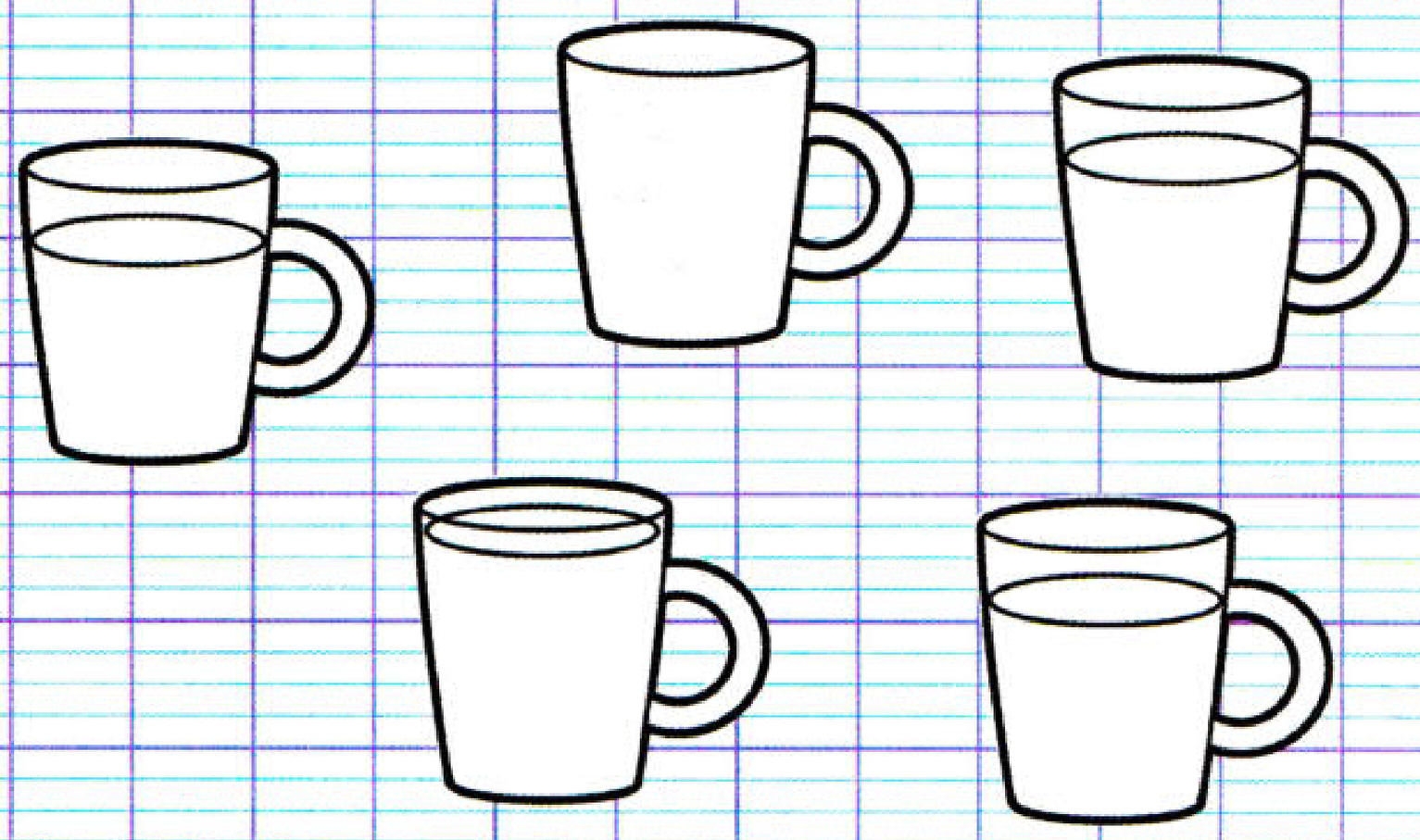

لون بالأزرق في كل مجموعة الأواني التي تحتوي نفس كمية الماء.

www.najahni.tn

يوم: ..... / ..... / .....

الموضوع: الأَعْدَاد 6، 7، 8، 9

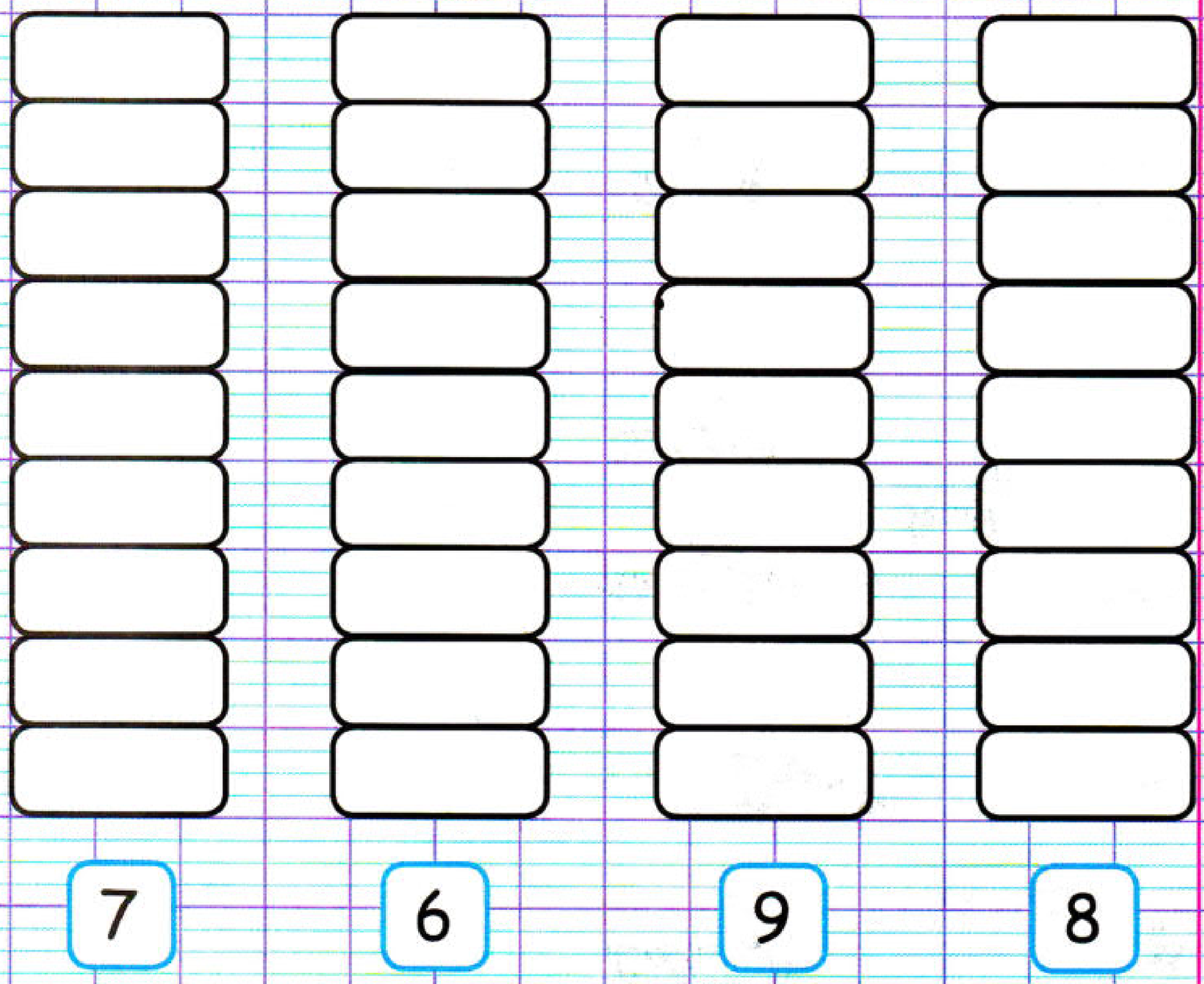

لـون مجموعـة المسـتطيلات التـي يناسـب عددهـا الرقـم المسـجل في البطاقـة.

7 6 9 8

يوم: ..... / ..... / .....

الموضوع: أُحَافِظُ عَلَى بِيئَتِي

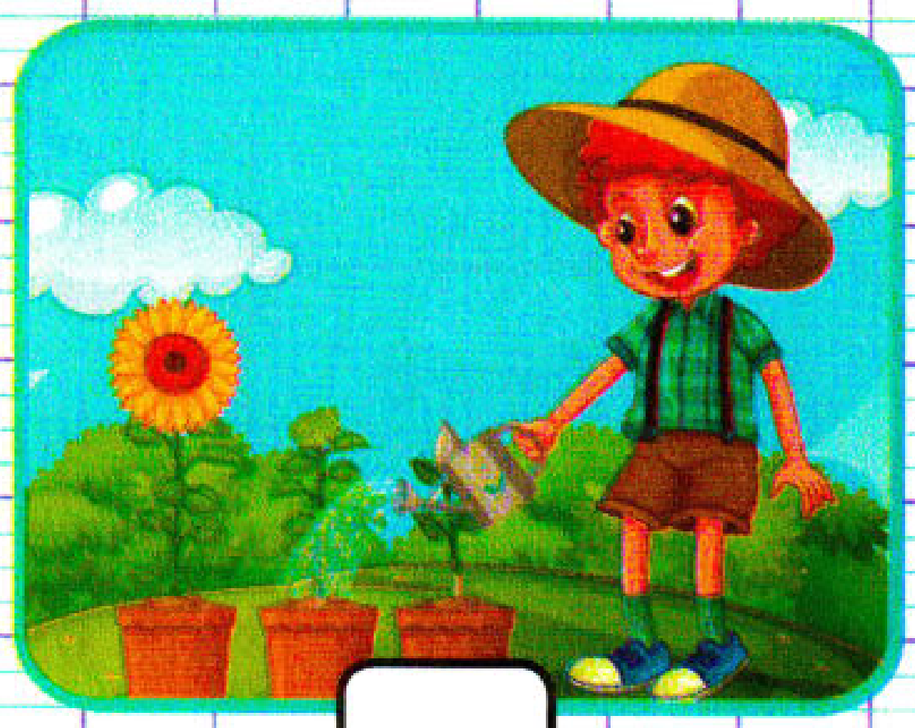

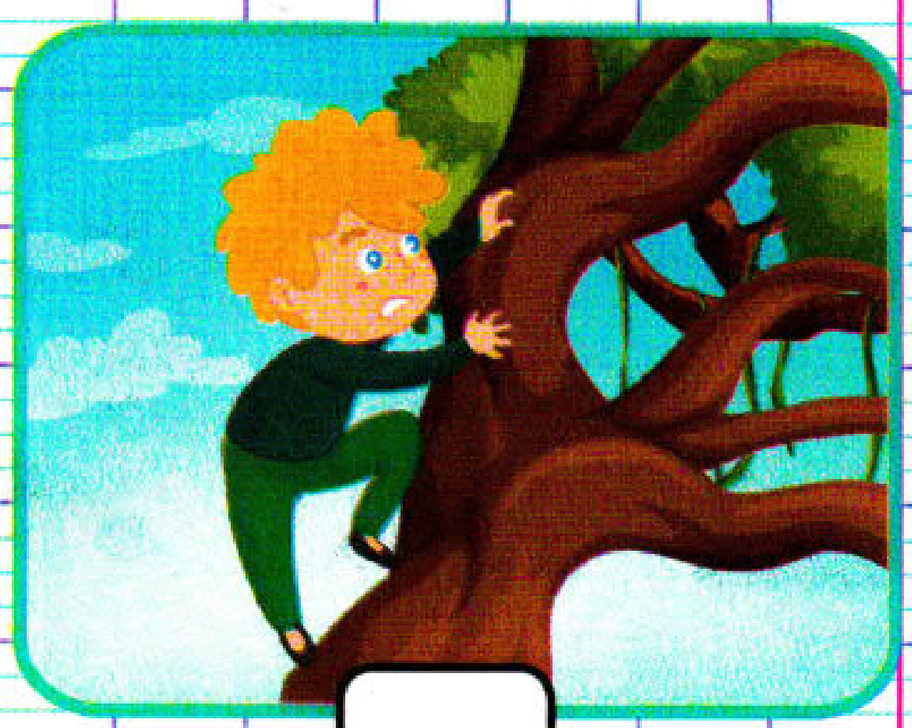

لون بالأخضر في بطاقة المشهد المعبر عن السلوك الصحيح.

www.najahni.tn

يوم: ..... / ..... / .....

الموضوع: الأَعْدَاد مِن 1 إِلَى 9

أحط بدائرة على عدد عناصر كل مجموعة.

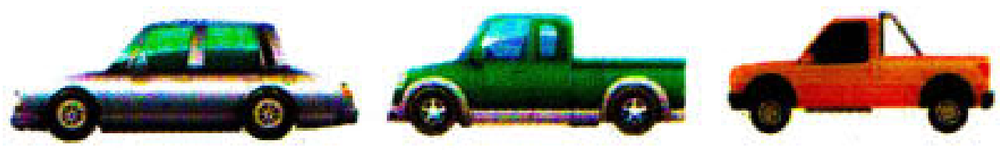

1 2 3

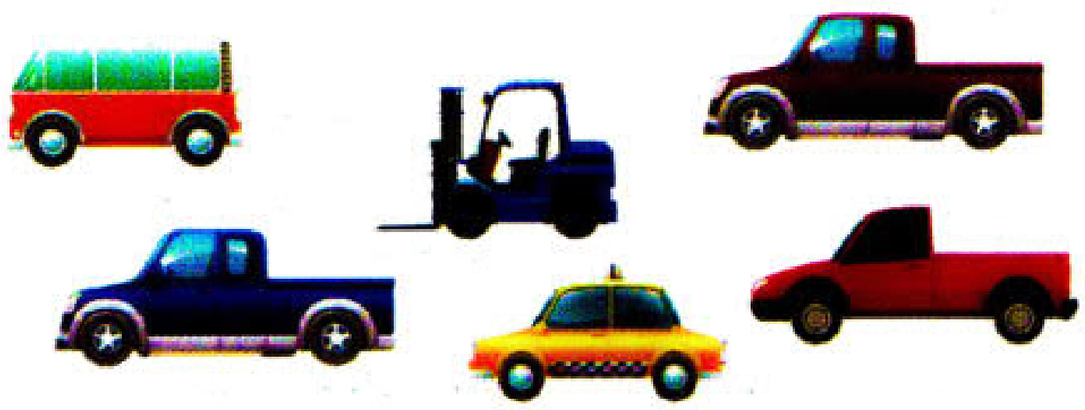

4 5 6

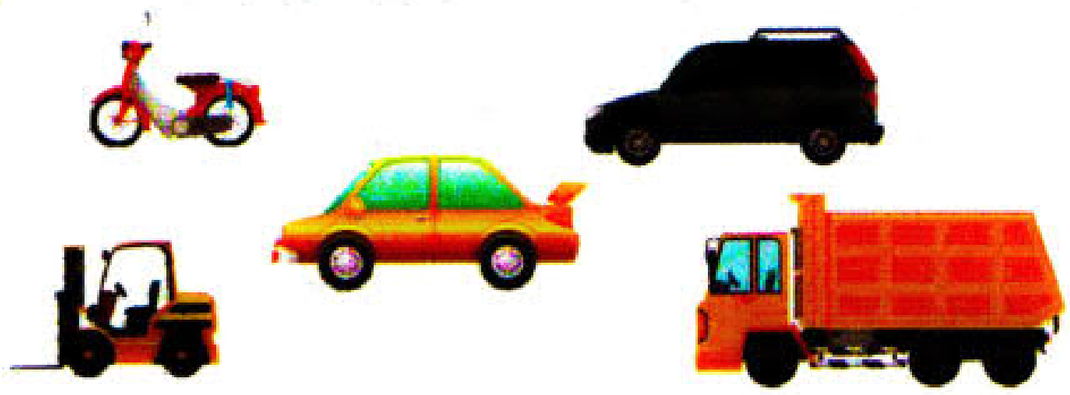

4 5 6

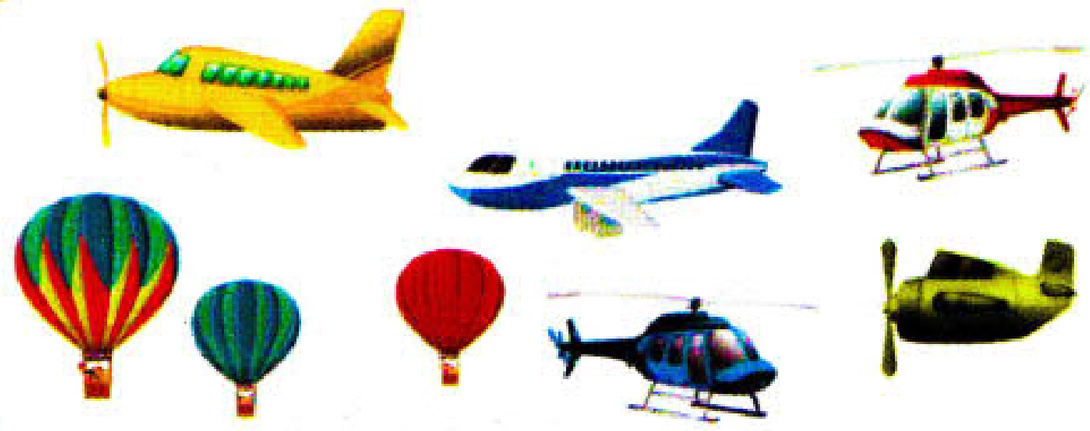

6 7 8

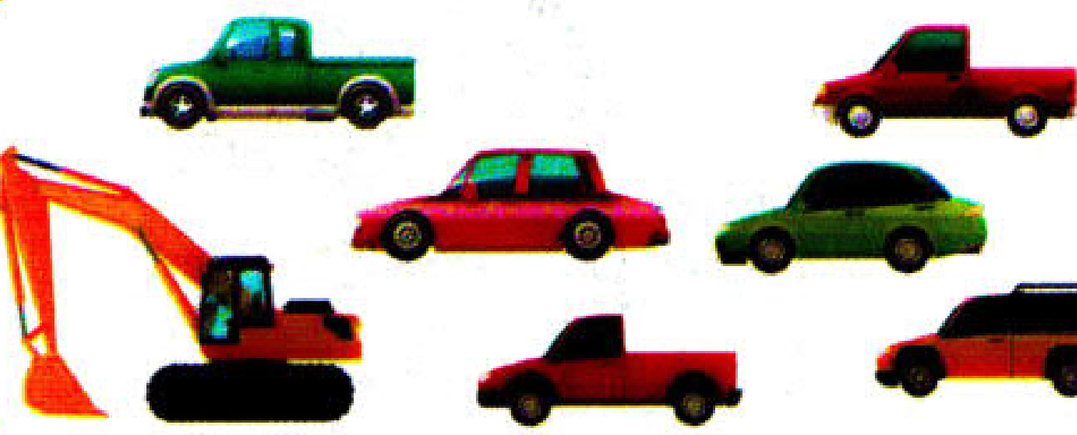

6 7 8

www.najahni.tn

يوم: ..... / ..... / .....

الموضوع: فُصُول السّنَة

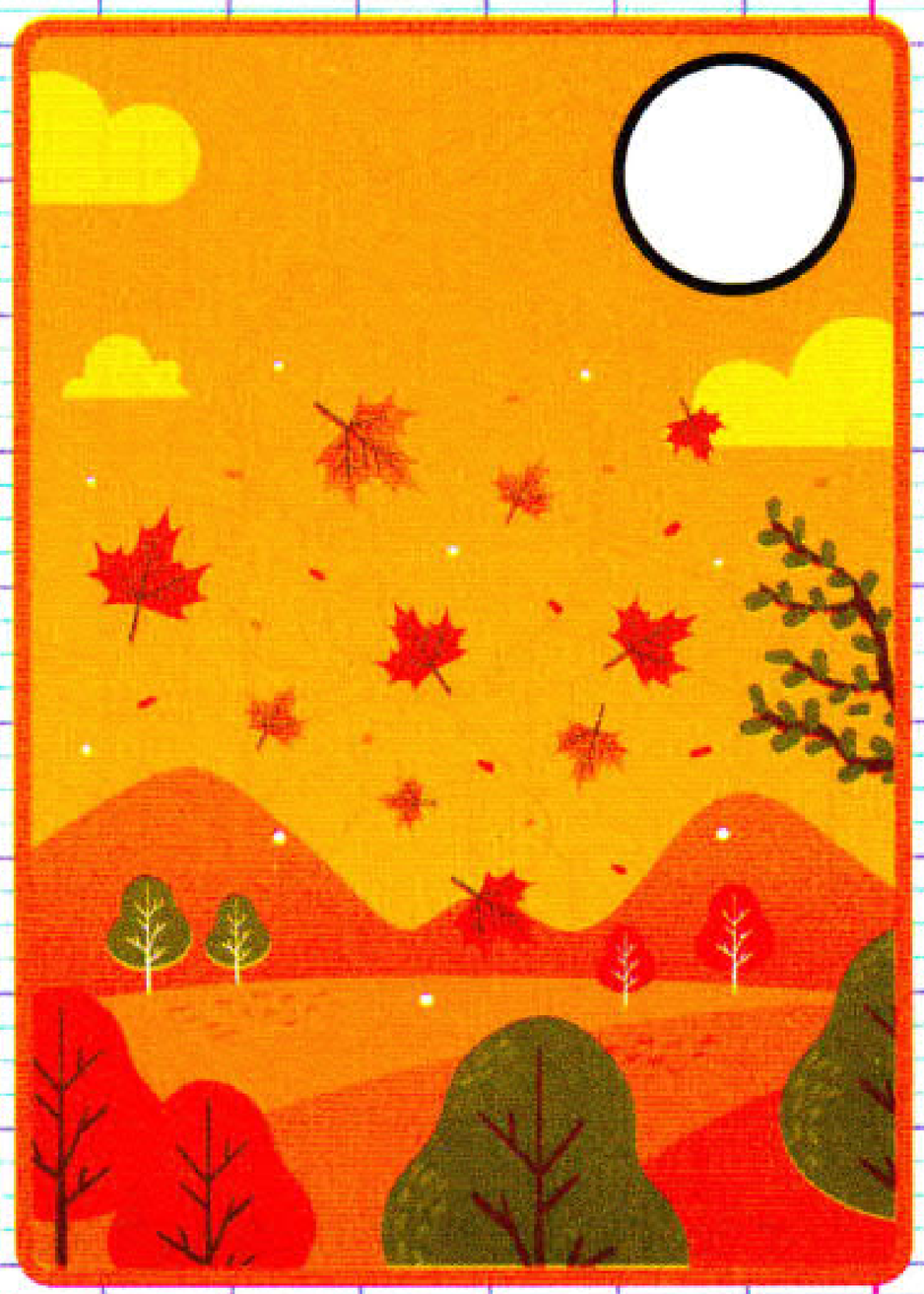

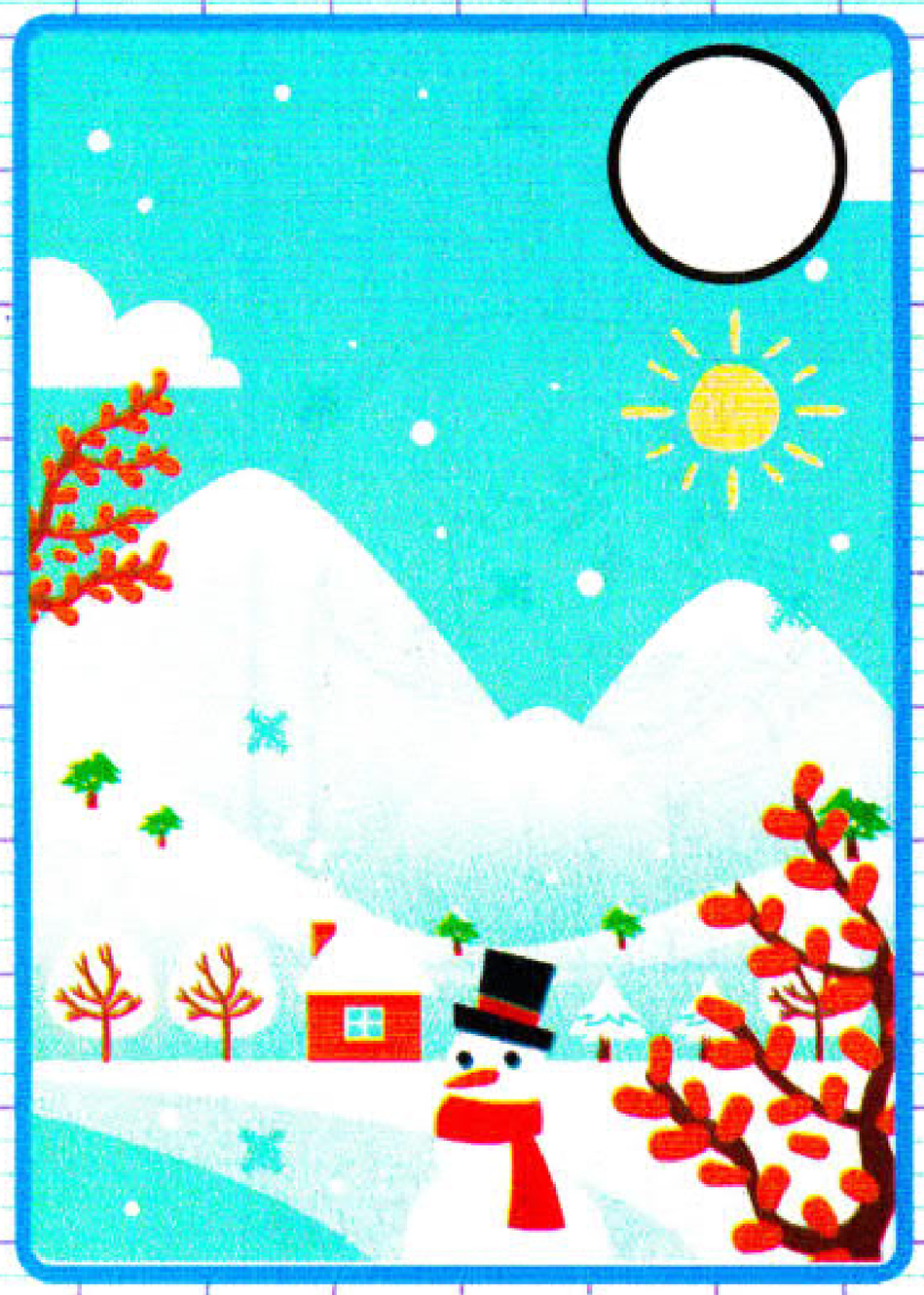

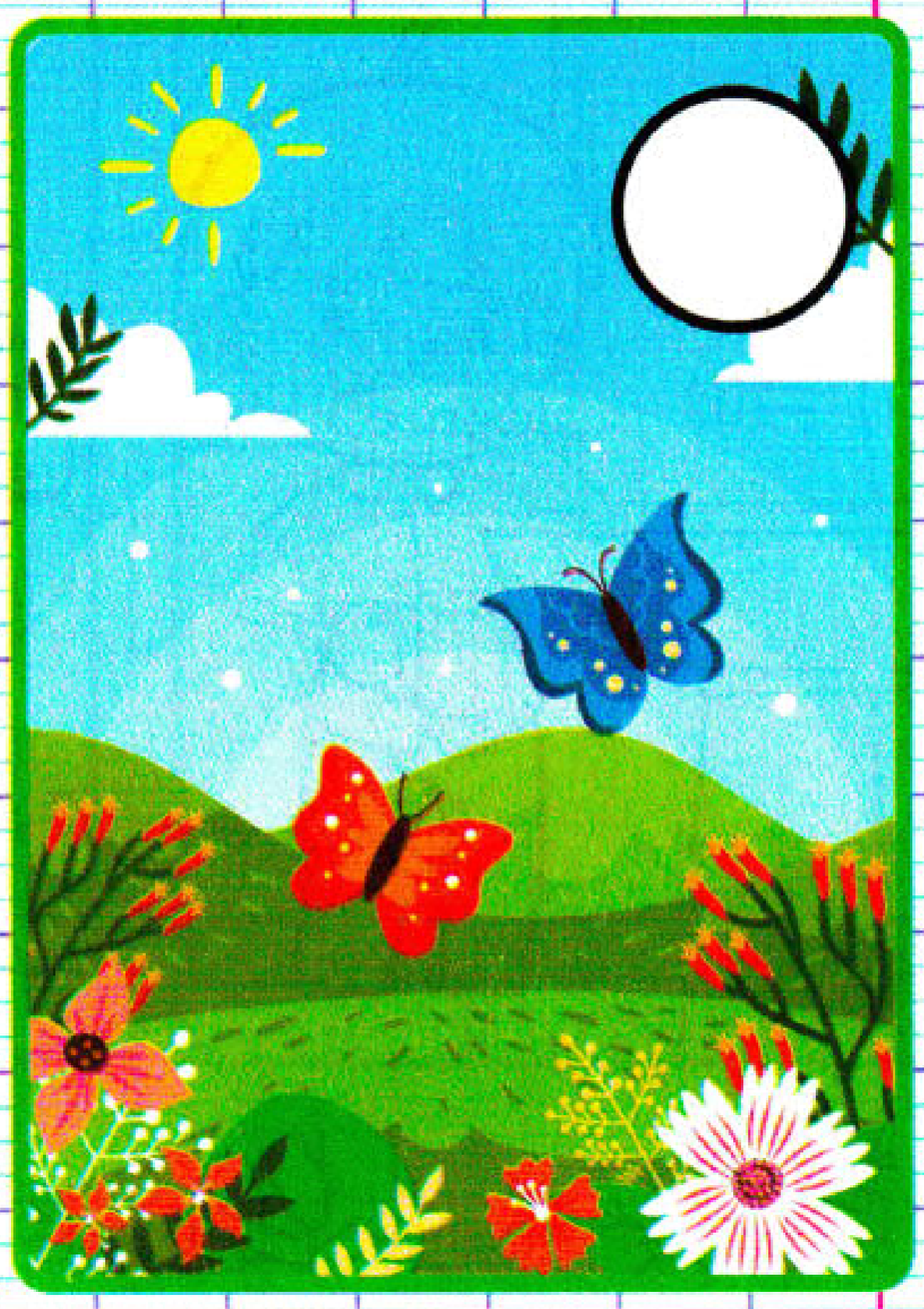

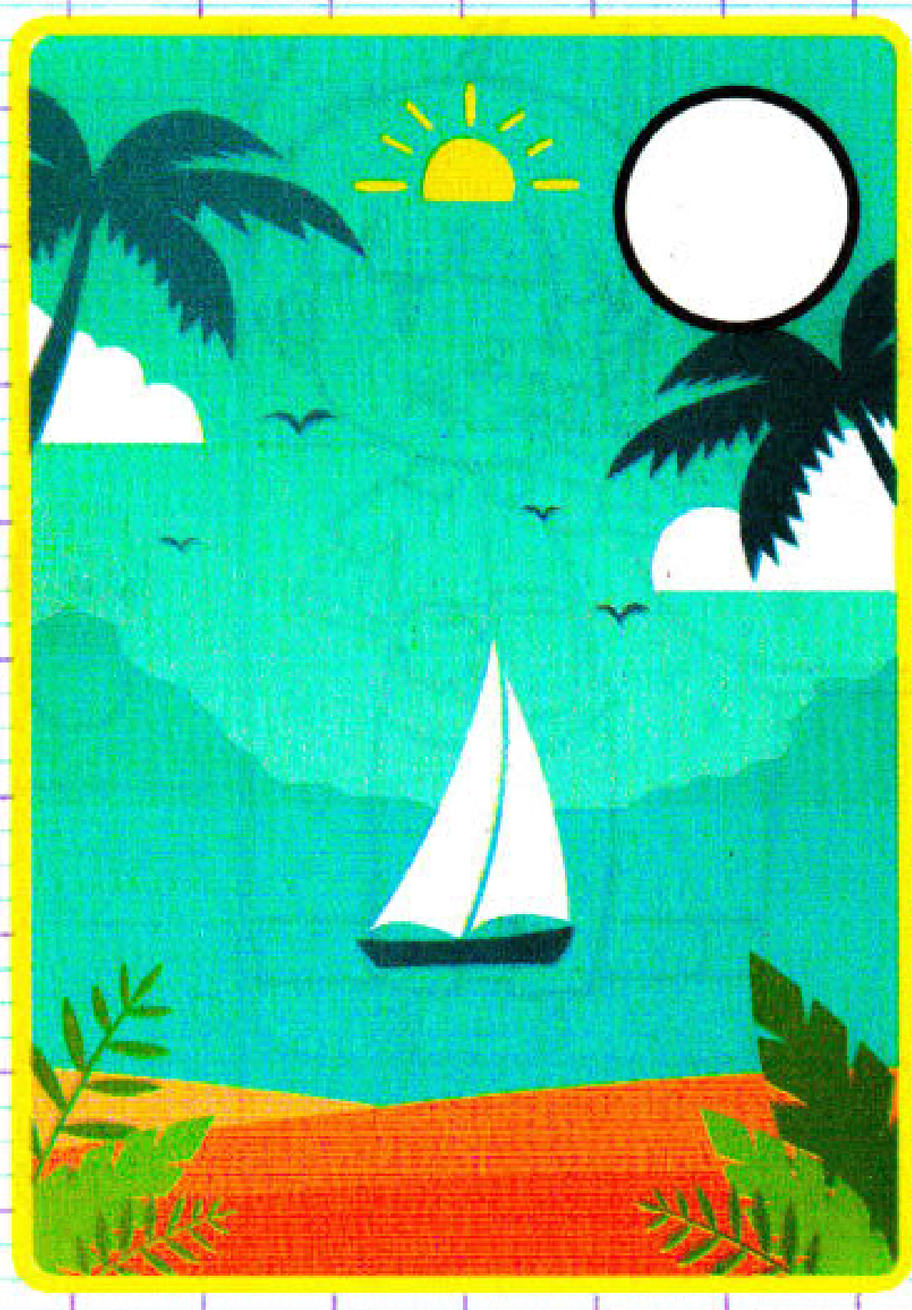

رتب المشاهد التالية بالأرقام من **1** إلى **4** لتحصل على التسلسل الزمني للفصول.

www.najahni.tn

يوم: ..... / ..... / .....

الموضوع: أُحَافِظ عَلَى المَاءِ والكَهْرَبَاء

لون صورة الولد الذي يساهم في المحافظة على الكهرباء

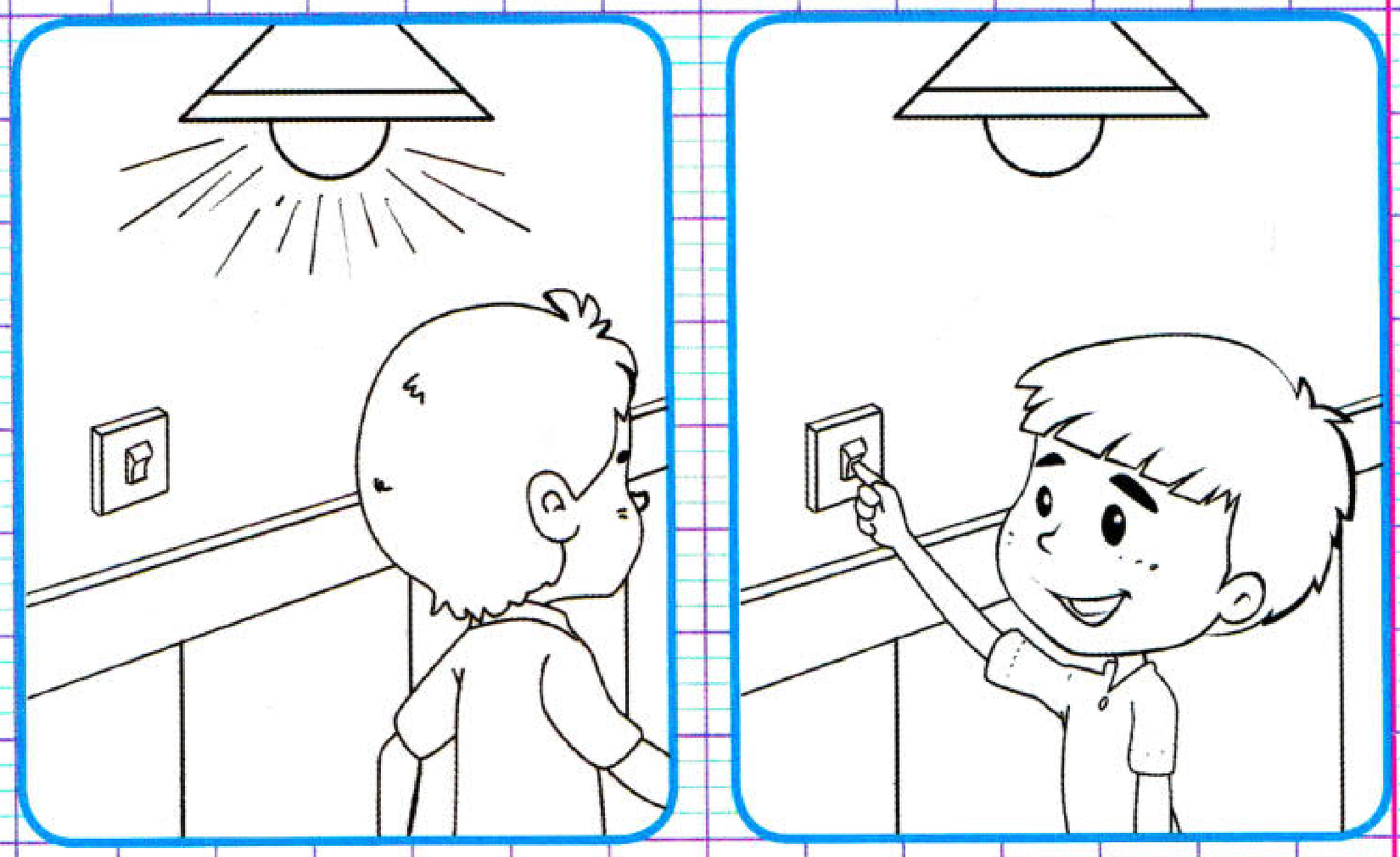

لون صورة الولد الذي يساهم في المحافظة على الماء

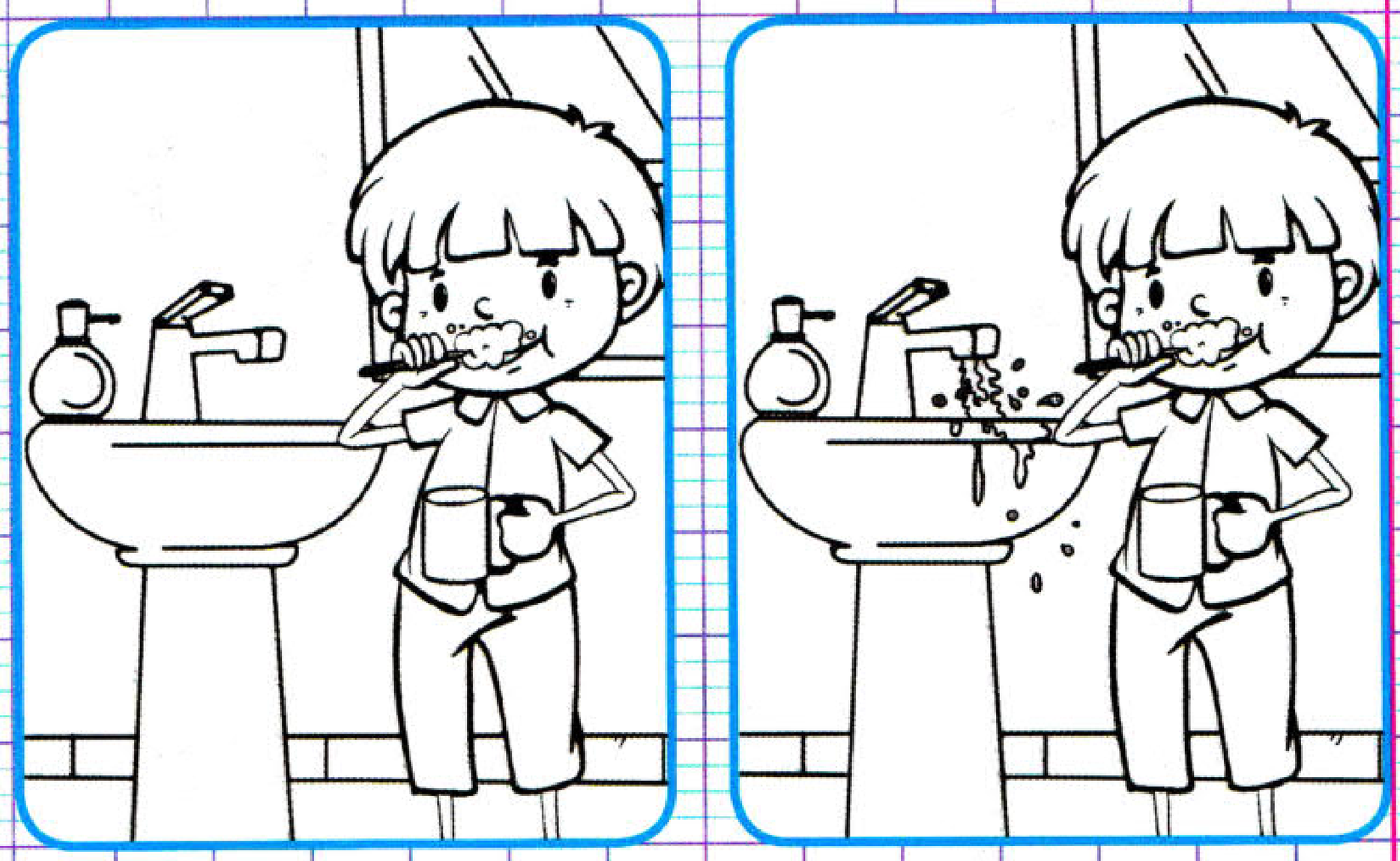

www.najahni.tn